شكراً لتحميلك هذا الملف من موقع المناهج الإماراتية

مراجعة مهارية

موقع المناهج ⇦ المناهج الإماراتية ⇦ الصف الثاني عشر ⇦ اجتماعيات ⇦ الفصل الأول ⇦ الملف

تاريخ نشر الملف على موقع المناهج: 26-11-2023 04:38:29 | اسم المدرس: عمر حسن

التواصل الاجتماعي بحسب الصف الثاني عشر

روابط مواد الصف الثاني عشر على تلغرام

التربية الاسلامية	اللغة العربية	اللغة الانجليزية	الرياضيات

المزيد من الملفات بحسب الصف الثاني عشر والمادة اجتماعيات في الفصل الأول

1	نموذج الهيكل الوزاري
2	كتاب التاريخ الطبيعي لطائر الحباري الآسيوي
3	رؤية وتحليل لكتاب سرد الذات
4	كتاب سرد الذات
5	دليل متابعة وقراءة كتاب بقوة الاتحاد

مؤسسة الإمارات للتعليم المدرسي
EMIRATES SCHOOLS ESTABLISHMENT

مراجعة مهارية الصف 12

مدرسة الهير

المعلم عمر حسن

العام الدراسي 2023-2024

الفصل الأول

عمر

COP28 UAE

جميع الحقوق محفوظة للمعلم

مؤسسة الإمارات للتعليم المدرسي
EMIRATES SCHOOLS ESTABLISHMENT

السؤال الأول حسب الهيكل

اظهار الأفكار والتفاصيل الواردة في النص من حيث العلاقات والترابط فيه

الوحدة : مؤلفات الشيخ سلطان القاسمي

نوع السؤال : نص مقروء

COP28 UAE

عمر

جميع الحقوق محفوظة للمعلم

قال صاحب السمو الشيخ الدكتور سلطان بن محمد القاسمي عضو المجلس الأعلى حاكم الشارقة ـ حفظه الله ـ في كلمته أثناء تسلمه جائزة الشيخ زايد للكتاب:(...منذ أكثر من 40 سنة وصل إلى هذه الأرض وزير الخارجية البريطاني لحكومة حزب العمل آنذاك، وأكد للجميع أن بريطانيا لن تسحب قواعدها فيما وراء السويس، وبعد 6 أشهر وإذا بنفس الوزير لنفس الحكومة يأتي ليعلن الانسحاب المفاجئ. وكانت صدمة للجميع، وأصبحت الناس كالأغنام في الليلة الماطرة، وافترقت الفئات، وتنابذت بالألقاب، وتداعت علينا الأمم. وإذا بنجم يلوح بالأفق من هذه الأرض، نجم لاح على صفحات الماء، كان ذلك زايد بن سلطان آل نهيان، وإذا بالرجل وبهمة الرجال يسرع الخطى ويجترح المسافات، يؤمن الخائف، ويعلم الجاهل، ويكون أمة. أقول أنه هو الأمة. ... وإذا به ينقل هذه الدولة الفتية، في مقدمة دول العالم، يرتقي بها يوماً بعد يوم، وتكتسب من خلال سياسته الحكيمة كل وفاء وكل محبة من جميع الدول. وفي يوم من أيام رمضان، وإذ بكلمات ترفضهما الآذان، ويرفض أن ينطقهما اللسان، وإذ بها تمزق الوجدان. مات زايد بن سلطان، وإذ الدموع تندفع من المحاجر والكلمات تغص بالحناجر، والسكون يعم المكان إلا من كلمات ..... اللهم لا اعتراض، اللهم لا اعتراض، اللهم لا اعتراض. وتمر بنا الأيام، نحفظ كثيراً ونضيع كثيراً، ونحن من تربى على يد زايد، ونحن من شرب من مشارب زايد وكأننا ليس بأوفياء لزايد. ومن على هذا المنبر أدعو الجميع الحاضرين في هذه الصالة والذين يشاهدوننا من خلال التلفاز... أيتها الأم... أيها الأب.. امسك القلم واجعل أبناءك حولك، وسطّر... هذا ماكان يحبه زايد، وهذا ماكان لا يحبه زايد، ونجمع تلك الأوراق، ونضعها في الصدور، ونضعها في مقدمة الدستور، وبهذا الوفاء نكون قد أوفينا زايد حقه.)

جميع الحقوق محفوظة للمعلم

عـمر

1

الأثر السياسي الناجم عن إعلان انسحاب بريطانيا	
A	الانتهاء من السيطرة البريطانية
B	الفوضى العامة التي اصابت المنطقة
C	تراجع الاقتصاد والتجارة في المنطقة
D	قيام الدول الموحدة مباشرة بعد إعلان الانسحاب

2

القيمة التي جسدها الشيخ سلطان للشيخ زايد رحمه الله	
A	الاخلاص
B	المحبة
C	الوفاء
D	الصدق

3

ما هو الدور الذي لعبه الشيخ زايد رحمه الله في المنطقة	
A	التنمية الشاملة
B	نشر الأمن
C	زيادة ارادات ابوظبي الاقتصادية
D	تنمية العلاقات التجارية مع الهند

4

عمل الشيخ زايد كان يدل على	
A	حب العمل
B	الالتزام
C	الاخلاص
D	الجد والنشاط

جميع الحقوق محفوظة للمعلم

البريطانية في بيروت، بشأن موضوع المساعدات التي سيقدمها الملك الفيصل ملك المملكة العربية السعودية أو جامعة الدول العربية لتمويل المشروعات التطويرية في إمارات الساحل. كان رد "تي، اف برنجلي" "T. F. Brenchley" مدير دائرة الجزيرة العربية في وزارة الخارجية البريطانية ما يلي:

إنني أوصي بأنه في المناقشة مع "سير وليام لوس"[1] "Sir William Luce"، فإن على الوزارة أن تقدم وتوفر إجابات مقترحة لحكام الشارقة من طرف السيد "بلفور بول"، ومصدقة مبدئيًا من طرف "سير وليام لوس" كما يلي:

(1) للسعوديين: إن حكومة صاحبة الجلالة البريطانية ترحب من حيث المبدأ بمنحة مالية لصندوق طرق الإمارات، والذي يدار بواسطة مجلس الإمارات، والذي سوف يشار إلى العرض المقدّم بشأنه في الاجتماع المقبل لمناقشته.

(2) للجامعة العربية: إن مجلس الإمارات ينظر في القريب العاجل فيما هو أفضل لإنفاق وإدارة أي دعم مالي لخططهم التطويرية، والذي يمكن أن تفكر الجامعة العربية في تقديمه.

في السابع عشر من ديسمبر سنة 1964م وصلت البعثة الفنية لجامعة الدول العربية إلى مطار الشارقة في يوم كانت العاصفة الممطرة على أشد ما تكون.. فمن مطار الشارقة إلى فندق الواحة في دبي شاهدت البعثة المعاناة التي كان يعانيها سكان الإمارات،

عـمر

5

الفكرة الرئيسة التي يدور حولها النص	
A	العلاقات البريطانية مع حاكم الشارقة
B	مناقشة موضوع المساعدات التي سوف تقدمها السعودية
C	التغير السياسي الذي تشهده المنطقة
D	بناء علاقات اخوية بين بريطانيا والسعودية

6

أي من التالي يمثل التوصية البريطانية كما ورد في النص للسعوديين	
A	تحويل المنحة الى قرض
B	الترحيب ومناقشة الامر
C	النظر في القريب العالج في الموضوع
D	رفض الفكرة من الجذور

7

أي من التالي يمثل التوصية البريطانية كما ورد في النص للسعوديين	
A	تحويل المنحة الى قرض
B	الترحيب ومناقشة الامر
C	النظر في القريب العالج في الموضوع
D	رفض الفكرة من الجذور

8

التوصية الواردة في النص	
A	رأي
B	حقيقة
C	دليل أساسي
D	دليل ثانوي

جميع الحقوق محفوظة للمعلم

النص الرابع: مهارة تحليل النصوص

في التاسع والعشرين من أكتوبر سنة 1956 م اعتدت بريطانيا وفرنسا وإسرائيل على مصر، وأنا مشغول البال، كل ما يدور في ذهني هو: كيف أستطيع أن أجعل المعتدي يخسر ولو بمقدار إبرة؟ خرجت في اليوم الأول من نوفمبر سنة 1956م، واتجهت إلى القاعدة البريطانية في الشارقة، كانت وجهتي حظيرة الدبابات، فأخرجت بعض الأوراق التي كتبت عليها أسماء اللاعبين باللغة الإنجليزية وموعد المباراة القادمة، كانت الرياح شديدة، فتركت بعض الأوراق تتطاير ناحية السياج الخارجي للقاعدة، فذهبت والتقطت الورقة، وإذا بالسياج مكوّن من ثلاث طبقات من الأسلاك الشائكة لا يستطيع الهرّ أن ينفذ من خلالها، في اليوم الثاني، خرجت من بيتنا حتى أصل إلى موقع مخزن الذخيرة، حتى إذا ما وصلت قريبًا من المبنى وإذا بي أشاهد حراسة مشددة، وفي اليوم الثالث، ذهبت ليلاً إلى القاعدة البريطانية، لأستكشف مدى قوة الحراسة حول الطائرات الحربية، فاكتشفت وقت خروج ودخول العمال وأن الحراسة مكونة من جنديين بريطانيين يحمل كل واحد منهما بندقية وفي مقدمتها حربة، وكان الجنديان يتركان الحراسة ويذهبان لشراء علب البيرة ثم يعودان، وفي اليوم الرابع، ذهبت بعد الظهر إلى مبنى مراسلات اللاسلكي والهاتف، وهو مكان ذو أهمية كبيرة بالنسبة للاتصالات الدولية التابعة للقاعدة البريطانية، وكذلك لحركة المرور الجوي بالنسبة للطائرات العابرة في السماء، ففي الخارج لا توجد حراسة إلاّ على المدخل الرئيسي للمبنى، وخلف المبنى كانت هناك بوابة من خشب مغلقة بدون حراسة وبدون أسوار، في اليوم الخامس، اتجهت إلى الصحراء حيث منطقة "الفلج".. بها محطة لضخ المياه للقاعدة البريطانية، شاهدت الأنبوبة المكشوفة كما كانت، فأكدت مكانها، في اليوم السادس، اتجهت إلى "المريجة"، حيث يوجد مبنى "غري مكنزي" فقد استأجره القائد الإنجليزي لفرقة المجندين "الليفيز"، وكانت سيارة المندوب السعودي في البريمي، التي أخذها القائد الإنجليزي لنفسه بعد أن استولى على البريمي، وقام بترحيل المندوب السعودي وشيوخ البريمي إلى السعودية، موجودة أمام ذاك المبنى، وليس عليها أي حراسة إلاّ رجلٌ كبير السن، وبعد كل ذلك الاستطلاع الشامل، قررت أن أبدأ العمل.

OMAR HASAN

جميع الحقوق محفوظة للمعلم

9

عُرف الاعتداء العسكري على مصر في أكتوبر **1956**م، باسم:

a. الحرب الأهلية
b. الحرب العالمية الثانية
c. الحرب العالمية الأولى
d. العدوان الثلاثي

10

هدفت مهمة الراوي في اليوم الأول من نوفمبر **1956**م:

a. التعرف على أنواع الأسلاك المستخدمة في السياج
b. مقابلة أعضاء النادي الرياضي
c. التنظيم لموعد المباراة الرياضية
d. استكشاف مدى إمكانية اختراق منشآت القاعدة البريطانية

جميع الحقوق محفوظة للمعلم

11

استهدف الراوي القاعدة البريطانية في جميع استطلاعاته بهدف:

a. التعبير عن رفضه للعدوان العسكري على مصر
b. الانتقام للمندوب السعودي وشيوخ البريمي
c. التعرف على مدى تطور المعدات العسكرية البريطانية
d. مراقبة مدى انتظام الموظفين البريطانيين في مواعيد العمل

12

المبنى الذي استهدفه الراوي في استطلاعاته، والذي يُعد الأكثر أهمية للقاعدة البريطانية دولياً:

a. مبنى غري مكنزي
b. مبنى المراسلات اللاسلكي والهاتف
c. مخزن الذخيرة
d. حظيرة الدبابات

جميع الحقوق محفوظة للمعلم

13

من المباني التي قرر الراوي أنها تصلح لتنفيذ مخططاته:

a. مخزن الذخيرة ومنطقة الطائرات الحربية

b. مبنى غري مكنزي ومبنى المراسلات

c. مخزن الذخيرة ومحطة ضخ المياه

d. حظيرة الدبابات ومبنى المراسلات

السبب والنتيجة الوارد في النص	
A	تأميم القناة السبب النتيجة العدوان الثلاثي
B	طرد المندوب السعودي
C	وجود سيارة المندوب السعودي على باب القاعدة
D	وجود الانبوبة مكشوفة

النص الرابع: مهارة تحليل النصوص

OMAR HASAN

جميع الحقوق محفوظة للمعلم

مؤسسة الإمارات للتعليم المدرسي
EMIRATES SCHOOLS ESTABLISHMENT

إجابات السؤال الأول

8	7	6	5	4	3	2	1
A	C	B	B	C	B	C	B
			13	12	11	10	9
			B	B	A	D	D

COP28 UAE

عمر

جميع الحقوق محفوظة للمعلم

مؤسسة الإمارات للتعليم المدرسي
EMIRATES SCHOOLS ESTABLISHMENT

السؤال الثاني حسب الهيكل

الجهود التي تبذلها الدولة في المجال التقني للمصادر الجغرافية لتلبية احتياجات وحماية البيئة وتحقيق التنمية المستدامة

الوحدة : طائر الحبارى

نوع السؤال : معلوماتي شكل

COP28 UAE

عمر

جميع الحقوق محفوظة للمعلم

هذا الطائر ذو اللون البني الفاتح يمكن أن يبقى على قيد الحياة وينمو في المو ائل القاحلة، كالصحاري شديدة الحرارة، وهو ما يعني أنه ملائم تمامًا للعيش تحت الظروف المناخية للإمارات العربية المتحدة. وتتعرض الى الافتراس، والصيد غير المشروع، وتفيد في ممارسة رياضة الصيد وتقلص مساحة مو ائلها شمال إفريقيا، وجزر الكناري، وغرب الصحراء الكبرى حيث يقوم الصندوق الدولي للحفاظ على الحبارى في حماية طيور الحبارى من الانقراض من خلال العمل على إكثارها بهدف الحفاظ عليها وزيادة أعدادها. وقد نجح الصندوق منذ إنشائه وحتى الآن في إنتاج نحو 400 ألف طائر حبارى. هذا وقد أجرى المركز الوطني لبحوث الطيور أبحاثًا علمية موسعة حول بيئة هذه الطيور ومسارات هجرتها على نطاقاتها المتكاثرة، وذلك على مدار الـ25 عامًا الماضية. وقدمت هذه البحوث معلومات بيئية مهمة وحيوية للحفاظ على الحبارى. طائر الحبارى هو طائر خجول جدًا ونادرًا ما يستخدم صوته.

يتخذ بيض الحبارى لونًا تشبه الأعشاش الصحراوية كنوع من "التخفي والتمويه" من أجل حمايته من هجمات الحيو انات المفترسة طائر الحُبَارَى يعيش عبر آلاف الكيلومترات وفي عدة أقطار. وتبقى بعض الحبارى على مدار العام، إلا أن معظمها يقضي الشتاء على بعد آلاف الكيلومترات من مناطق التكاثر. تأكل الموجود من الغذاء النباتي والحيو اني فهي تأكل النباتات وتصطاد اللافقاريات والفقاريات الصغيرة مثل السحالي والقوارض الصغيرة.يقضي طائر الحبارى معظم وقته على اليابسة بحثًا عن الطعام (البذور والحشرات والكائنات الصغيرة ويعتبر طائر الحبارى هو رمز صحاري شبه الجزيرة العربية وهو الطريدة الأولى والتر اثية للصقارين وهو يشكل التحدي الكبير لهم ولصقورهم واصطياده يعطيهم الإحساس بالفخر والنصر الحبارى انفرادي إلى حد كبير، والحبارى يغذي وحدها أو في مجموعات صغيرة على الخنافس والنمل والنباتات ، وحتى السحالي الصغيرة ، عرض التكيف ملحوظا لبيئتها الجافة ، لا يحتاج الحبارى للشرب ، وبدلا من ذلك يتلقى كل الماء فإنه يتطلب من احتياجاتها الغذائية ، ويقوم بالمشي كيلو مترات أثناء البحث عن الطعام.

جميع الحقوق محفوظة للمعلم

بعد قراءة النص قراءة متمعنة ضع دائرة حول رمز الإجابة الصحيحة :

14 طائر الحبارى ينمو في المو ائل

1- الرطبة 2- القاحلة 3- المعتدلة 4- الخصبة

15 الطريقة التي يتخذها طائر الحباري لحماية نفسه من الحيو انات:

1 - التخفي والتمويه 2- الهرب 3- الصيد 4- النوم الطويل

16 عمل الصندوق الدولي على حماية طائر الحبارى من خلال

1- انشاء المحميات 2- التكاثر 3- حمايتها من هجمات الحيو انات 4- نقله من موطنه

D- الصفة الغالبة على طائر الحبارى

17 جريئة 2- مفترسة 3- خجولة 4- طائر مائي

E- طيور الحباري تعتمد في غذائها على مصدر

18 نباتي 2- الحيو انات الزاحفة 3 – الأسماك 4- نباتي وفقريات صغيرة

© 2002 مؤسسة إنتل. جميع الحقوق محفوظة.

خطوات رائدة نحو تعزيز الاستدامة

اغرافيك: حسام الحوراني

يهدف منتدى دبي الدولي الأول لأنماط الحياة المستدامة والذي يقام بتنظيم من مؤسسة زايد الدولية للبيئة وبالتعاون مع برنامج الأمم المتحدة للبيئة، إلى تعزيز أنماط الحياة المستدامة القائمة على تغيير أنماط السلوك البشري في مختلف المجالات البيئية وترشيد الاستهلاك للحد من الهدر غير المبرر للموارد الطبيعية وإعادة تدوير النفايات تعزيزاً لثقافة الاقتصاد الأخضر، وانطلاقاً من هذه الأهداف كانت الدولة حاضرة عبر عدة خطوات وساهمت بقوة في تعزيز التوجه العالمي نحو الاستدامة.

30 - 20
كيلو واط في الساعة معدل استهلاك الفرد اليومي للكهرباء في الدولة

15.7
كيلو واط في الساعة معدل استهلاك الفرد عالمياً للكهرباء

1.82
كيلوغرام
إنتاج الفرد اليومي في الدولة من النفايات

550
لتراً يومياً
استهلاك الفرد من المياه داخل الدولة

170 300
لتر في اليوم
المعدل العالمي لاستهلاك المياه

0.9
كيلوغرام خطة وزارة البيئة لتخفيض إنتاج النفايات اليومي بحلول 2021

5.5
ملايين طن إجمالي النفايات البلدية الصلبة غير الخطرة في الدولة خلال 2014

حملات اتحادية لترشيد الاستهلاك

ترسيخ ثقافة ترشيد استهلاك الموارد الطبيعية

تقليل الاستهلاك الكبير لموارد الطاقة المتمثلة في الماء والكهرباء

معدلات استهلاك الكهرباء

مواجهة استنزاف الموارد والحفاظ على أمن الطاقة في الدولة

خطوات التخلص من النفايات

فرز النفايات وبيعها لمصانع إعادة التدوير

استخدام النفايات العضوية لأغراض الزراعة والتشجير

إعادة استخدام نفايات الإطارات في صناعة المطاط ورصف الطرق

تغيير أنماط السلوك من خلال الاستراتيجيات

«النظام الإماراتي لمنتجات الإضاءة والرقابة عليها» ويهدف لتعزيز مبادرة البصمة البيئية

500
ميغاواط تطبيق النظام يخفض استهلاك الطاقة في الدولة بما يعادل

دعوات للتحول إلى منتجات الإضاءة الفعالة الموفرة للطاقة

منع استيراد أو تداول أي منتجات إضاءة رديئة أو منخفضة الجودة

إصدار بطاقة بيان ترشيد استهلاك الطاقة لمكيفات الهواء المنزلية

البيان

عـمر

19

لتحقيق أنماط التنمية المستدامة لا بد	
A	تغير سلوك الفرد
B	تطوير التكنولوجيا
C	اللجوء الى الطاقة البديلة
D	التخلص من النفايات

20

من الإجراءات التي اتبعتها دبي لتحقيق الاستدامة	
A	استيراد مصادر رخيصة الثمن
B	عدم النظر الى جودة مصادر الطاقة
C	منع استيراد مصادر الطاقة الرديئة
D	تقليل استهلاك الطاقة المتجددة

21

ما نوع الاقتصاد الذي تسعة له دبي	
A	الاقتصاد الأخضر
B	الاقتصاد البني
C	الاقتصاد الابيض
D	الاقتصاد الأزرق

22

آلية التخلص من النفايات في دبي	
A	التخزين
B	الحرق
C	إعادة التدوير
D	التصدير

جميع الحقوق محفوظة للمعلم

مؤسسة الإمارات للتعليم المدرسي
EMIRATES SCHOOLS ESTABLISHMENT

إجابات السؤال الثاني

21	20	19	18	17	16	15	14
A	C	A	4	1	1	1	2
22							
C							

COP28 UAE

عمر

جميع الحقوق محفوظة للمعلم

مؤسسة الإمارات للتعليم المدرسي
EMIRATES SCHOOLS ESTABLISHMENT

السؤال الثالث حسب الهيكل

يفسر الأهمية الاستراتيجية للمكان

الوحدة : قوة الاتحاد

نوع السؤال : معلوماتي شكل

جميع الحقوق محفوظة للمعلم

المكان يحمل أهمية استراتيجية كبيرة في عدة سياقات، سواء كانت في المجال العسكري، الاقتصادي، أو الاجتماعي. فيما يلي شرح لبعض الجوانب الاستراتيجية للمكان:

1.الموقع الجغرافي:

- الموقع الجغرافي يمكن أن يكون حاسمًا في تحديد قدرة الدولة على التأثير في المنطقة المحيطة بها. مثلاً، دولة تقع في مكان استراتيجي على مفترق طرق التجارة الدولية تتيح لها الفرصة لتكون مركزًا اقتصاديًا قويًا.مثال على الموقع الجغرافي مضيق هرمز

2.الأمان والدفاع:

- المكان يؤثر على إمكانية الدفاع والأمان الوطني. المواقع ذات الطبيعة الجيوغرافي الميزة يمكن أن تساعد في تحقيق أفضل استراتيجيات الدفاع والأمان. الدول المربعة الشكل

3.التجارة والاقتصاد:

- المواقع الاستراتيجية على المسارات التجارية يمكن أن تجذب الأنشطة الاقتصادية وتعزز التجارة الدولية. مثلاً، ميناء بحري يقع على مياه عميقة يمكن أن يكون مركزًا هامًا للشحن البحري والتجارة. الدول المنفتحة على المسطحات المائية

4.الثقافة والسياسة:

- المكان يمكن أن يكون مركزًا للنشاطات الثقافية والسياسية. عواصم الدول، على سبيل المثال، غالبًا ما تكون مراكز للحكومة والثقافة والتأثير السياسي. مثل ابوظبي

5.البيئة الطبيعية:

- بعض المناطق قد تحتوي على موارد طبيعية هامة مثل النفط أو المياه العذبة، وهذا يمكن أن يكون له تأثير استراتيجي كبير على قوة واستقرار الدولة. شبه الجزيرة العربية

6.البنية التحتية:

- توفر البنية التحتية الموقعية، مثل الشبكات الطرقية والسكك الحديدية والمطارات، تأثيرًا كبيرًا على النشاط الاقتصادي والتواصل السريع.

فهم أهمية المكان يساعد الدول والمؤسسات على تحديد استراتيجياتها بشكل أفضل والاستفادة القصوى من المميزات الجغرافية المتاحة لها.

جميع الحقوق محفوظة للمعلم

23

أين تكمن أهمية المكان في الجانب الثقافي	
A	المكان يؤثر على إمكانية الدفاع والأمان الوطني
B	بعض المناطق قد تحتوي على موارد طبيعية هامة
C	المكان يمكن أن يكون مركزًا للنشاطات السياسية مثل. عواصم الدول
D	توفر البنية التحتية الموقعية، مثل الشبكات الطرقية

24

يمكن أن يكون المكان حاسمًا في تحديد قدرة الدولة إشارة الى	
A	**الموقع الجغرافي**
B	**الموقع السياسي**
C	**الموقع الثقافي**
D	**الموقع الاجتماعي**

25

أهمية المكان يساعد الدول والمؤسسات على تحديد استراتيجياتها بشكل	
A	**أقل**
B	**محدود**
C	**متمركز**
D	**أفضل**

26

ورد مثال على أهمية المكان الجغرافية كموقع من خلال	
A	**ابوظبي**
B	**شبه الجزيرة العربية**
C	**الأماكن المنفتحة**
D	**الدول المربعة**

جميع الحقوق محفوظة للمعلم

مؤسسة الإمارات للتعليم المدرسي
EMIRATES SCHOOLS ESTABLISHMENT

إجابات السؤال الثالث

26	25	24	23
A	D	A	C

جميع الحقوق محفوظة للمعلم

مؤسسة الإمارات للتعليم المدرسي
EMIRATES SCHOOLS ESTABLISHMENT

السؤال الرابع حسب الهيكل

ماذا سيحدث لو لم تستجب دول العالم للقرارات الدولية في مجال البيئة

الوحدة : مواكبة الاحداث الجارية

نوع السؤال : معلوماتي شكل

COP28 UAE

عـمر

جميع الحقوق محفوظة للمعلم

تحديات

عدم الامتثال للقانون البيئي

منها

التصحر: هو تعرض الأرض للتدهور في المناطق القاحلة وشبه القاحلة والجافة شبه الرطبة، مما يؤدي إلى فقدان الحياة النباتية والتنوع الحيوي بها، ويؤدي ذلك إلى فقدان التربة الفوقية ثم فقدان قدرة الأرض على الإنتاج الزراعي ودعم الحياة الحيوانية والبشرية.

التلوث يتسبب في مخاطر على صحة الانسان قد تمتد لفترات زمنية طويلة، وظهور العديد من الأمراض، كالأمراض السرطانية بمختلف أنواعها بسبب تلوث الهواء او التربة او المياه، ونتيجة لذلك تتعرض صحة الانسان لخطر الاصابة بالأمراض المزمنة او المعدية او المميتة والتي تتمثل في امراض الجهاز التنفسي والقلب والحلق والصدر واحتقان الأنف، او الاصابة بالالتهابات جلدية او انتشار وباء الكوليرا والملاريا وفيروس شلل الاطفال وامراض الكبد بسبب احتواء الماء على انواع مختلفة من الفيروسات والبكتيريا والفطريات الضارة

لاحتباس الحراري من الوقود الأحفوري،الصيد الجائر، تعدين الكوبالت، إزالة الغابات وفقدان التنوع البيولوجي، انعدام الأمن الغذائي والمائي، وهدر الطعام والأزياء السريعة، ونفايات المنسوجات، كلها أدت لتفاقم الأزمة البيئة

الخطر البيولوجي: يعتبر الخطر البيولوجي الأكثر أهمية في سلامة الأغذية ويشمل الميكروبات البكتيرية والفيروسات والفطريات وسمومها والطفيليات وبيض الديدان، والتي عادة ما توجد في البيئة المحيطة بالمادة الغذائية كالتربة والهواء والماء إضافة إلى الإنسان والحيوان

صممه عمر حسن

جميع الحقوق محفوظة للمعلم

عـمر

27

من اخطار عدم الالتزام بالقوانين البيئية العالمية التصحر فما هو	
A	تدهور الغابات
B	تدهور الأراضي الزراعية والغابات
C	زيادة رقعة الصحراء
D	الجفاف

28

من العوامل المساعدة على التصحر	
A	مخالفة قوانين الطبيعية
B	عدم الالتزام بالقانون الدولي لمكافحة الحشرات الضارة
C	القطع الجائر للغابات والاعتداء على الأراضي الزراعية
D	الحرائق الطبيعية

29

لجأت الدول الى وضع قوانين لمنع التلوث بسبب	
A	الاضرار بالصحة البشرية
B	موت الاحياء البحرية
C	زيادة الاحتباس الحراري
D	جميع ماذكر

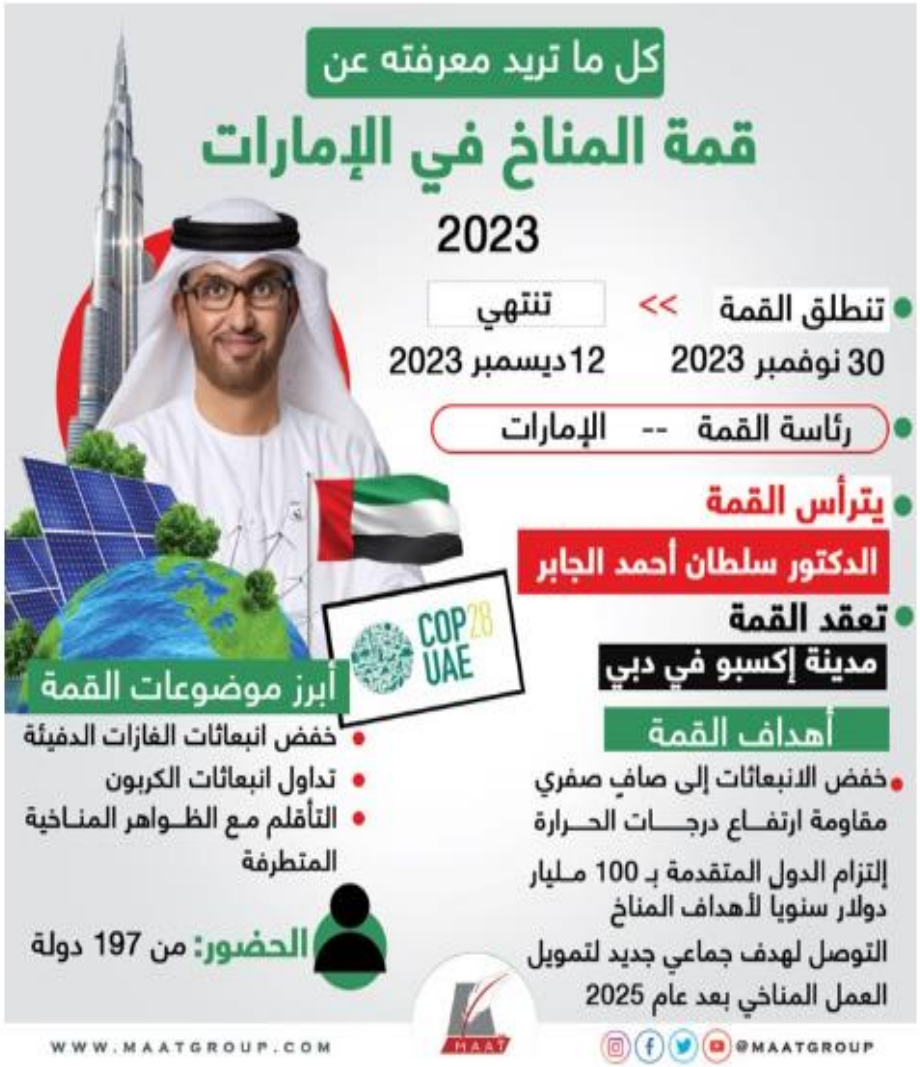

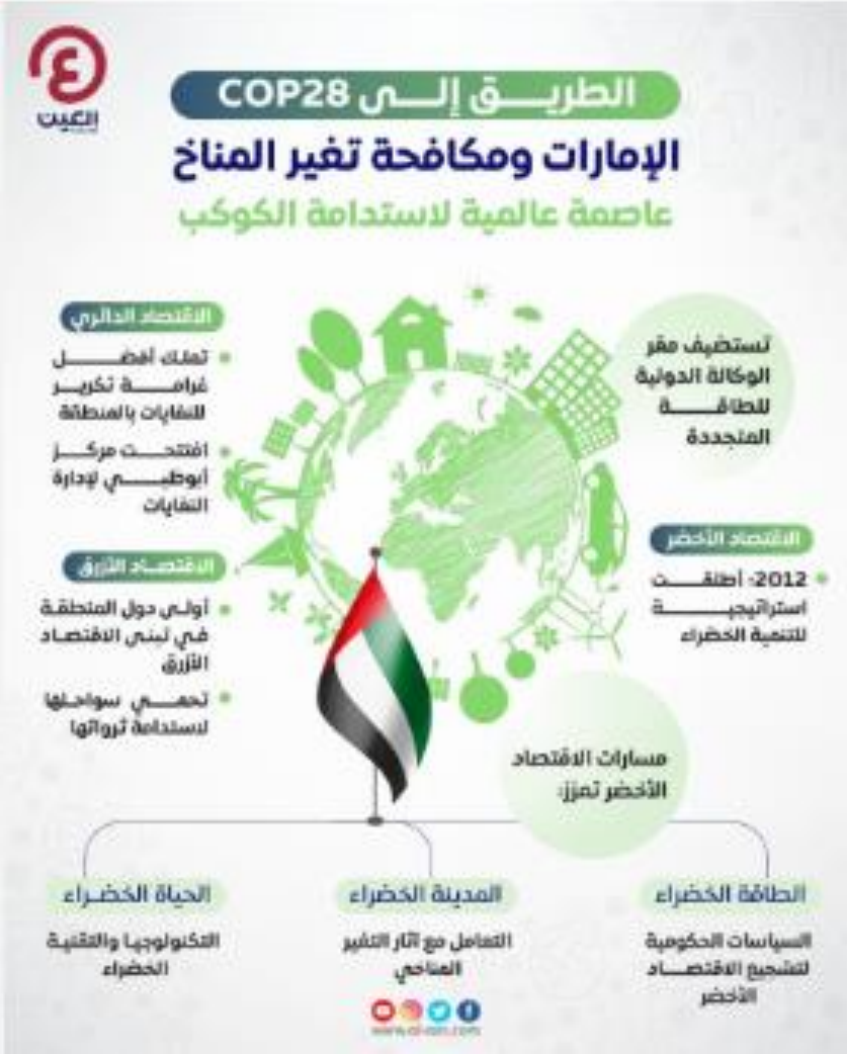

30

المحاور التي قد تتأثر بعدم الانصياع الاممي لحماية البيئة هي	
A	التصحر والتلوث والاحتباس والخطر البيولوجي
B	قطع الغابات والصيد والمخلفات المنزلية والصناعية
C	ارتفاع درجة حرارة الأرض والنظام الصناعي
D	انخفاض الميزانية المخصصة لحماية البيئة

جميع الحقوق محفوظة للمعلم

جميع الحقوق محفوظة للمعلم

31

أي من التالي يحقق نجاح مؤتمر كوب 28	
A	نجاح الامارات في تنظيم المؤتمر
B	حضور اكبر عدد من الدول
C	الانصياع الى الالتزامات الدولية حول البيئة
D	الاتفاق على انعقاد مؤتمر 29 كوب

32

القيمة التي تحقق مؤتمر كوب 28	
A	العدل
B	الاستدامة
C	الفقر
D	التنمية

33

أهم اهداف المؤتمر	
A	تقليل الانبعاثات الكربونية
B	تحقيق الامن البيئي
C	تحقيق الأمن الغذائي
D	العمل المشترك

34

تحتل الامارات المرتبة الأولى في المنطقة في	
A	الاقتصاد الازرق
B	الاقتصاد البني
C	الاقتصاد الأخضر
D	الاقتصاد الأبيض

جميع الحقوق محفوظة للمعلم

مؤسسة الإمارات للتعليم المدرسي
EMIRATES SCHOOLS ESTABLISHMENT

إجابات السؤال الرابع

34	33	32	31	30	29	28	27
A	A	B	C	A	D	C	B

COP28 UAE

عمر

جميع الحقوق محفوظة للمعلم

مؤسسة الإمارات للتعليم المدرسي
EMIRATES SCHOOLS ESTABLISHMENT

مهارات خارجية

ضروري

جميع الحقوق محفوظة للمعلم

مؤسسة الإمارات للتعليم المدرسي
EMIRATES SCHOOLS ESTABLISHMENT

ملاحق المراجعة

ضروري

جميع الحقوق محفوظة للمعلم

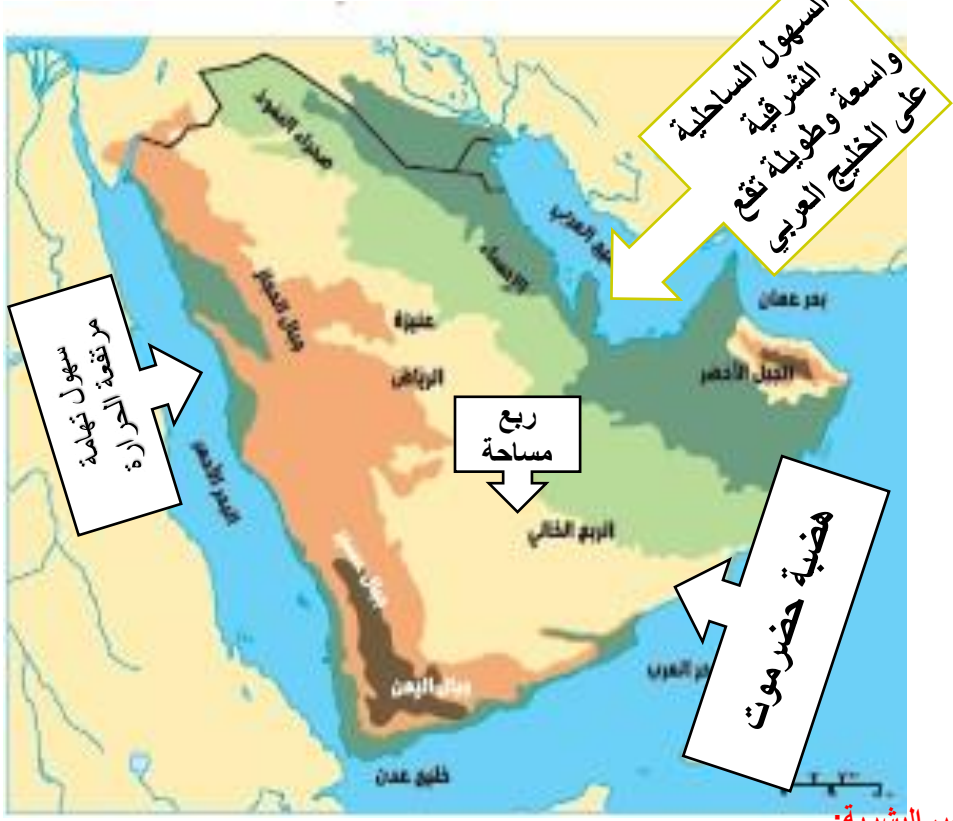

شبه الجزيرة العربية تتميز بمجموعة من الخصائص الطبيعية والبشرية التي تجعلها مميزة. فيما يلي نظرة عامة على بعض هذه الخصائص:

الخصائص الطبيعية:

1. المناخ:
   1. يسود في معظم المنطقة من شبه الجزيرة العربية مناخ صحراوي حار، مع درجات حرارة عالية خلال الصيف وانخفاض كبير في درجات الحرارة في الليل.
   2. تتسم بتقلبات حادة في درجات الحرارة بين الليل والنهار(المناخ القاري)
2. التضاريس:
   1. تتنوع التضاريس بين الصحاري الواسعة والسهول والجبال.
   2. يشمل الجزء الجنوبي من الجزيرة سلسلة جبال عسير وجبال الحجاز.وتصنف الجبال الى انكسارية كما هوالحال في جبال البحر الأحم والتوائية كما هو في الجبل الأخضر في عمان
3. الموارد المائية:
   1. الجزيرة العربية تعتبر واحدة من أكثر المناطق قلة في المياه في العالم.
   2. تعتمد المنطقة بشكل كبير على مصادر المياه الجوفية ومشاريع تحلية المياه.
4. البيئة البحرية:
   1. تحدها المياه من جهتي الشرق والغرب والجنوب، مما يعزز أهمية الصيد والاقتصاد البحر

خصائص البشرية:

1. الثقافة والتراث:
   1. الجزيرة العربية تحتضن تاريخًا غنيًا من الثقافات والتقاليد، مع تأثيرات من العديد من الحضارات القديمة والديانات.
2. الاقتصاد:
   1. يعتمد الاقتصاد على النفط والغاز الطبيعي، مما يجعلها من أكبر منتجي ومصدري النفط في العالم.
3. التنوع الاجتماعي:
   1. تعد الجزيرة العربية موطنًا لمجتمعات متنوعة بأعراق وثقافات مختلفة.
4. التحضر والتطور:
   1. شهدت المدن في الجزيرة تطوراً كبيراً خاصة في المجالات العمرانية والتكنولوجية في العقود الأخيرة.
5. اللغة:
   1. اللغة العربية هي اللغة الرسمية، ولكن هناك تنوعٌ لغويٌ بين الدول.
6. الديانة:
   1. الإسلام هو الدين السائد، ويتسم المجتمع بالتمسك بالقيم والتقاليد الإسلامية.

يجمع هذا الاستعراض بين الجوانب الطبيعية والبشرية لسبه الجزيرة العربية، مما يعكس تنوعها وغناها في العديد من الجوانب

جميع الحقوق محفوظة للمعلم

عـمر

1

تتصف شبه الجزيرة العربية بانها	
A	منطقة حبيسة مغلقة
B	تشرف على مسطحات مائية ،
C	تشرف على المحيط الاطلسي
D	حدودها البرية من الشمال اليمن

2

واحد من المسطحات المائية لا تشرف عليه شبه الجزيرة العربية	
A	بحر عُمان
B	الخليج العربي
C	البحر المتوسط
D	البحر الأحمر

3

يعود ضيق السهل الساحلي الشرقي للبحر الأحمر بسبب	
A	الامتداد الكبير
B	وجود الجبال
C	الظروف المناخية
D	الموقع في المنطقة المدارية

4

ينسب المناخ القاري لمرور	
A	مدار السرطان
B	مدار الجدي
C	خط غرينتش
D	دائرة الاستواء

جميع الحقوق محفوظة للمعلم

عـمر

5

تتركز الجبال في شبه الجزيرة العربية في	
A	الغرب والجنوب الغربي
B	الشمال الغربي والجنوب الغربي والغرب
C	الشرق والشمال الشرقي
D	الوسط والجنوب

6

اكبر صحاري شبه الجزيرة العربية	
A	النفوذ
B	فكتوريا
C	الربع الخالي
D	الدهناء

7

أشهر جبال شبه الجزيرة العربية	
A	مدين والحجاز وعسير
B	جيس والجبل الأخضر والقرنة السوداء
C	جبال اطلس وزاغروس
D	جبال الحجاز واطلس وحفيت

8

تشكل معظم مساحة اليمن	
A	هضبة نجد
B	هضبة التبت
C	هضبة الشطوط
D	هضبة حضرموت

جميع الحقوق محفوظة للمعلم

عـمر

9

أي من الجبال التالية جبال انكسارية	
A	الحجاز
B	الجبل الأخضر
C	الحجاز وعسير
D	جبل حفيت

10

مصادر المياه في شبه الجزيرة العربية	
A	الأمطار
B	المياه الجوفية
C	تحلية مياه البحر والمياه الجوفية
D	الامطار والمياه الجوفية

11

يعتمد الاقتصاد في شبه الجزيرة العربية	
A	النفط والغاز
B	الحديد والمعادن الثمينة
C	الطاقة النووية
D	الصناعة والسياحة

12

اللغة السائدة في شبه الجزيرة العربية	
A	العربية
B	الفرنسية
C	الانجليزية
D	الدين الإسلامي

جميع الحقوق محفوظة للمعلم

1	دلالة على الموقع 16-32N						
A	النسبي	B	الفلكي	C	دوائر العرض	D	الموقع المكاني

2	دولة من دول المجلس عاصمتها مسقط						
A	الامارات	B	البحرين	C	عمان	D	الكويت

3	يمر من ثلاث دول خليجية مدار						
A	الجدي	B	غرينتش	C	الاستواء	D	السرطان

4	دولة تشرف على البحر الأحمر						
A	عمان	B	السعودية	C	الامارات	D	الكويت

5	دولة لها حدود برية مع جميع دول الخليج						
A	عمان	B	السعودية	C	البحرين	D	الامارات

6	دولة تحد دول مجلس التعاون من الجنوب						
A	سوريا	B	الأردن	C	العراق	D	اليمن

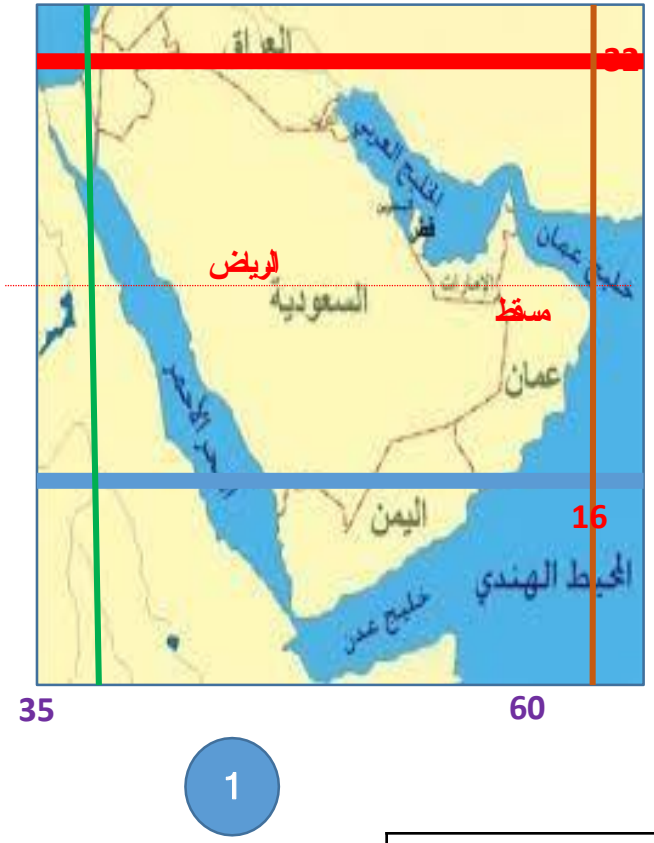

7	مسطح مائي لا تشرف عليه دول مجلس التعاون الخليجي						
A	الخليج العربي	B	البحر الأحمر	C	بحر العرب	D	المحيط الأطلسي

© 2002 مؤسسة إنتل. جميع الحقوق محفوظة.

اختر الإجابة المناسبة

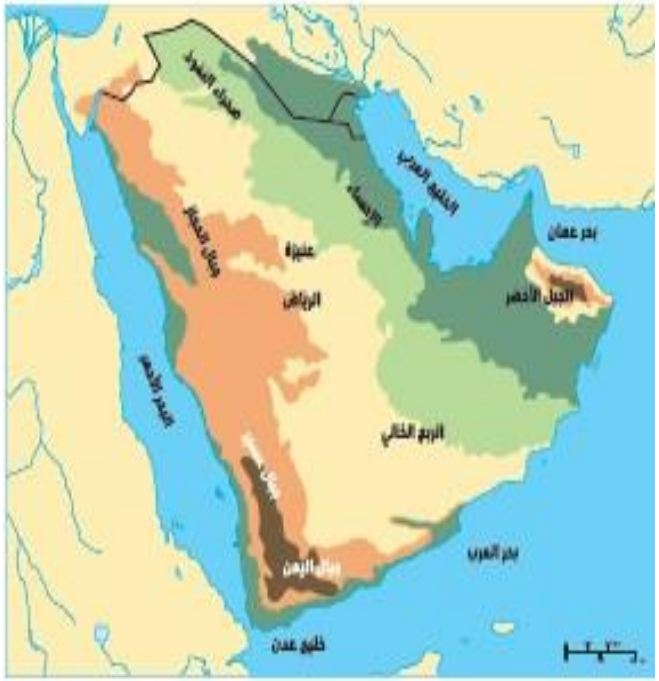

2

1	تقع المرتفعات الجبلية في دول مجلس التعاون الخليجي في جهة						
A	الشرق	B	الجنوب	C	الغرب	D	الشمال
2	سلسلة جبال تقع في شمال غرب شبه الجزيرة العربية						
A	الحجاز	B	جيس	C	الأخضر	D	عسير
3	السهول الساحلية الغربية توصف						
A	ضيقة	B	منحدرة	C	واسعة	D	طويلة
4	السهول الساحلية الشرقية واسعة بسبب عدم وجود						
A	الانهار	B	الهضاب	C	الجبال	D	البحار
5	من الخريطة استنتج اسم الجبال المرتفعة في جنوب غرب السعودية						
A	جيس	B	الأخضر	C	عسير	D	الحجاز
6	صحراء تقع في جنوب شبه الجزيرة العربية						
A	الاحساء	B	النفوذ	C	الربع الخالي	D	الدهناء
7	تحمل المنطقة الوسطى في شبه الجزيرة العربية اللون						
A	البني	B	الأحمر	C	الأخضر	D	الأصفر

© 2002 مؤسسة إنتل. جميع الحقوق محفوظة.

مؤسسة الإمارات للتعليم المدرسي
EMIRATES SCHOOLS ESTABLISHMENT

إجابات السؤال الأول في الملحق

8	7	6	5	4	3	2	1
D	A	C	B	A	B	C	B
				12	11	10	9
				A	A	C	C

COP28 UAE

عمر

جميع الحقوق محفوظة للمعلم

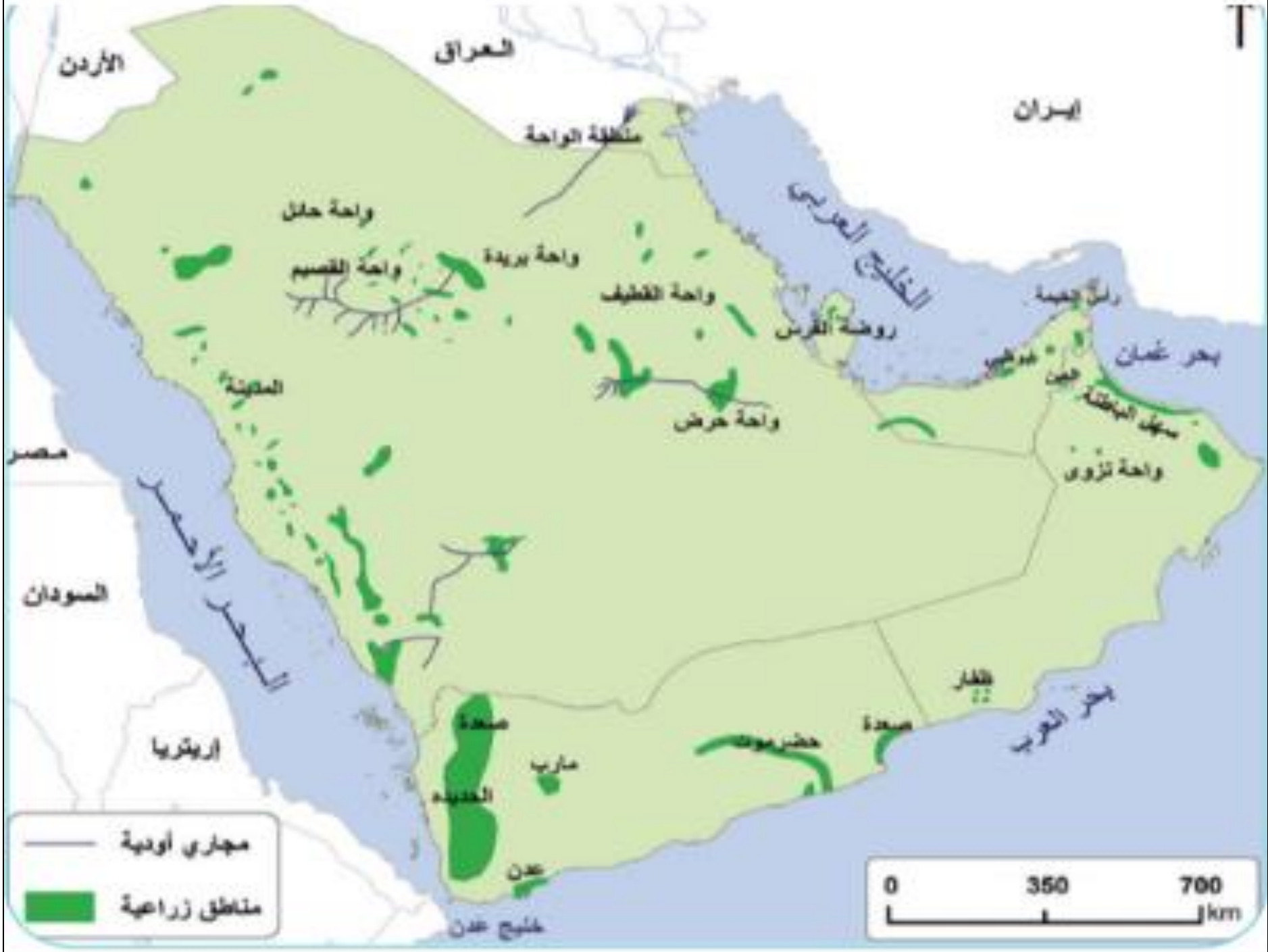
الأردن
العراق
إيران
منطقة الواحة
واحة حائل
واحة القصيم
واحة بريدة
واحة القطيف
روضة القرش
الخليج العربي
رأس الجعيدة
بحر عمان
مدهي
عبري
سهل البطحاء
واحة تزوى
المدينة
واحة حرض
مصر
البحر الأحمر
السودان
إريتريا
صنعاء
مأرب
الحديدة
عدن
خليج عدن
حضرموت
صعدة
الظفار
بحر العرب
مجاري أودية
مناطق زراعية
0
350
700
km

عـمر

13

يمكن وصف المناطق الزراعية في شبه الجزيرة العربية ب	
A	الكثافة
B	التركز
C	مبعثرة
D	مبعثرة ونادرة

14

ارتباط الزراعة ب	
A	الأمطار والتربة الخصبة
B	الصناعة والتجارة
C	الحرارة والامطار والتربة الخصبة
D	الناتج المحلي غير النفطي

15

تتركز الزراعة في	
A	الساحل
B	الجبال
C	الصحراء
D	الواحات

16

اكثر المناطق الزراعية موجودة في	
A	الشمال الشرقي
B	الشمال الغربي
C	الجنوب الغربي
D	الشرق

جميع الحقوق محفوظة للمعلم

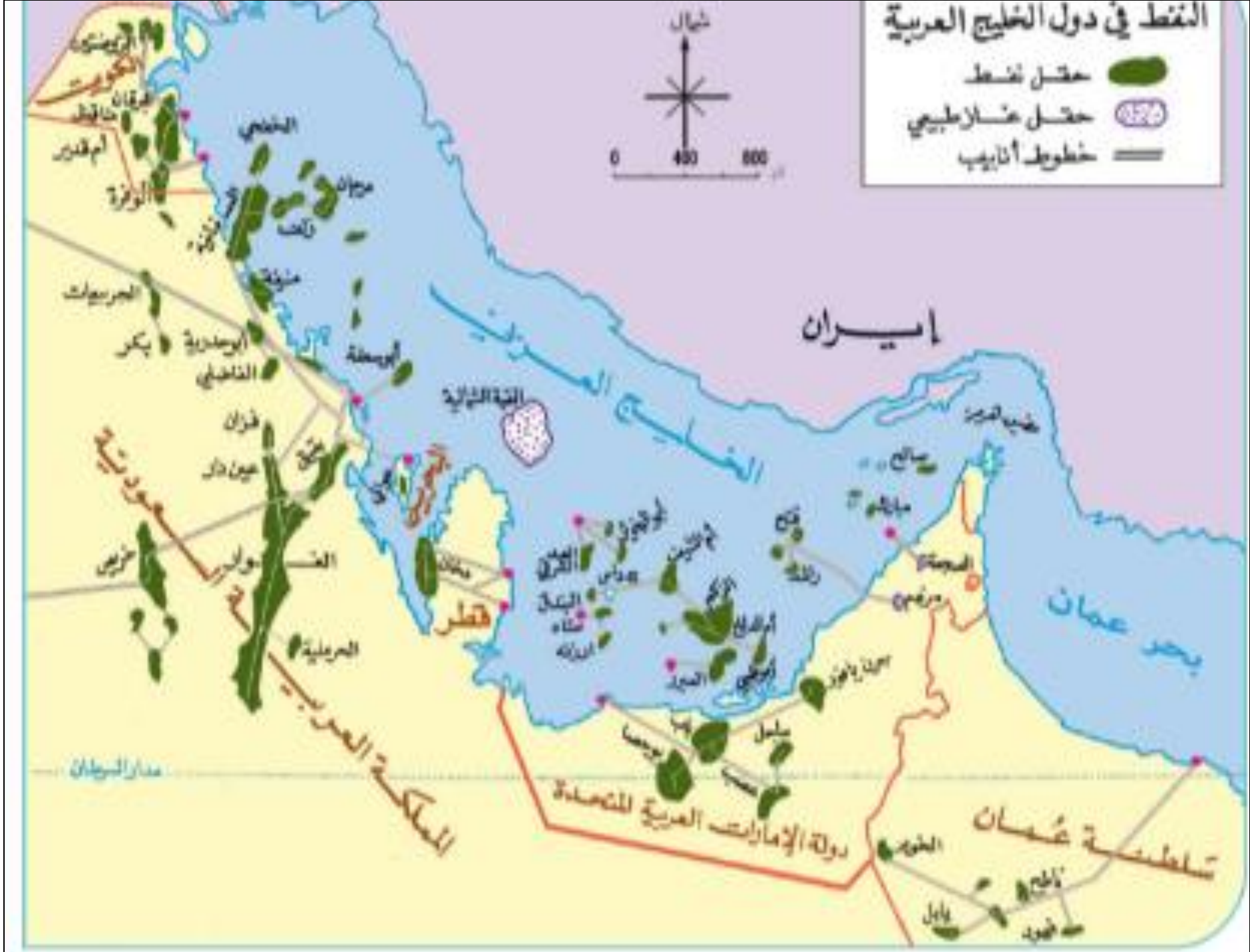
النفط في دول الخليج العربية
حقل نفط
حقل غاز طبيعي
خطوط أنابيب
شمال
0
400
800
إيران
الخليج العربي
بحر عمان
قطر
دولة الإمارات العربية المتحدة
سلطنة عُمان
المملكة العربية السعودية
الكويت
مدار السرطان

عـمر

17

قطاع اقتصادي يساهم بشكل كبير في الناتج المحلي لدول المنطقة	
A	الغاز
B	النفط
C	الزراعة
D	السياحة

18

أكبر حقول النفط هو حقل	
A	الغوار
B	حبشان
C	ناطح
D	الروضتين

19

من خلال متابعة الخريطة يوحي الشكل ان الاقتصاد في المنطقة	
A	غير نفطي
B	نفطي
C	الطاقة المتجددة
D	السياحة

20

تتركز حقول النفط البحرية في	
A	بحر عمان
B	الخليج العربي
C	البحر الأحمر
D	البحر المتوسط

جميع الحقوق محفوظة للمعلم

%7 النقل والتخزين والاتصالات

%7 الصناعات التحويلية

%10 الانشاءات

%13 التعلم والصحة والعمل الاجتماعي

%11 أخرى

عـمر

21

مجموعة مساهمة قطاع النقل والانشاءات هو	
A	%17
B	%20
C	%18
D	%21

22

يتفوق قطاع التعليم على النقل	
A	%6
B	%13
C	%7
D	%11

23

نسبة مساهمة قطاع النفط في الناتج القومي	
A	%40
B	%48
C	%52
D	%100

24

أي من التالي يعتبر صناعة تحويلية	
A	استخراج النفط
B	الاغذية
C	التعدين
D	الاسمنت خام

جميع الحقوق محفوظة للمعلم

الإمارات 2021..

5 ركائز تحرّك الاقتصاد

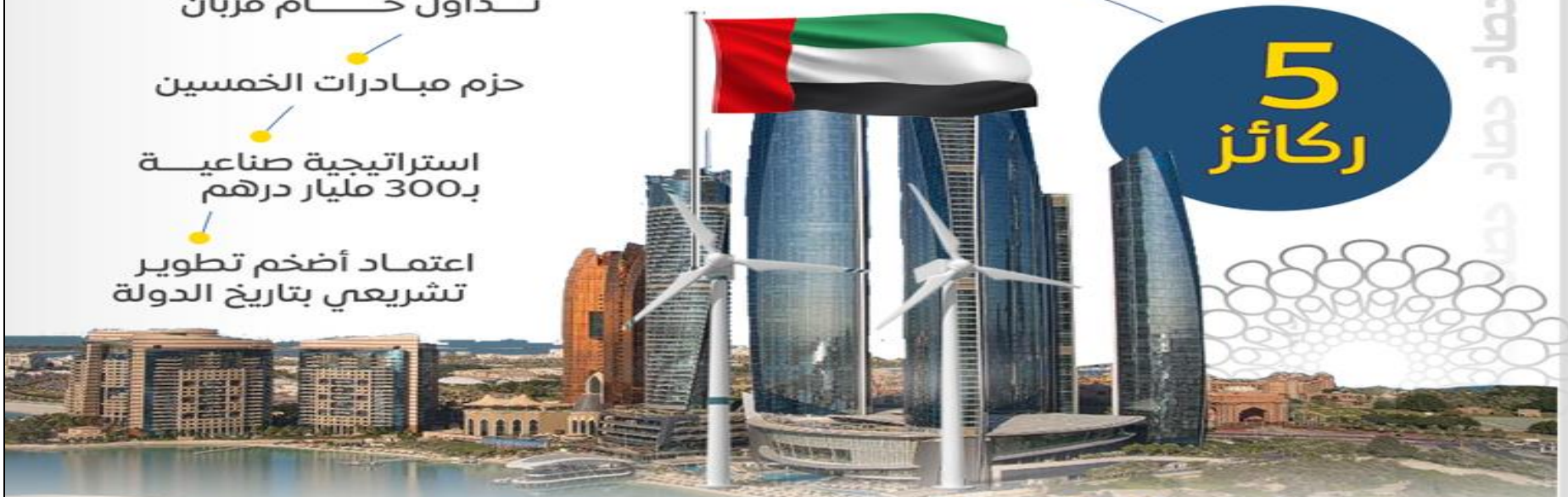

- إكسبو 2020 دبي
- تداول خام مربان
- حزم مبادرات الخمسين
- استراتيجية صناعية بـ300 مليار درهم
- اعتماد أضخم تطوير تشريعي بتاريخ الدولة

5 ركائز

مشروعات ضخمة

600 مليار درهم في الطاقة المتجددة	الحياد المناخي بحلول 2050	استثمارات واردة بتريليون درهم
زيادة استثمارات أدنوك إلى 466 مليار درهم	تحقيق زيادة بـ45 مليار درهم مع 10 أسواق خارجية	حملة "أجمل شتاء في العالم"

أرقام قياسية

- الأولى عالميًا في 152 مؤشرًا
- من أفضل 10 دول في 425 مؤشرًا

العين
www.al-ain.com

عـمر

25

عدد المحاور التي تحرك الاقتصاد	
A	5
B	6
C	3
D	4

26

من المتوقع ان تشهد الدولة الحياد المناخي في عام	
A	2040
B	2030
C	2020
D	2050

27

القيمة الواردة في الشكل	
A	التضحية
B	الاستثمار
C	العدالة
D	الاخلاص

28

احتلت الامارات في 152 مؤشر المركز على مستوى العالم	
A	الثاني
B	الثالث
C	الأول
D	الرابع

جميع الحقوق محفوظة للمعلم

التجارة الخارجية غير النفطية
للإمارات

أرقام تاريخية

السنوات الـ10 الماضية

التجارة الخارجية غير النفطية
16.14
تريليون درهم

الصادرات غير النفطية
2.154
تريليون درهم

إعادة التصدير
4.5
تريليون درهم

واردات الإمارات
9.5
تريليون درهم

الشركاء التجاريون

1	الصين	1719
2	الهند	1404
3	أمريكا	984.6
4	السعودية	904.3
5	سويسرا	530.6

أهم مستقبلي صادرات الإمارات غير النفطية

1	الهند	254
2	السعودية	205.5
3	سويسرا	193
4	سلطنة عمان	120
5	تركيا	117

أهم مستقبلي إعادة تصدير الإمارات

1	السعودية	472
2	إيران	423
3	العراق	357
4	الهند	328
5	هونج كونج-الصين	169

أهم موردي السوق الإماراتي

1	الصين	1500
2	الهند	822
3	أمريكا	801
4	اليابان	475
5	ألمانيا	427

الأرقام بالمليار درهم

العين
www.al-ain.com

عـمر

29

كانت واردات الامارات في العشر السنوات الأخيرة	
A	16,14تريليون درهم
B	9,5تريليون درهم
C	4,5تريليون درهم
D	2,154تريليون درهم

30

في العشر سنوات الأخيرة كان وضع التجارة غير النفطية	
A	زيادة
B	ثابتة
C	تراجع
D	تذبذب

31

اهم مستقبلي الصادرات غير النفطية	
A	السعودية
B	عمان
C	تركيا
D	الهند

32

أهم موردي السوق الاماراتي	
A	الهند
B	الصين
C	اليابان
D	المانيا

جميع الحقوق محفوظة للمعلم

التعاون والتكامل الاقتصادي بين دول مجلس التعاون: الإنجازات والعقبات

نشأ مجلس التعاون الخليجي في مايو/أيار من سنة 1981 ككتلة وكتنظيم إقليمي ودولي جمع دول الخليج الست بهدف تحقيق التكامل الاقتصادي والانسجام السياسي فيما بينها. وتميّزت المسيرة نحو التكامل بالبطء الشديد، تخللتها إنجازات عدّة وعوائق أبطأت من تحقيق كافة الإنجازات المرجوة.

1.62
تريليون دولار
حجم اقتصاد دول مجلس التعاون

921
مليار دولار
مجمل صادرات دول المجلس

514
مليار دولار
واردات المجلس

2013

من إنجازات مجلس التعاون

- إنشاء الاتحاد الجمركي
- تفعيل السوق الخليجية المشتركة
- تعاون وتنسيق عالي المستوى في المجالات الأمنية والعسكرية والثقافية
- نشاط التجارة البينية بين دول المجلس (100 مليار دولار العام 2013)
- اعتماد جملة من المشاريع الحيوية (الربط المائي والكهربائي وسكة الحديد)

عقبات تبطئ مسيرة التكامل الاقتصادي

- عدم وجود شبكة مواصلات متطوّرة
- ضعف إسهام القطاع الخاص في الناتج المحلي
- شحٌّ في مدى وفرة البيانات الخليجية والمعلومات الإحصائية
- الخلافات السياسية ودورها في تأخير بعض الاتفاقيات أو تفعيلها
- عدم قدرة بعض الدول على تحقيق المعايير المعتمدة للتقارب الاقتصادي

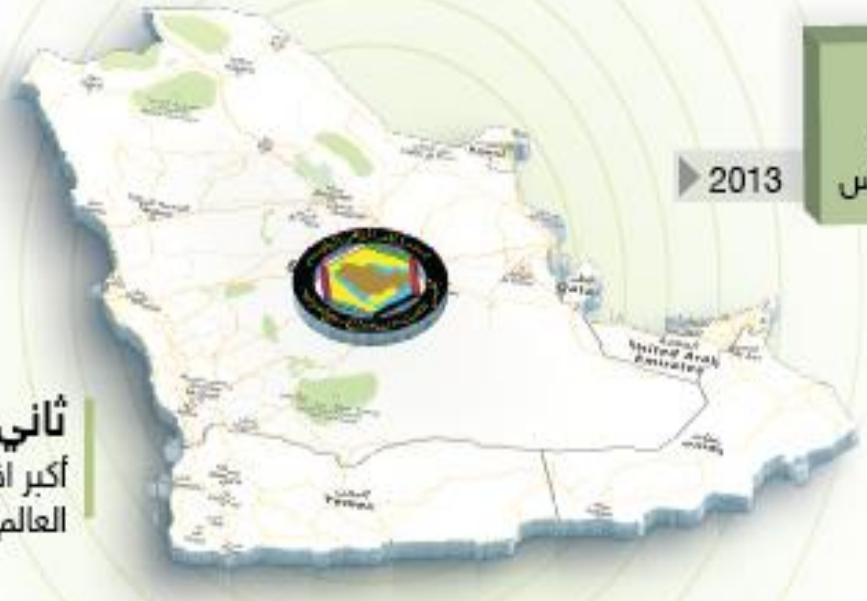

ثاني عشر أكبر اقتصاديات العالم

رابع أكبر مصدّر للعالم بعد الصين ثم الولايات المتحدة وألمانيا

خامس أهم اقتصاد من حيث حجم التبادل التجاري مع العالم

عاشر أكبر مستورد في العالم

عـمر

33

ما هي اهم عقبات التكامل الاقتصادي الخليجي	
A	عدم وجود شبكة المواصلات
B	مساهمة القطاع الخاص في الناتج
C	الوحدة السياسية بين الدول
D	وجود اتحاد جمركي

34

ترتيب دول المجلس من حيث تصديري العالمي	
A	الرابع بعد الولايات المتحدة
B	الخامس بع الصين
C	الرابع بعد الصين
D	الثاني عشر

35

الفرق بين صادرات وواردات دول المجلس	
A	514
B	921
C	407
D	1435

36

القيمة الاقتصادية الواردة	
A	الاستثمار
B	التكامل الاقتصادي
C	الاتحاد الجمركي
D	الامن الغذائي

جميع الحقوق محفوظة للمعلم

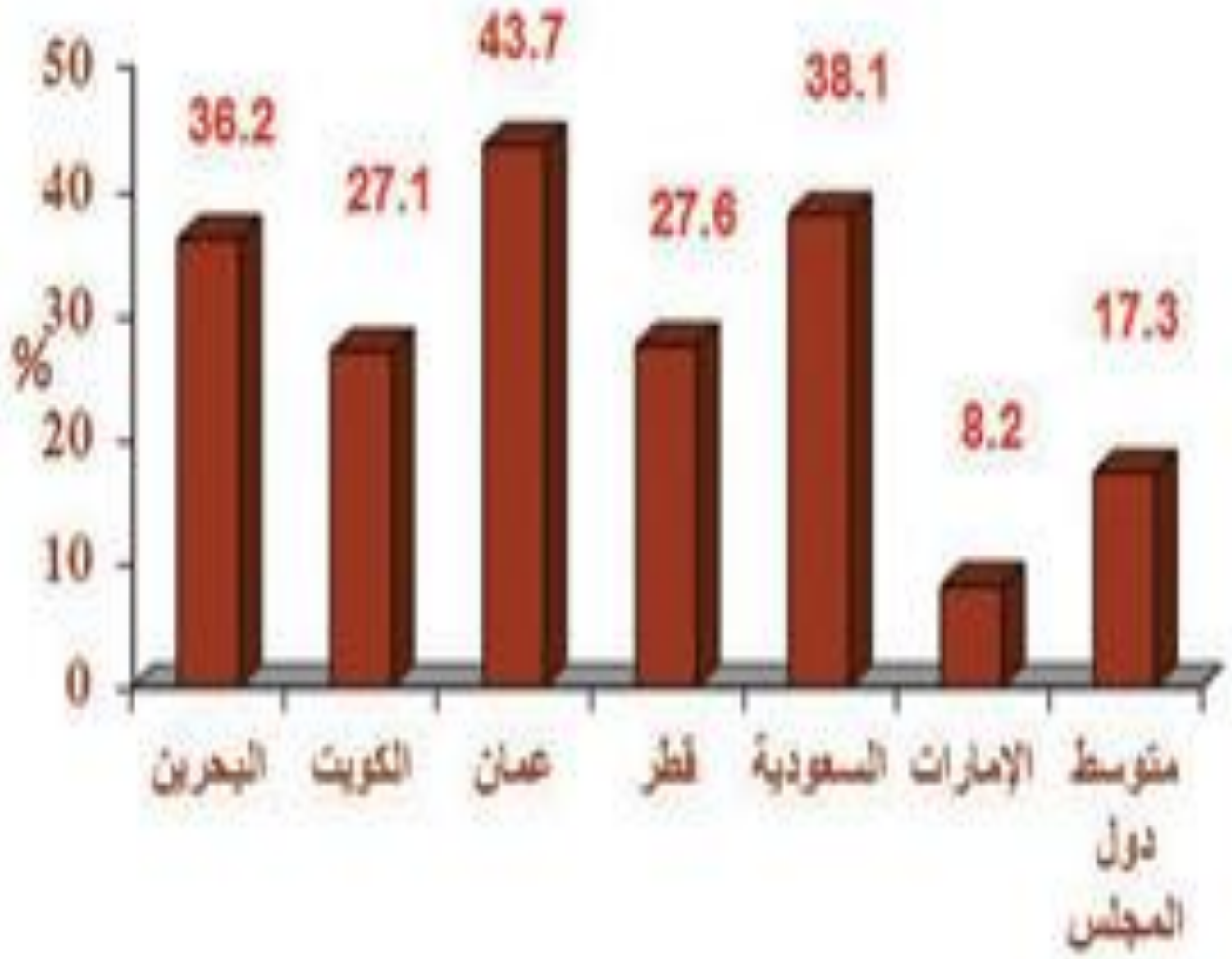

شكل رقم (٣) أهمية الصادرات البينية غير النفطية بالنسبة لدول مجلس التعاون الخليجي

37

الترتيب الصحيح للصادرات البيئية غير النفطية اول ثلاث دول	
A	عمان والسعودية والبجرين
B	عمان قطر والبجرين
C	الامارات والسعودية والبجرين
D	عمان والسعودية والكويت

38

الدولة التي تحتل المرتبة الأخيرة في الصادرات البيئية غير النفطية	
A	الامارات
B	الكويت
C	قطر
D	عمان

39

ما حجم تفوق السعودية على الامارات	
A	8.2
B	43.7
C	29.9
D	38.1

40

ما هي نسبة الصادرات البيئية النفطية الإماراتية	
A	%91.8
B	%8.91
C	%50
D	%82

جميع الحقوق محفوظة للمعلم

إجابات السؤال الثاني في الملحق

20	19	18	17	16	15	14	13
B	B	A	B	C	D	C	C
28	27	26	25	24	23	22	21
C	B	D	A	B	C	A	c
36	35	34	33	32	31	30	29
B	C	C	A	B	D	A	B
40	39	38	37				
A	C	A	A				

جميع الحقوق محفوظة للمعلم

نسبة اهم الانشطة الاقتصادية

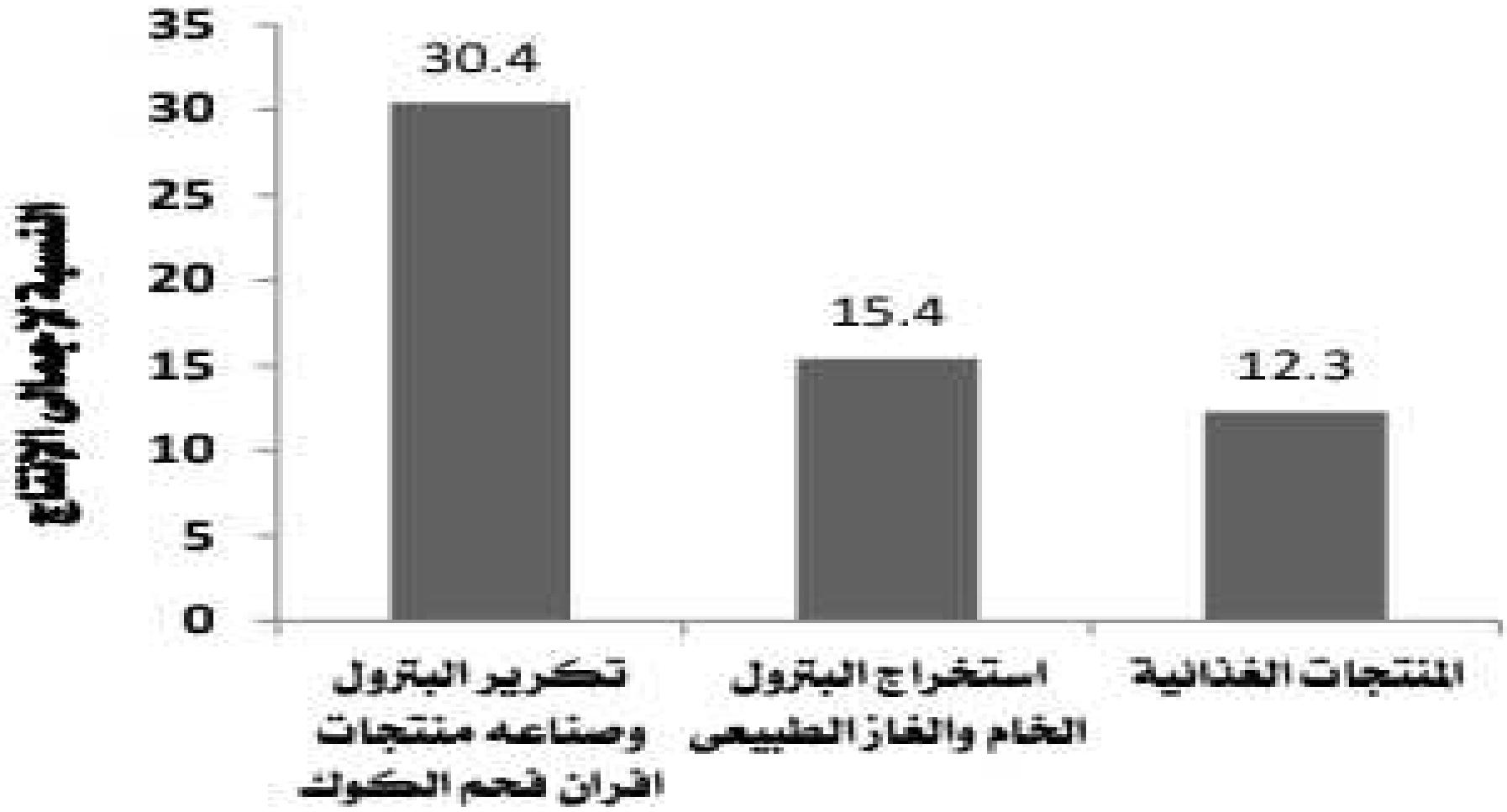

في الإنتاج الصناعي خلال الربع الثاني
(ابريل – يونيو) ٢٠٢٠

تتبنى كهرباء دبي أسلوب التنمية المستدامة كنهج مستقبلي ,لجعل مكانة دبي عاصمة عالمية الاقتصاد الأخضر ومن هذا المنطلق ,قامت الهيئة بالعديد من الخطوات لتحقيق الريادة العالمية

1

يعد مبنى الهيئة المستدامة أكبر المباني الحكومية في العالم وحاصل على التصنيف البلاتيني للمباني الخضراء

2021

تبوأت الدولة مركزاً ريادياً عالمياً في الاستدامة والاقتصاد الأخضر تماشيا مع رؤية الإمارات 2021

30000

تعمل هيئة مياه وكهرباء دبي على إعادة المباني لتصبح مباني خضراء

3000

ميجا واط القدرة الإنتاجية لمجمع محمد بن راشد للطاقة الشمسية والذي يعكس تنوع مصادر الطاقة في الامارة

100

محطة لشحن السيارات الكهربائية لتكون جاهزة مع نهاية العام الحالي

% 15

نسبة الطاقة المتجددة ضمن مزيج الطاقة في دبي بحلول عام 2030

% 3.26

الفاقد في شبكات نقل وتوزيع الكهرباء دبي متفوقة بذألك على شركات عالمية

4

كهرباء دبي الرابعة عالمياً في سهولة الحصول على الكهرباء

المواطنة الإيجابية هي مفهوم يشير إلى المشاركة الفعّالة والإيجابية في المجتمع والالتزام بالواجبات والمسؤوليات المدنية. يمكن أن تتضمن هذه المشاركة مجموعة من السلوكيات والأفعال التي تعزز التفاعل الإيجابي بين أفراد المجتمع وتسهم في بناء بيئة حية ومستدامة. وقيل أن ا لمواطنة هي علاقة الفرد بالوطن الذى ينتسب إليه، والتي تفرض حقوقًا دستورية وواجبات منصوصًا عليها بهدف تحقيق مقاصد مشتركة ومتبادلة، والمواطنة الإيجابية لا تقتصر على مجرد دراية المواطن بحقوقه وواجباته فقط، ولكن أيضًا على حرصه على ممارستها من خلال شخصية مستقلة قادرة على حسم الأمور لصالح هذا الوطن

إليك بعض الجوانب المهمة للمواطنة الإيجابية:

1. الالتزام بالواجبات المدنية: يتضمن ذلك الامتثال للقوانين واللوائح، والمشاركة في العمليات الديمقراطية مثل التصويت في الانتخابات.
2. المشاركة الاجتماعية: يشمل ذلك المشاركة في الأنشطة المجتمعية والعمل التطوعي، حيث يمكن للأفراد المساهمة في تحسين الظروف المحيطة بهم.
3. التعاون والتفاعل الإيجابي: يتضمن ذلك التعاون مع الآخرين والمساهمة في خلق بيئة إيجابية ومحفزة.
4. المحافظة على البيئة: يمكن للمواطن الإيجابي أن يكون واعياً لأثره على البيئة ويتخذ إجراءات للمحافظة عليها.
5. التفاعل الإيجابي مع الثقافات المختلفة: يشمل ذلك فهم واحترام التنوع الثقافي والتعايش بسلام مع الأفراد ذوي الخلفيات المتنوعة.

تعتبر المواطنة الإيجابية أساسًا هامًا لبناء مجتمع قوي ومستدام، حيث يعتبر كل فرد جزءًا مهمًا من النظام الاجتماعي ويسهم في تشكيل مستقبل

العناصر الأساسية للمواطنة

- العنصر المدني يتضمن الحرية الفردية، وحرية التعبير والاعتقاد والإيمان، وحق التملك، والحق في العدالة، وتحقيق العنصر المدني في المواطنة في المؤسسات القضائية.
- العنصر السياسي يعني الحق في المشاركة في الحياة السياسية بوصف المواطن عنصراً فاعلاً في السلطة السياسية، من خلال البرلمان.
- أهمية المواطنة– تضمن المساواة والعدل والإنصاف بين المواطنين أمام القانون

جميع الحقوق محفوظة للمعلم

عـمر

41

تتضح المواطنة الإيجابية من خلال	
A	الشخصية
B	المعرفة
C	السلوك
D	المال

42

يقوم المواطن بالمشاركة في الأنشطة الاجتماعية والتطوع لتحسين ظروف المجتمع. أي محاور المواطنة يحقق الهدف	
A	العدالة
B	الالتزام بالقيم
C	المسؤولية المجتمعية
D	التربية على القيم

43

أي من التالي يمثل مقومات المواطنة	
A	حب الوطن والولاء للقيادة
B	تعميق الثقافة العالمية
C	الايمان بوحدة الإنسانية
D	التعاون مع القطاع الحكومي فقط

44

حصول جميع افراد المجتمع على فرص متكافئة في العمل يحقق مبدأ	
A	الالتزام بالقيم
B	العدالة
C	حب الوطن
D	المسؤولية

جميع الحقوق محفوظة للمعلم

عـمر

45

تكمن أهمية المواطنة في	
A	المساواة والعدل والإنصاف
B	الحرية والسلوك والتعاون
C	الربح المادي
D	التكامل الاقتصادي

46

التعاون مع الآخرين والمساهمة في خلق بيئة إيجابية ومحفزة	
A	المشاركة الاجتماعية
B	التعاون والتفاعل الإيجابي
C	المحافظة على البيئة
D	التفاعل الإيجابي مع الثقافات المختلفة

47

المواطنة هي	
A	هي علاقة الفرد بالأسرة
B	هي علاقة الفرد بالعمل
C	هي علاقة الفرد بالسياسة
D	هي علاقة الفرد بالوطن

48

بوصف المواطن عنصراً فاعلاً في السلطة السياسية من خلال	
A	الحكومة
B	المجلس الوطني
C	الوزارة
D	السلطة

جميع الحقوق محفوظة للمعلم

مؤسسة الإمارات للتعليم المدرسي
EMIRATES SCHOOLS ESTABLISHMENT

إجابات السؤال الثالث في الملحق

41	42	43	44
C	C	A	B
45	46	47	48
A	B	D	B

جميع الحقوق محفوظة للمعلم

قبل ظهور الإسلام، كانت الجزيرة العربية موطنًا لعدة قبائل عربية متفرقة. كانت هذه القبائل تتسم بالحياة القبلية والاعتماد على الرعيّة والتجارة. قد تمثلت الاقتصادات في الرعيّة والزراعة البسيطة، وكانت الحياة الاجتماعية والسياسية مرتبطة بالأسرة والقبيلة.

كانت هناك بعض المدن في الجزيرة العربية، مثل مكة والمدينة، ولكن الحضارة العربية قبل الإسلام لم تكن ذات تطور كبير مقارنةً ببعض الحضارات الأخرى في العالم في ذلك الوقت.

اللغة العربية كانت لغة الشعر والخطب، وكان الشعر جزءًا مهمًا من التراث الشفهي للعرب. كما كانت هناك بعض التقاليد والعادات الاجتماعية والدينية التي كانت تؤثر في حياة الناس.

من الجدير بالذكر أن الفترة الزمنية التي تسبق الإسلام شهدت أحداثًا سياسية واجتماعية، وكانت هناك نزاعات بين القبائل والصراعات الدائمة بينها. في هذا السياق، فإن ظهور الإسلام في القرن السابع الميلادي كان له تأثير كبير على هذه البيئة الثقافية والاجتماعية، وساهم في تحويل الجزيرة العربية إلى مركز للحضارة الإسلامية.

قبل مولد النبي الحبيب في جزيرة العرب، كان الإنسان يعاني من انتشار الفساد بشكل أو بآخر، انغلقت العقول وضاقت الآفاق وأصبح التعصب والتقليد الأعمى عنوان حياتهم، إلا قليل من الذين الذين اعتزلوا هذا العصر الجاهلي، وانصرفوا بعيدًا عن هذا الزيف، وأطلق على هؤلاء الفئة الحنفاء، فهم يهجرون ما يحيط بهم من آثام ويبحثون عن الدين السليم ليتبعوه، وكانوا يعيشون على فطرة سيدنا إبراهيم، هنا أذن الله أن يرسل للبشرية من ينير طريقهم ويعيدهم لصوابهم خاصة بعد مرور 500 عام على رحيل سيدنا عيسى، لتسطع مكة بالسنا لقدوم سيد المرسلين الصادق الأمين. إذا انتقلنا للعرب فهناك منهم من كان يعيش في شبه الجزيرة العربية، ومنهم من كان يقطن أطراف الجزيرة، فبالنسبة لمن عاشوا في شبه الجزيرة العربية فهم قبائل لا تجمعهم إدارة واحدة ولا هدف مشترك، كل ما كان يشغلهم -في ذلك الوقت- هو ذيوع صيت القبيلة لتكتسب شهرة أكبر وتُهيمن على القبائل الأخرى، وتعتز كل قبيلة بشيخ لها من أبنائها، وهو كالأب لقبيلته يدافع عنهم ويحبونه ويطيعون أمره.

وكان العرب يعبدون الأصنام والحجارة التي ينحتونها ثم يسجدون لها، وأحيانًا يصنعونها من التمر فإذا جاع أحدهم أكله، وفي المعاملات المالية تجدهم يبيعون البشر كما يبيعون السلع والأنعام، وانتشرت تجارة العبيد في ذلك الوقت.

ارتكز النظام الاقتصادي في الاسلام علي أصلين أساسين:

الأول الاعتراف بمواهب الفرد وحقه المقدس في ثمار عمله وكفاحه، والسماح له بحرية ضمن إطار القيم المعنوية والخلقية للإسلام.

والثاني تقرير حق المجتمع في كسب الفرد، ووجوب التضامن والتكافل الاجتماعي بين أبناء الأمة، فوضعت الشريعة مبدأ إشراف ولي الأمر على النشاط العام، وتدخل الدولة لحماية المصالح العامة وحراستها.

كما نص على منع ممارسة مجموعة من النشاطات الاقتصادية المعيقة عن تحقيق القيم التي يتبناها الإسلام، كالربا والاحتكار وغير ذلك.

كان العرب حتى ظهور الاسلام شعبًا شبه منعزل، لم تتح له الفرصة الكافية في الاختلاط بالشعوب المتمدنة، فظل متشبثًا بتقاليده وأفكاره، محافظاً علي لغته التي تعتبر مظهر حياته العقلية.

جميع الحقوق محفوظة للمعلم

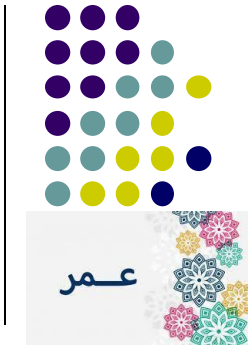

49

النظام السياسي قبل الإسلام في معظم المناطق	
A	القبلي
B	الملكي
C	الجمهوري
D	الرئاسي

50

العبادة التي كانت قبل الإسلام عبادة	
A	النصرانية
B	الاصنام
C	اليهودية
D	الكواكب

51

ما هي العادة الاجتماعية السيئة التي كانت قبل مولد الرسول	
A	الكرم
B	إغاثة الملهوف
C	العصبية القبلية
D	الانغلاق الفكري

52

تركز النظام السياسي المتطور في	
A	مكة
B	وسط الجزيرة العربية
C	اطراف شبه الجزيرة العربية
D	المدينة المنورة

جميع الحقوق محفوظة للمعلم

عـمر

53

ارتكز الاقتصاد الإسلامي على ركزتين	
A	الاعتراف بالمواهب وتقرير حق المجتمع بالكسب
B	تقييد بالمواهب وتقرير حق المجتمع بالكسب
C	الاعتراف بالمواهب واحتكار حق المجتمع بالكسب
D	الاعتراف بالمواهب

54

كانت القبائل قبل الإسلام في حال	
A	اتفاق
B	تضامن وتعاون
C	الصراعات والخلافات
D	الوحدة السياسية

55

موقف الإسلام من الربا والاحتكار	
A	حرام
B	مكروه

56

كان الوضع الاجتماعي للمرأة قبل الإسلام	
A	مكرمة
B	مهانة
C	وأد الفتاة
D	محتشمة ومكرمة عند معظم القبائل

جميع الحقوق محفوظة للمعلم

مؤسسة الإمارات للتعليم المدرسي
EMIRATES SCHOOLS ESTABLISHMENT

إجابات السؤال الثالث 2 في الملحق

56	55	54	53	52	51	50	49
D	A	C	A	C	C	B	A

جميع الحقوق محفوظة للمعلم

تحقيق إنجازات الوطن هو عمل مشترك يتطلب جهوداً متكاملة من قبل المواطنين والحكومة والقطاع الخاص. إليك بعض الجوانب التي قد تسهم في تحقيق إنجازات وتقدم وطني:

1-التعليم والتدريب: تعزيز التعليم والتدريب المهني لضمان تأهيل نفسك لسوق العمل. دعمك للبحث العلمي وتطوير التكنولوجيا لرفع مستوى الابتكار

2-الحفاظ على الثقافة والهوية الوطنية:

1. دعم وتعزيز الثقافة والهوية الوطنية من خلال الفن والأدب.
2. الاحتفاظ بالتراث الوطني وترويجه.

3-التعاون المجتمعي:

1. تشجيع على المشاركة المجتمعية في عمليات اتخاذ القرار.
2. تعزيز الروح الوطنية والمسؤولية المجتمعي

4-التنمية المستدامة:

1. التركيز على التنمية المستدامة للحفاظ على الموارد الطبيعية. وهذا من خلال تقليل الاستهلاك
2. تعزيز الزراعة المستدامة والطاقة النظيفة.اذا كان دورك صناعي الحفاظ على البيئة واستخدام الطاقة المتجددة

5-الرعاية الاجتماعية:

1. تحسين خدمات الصحة والتعليم لضمان رفاهية المواطنين.دورك في المقابل الحفاظ على المرافق الصحية العامة
2. تعزيز المساواة والعدالة الاجتماعية. مع احترام حريات الاخرين والابتعاد عن العصبية وعدم التحيز

6-الدبلوماسية والعلاقات الدولية:

1. بناء علاقات دولية قوية لتعزيز التعاون الاقتصادي والسياسي. يكون دورك مراءة تعكس ثقافات المجتمع وعادتها الجيدة
2. المشاركة الفعّالة في المنظمات الدولية من خلال الابتكار الفردي .

• المساهمة في تعميق فهم جيل المستقبل وفق برؤية مئوية الإمارات 2071 واستيعاب مضامينها وأبعادها رفع وعيك بأهمية دورك في استشراف المستقبل والبدء بالإعداد والاستعداد للمساهمة الفاعلة في تحقيق الرؤية تعزيز سمات الطالب الإماراتي المعرفية ومهاراته الشخصية كدورك التعليمي وذلك لإعداده لاقتصاد المعرفة وتعزيز ثقافة الابتكار والريادة لديه صقل مواهبك واهتماماتك على اختلافها وتنوعها بما يخدم مصلحة الوطن وتوجهاته الكبرى حاضرا ومستقبلا مع خلق مساحة رقمية واسعة لتوثيق تطلعاتك ومشاركك ومتابعتها على نطاق وطني

جميع الحقوق محفوظة للمعلم

عـمر

57

تحقيق إنجازات الوطن يتطلب عمل من	
A	المواطن
B	القطاع العام
C	القطاع العام والخاص
D	المواطن والحكومة والقطاع العام والخاص

58

دورك في الحفاظ على الثقافة والهوية الوطنية	
A	حماية التراث الوطني
B	تجاهل المعارف والثقافات
C	الحياد عند الاعتداء على هويتي
D	التركيز على التنمية المستدامة

59

دورك الاجتماعي والسياسي والاقتصادي يظهر من خلال	
A	السلوك
B	المعرفة النظرية
C	المساهمة الفاعلة والمسؤولية الاجتماعية
D	الاجتهاد الشخصي دون انعكاس الأثر

60

ما هي المعايير التي تؤهلك لدعم الإنجاز الوطني	
A	المعرفة والتدريب والابتكار والمسؤولية
B	التدريب والابتكار
C	التدريب الجاد
D	الابتكار

جميع الحقوق محفوظة للمعلم

مؤسسة الإمارات للتعليم المدرسي
EMIRATES SCHOOLS ESTABLISHMENT

إجابات السؤال الرابع في الملحق

57	58	59	60
A	C	A	c

جميع الحقوق محفوظة للمعلم

مؤسسة الإمارات للتعليم المدرسي
EMIRATES SCHOOLS ESTABLISHMENT

مهارة الخط الزمني

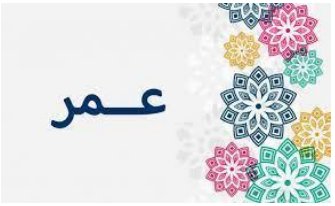

جميع الحقوق محفوظة للمعلم

« كانت زيارة لويس بيلي للمنطقة عام 1863 وهي تأتي بعد ما كتب ديفيد سيتون عن المنطقة عام 1801 لتصور حدث تاريخي هام عن سكان المنطقة وقد عزز هذا المفهوم تقرير القنصل الأمريكي عام 1968 والذي شهد هذا العام خروج القوات البريطانية من المنطقة ليأتي النور مع صاحب السمو الشيخ زايد رحمه الله عام 1971 وقيام دولتنا الغالية »

النشاط رقم 14: أي من التالي يعتبر تعبير صحيح عن الخط الزمني للإحداث الواردة في النص ؟

A

1801	1863	1968	1968	1971
قيام الدولة	لي دينزمور	لويس بيلي	انسحاب بريطانيا	ديفيد

B

1801	1863	1968	1968	1971
لويس بيلي	لي دينزمور	قيام الدولة	انسحاب بريطانيا	ديفيد

C

1801	1863	1968	1968	1971
لويس بيلي	ديفيد	لي دينزمور	انسحاب بريطانيا	قيام الدولة

C

1801	1863	1968	1968	1971
ديفيد	لويس بيلي	لي دينزمور	انسحاب بريطانيا	قيام الدولة

عمر حسن إبراهيم

© 2002 مؤسسة إنتل. جميع الحقوق محفوظة.

خط زمني مختصر

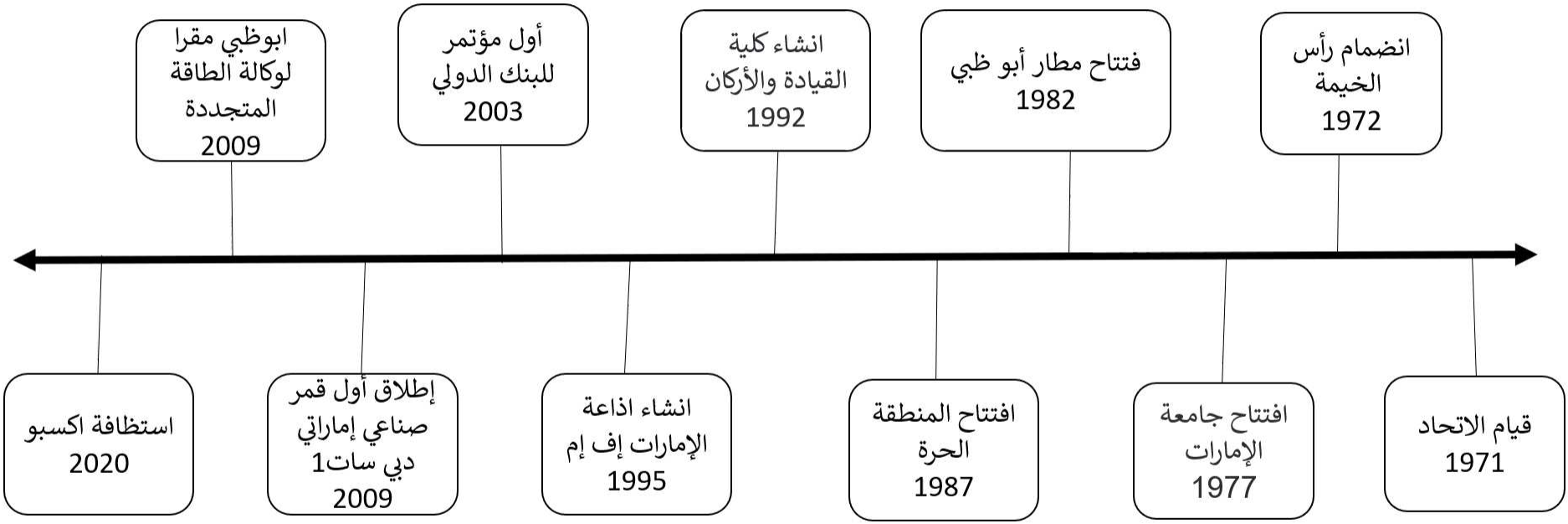

© 2002 مؤسسة إنتل. جميع الحقوق محفوظة.

مؤسسة الإمارات للتعليم المدرسي
EMIRATES SCHOOLS ESTABLISHMENT

مهارة الرسوم البيانية

عمر

COP28 UAE

جميع الحقوق محفوظة للمعلم

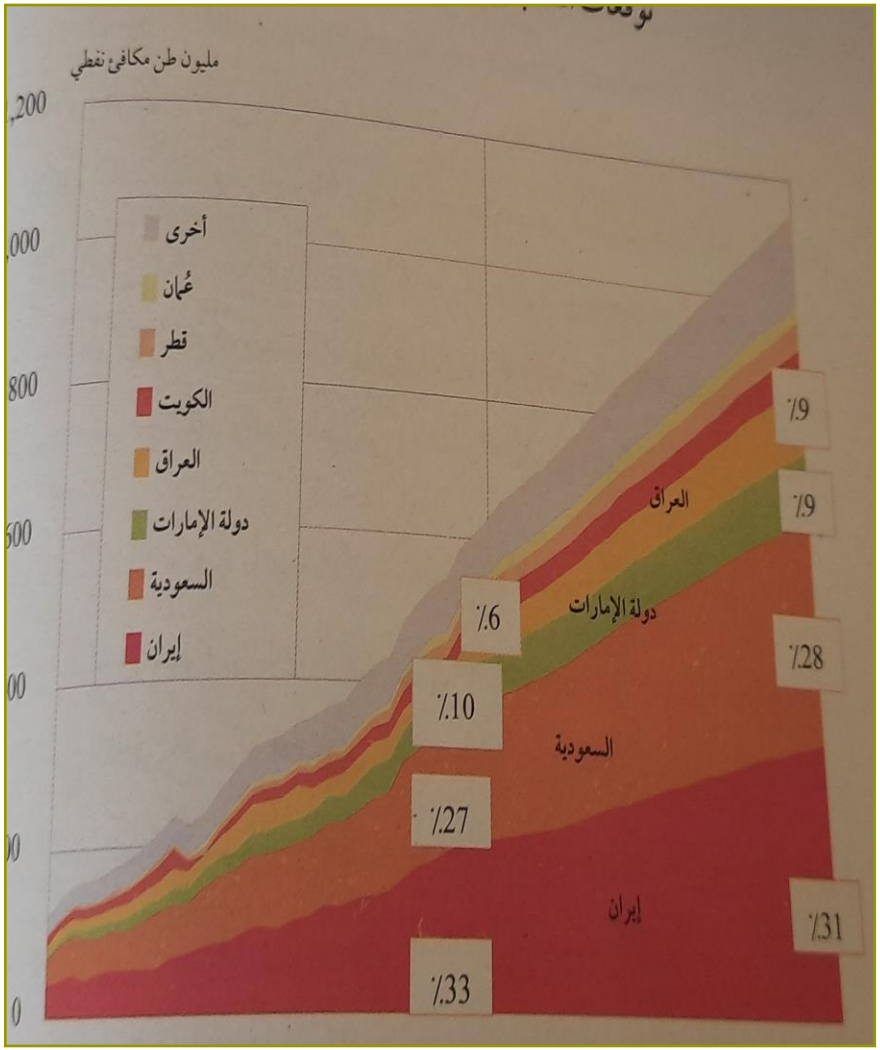

أقرأ وأستنتج

أقرأ بتمعن الشكل (1–6) الوارد في كتاب (التكنولوجيا ومستقبل الطاقة) في صفحة (34)، ثم أجيب عن الأسئلة الآتية:

- أستخرج حقيقة اقتصادية من الرسم البياني.

تُعد إيران والسعودية البلدين الرئيسيين المستهلكين للطاقة في منطقة الشرق الأوسط

على الطاقة الأولية في الشرق الأوسط.

الثالثة

- أرتب تنازليًّا الدول الأربع الأولى في توقعات الطلب على الطاقة الأولية في الشرق الأوسط.

العراق ← **الإمارات** ← **السعودية** ← **ايران**

© 2002 مؤسسة إنتل. جميع الحقوق محفوظة.

مؤسسة الإمارات للتعليم المدرسي
EMIRATES SCHOOLS ESTABLISHMENT

اختبارات الوزارة

ضروري

جميع الحقوق محفوظة للمعلم

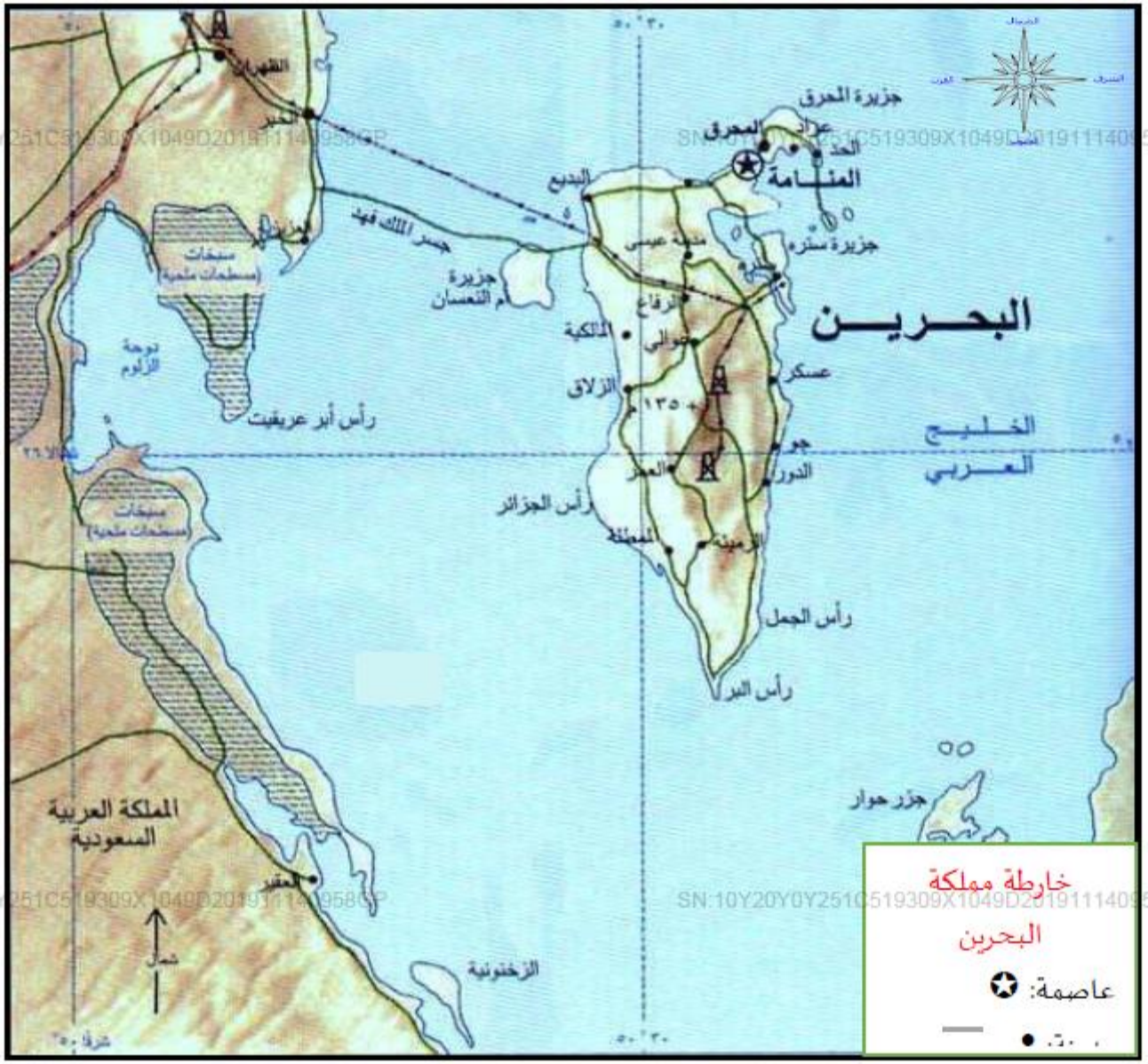

* حلّل الخريطة التالية، ثم أجب عما يلها من أسئلة:

© 2002 مؤسسة إنتل. جميع الحقوق محفوظة.

أولاً: اختر الإجابة الصحيحة من بين البدائل لكل عبارة فيما يلي:

1. تتكون مملكة البحرين من مجموعة:

a . جزر　　b . صحاري　　c . هضاب

2. تقع جزيرة المحرق بالنسبة لمملكة البحرين في جهة:

a . الغرب　　b . الجنوب　　c . الشمال

3. عاصمة مملكة البحرين مدينة:

a . عراد　　b . المنامة　　c . رأس الجمل

ثانيًا: أجب عن الأسئلة التالية:

4. عدد **ثلاثة** من أهم مدن مملكة البحرين:

- ..... - ..... - .....

5. سمّ الجسر الذي يربط مملكة البحرين بالمملكة العربية السعودية:

SN 10Y20Y0Y251C519309X1049D201911140958GP

- .....

6. استخلص من الخريطة المسطح المائي الهام الذي تطل عليه مملكة البحرين:

- .....

انتهت الأسئلة، دعواتنا لكم بالنجاح والتوفيق

اختر الإجابة المناسبة

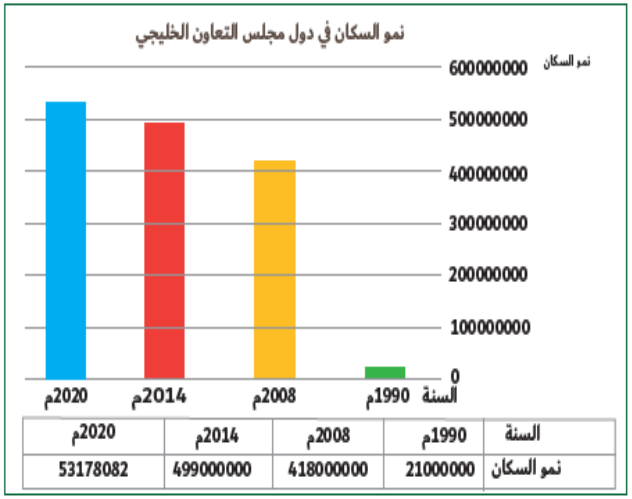

1	من خلال الرسم البياني يتضح لنا أن سكان الخليج في حالة						
A	تذبذب	B	زيادة	C	نقصان	D	زيادة مستمرة
2	الفرق الزمني في تعداد عام 2014-2020						
A	5	B	6	C	18	D	14
3	بلغ عدد سكان المجلس عام 2008.... مليون نسمة						
A	21	B	49	C	53	D	41
4	بلغ حجم الزيادة في السكان بين عامي 1990-2014						
A	28	B	8	C	32	D	12
5	سبب الزيادة الهائلة في عدد السكان في دول المجلس						
A	زيادة المواليد	B	اعتدال المناخ	C	ظهور النفط	D	الموقع

السنة	1990م	2008م	2014م	2020م
نمو السكان	21000000	418000000	499000000	53178082

3

© 2002 مؤسسة إنتل. جميع الحقوق محفوظة.

1968بعث القنصل العام الأمريكي في الظهران بالمملكة العربية السعودية لي دينزمور Lee Dinsmore تقريراً سرياً إلى واشنطن عن أول لقاء جمعه بالحاكم الشاب الجديد لإمارة أبوظبي سمو الشيخ زايد بن سلطان آل نهيان

، عبر فيه عن إعجابه الشديد بذكائه المتقد ، وأسلوبه المشوق في الحديث وحصافته السياسية الواضحة . وأشار القنصل العام في تقريره إلى أن « . . . زايد يعتبر . . . بكل موضوعية رجلاً ذا قوة يحسب لها ألف حساب ، بفضل ذكائه وثرائه ، ورغبته في تسخير هذه الثروة لخدمة مواطنيه] »

1

النشاط رقم واحد : ما الفكرة الرئيس التي يدور حولها النص ؟

A التقرير السري

B السياسة الأمريكية

C شخصية زايد القيادية

D توجيه السياسة الأمريكية لطبيعة التعامل مع شخصية زايد

جميع الحقوق محفوظة للمعلم

1968بعث القنصل العام الأمريكي في الظهران بالمملكة العربية السعودية لي دينزمور Lee Dinsmore تقريراً سرياً إلى واشنطن عن أول لقاء جمعه بالحاكم الشاب الجديد لإمارة أبوظبي سمو الشيخ زايد بن سلطان آل نهيان

، عبر فيه عن إعجابه الشديد بذكائه المتقد ، وأسلوبه المشوق في الحديث وحصافته السياسية الواضحة . وأشار القنصل العام في تقريره إلى أن « . . . زايد يعتبر . . . بكل موضوعية رجلاً ذا قوة يحسب لها ألف حساب ، بفضل ذكائه وثرائه ، ورغبته في تسخير هذه الثروة لخدمة مواطنيه] »

2

النشاط رقم 2 : الشخصيات الواردة في الفقرة ؟

A الشيخ زايد رحمه الله

B الشيخ زايد ولي دينزمور

C لي دينزمور

D القنصل الأمريكي وحاكم أبو ظبي

جميع الحقوق محفوظة للمعلم

1968بعث القنصل العام الأمريكي في الظهران بالمملكة العربية السعودية لي دينزمور Lee Dinsmore تقريراً سرياً إلى واشنطن عن أول لقاء جمعه بالحاكم الشاب الجديد لإمارة أبوظبي سمو الشيخ زايد بن سلطان آل نهيان

، عبر فيه عن إعجابه الشديد بذكائه المتقد ، وأسلوبه المشوق في الحديث وحصافته السياسية الواضحة . وأشار القنصل العام في تقريره إلى أن « . . . زايد يعتبر . . . بكل موضوعية رجلاً ذا قوة يحسب لها ألف حساب ، بفضل ذكائه وثرائه ، ورغبته في تسخير هذه الثروة لخدمة مواطنيه] »

3

النشاط رقم 3 : استخرج من النص موقع مكاني ؟

A الظهران والسعودية

B الظهران وواشنطن

C أبوظبي واشنطن والظهران

D أبو ظبي والظهران وواشنطن والسعودية

جميع الحقوق محفوظة للمعلم

1968بعث القنصل العام الأمريكي في الظهران بالمملكة العربية السعودية لي دينزمور Lee Dinsmore تقريراً سرياً إلى واشنطن عن أول لقاء جمعه بالحاكم الشاب الجديد لإمارة أبوظبي سمو الشيخ زايد بن سلطان آل نهيان

، عبر فيه عن إعجابه الشديد بذكائه المتقد ، وأسلوبه المشوق في الحديث وحصافته السياسية الواضحة . وأشار القنصل العام في تقريره إلى أن « . . . زايد يعتبر . . . بكل موضوعية رجلاً ذا قوة يحسب لها ألف حساب ، بفضل ذكائه وثرائه ، ورغبته في تسخير هذه الثروة لخدمة مواطنيه] »

4

النشاط رقم 4 : ما دلالة الجملة التالية «بكل موضوعية رجلاً ذا قوة يحسب لها ألف حساب» ؟

A الدعوة لإعادة النظر في النهج المتبع في التعامل مع حكام المنطقة

B مدح لشخصية الشيخ زايد رحمه الله

C جملة خبرية لوجود حاكم جديد

D دعوة إلى التعاون مع الشيخ زايد رحمه الله

جميع الحقوق محفوظة للمعلم

1968بعث القنصل العام الأمريكي في الظهران بالمملكة العربية السعودية لي دينزمور Lee Dinsmore تقريراً سرياً إلى واشنطن عن أول لقاء جمعه بالحاكم الشاب الجديد لإمارة أبوظبي سمو الشيخ زايد بن سلطان آل نهيان

، عبر فيه عن إعجابه الشديد بذكائه المتقد ، وأسلوبه المشوق في الحديث وحصافته السياسية الواضحة . وأشار القنصل العام في تقريره إلى أن « . . . زايد يعتبر . . . بكل موضوعية رجلاً ذا قوة يحسب لها ألف حساب ، بفضل ذكائه وثرائه ، ورغبته في تسخير هذه الثروة لخدمة مواطنيه] »

5

النشاط رقم 5 : جملة وردة في الفقرة تدل على نهج الشيخ زايد في التعامل مع شعبه ؟

A رغبته في تسخير هذه الثروة لخدمة مواطنيه

B بكل موضوعية رجلاً ذا قوة يحسب لها ألف

C عبر فيه عن إعجابه الشديد بذكائه المتقد

D أسلوبه المشوق في الحديث

جميع الحقوق محفوظة للمعلم

مؤسسة الإمارات للتعليم المدرسي
EMIRATES SCHOOLS ESTABLISHMENT

إجابات السؤال الرابع في الملحق الأخير

1	2	3	4	5
D	B	D	A	D

جميع الحقوق محفوظة للمعلم