تم تحميل هذا الملف من موقع المناهج البحرينية

المناهج البحرينية
almanahj.com/bh

*للحصول على أوراق عمل لجميع الصفوف وجميع المواد اضغط هنا

https://almanahj.com/bh

* للحصول على أوراق عمل لجميع مواد الصف الأول اضغط هنا

https://almanahj.com/bh/1

* للحصول على جميع أوراق الصف الأول في مادة رياضيات ولجميع الفصول, اضغط هنا

https://almanahj.com/bh/1math

* للحصول على أوراق عمل لجميع مواد الصف الأول في مادة رياضيات الخاصة بـ الفصل الأول اضغط هنا

https://almanahj.com/bh/1math1

* لتحميل كتب جميع المواد في جميع الفصول للـ الصف الأول اضغط هنا

https://almanahj.com/bh/grade1

للتحدث إلى بوت على تلغرام: اضغط هنا almanahjbhbot/me.t//:https

الأَعداد ١ حتى ١٠

ضع علامة √ على العدد الذي يمثل العدد ٦

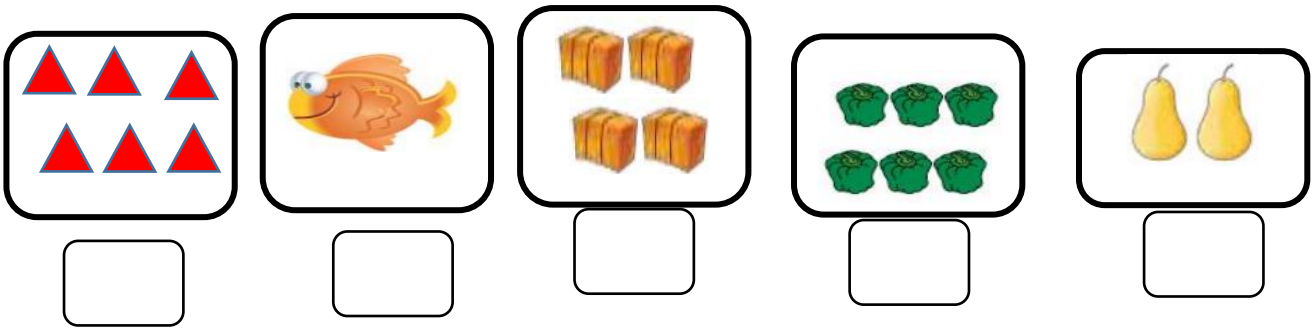

أكتب العدد كل مجموعة في ما ياتي:-

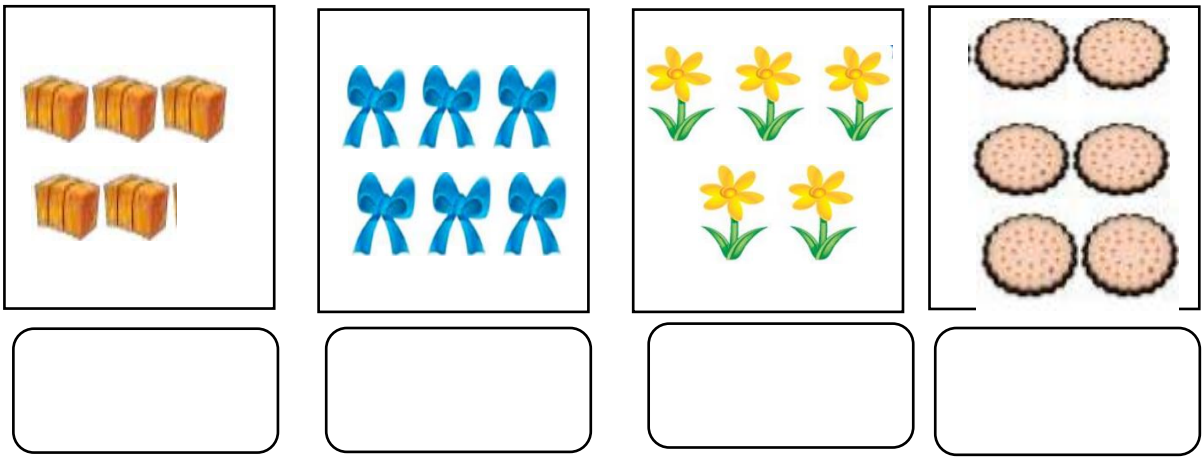

ضع علامة √ على العدد الذي يمثل العدد ٧

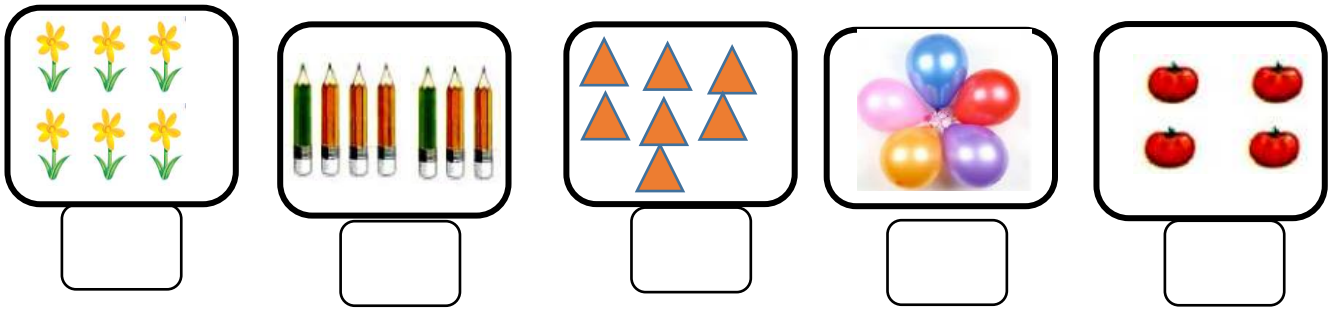

أكتب العدد كل مجموعة في ما ياتي:-

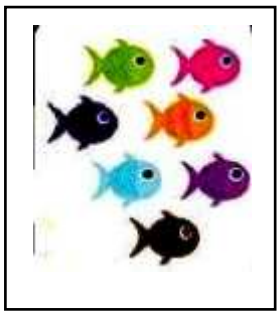

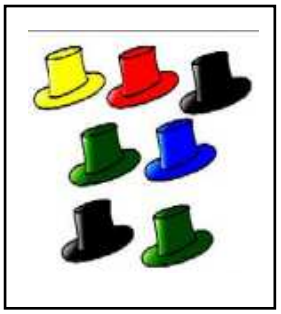

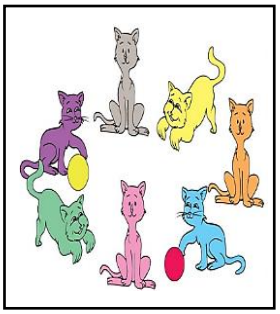

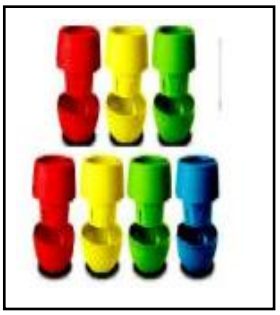

حوط على العدد الدال على عناصر كل مجموعة كما بالمثال:-

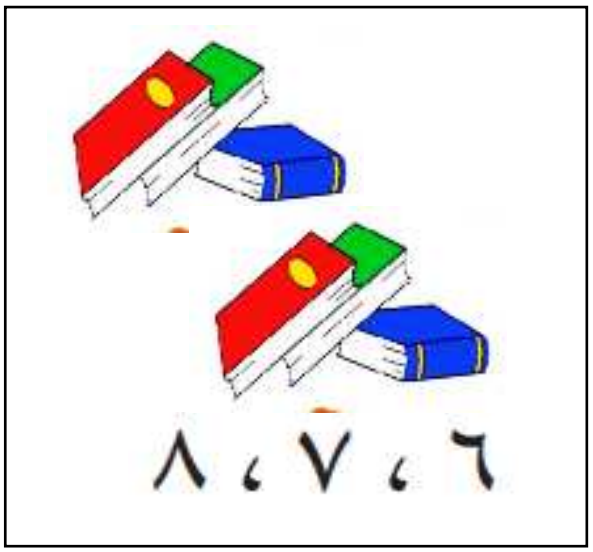

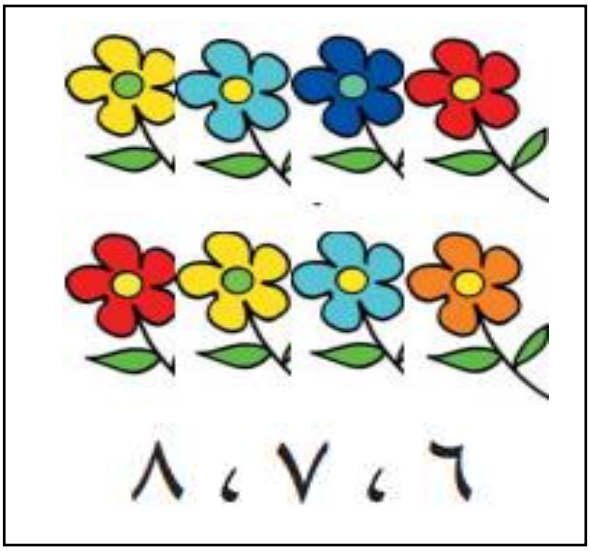

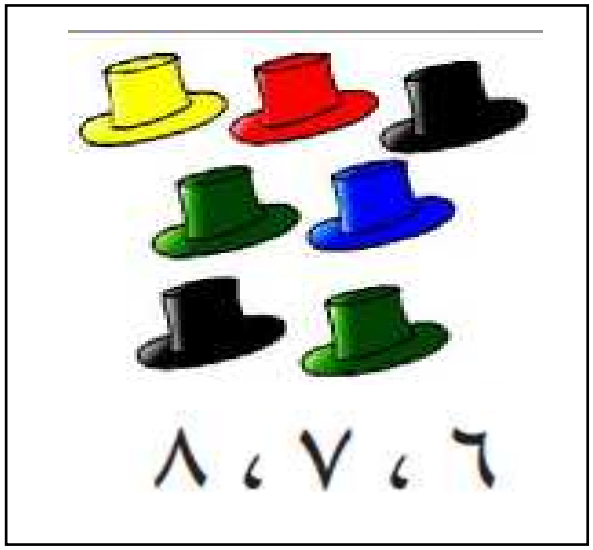

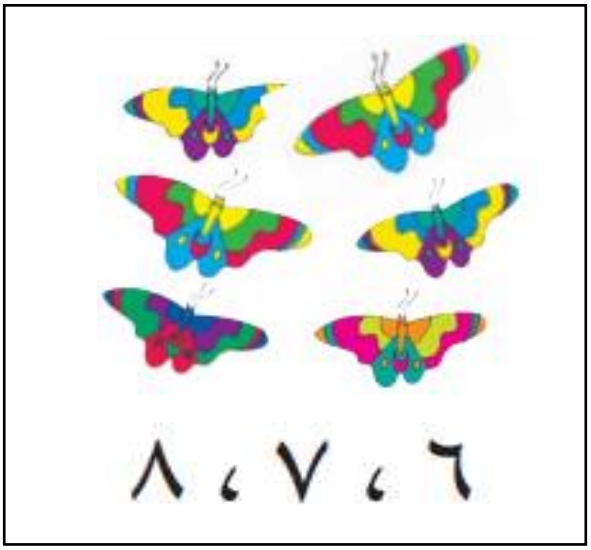

أرسم عدد من الدوائر داخل الإطار بحسب العدد أسفله:-

٦ ، ٧ ، ٨	٦ ، ٧ ، ٨	٦ ، ٧ ، ٨

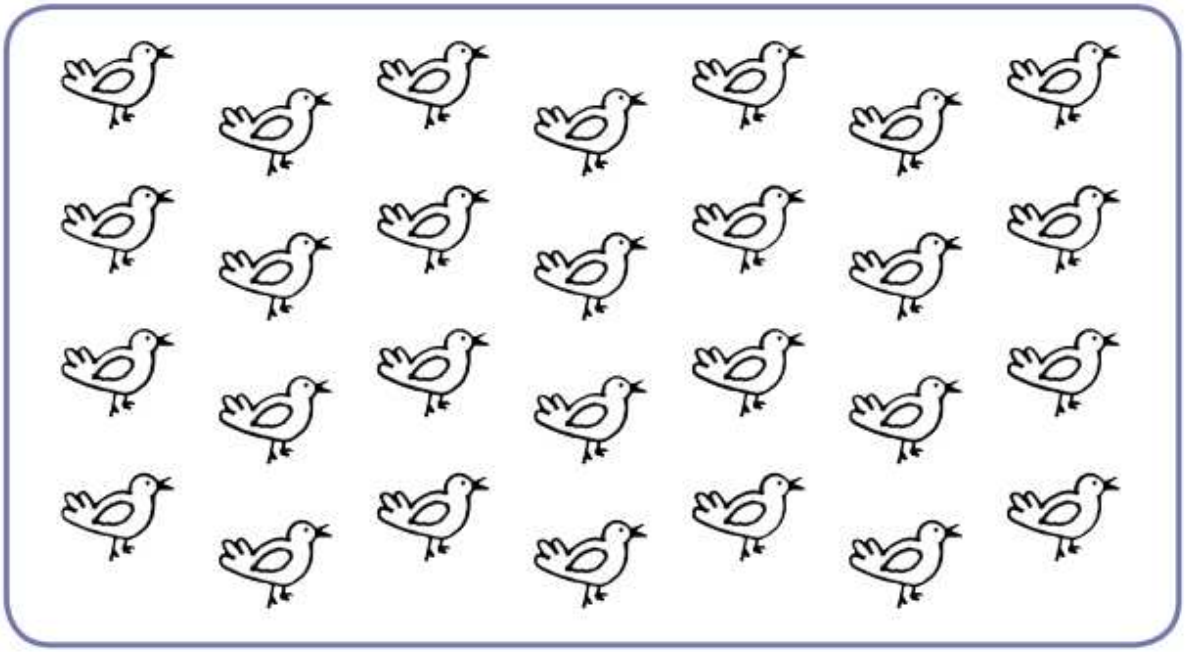

لون ١ طيور بالاحمر ، ودائرة على ٦ ، و× على ٧

اكتب العدد الباقي .....

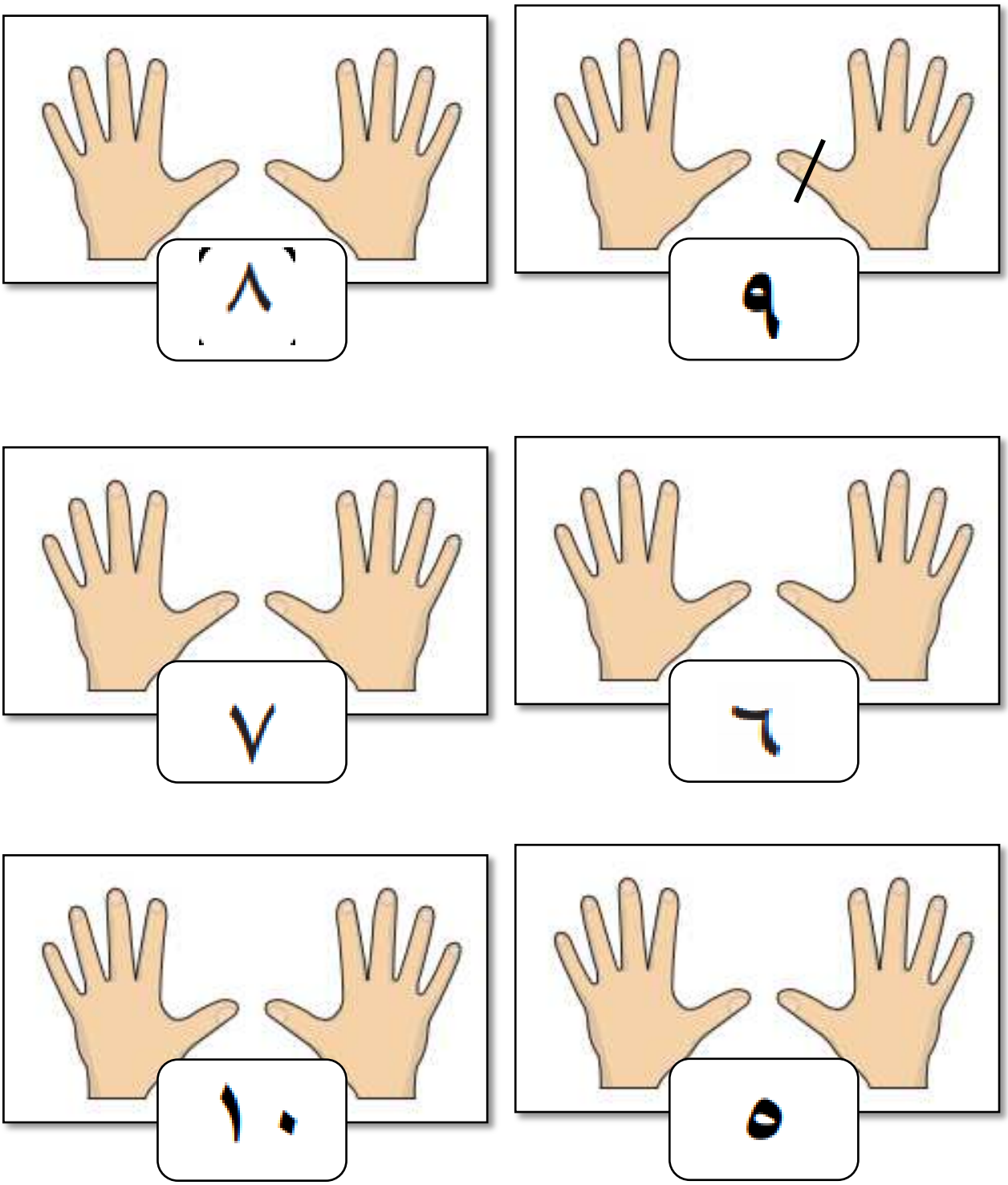

أُمْحوا أَصابِع بِخَطّ حَتّى تَصِلونَ إلى ٱلْعَدَد ٱلْمُلائِم.

ضع اشارة > او < في ما ياتي :-

٥ ☐ ٩

٣ ☐ ٦

٦ ☐ ٢

٢ ☐ ٤

١ ☐ ٣

٥ ☐ ٧

٦ ☐ ٩

٢ ☐ ٥

اكتب من (١ إلى ١٠) :-

☐ ☐ ☐ ☐ ☐ ☐ ☐ ☐ ☐ ☐

ارسم تفاحاً في كل دائرة من الدوائر ، تعبر عن العدد المكتوب:-

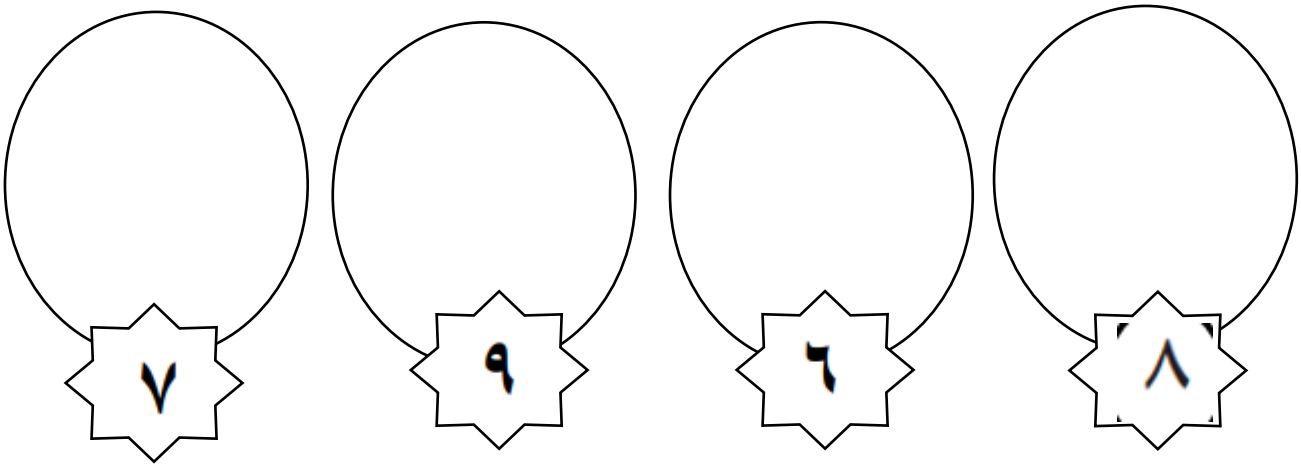

اكتب كم العدد :-

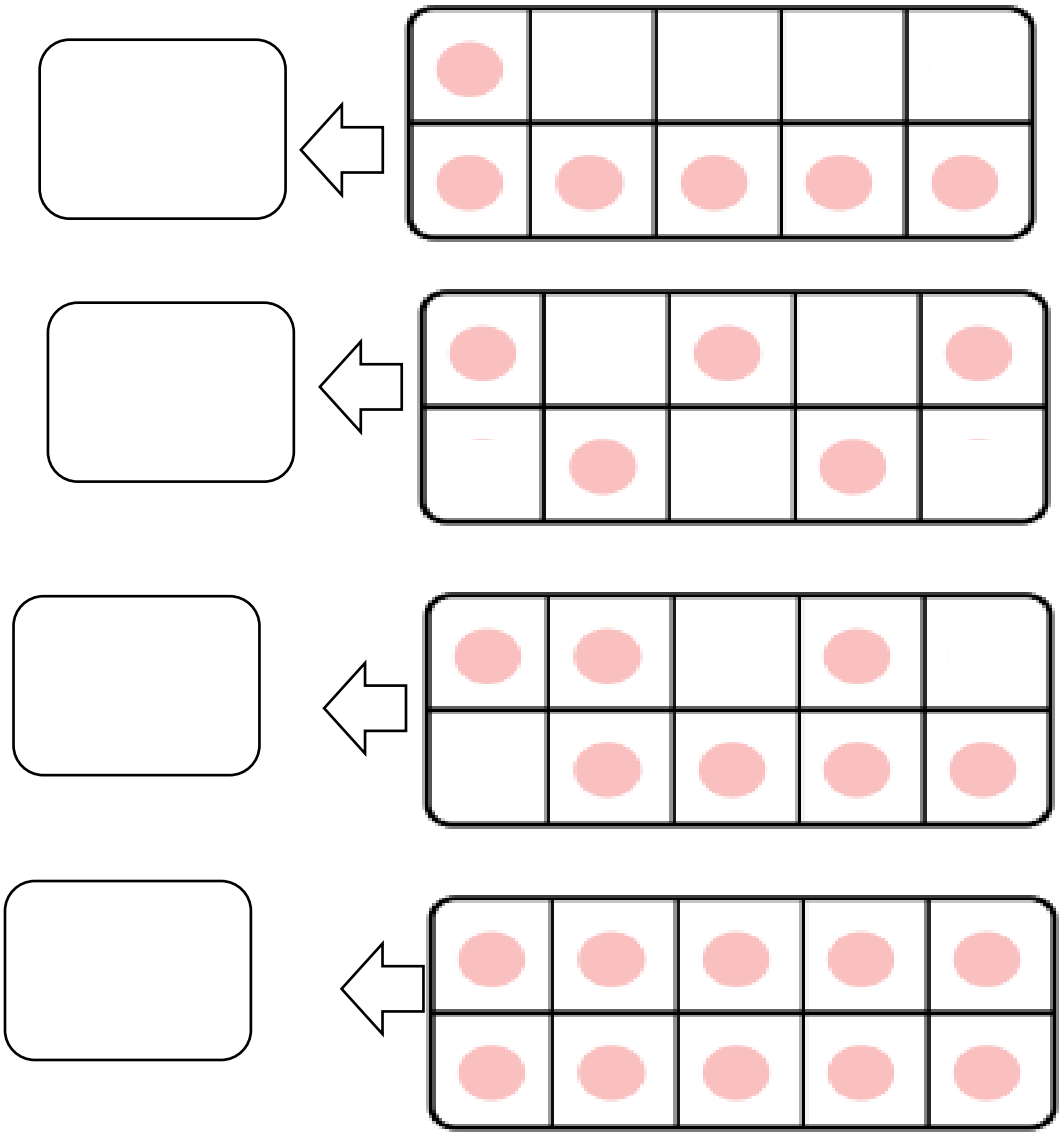

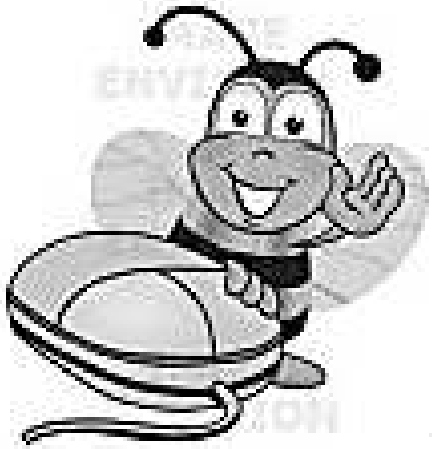

أكمل:

٥		٧		٩

أكمل:

		٨			٤		١