تم تحميل هذا الملف من موقع المناهج البحرينية

المناهج البحرينية
almanahj.com/bh

*للحصول على أوراق عمل لجميع الصفوف وجميع المواد اضغط هنا

https://almanahj.com/bh

* للحصول على أوراق عمل لجميع مواد الصف الأول اضغط هنا

https://almanahj.com/bh/1

* للحصول على جميع أوراق الصف الأول في مادة رياضيات ولجميع الفصول, اضغط هنا

https://almanahj.com/bh/1

* للحصول على أوراق عمل لجميع مواد الصف الأول في مادة رياضيات الخاصة بـ اضغط هنا 1/bh/com.almanahj//:https

* لتحميل كتب جميع المواد في جميع الفصول للـ الصف الأول اضغط هنا

https://almanahj.com/bh/grade1

للتحدث إلى بوت على تلغرام: اضغط هنا almanahjbhbot/me.t//:https

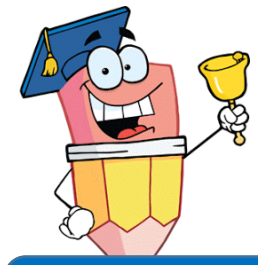

أنا الرياضيات

الْمُقَارَنَةُ وَالتَّصْنِيفُ

ملاك البحر

1 الدرس الأول : التصنيف إلى مجموعات

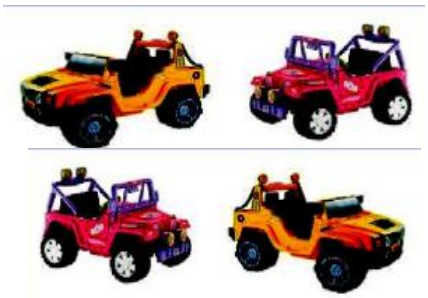

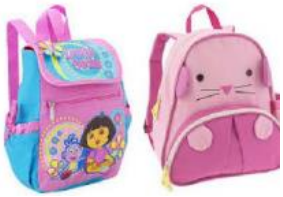

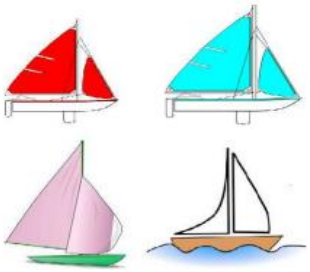

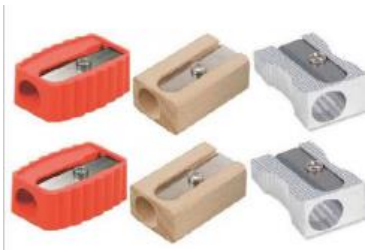

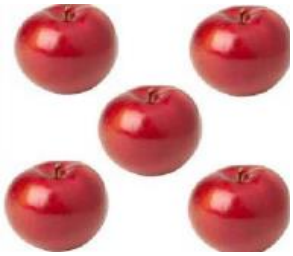

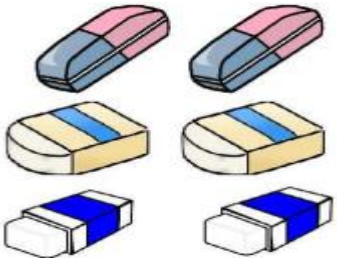

تمهيد : لاحظ تجمعات الأشياء التالية ، ثم ضع دائرة حول كل مجموعة فى ما يأتى:-

مجموعة الدراجات

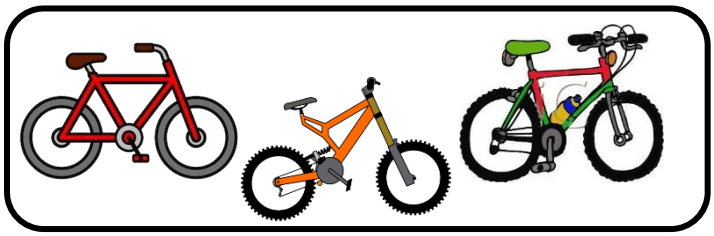

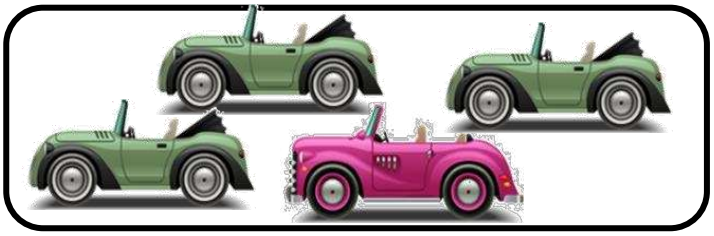

مجموعة السيارات

مجموعة الفواكة

مجموعة الدوائر

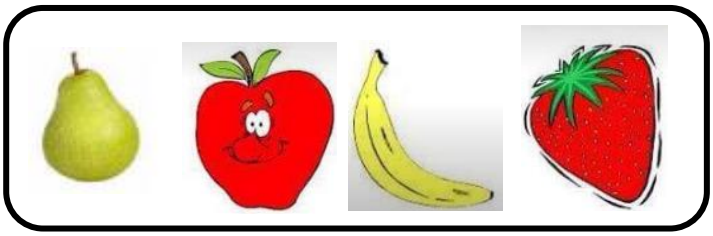

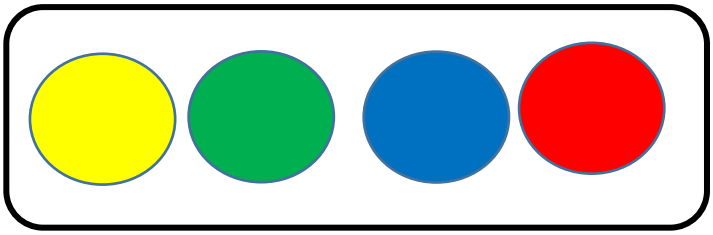

ملاك البحر

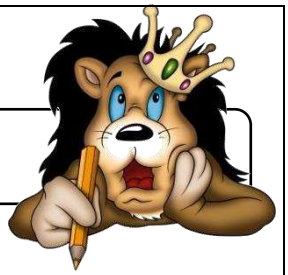

لون المجموعات التالية:-

مجموعة الأسماك

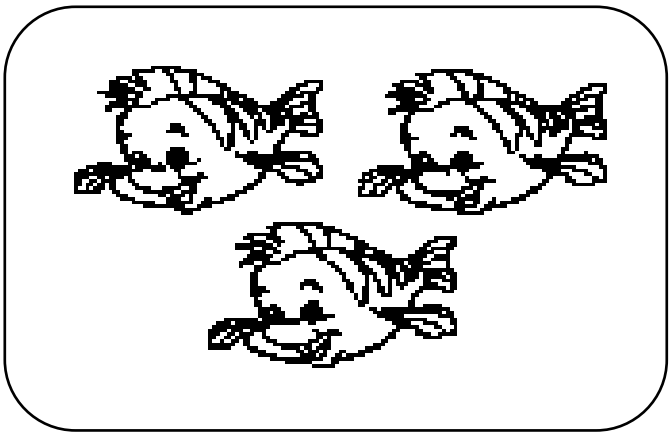

مجموعة الأقلام

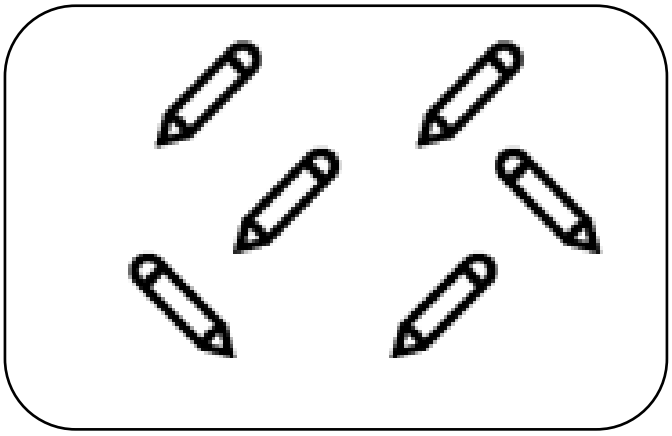

مجموعة الدوائر

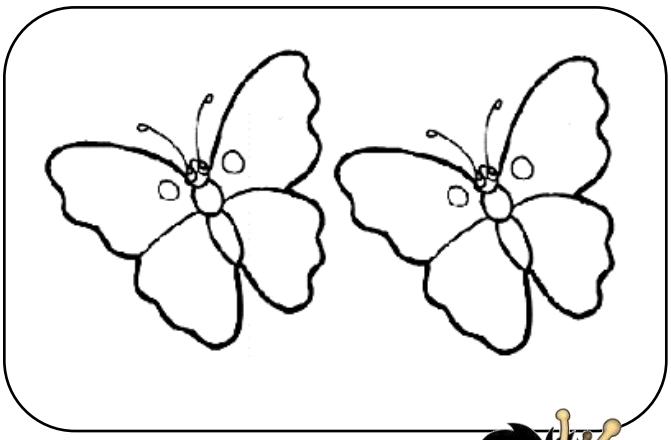

مجموعة الدوائر

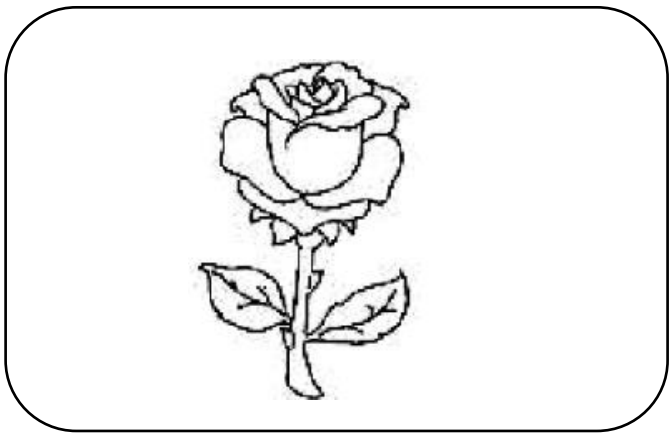

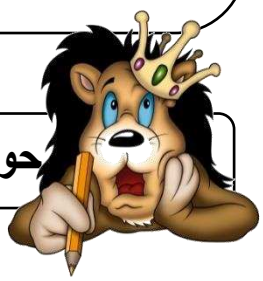

حوط لتكون المجموعات مجموعة النجوم و مجموعة الطيور.

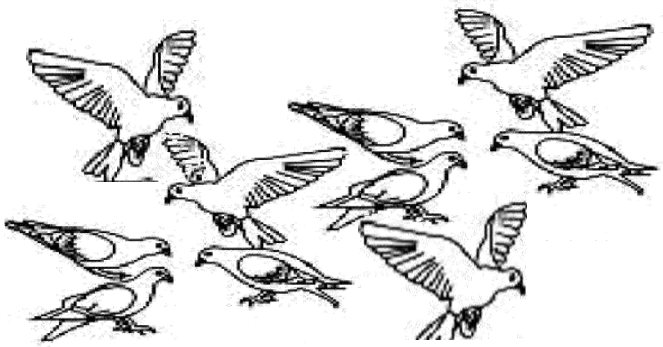

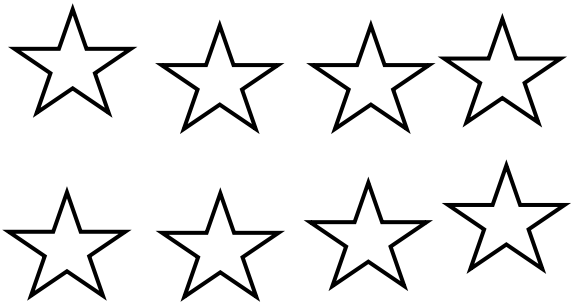

2

الدرس الأول : التصنيف وفق خاصة واحدة .

ملاك البحر

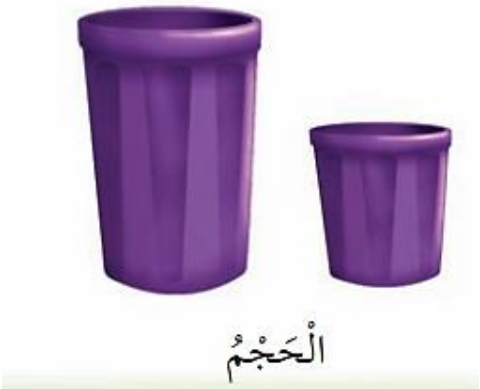

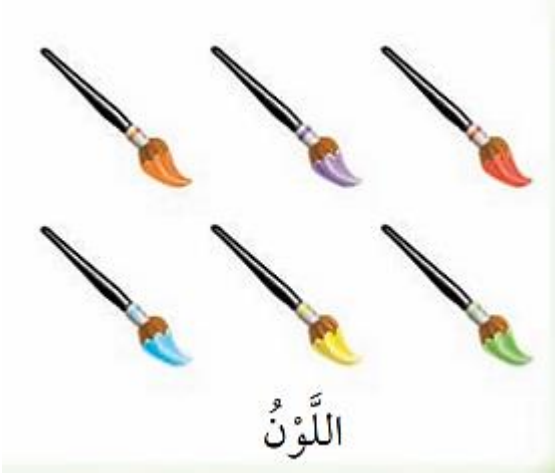

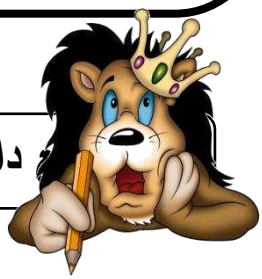

دائرة حول الشيء الذي له الصفة نفسها في داخل الاطار التالي :-

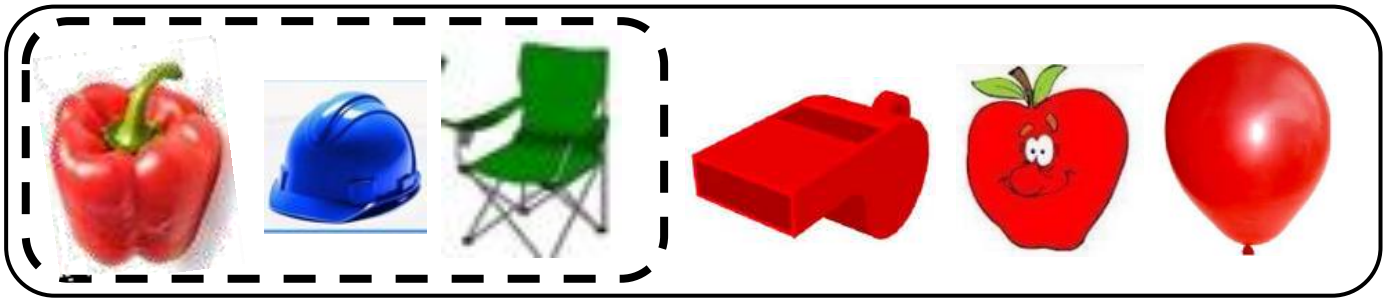

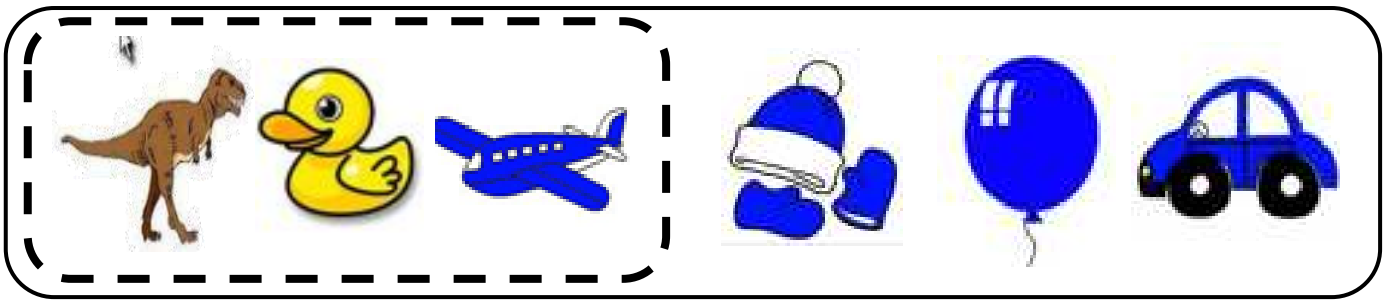

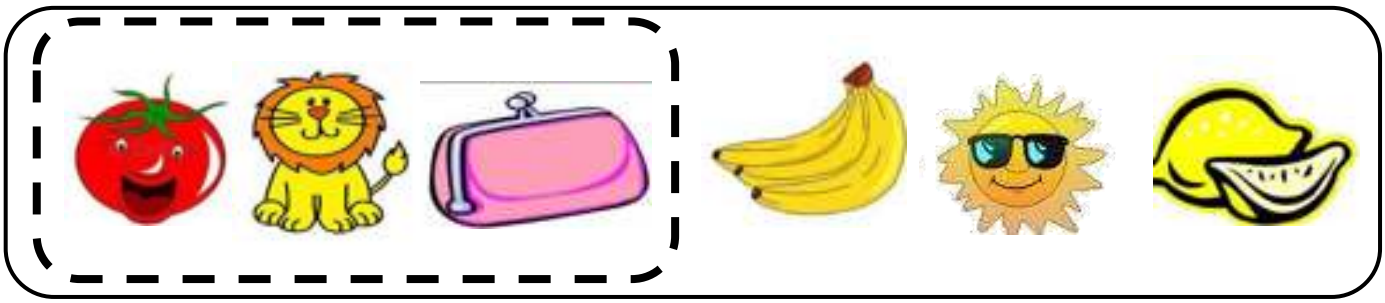

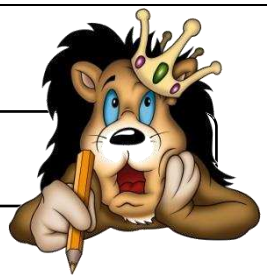

كون مجموعات من الطيور المتشابهة ثم لونها:-

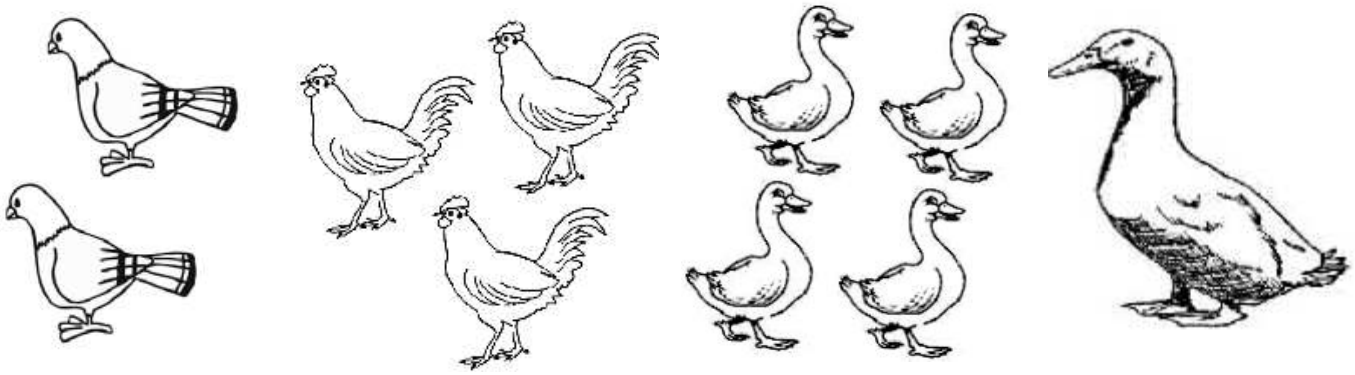

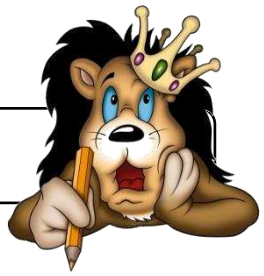

كون مجموعة الفواكة و مجموعة الخضروات ثم لون كل منها:-

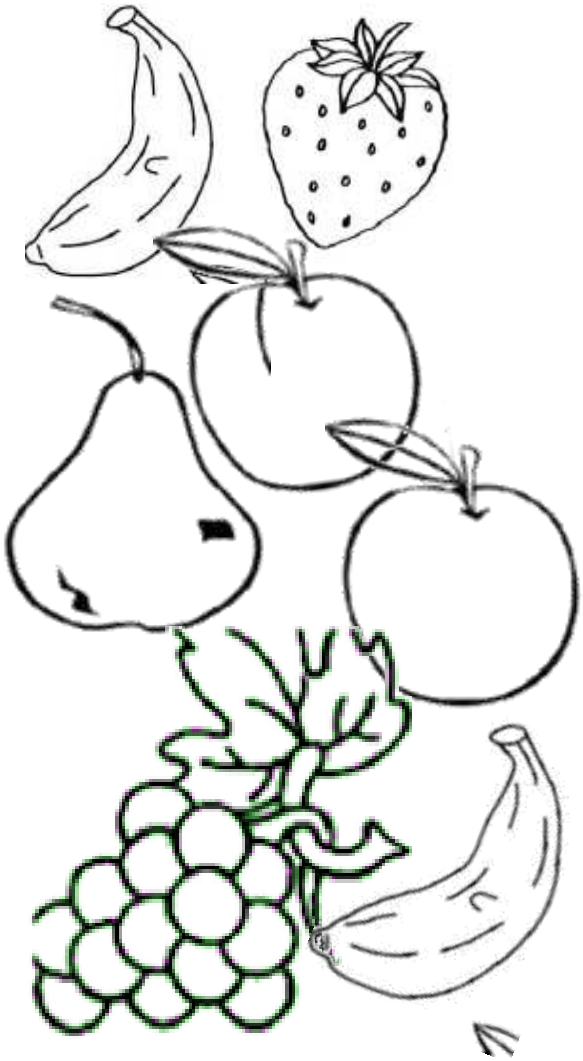

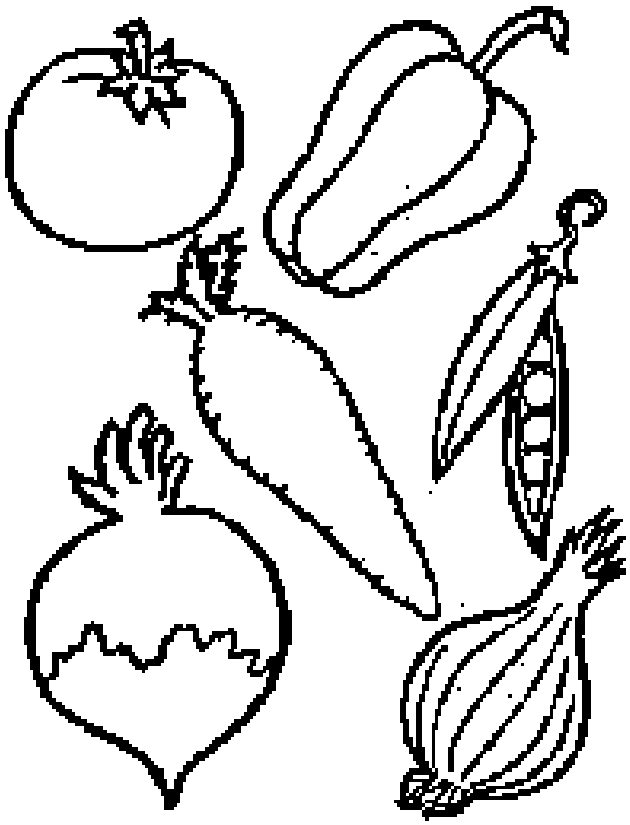

ملاك البحر

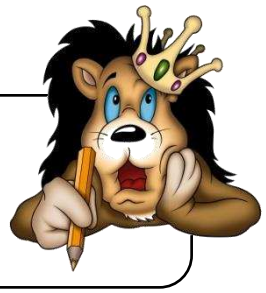

لون ثم صنف الورد بحسب أحجامها بأن يصل بخط بين كل وردة .

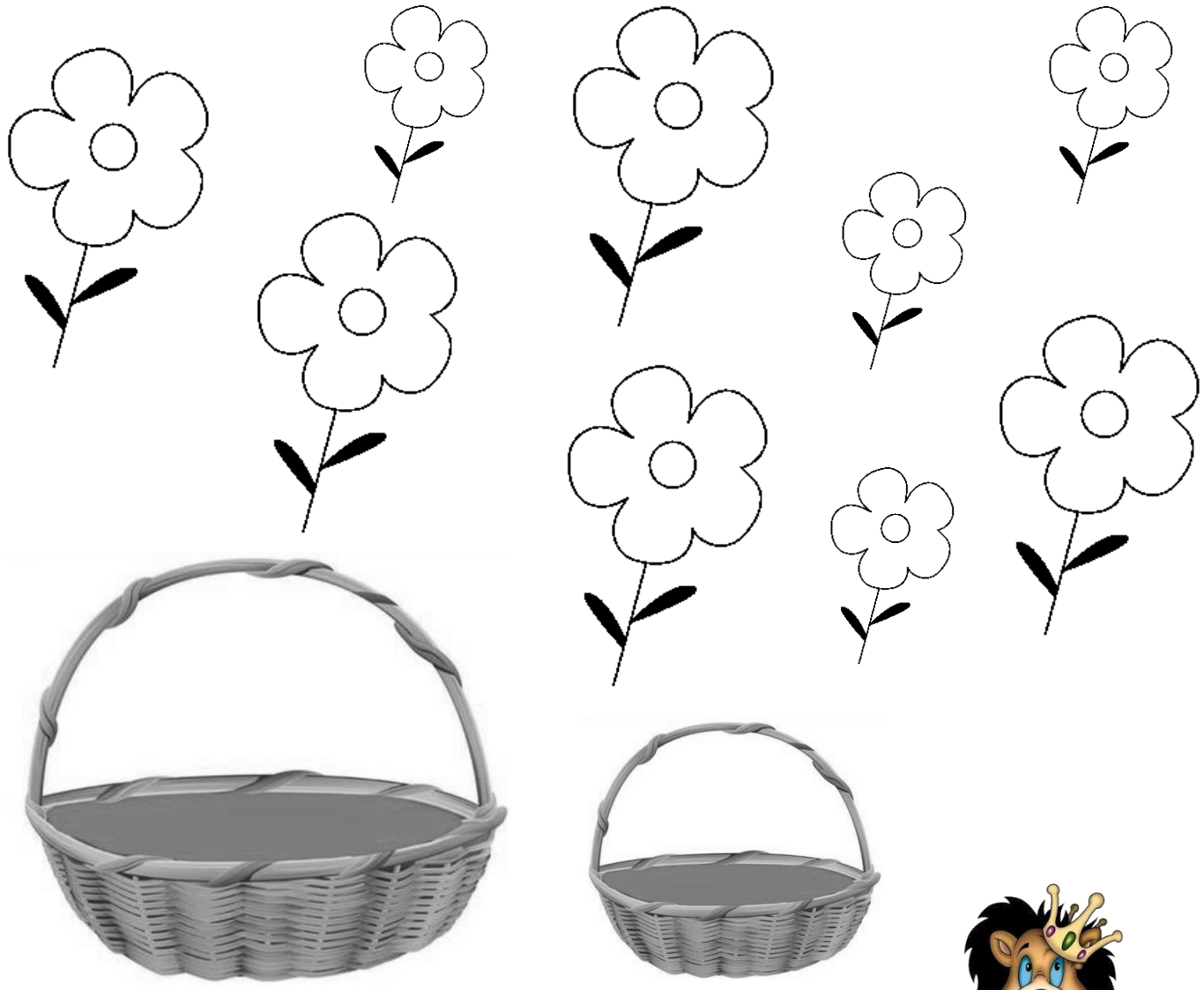

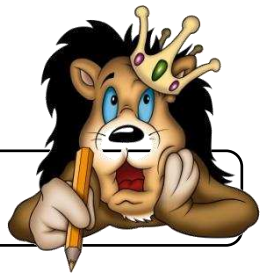

حوط الأسود التي حجمها كبير

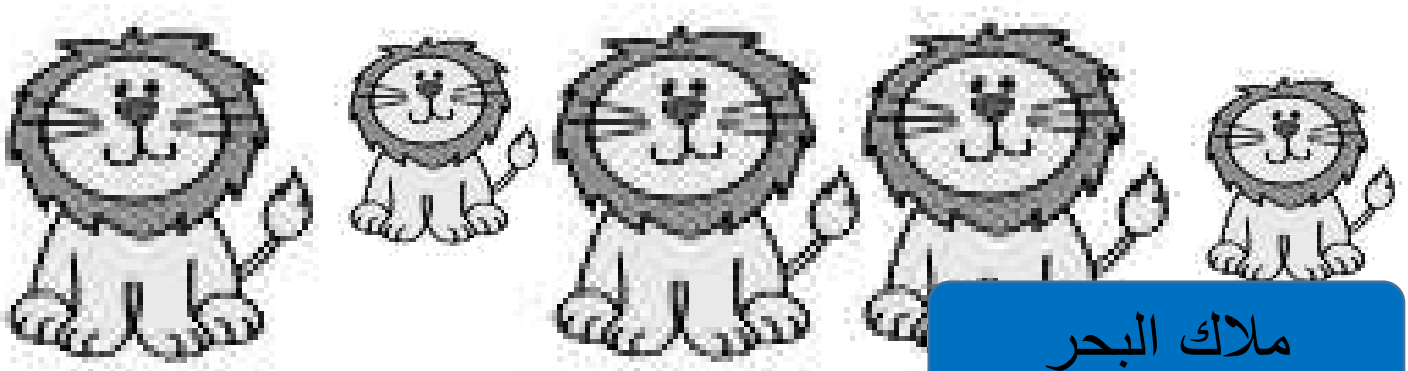

ملاك البحر

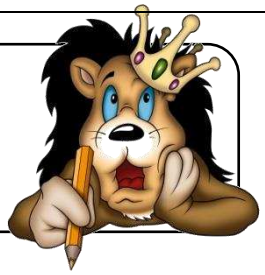

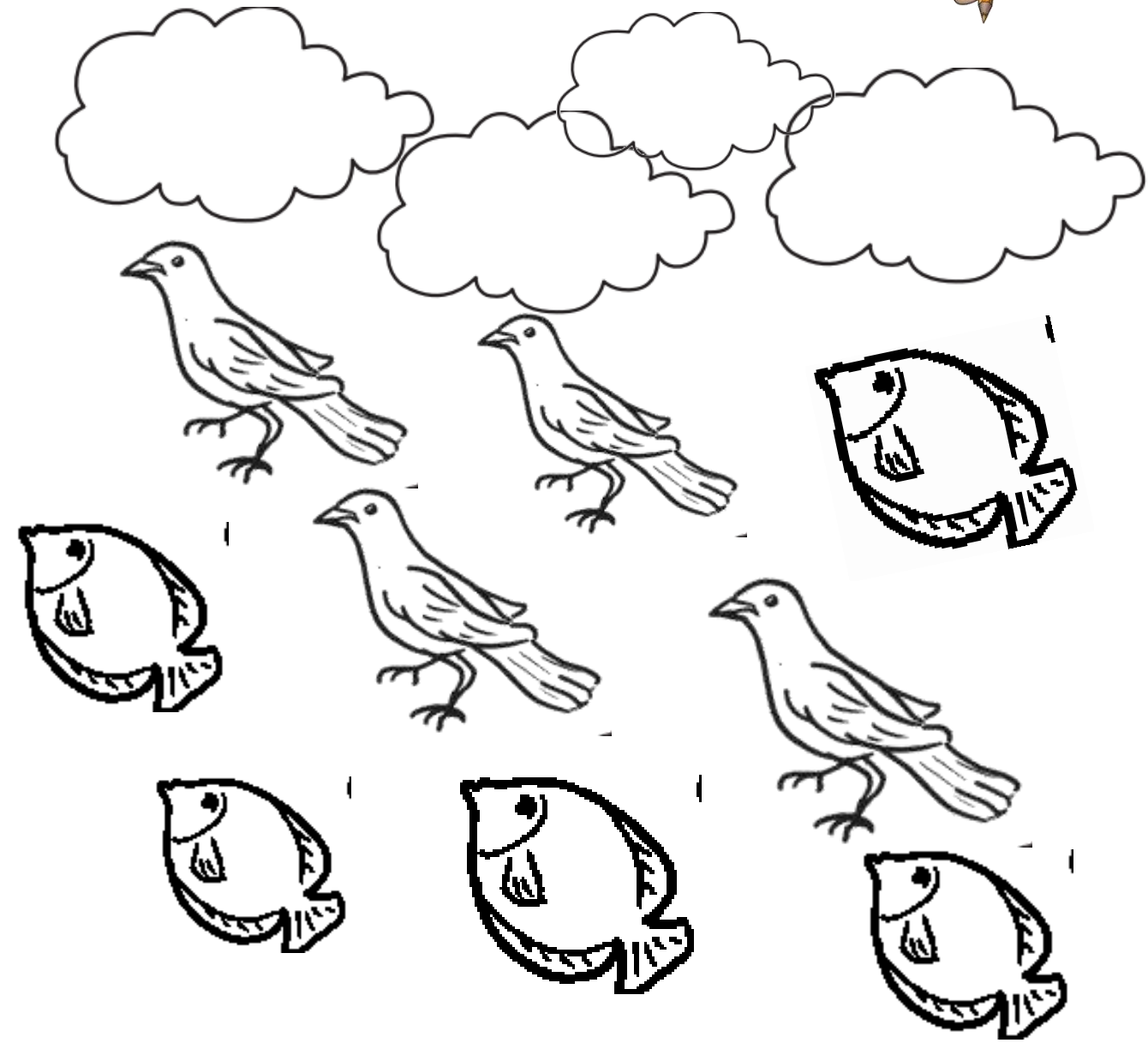

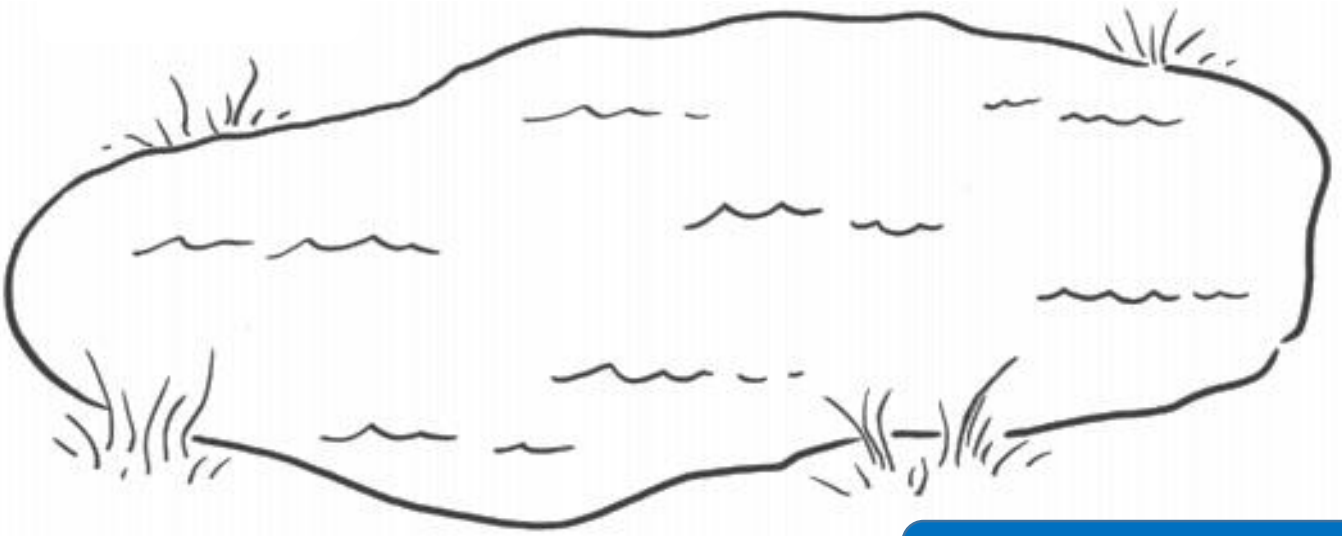

يصنف الحيوانات ويرسم خطوطاً تصل

كلا منها بالمكان الذي تنتمي إليه:-

ملاك البحر

3

الدرس الأول(1-3) : التصنيف وفق أكثر من خاصية

ضع علامة على الشكل المماثل:-

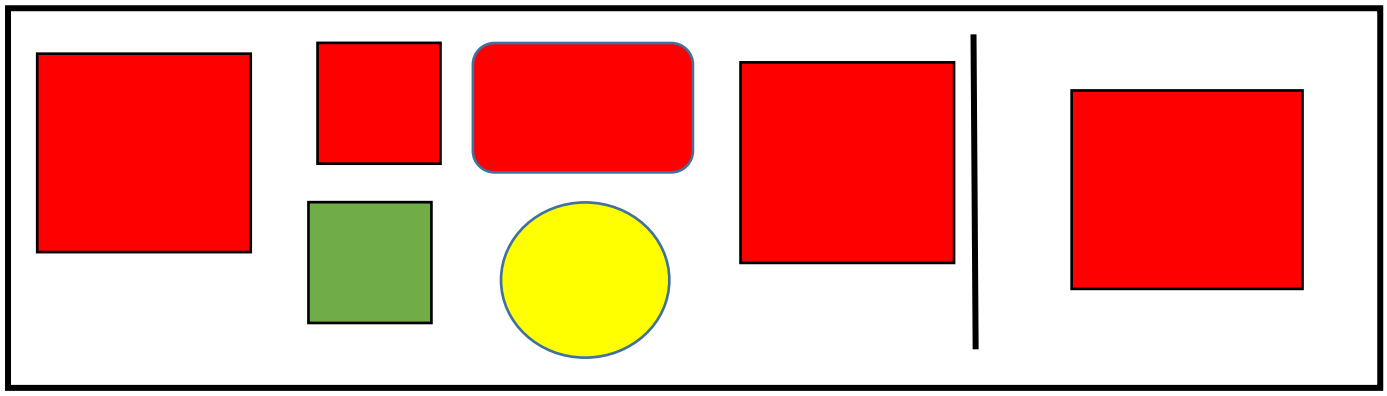

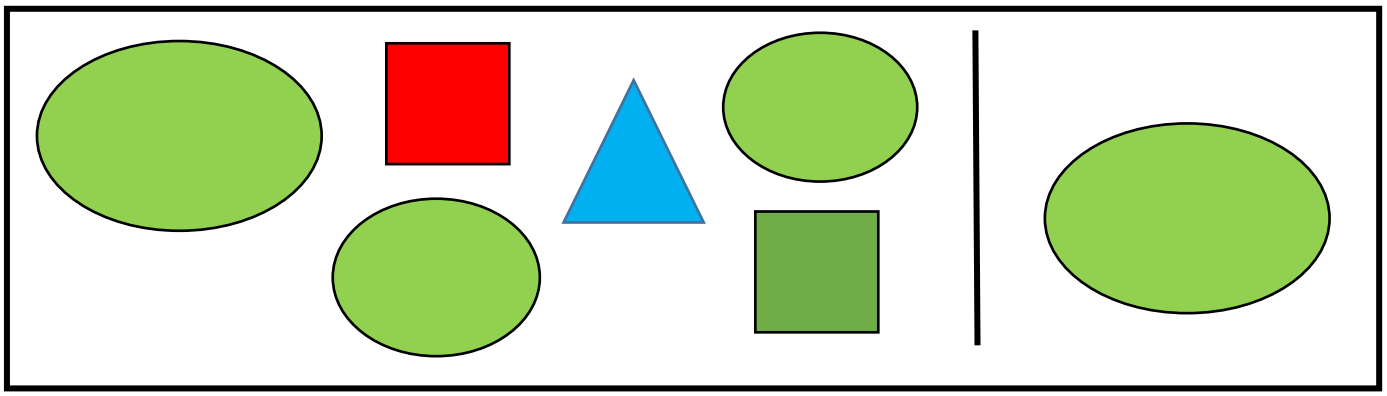

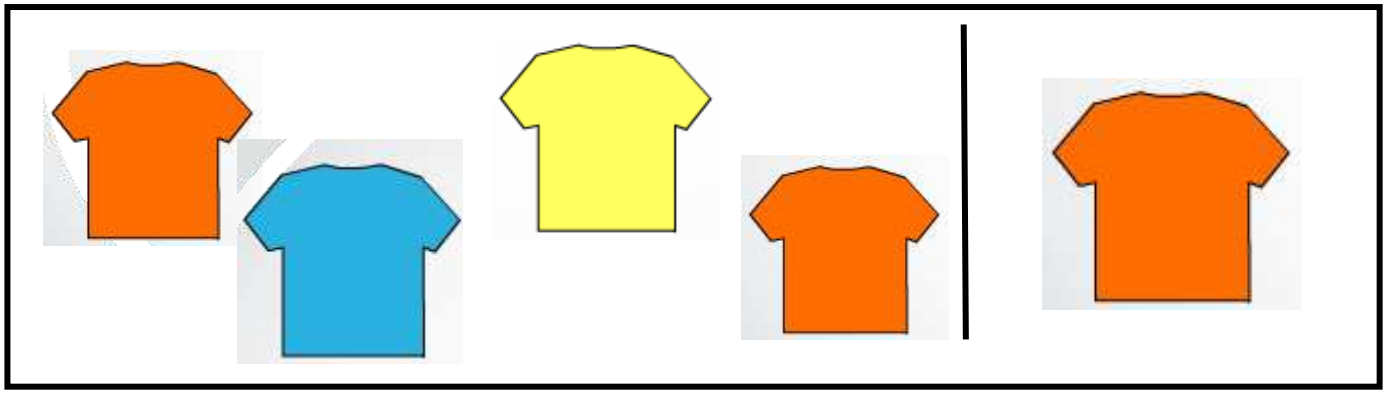

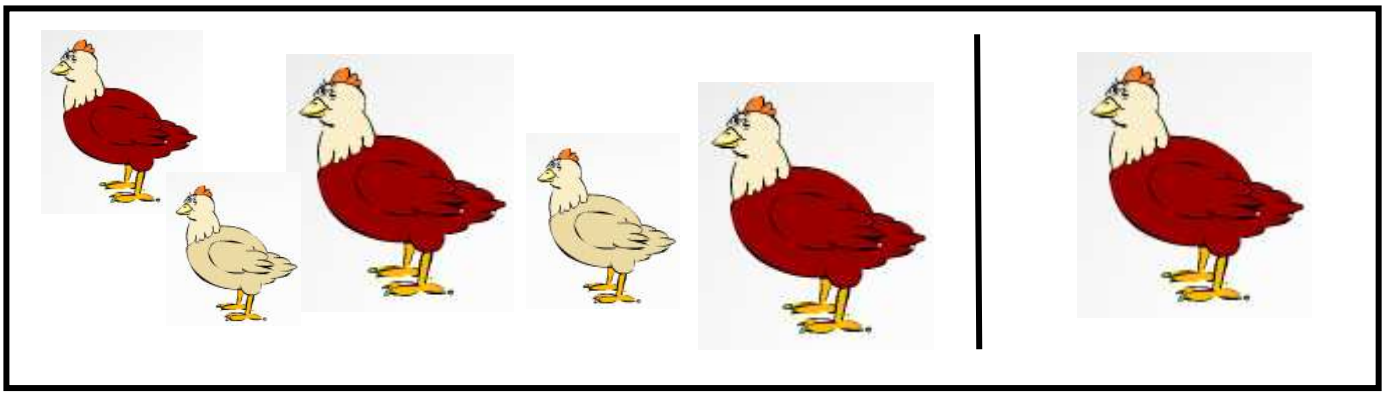

ملاك البحر

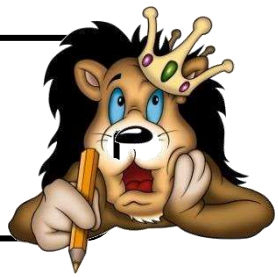

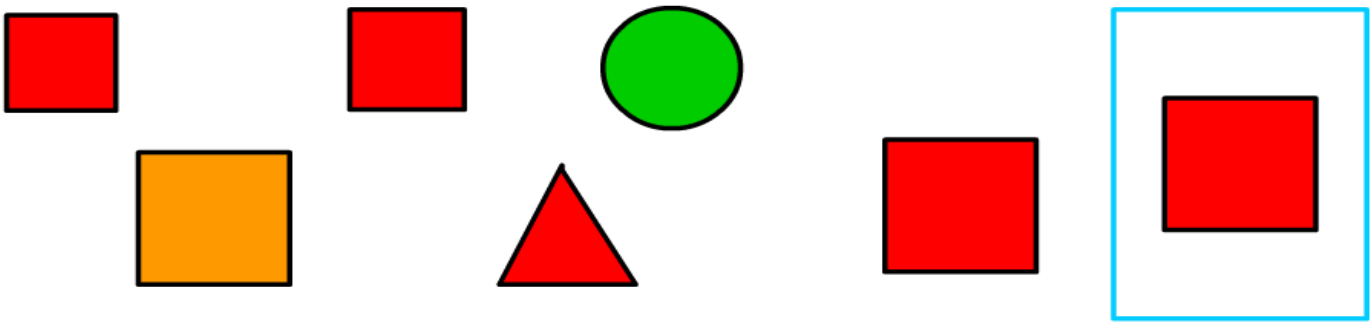

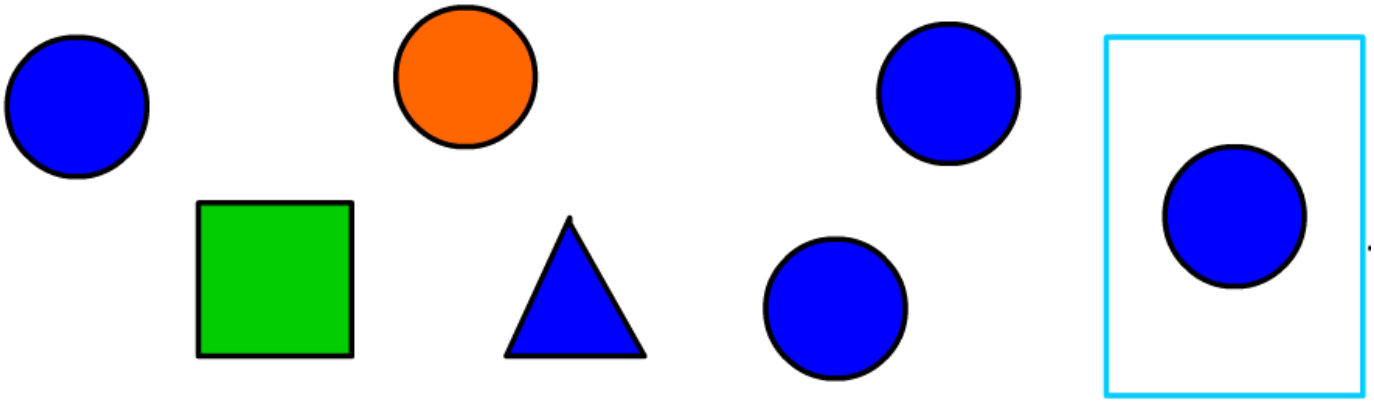

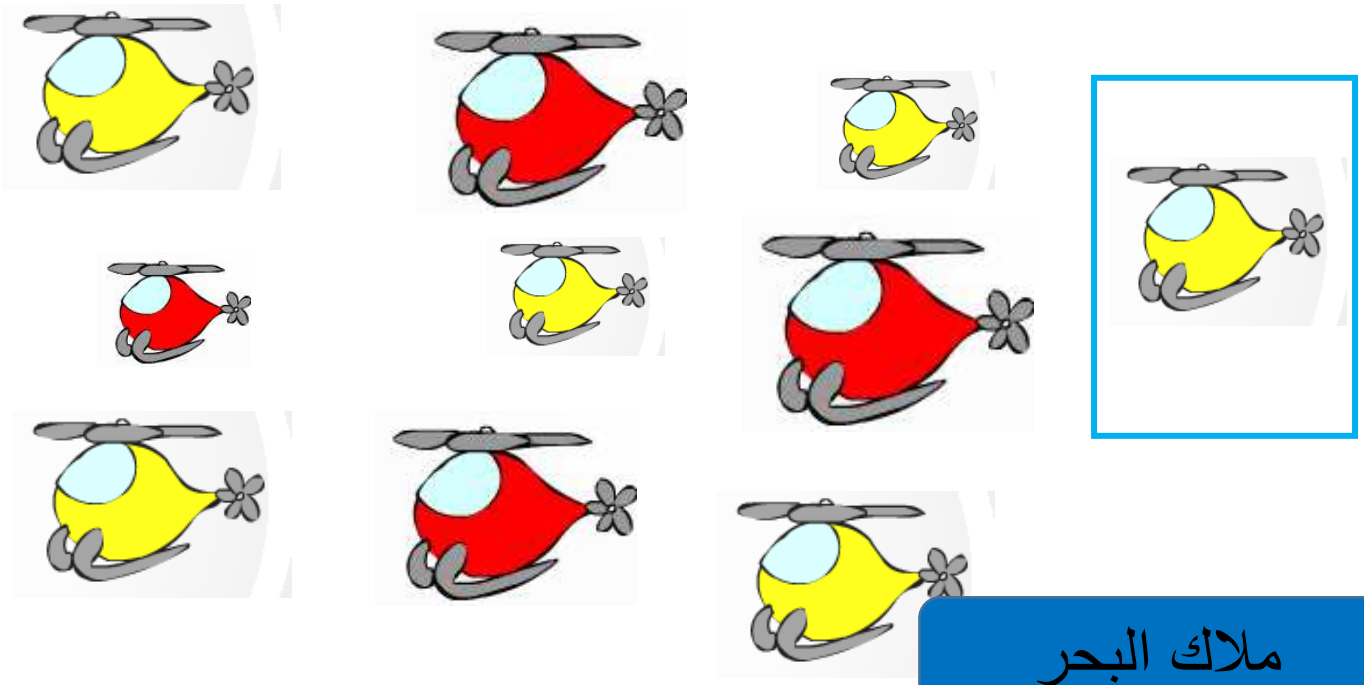

ضع 0 حول الشكل المماثل للشكل الملون داخل الإطار ،

و× على الشكل المختلف عنه :-

ملاك البحر

الدرس الأول(1 - 4) : يساوي

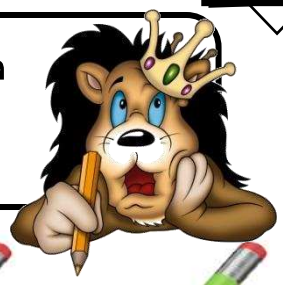

صل بخط بين عناصر المجموعتين المتقابلتين

ثم صف كل مجموعة مستعملاً (يساوي)

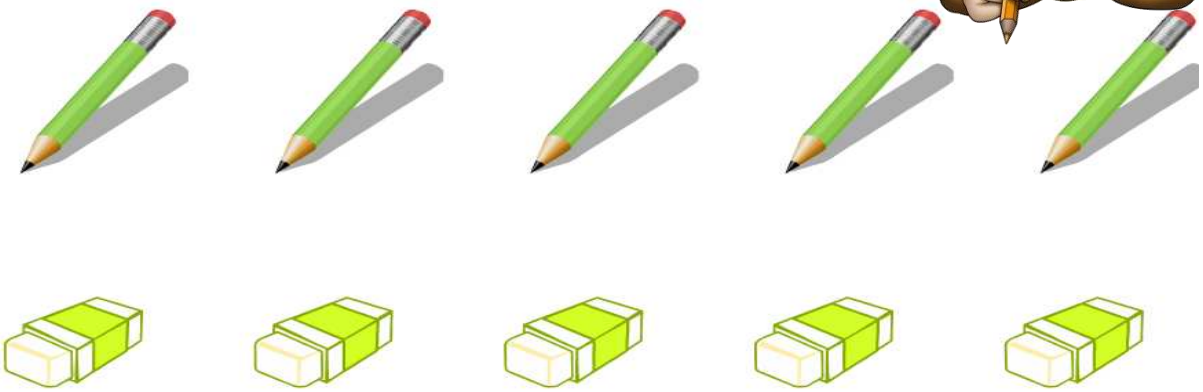

أكبر من يساوي أصغر من

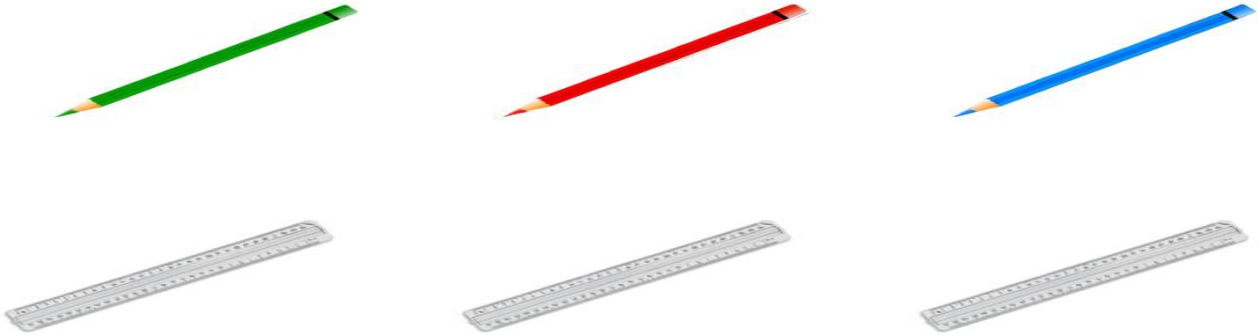

أكبر من يساوي أصغر من

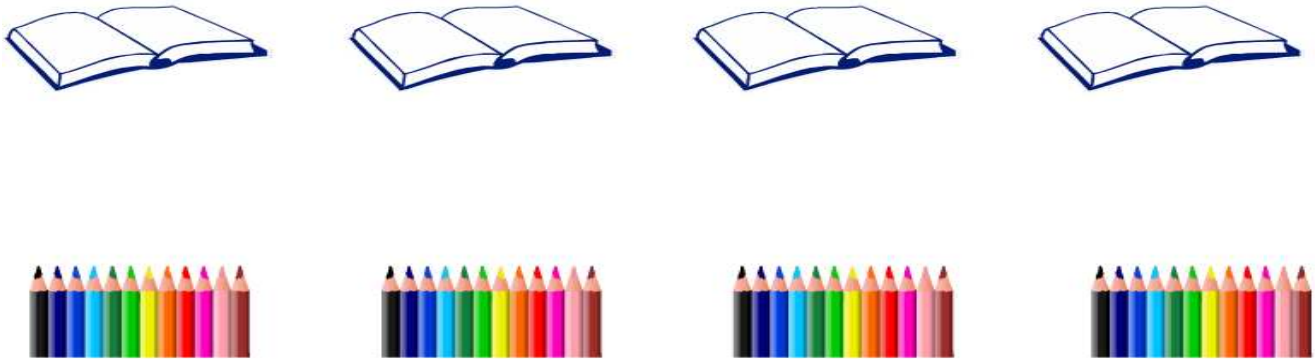

أكبر من يساوي أصغر من

ملاك البحر

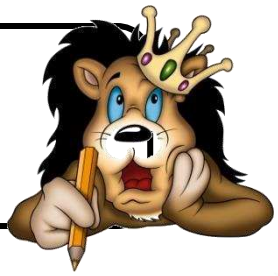

صل بخط بين عناصر المجموعتين المتقابلتين

ثم صف كل مجموعة مستعملاً (يساوي)

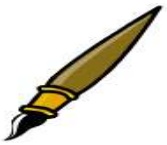
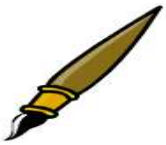
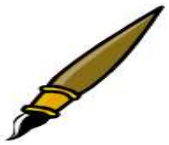

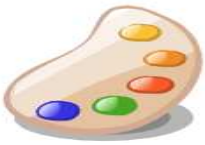
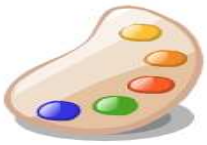
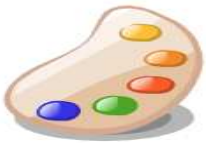

أصغر من | يساوي | أكبر من

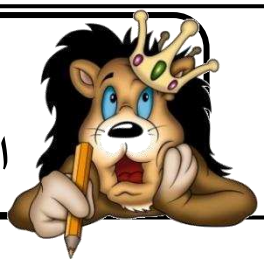

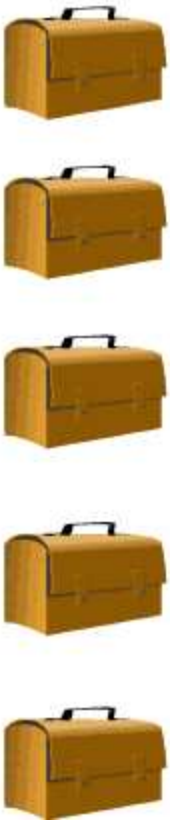

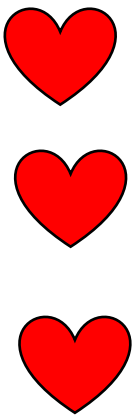

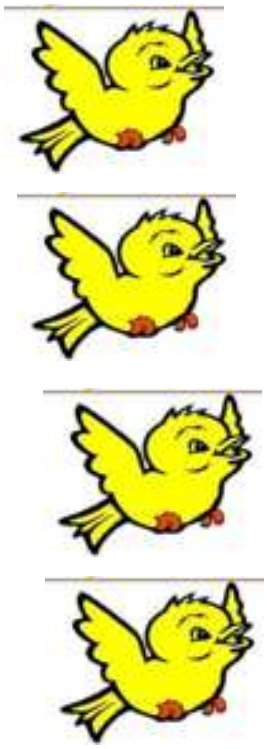

صل بخطوط بين عناصر المجموعتين ، ثم

ارسم الأشكال الناقصة ليساوي عدد عناصرها:-

ملاك البحر

الدرس الأول(1 - 5) : أكثر من ، أقل من

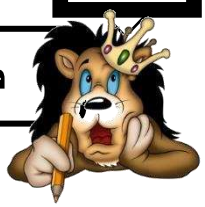

صل بخطوط بين عناصر المجموعتين ، ثم حوط المجموعة الأكثر :-

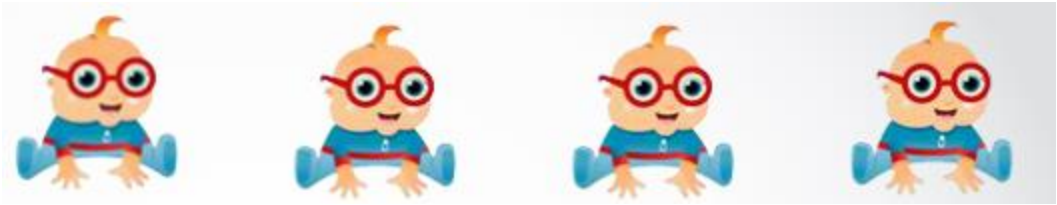

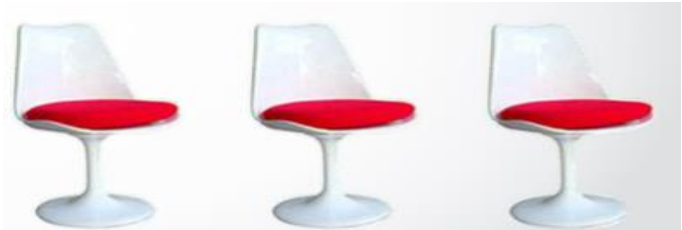

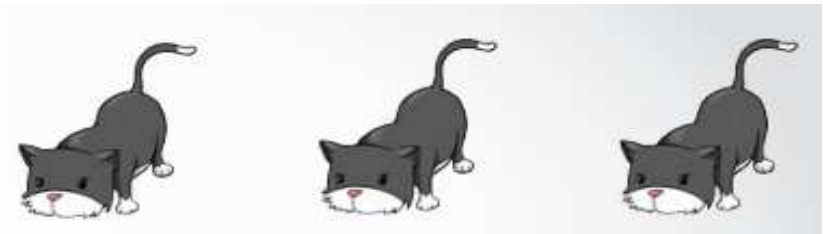

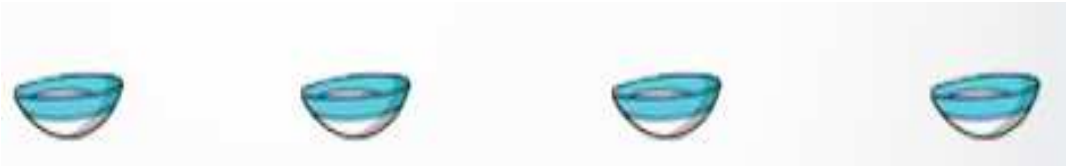

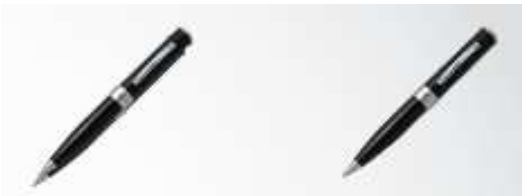

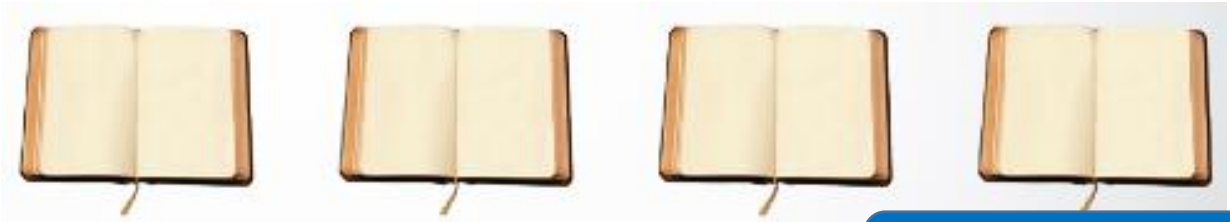

ملاك البحر

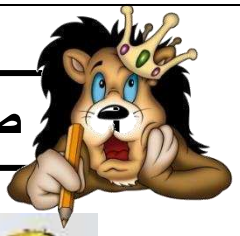

صل بخطوط بين عناصر المجموعتين ، ثم حوط المجموعة الأقل :-

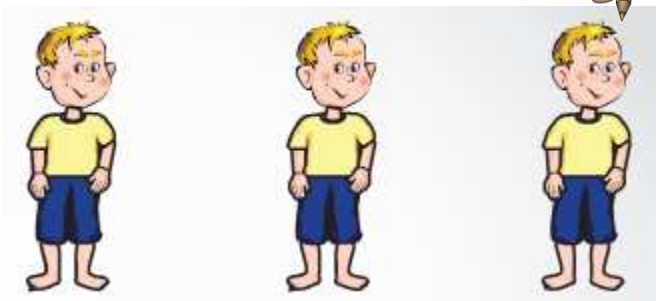

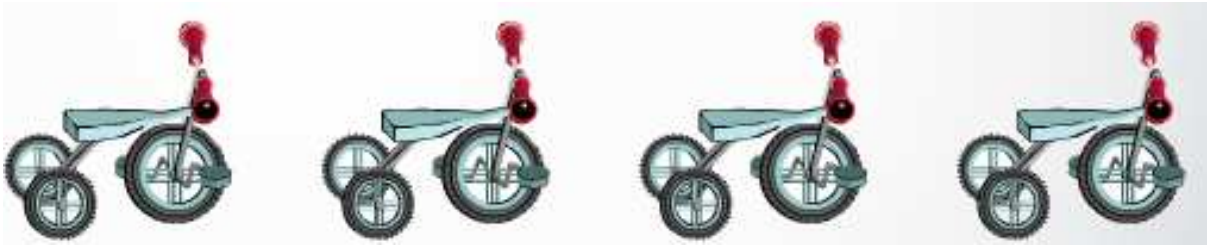

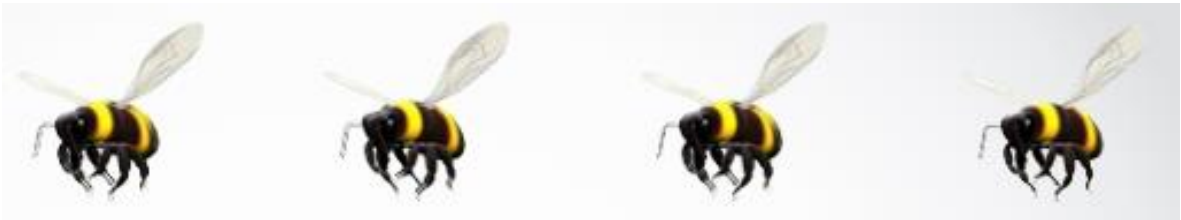

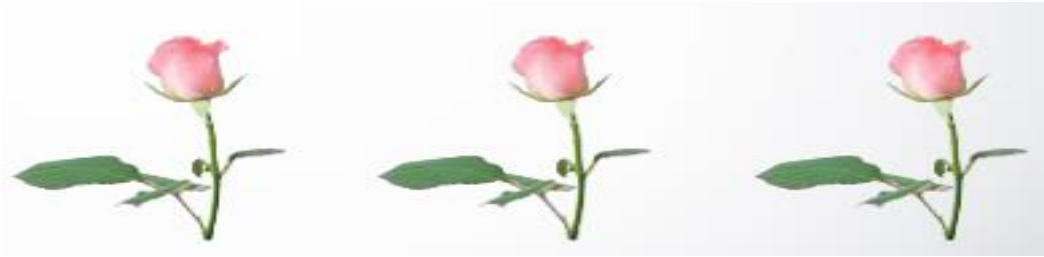

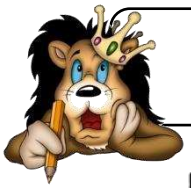

أيهما أقل .....

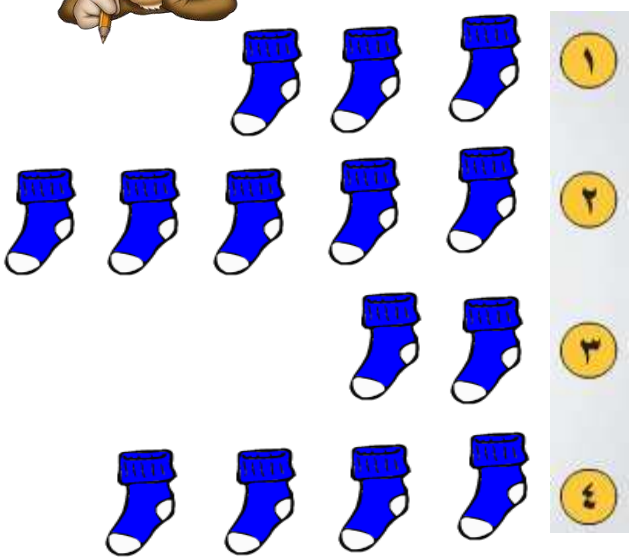

ملاك البحر

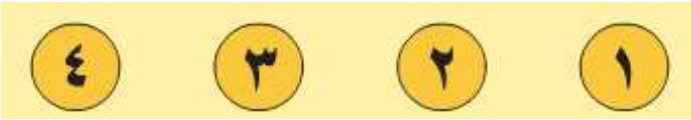

ملاك البحر

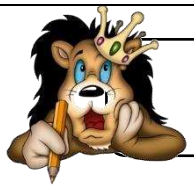

أيهما الأكثر .....

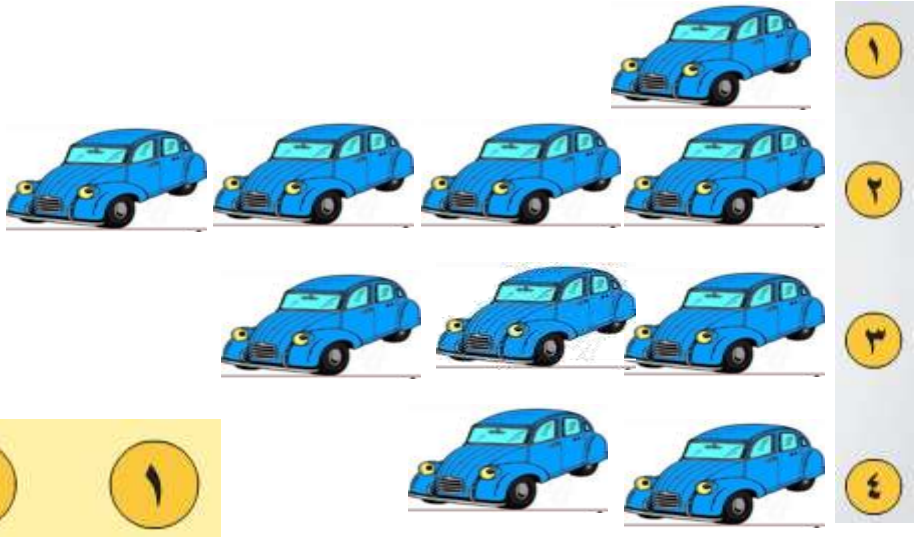

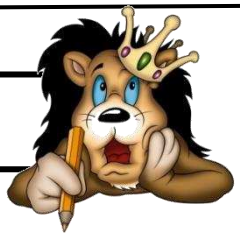

صل بخطوط بين عناصر المجموعتين ، ثم حوط المجموعة الأكثر :-

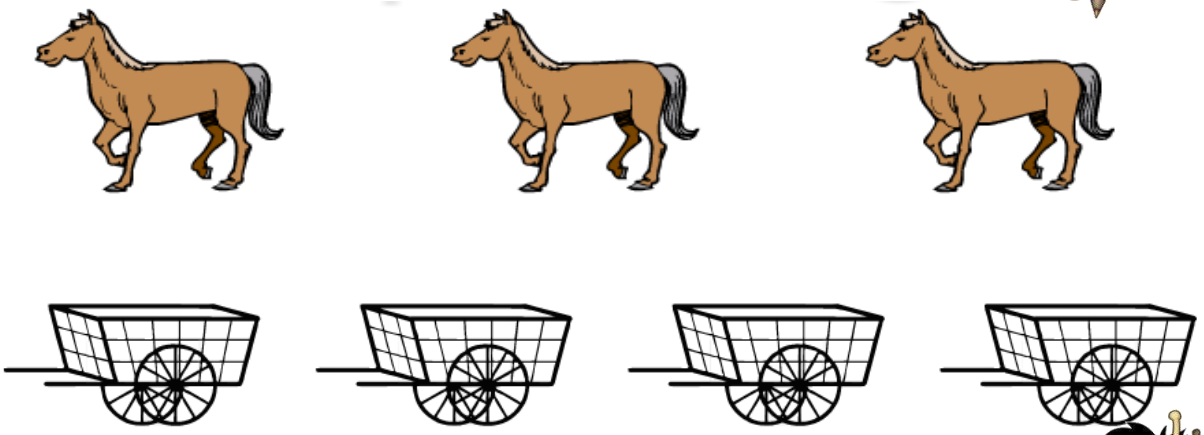

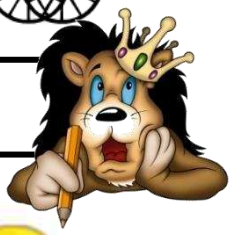

صل بخطوط بين عناصر المجموعتين ، ثم حوط المجموعة الأقل :-

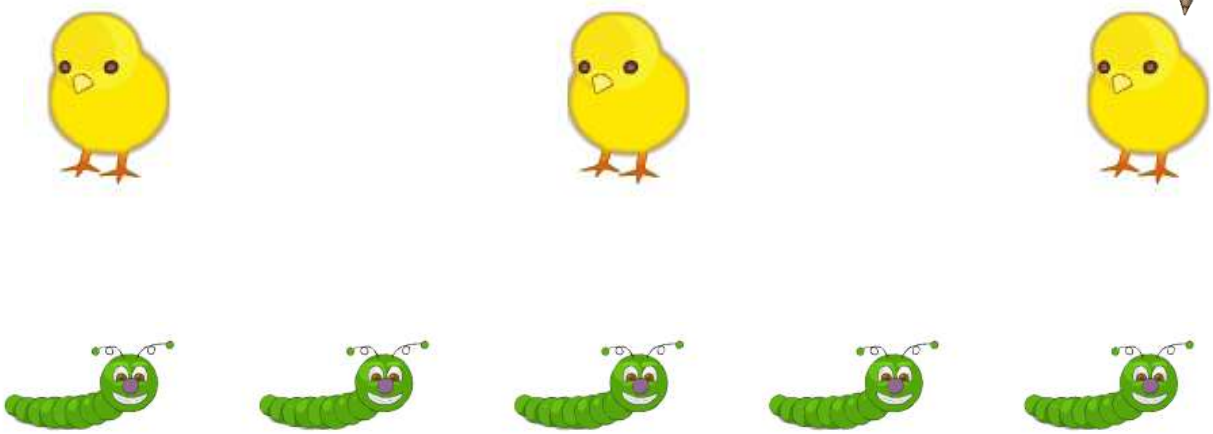