تم تحميل هذا الملف من موقع المناهج البحرينية

المناهج البحرينية
almanahj.com/bh

*للحصول على أوراق عمل لجميع الصفوف وجميع المواد اضغط هنا

https://almanahj.com/bh

* للحصول على أوراق عمل لجميع مواد الصف الأول اضغط هنا

https://almanahj.com/bh/1

* للحصول على جميع أوراق الصف الأول في مادة رياضيات ولجميع الفصول, اضغط هنا

https://almanahj.com/bh/1math

* للحصول على أوراق عمل لجميع مواد الصف الأول في مادة رياضيات الخاصة بـ الفصل الأول اضغط هنا

https://almanahj.com/bh/1math1

* لتحميل كتب جميع المواد في جميع الفصول للـ الصف الأول اضغط هنا

https://almanahj.com/bh/grade1

* لتحميل جميع ملفات المدرس ملاك البحر اضغط هنا

للتحدث إلى بوت على تلغرام: اضغط هنا almanahjbhbot/me.t//:https

مفهوم اشارة الاكبر والاصغر ويساوي

ضع علامة (✓) أسفل المجموعة الأكثر.

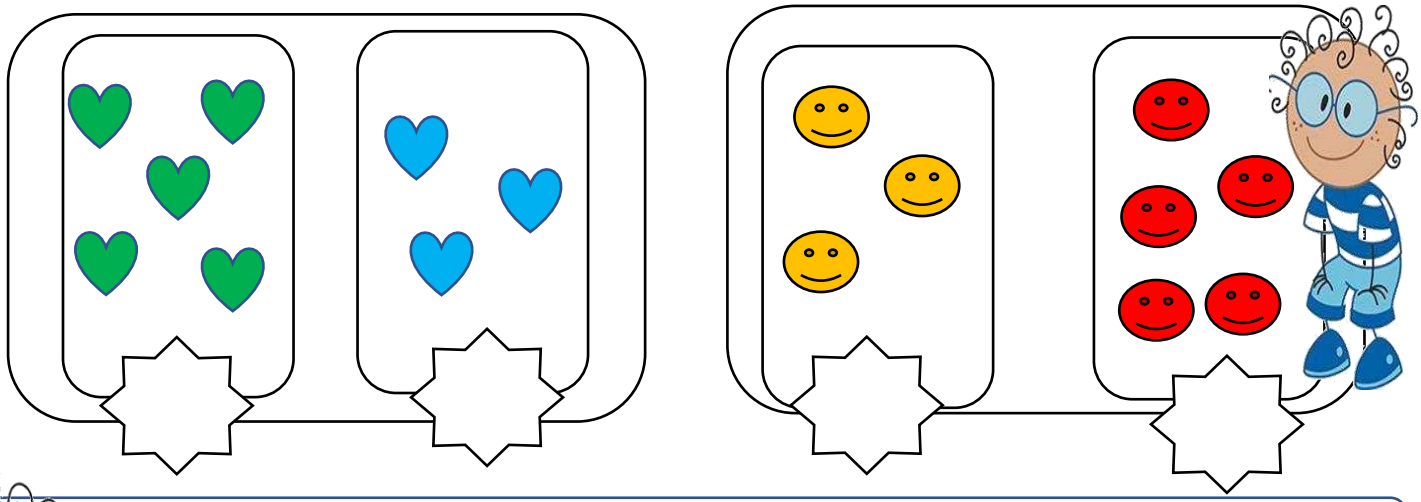

ضع علامة (✓) أسفل المجموعة الاقل.

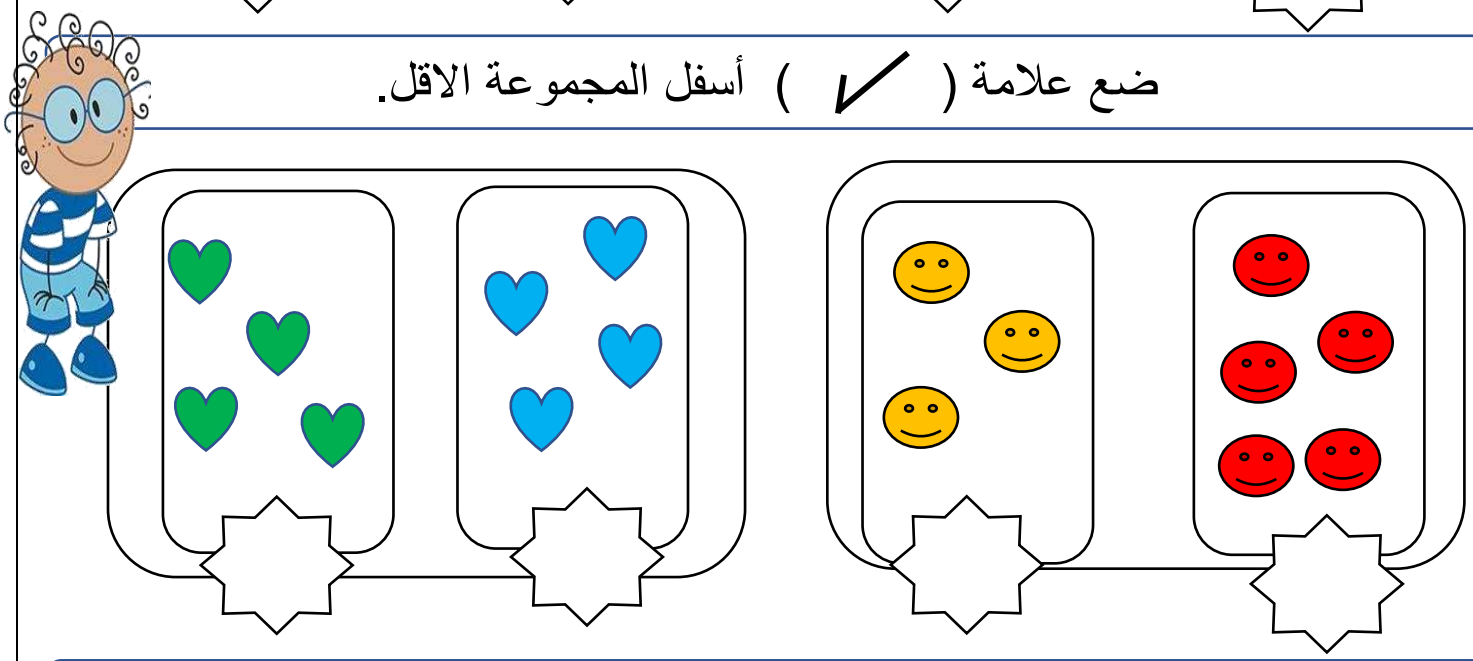

ارسم مجموع تساوي المجموعة الثاني.

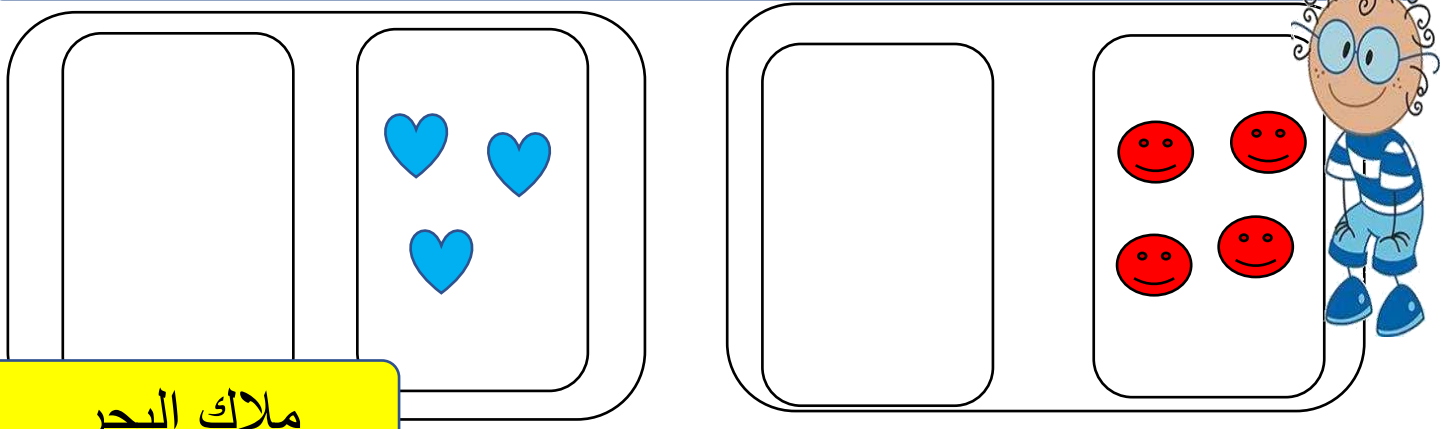

ملاك البحر

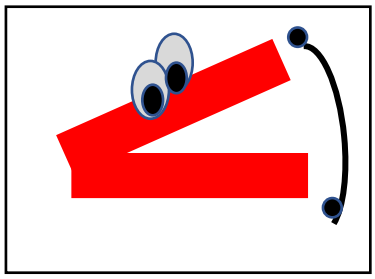

اكبر

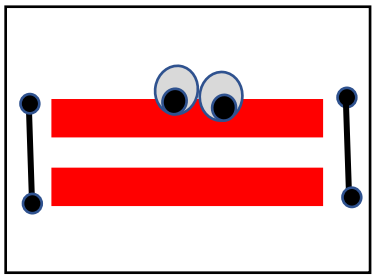

يساوى

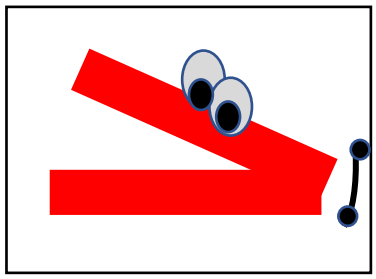

الاصغر

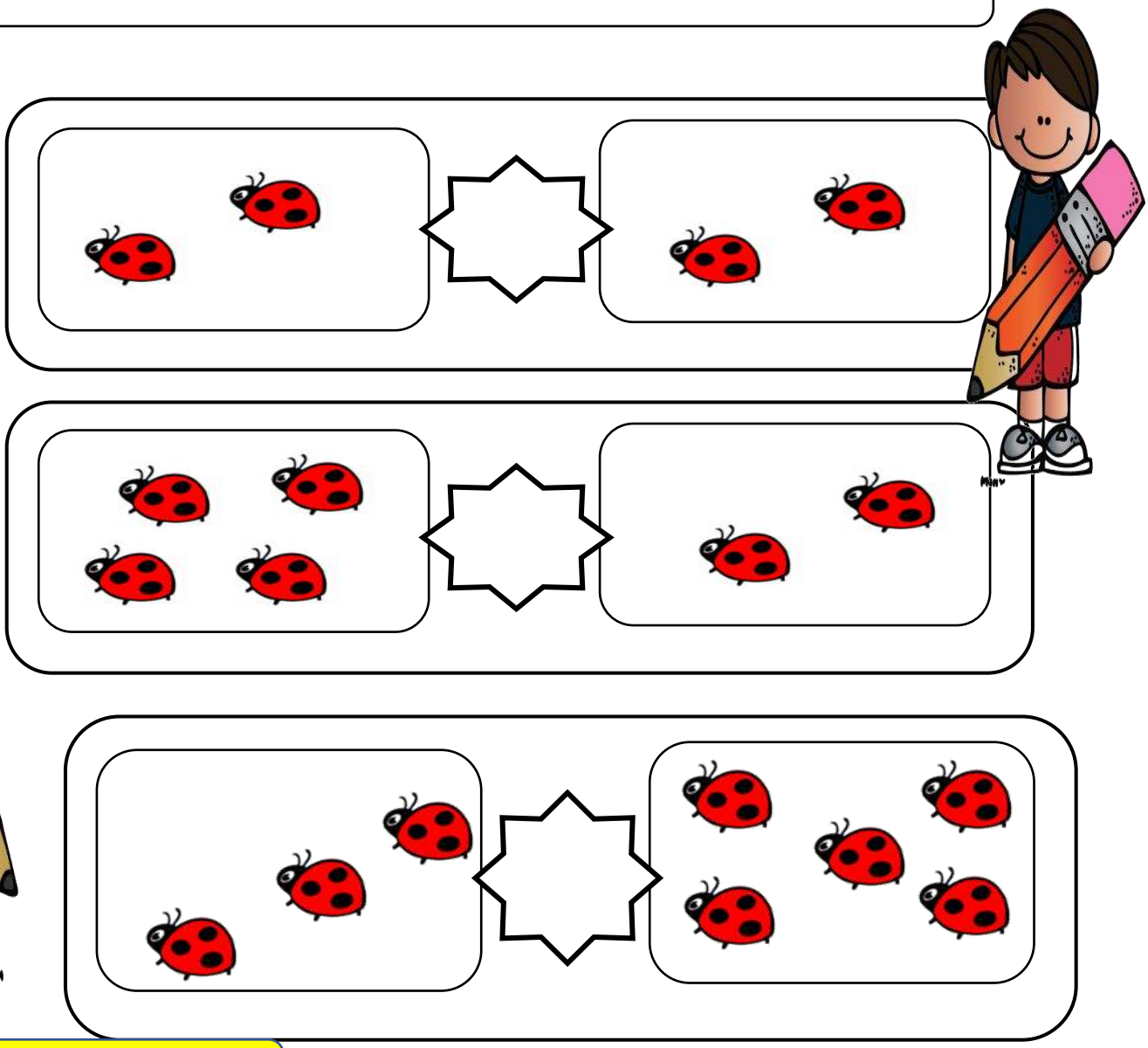

ضع الاشارة المناسب في ما ياتي:-

ملاك البحر

ضع اشارة = > < في الفراغ:-

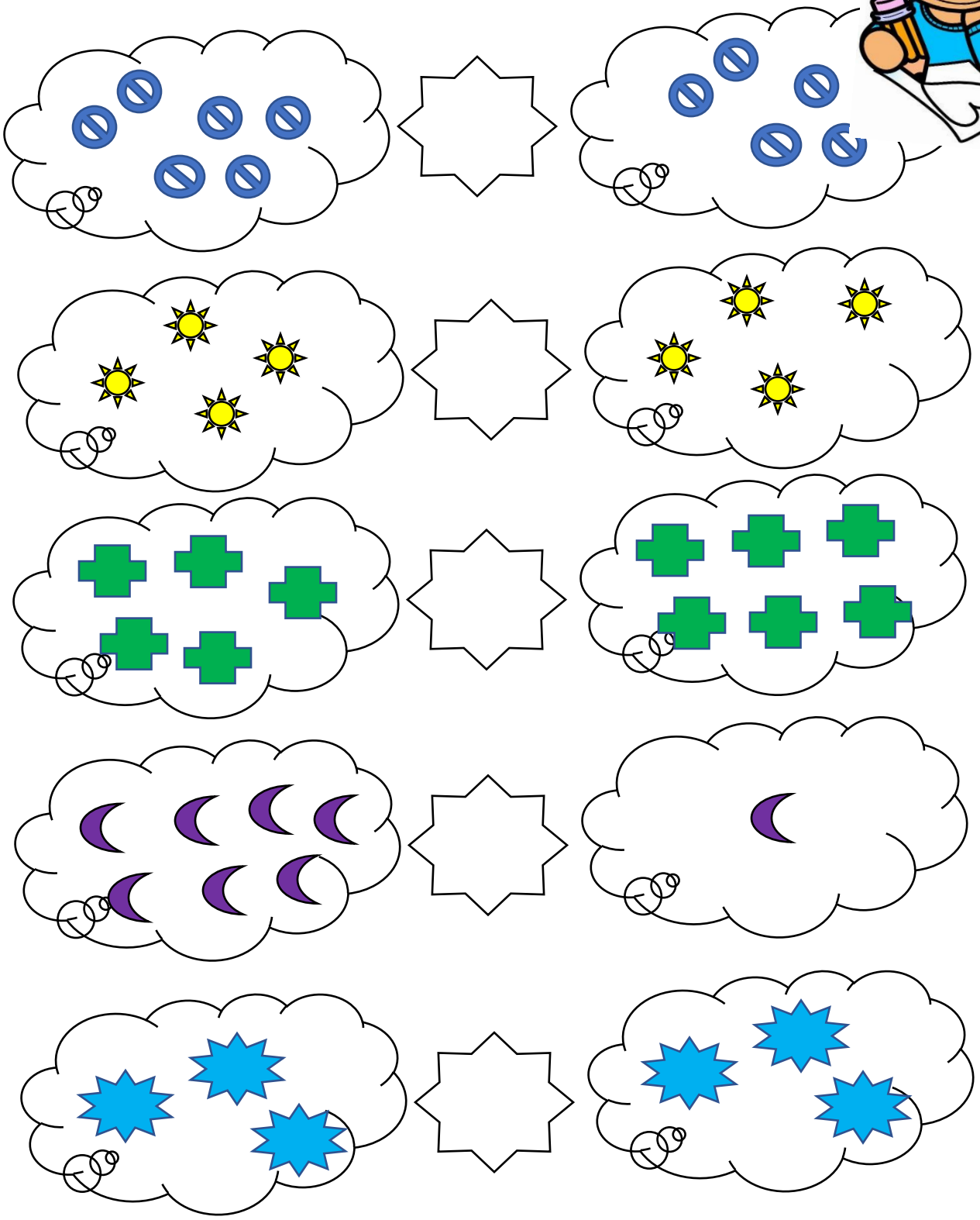

ملاك البحر

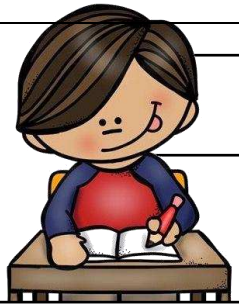

ضع دائرة على اشارة المناسب = > < لمجموعة

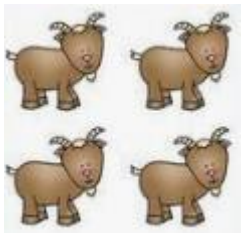

> = <

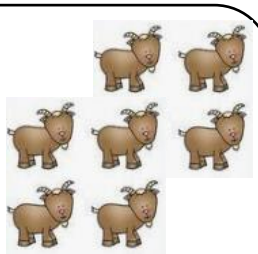

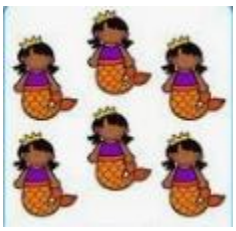

> = <

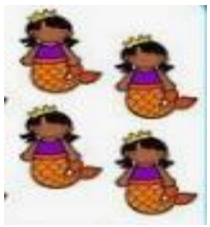

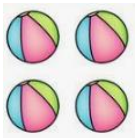

> = <

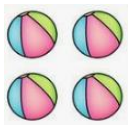

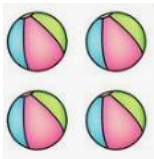

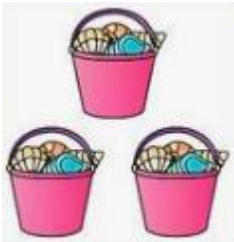

> = <

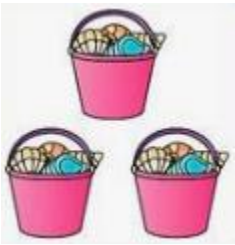

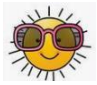

> = <

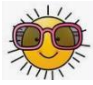

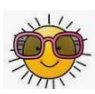

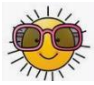

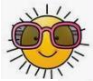

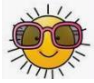

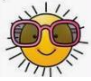

> = <

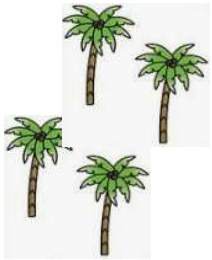

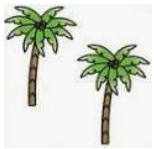

> = <

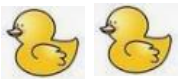

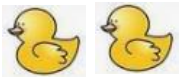

> = <

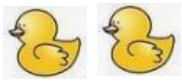

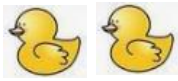

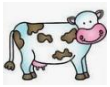

> = <

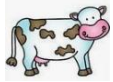

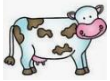

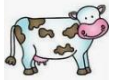

ملاك البحر

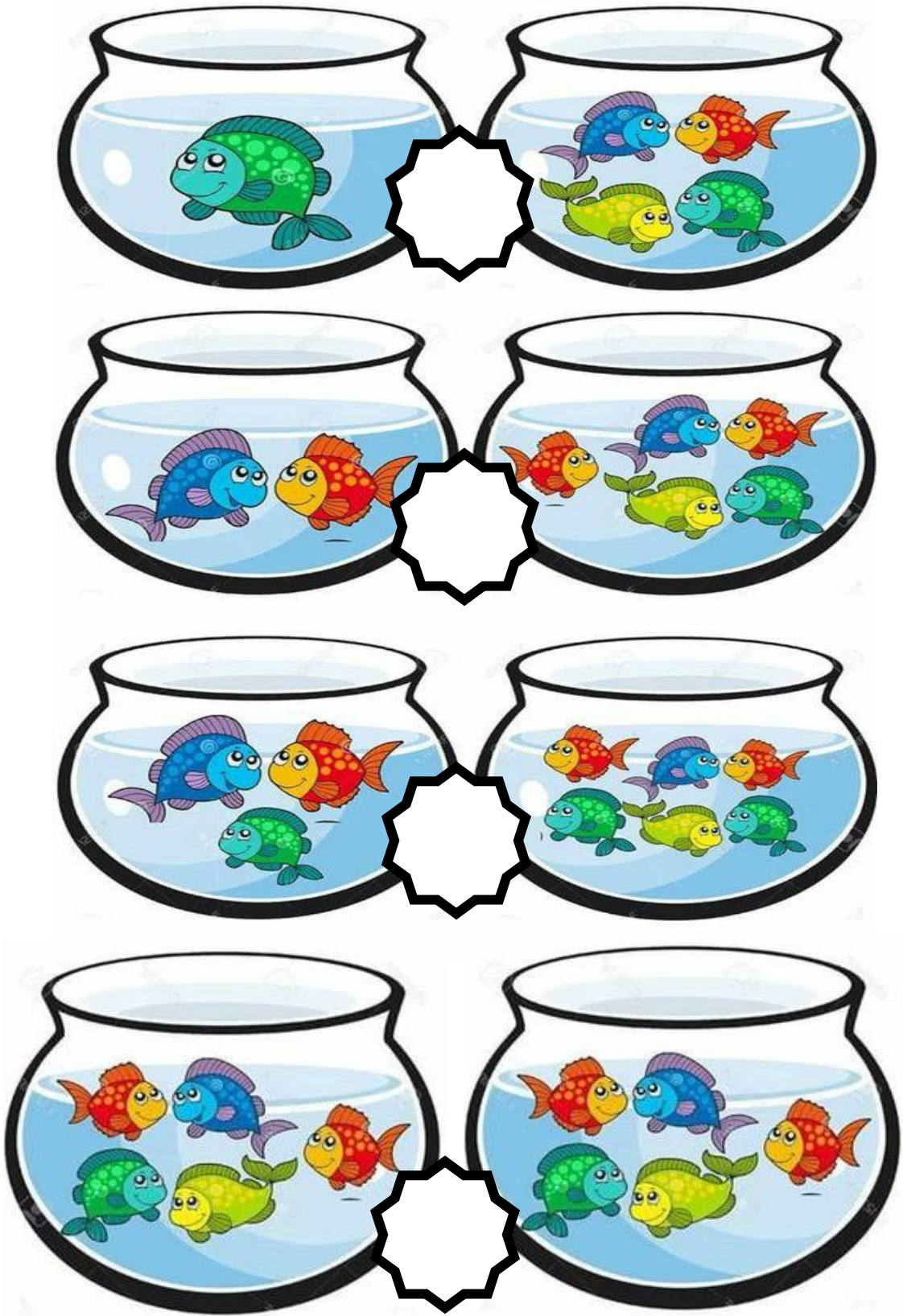

ضع اشارة = > < في الفراغ:-

ملاك البحر

ضع اشارة = > < في الفراغ:-

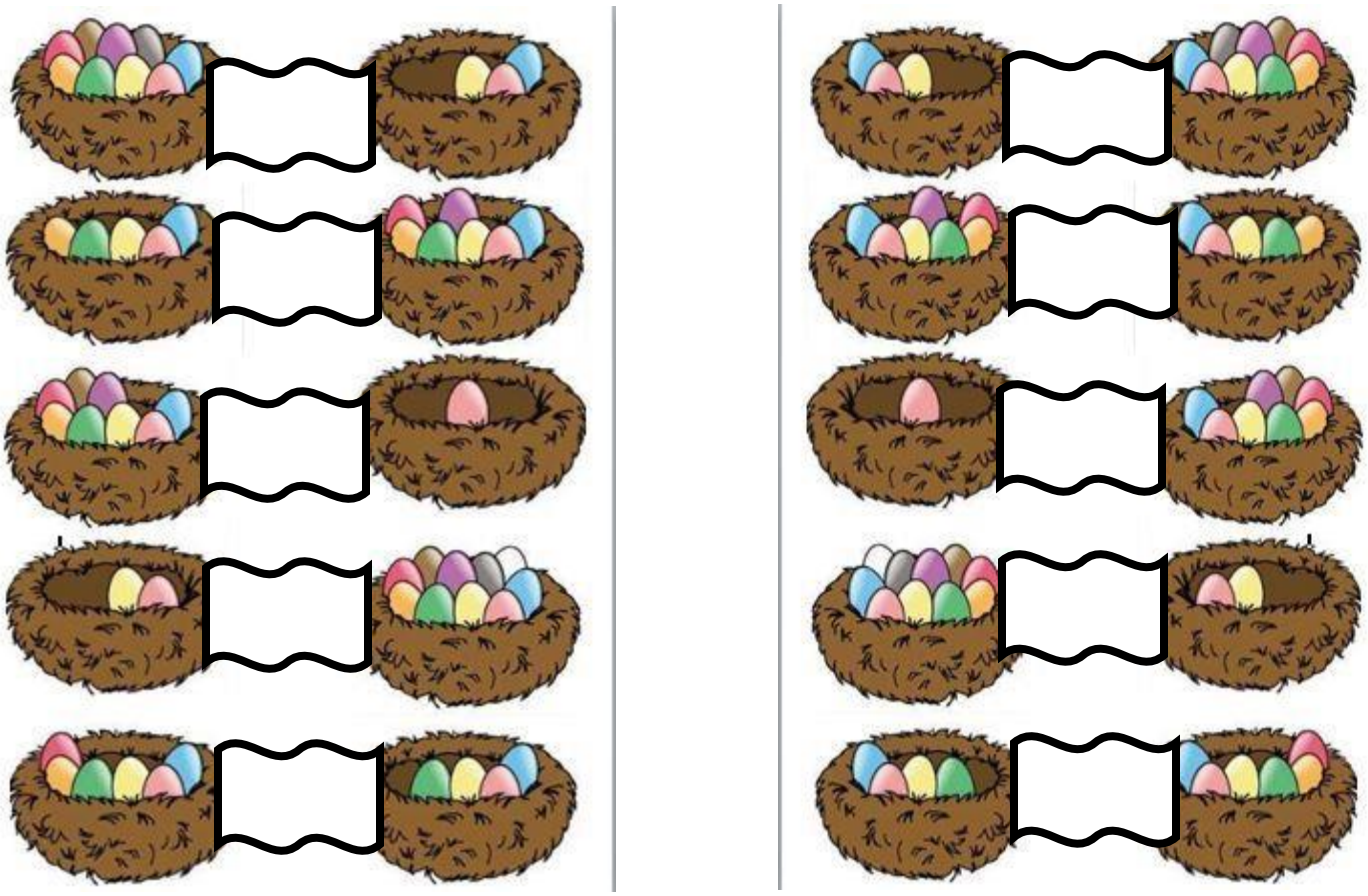

ارسم بيض بحيث يكون العدد متساوي في المجموعتين.

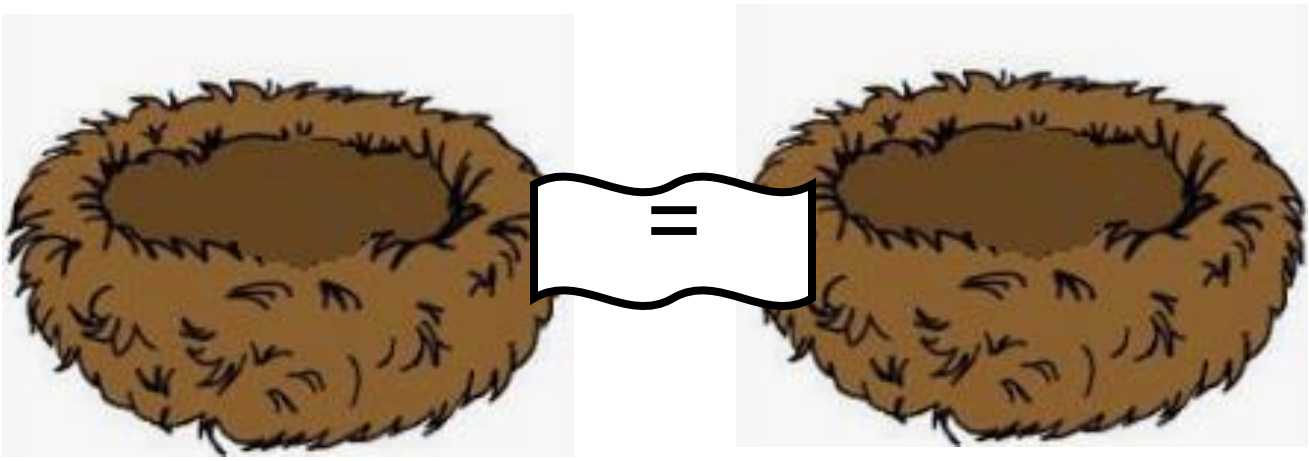

ملاك البحر

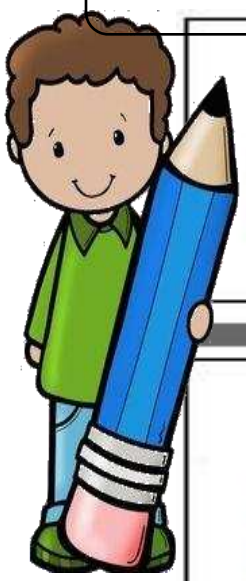

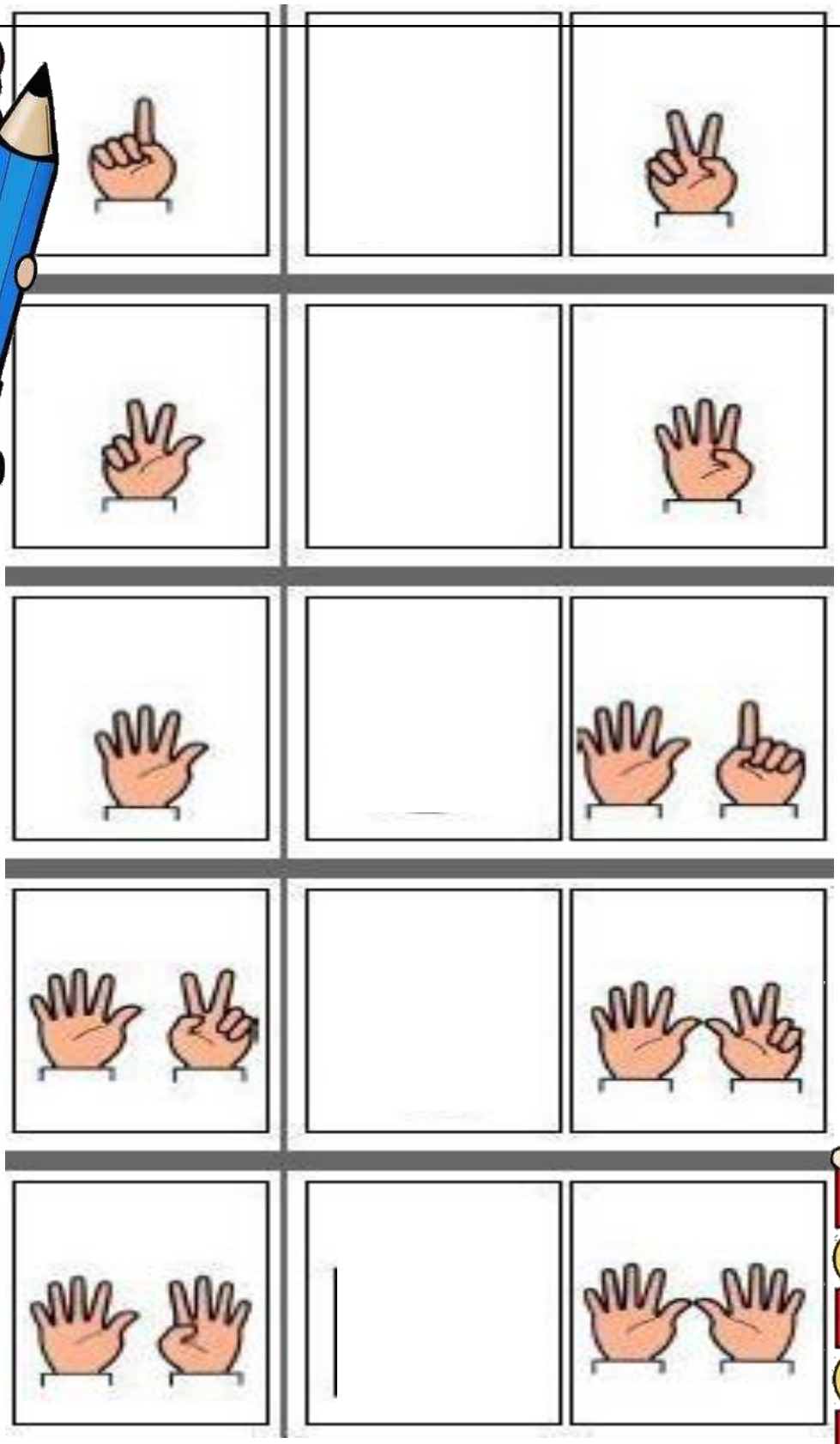

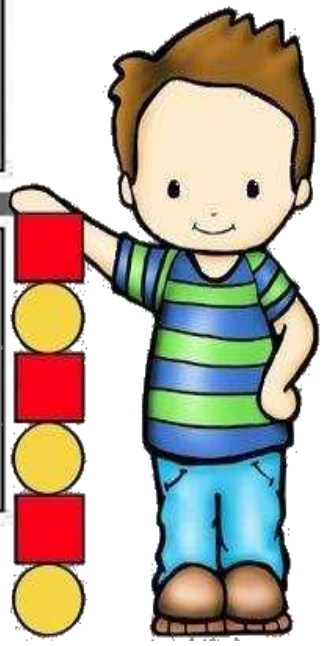

ضع اشارة = > < في الفراغ:-

ملاك البحر