تم تحميل هذا الملف من موقع المناهج البحرينية

المناهج البحرينية
almanahj.com/bh

*للحصول على أوراق عمل لجميع الصفوف وجميع المواد اضغط هنا

https://almanahj.com/bh

* للحصول على أوراق عمل لجميع مواد الصف الأول اضغط هنا

https://almanahj.com/bh/1

* للحصول على جميع أوراق الصف الأول في مادة رياضيات ولجميع الفصول, اضغط هنا

https://almanahj.com/bh/1math

* للحصول على أوراق عمل لجميع مواد الصف الأول في مادة رياضيات الخاصة بـ الفصل الأول اضغط هنا

https://almanahj.com/bh/1math1

* لتحميل كتب جميع المواد في جميع الفصول للـ الصف الأول اضغط هنا

https://almanahj.com/bh/grade1

للتحدث إلى بوت على تلغرام: اضغط هنا almanahjbhbot/me.t//:https

الأعداد حتي 20

1 عد ثم اكتب كم العدد

الفَصْلُ الخَامِسُ: الأَعْدَادُ حَتَّى ٢٠

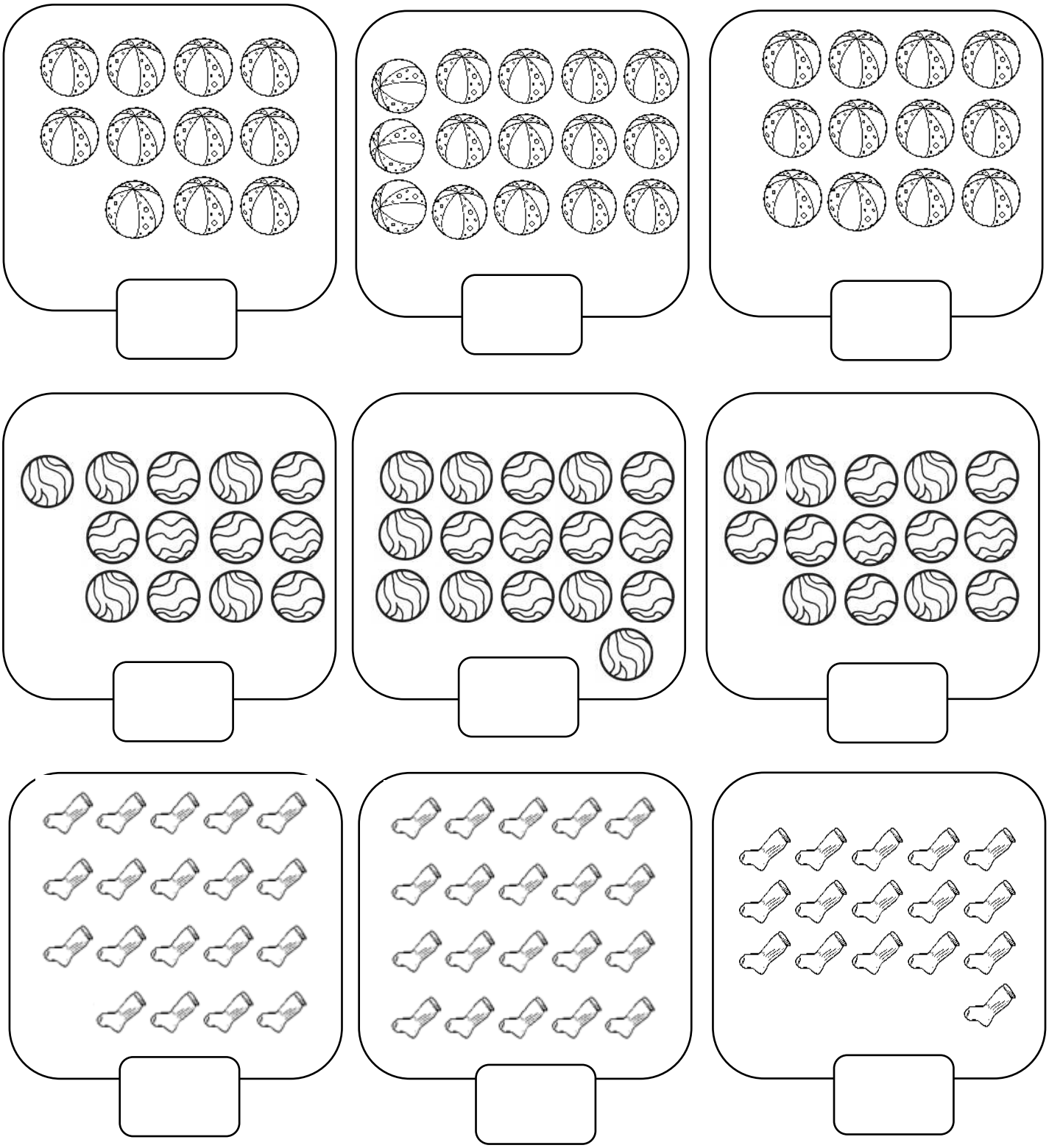

2 لون حسب المطلوب:-

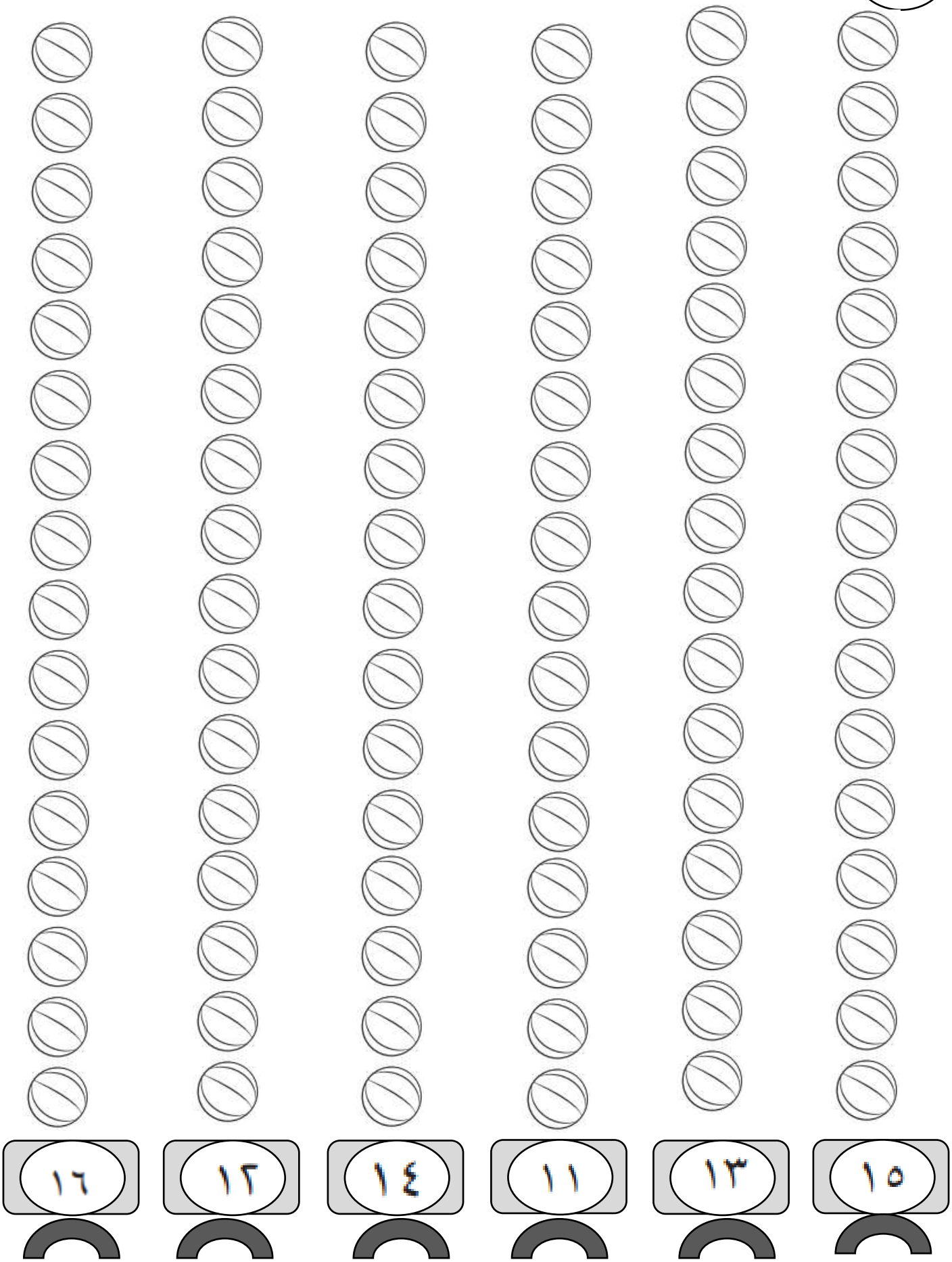

3 عد ثم اكتب كم العدد

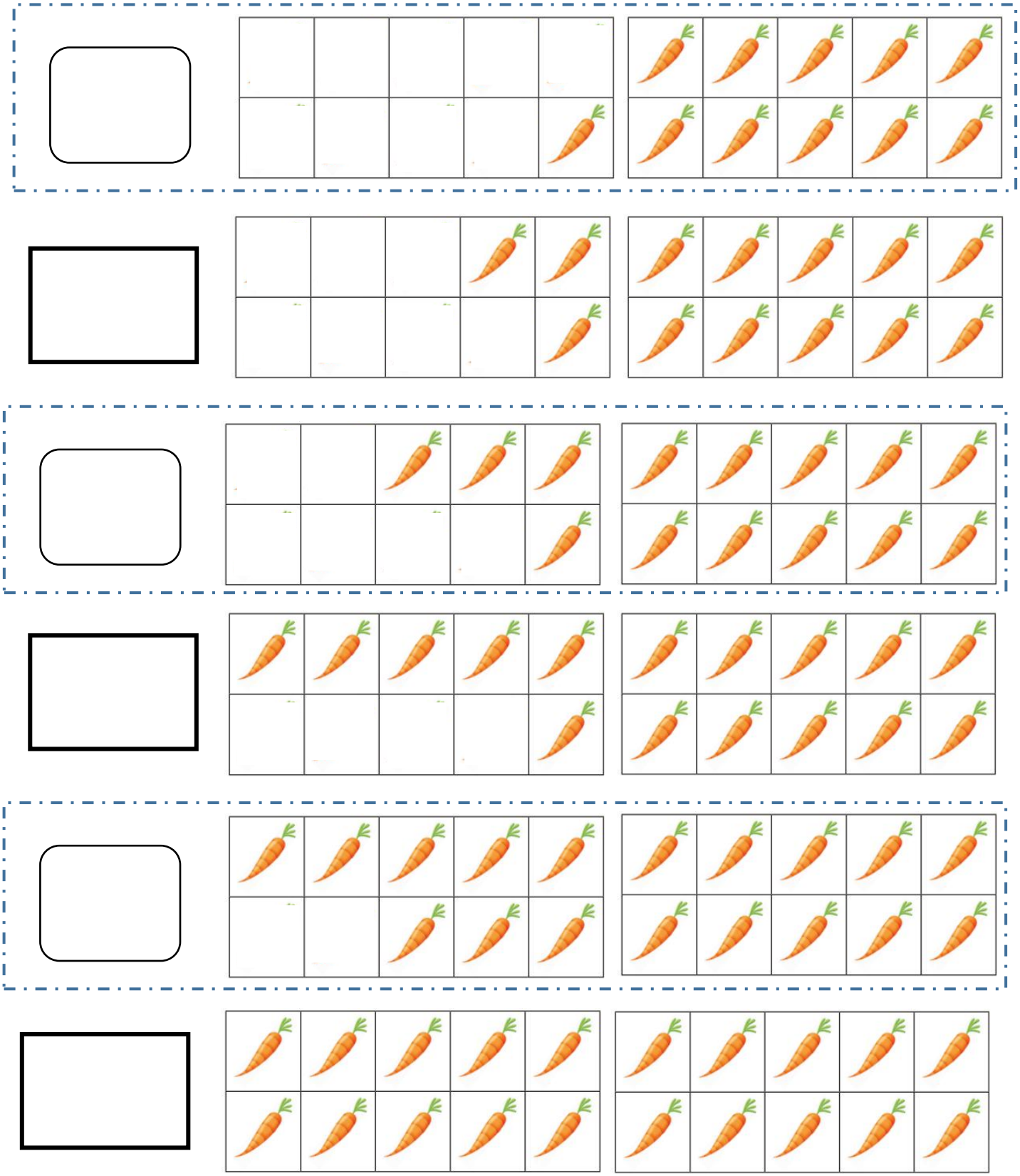

4 مقارنة الاعداد حتى ٢٠

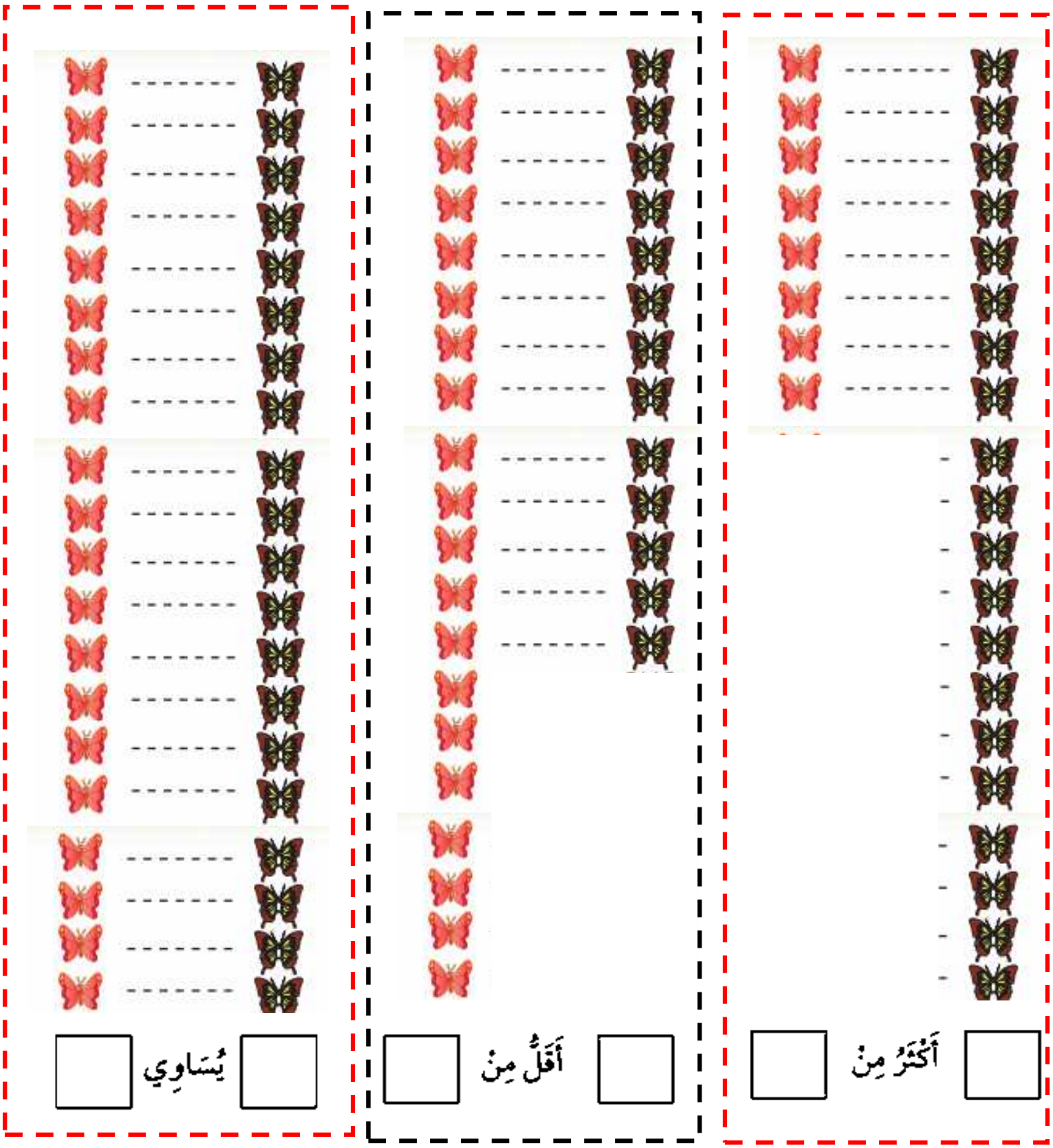

5 ارسم دوائر حسب المطلوب:-

١٩										

٢٠										

١٨										

١٥										

١٤										

١٦										

6 يكتب العدد المفقود في الفراغ :-

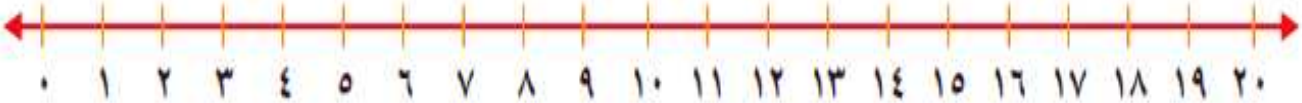

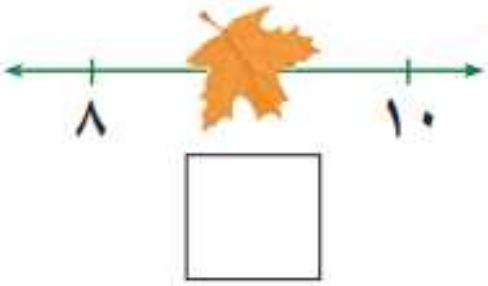

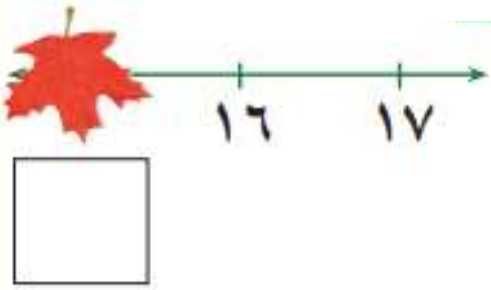

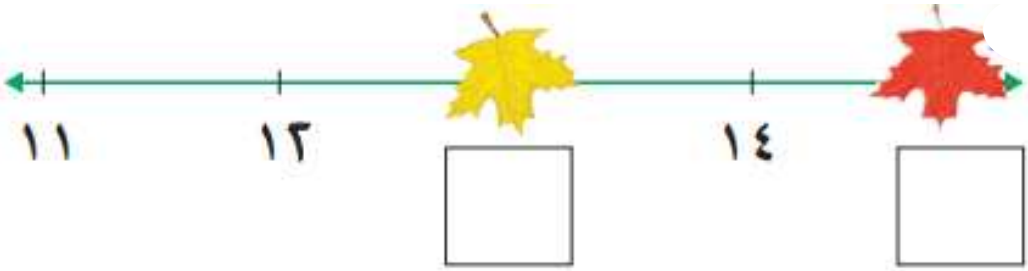

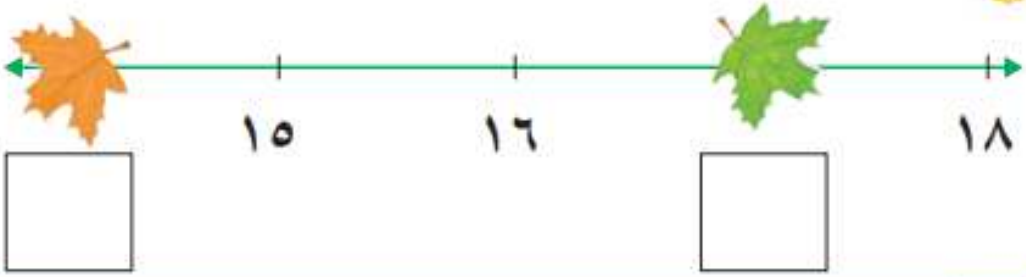

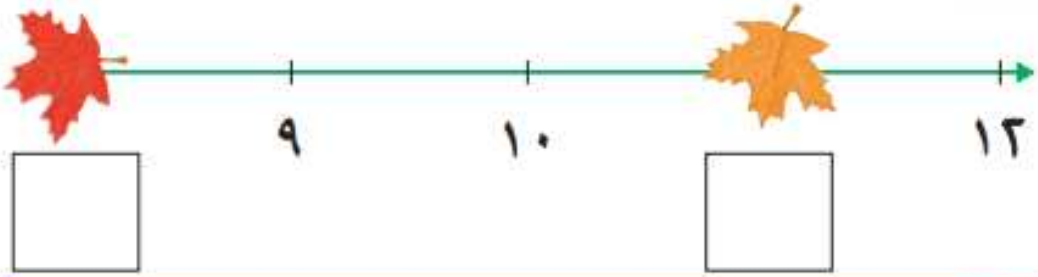

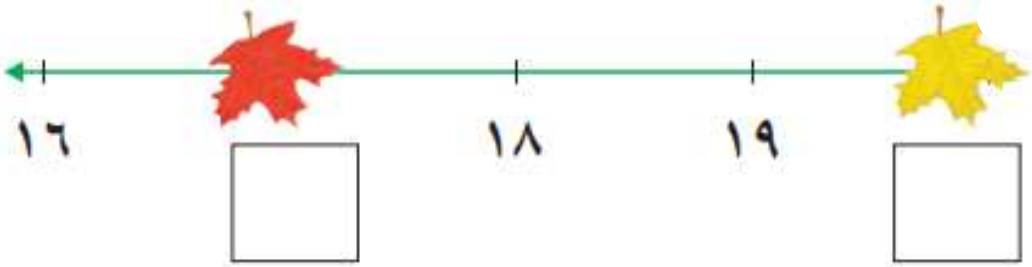

7 يكتب الاعداد تصاعدى وتنازلي :-

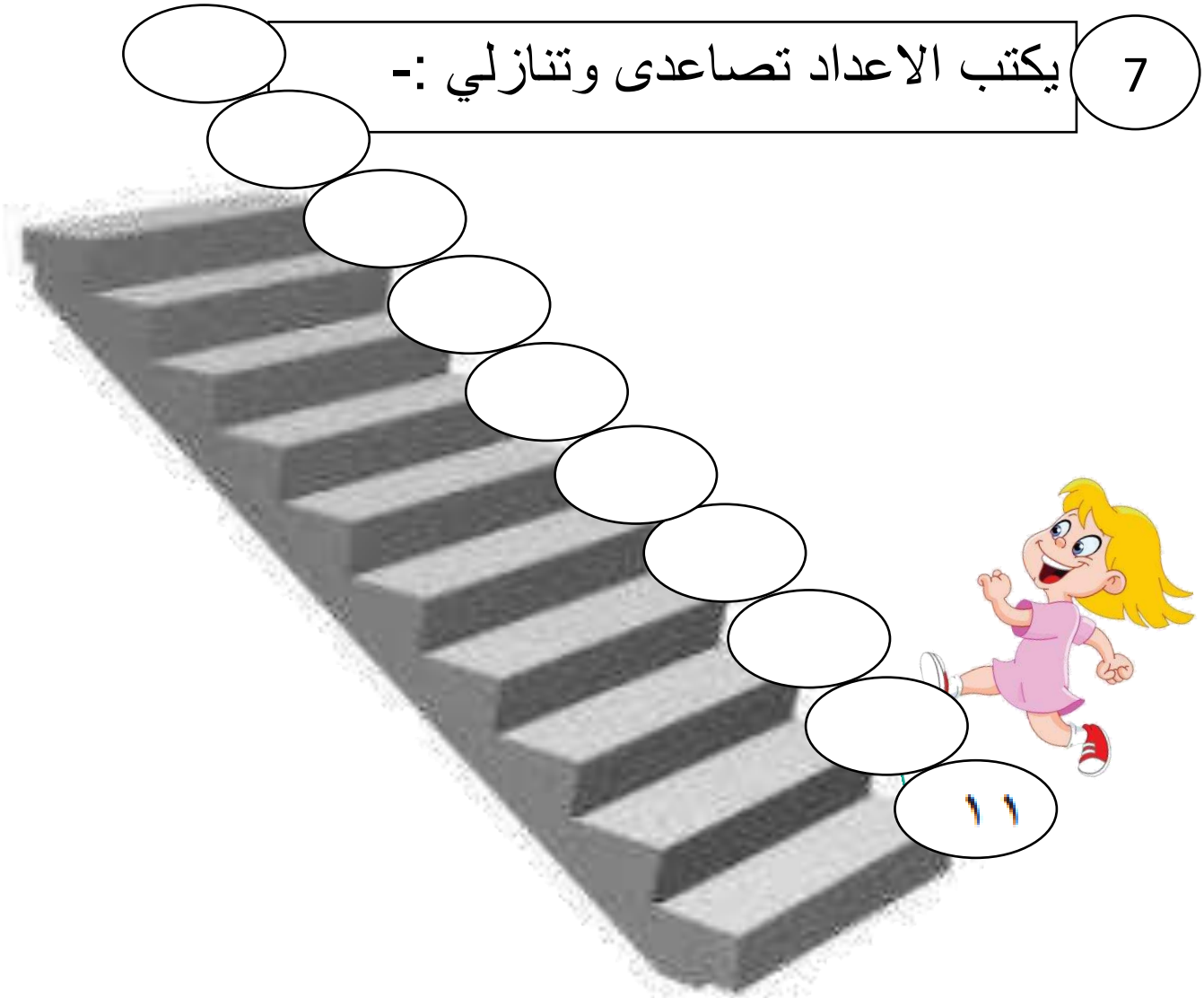

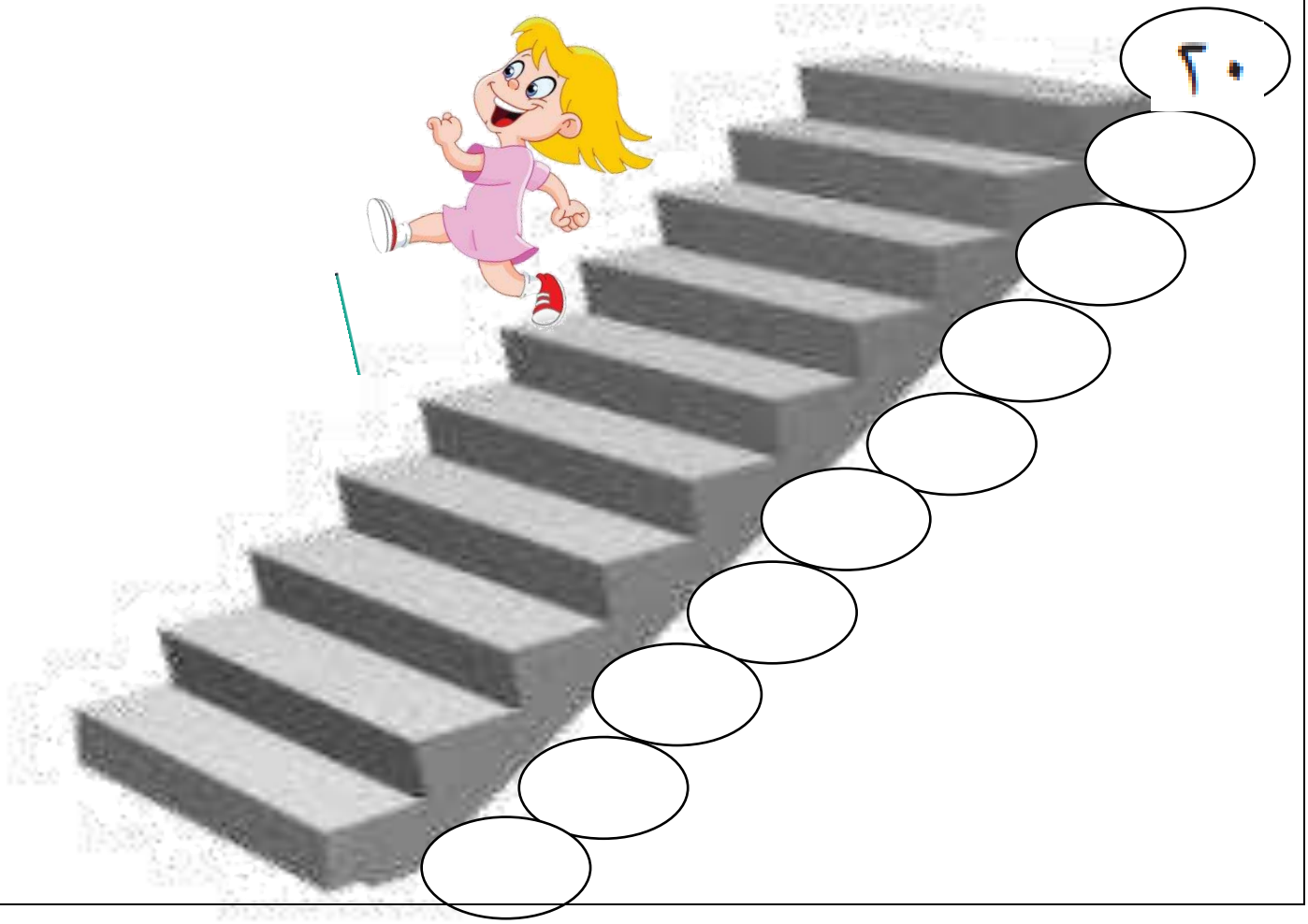