تم تحميل هذا الملف من موقع المناهج البحرينية

المناهج البحرينية
almanahj.com/bh

*للحصول على أوراق عمل لجميع الصفوف وجميع المواد اضغط هنا

https://almanahj.com/bh

* للحصول على أوراق عمل لجميع مواد الصف الأول اضغط هنا

https://almanahj.com/bh/1

* للحصول على جميع أوراق الصف الأول في مادة رياضيات ولجميع الفصول, اضغط هنا

https://almanahj.com/bh/1math

* للحصول على أوراق عمل لجميع مواد الصف الأول في مادة رياضيات الخاصة بـ الفصل الأول اضغط هنا

https://almanahj.com/bh/1math1

* لتحميل كتب جميع المواد في جميع الفصول للـ الصف الأول اضغط هنا

https://almanahj.com/bh/grade1

للتحدث إلى بوت على تلغرام: اضغط هنا almanahjbhbot/me.t//:https

حل تمارين الرياضيات

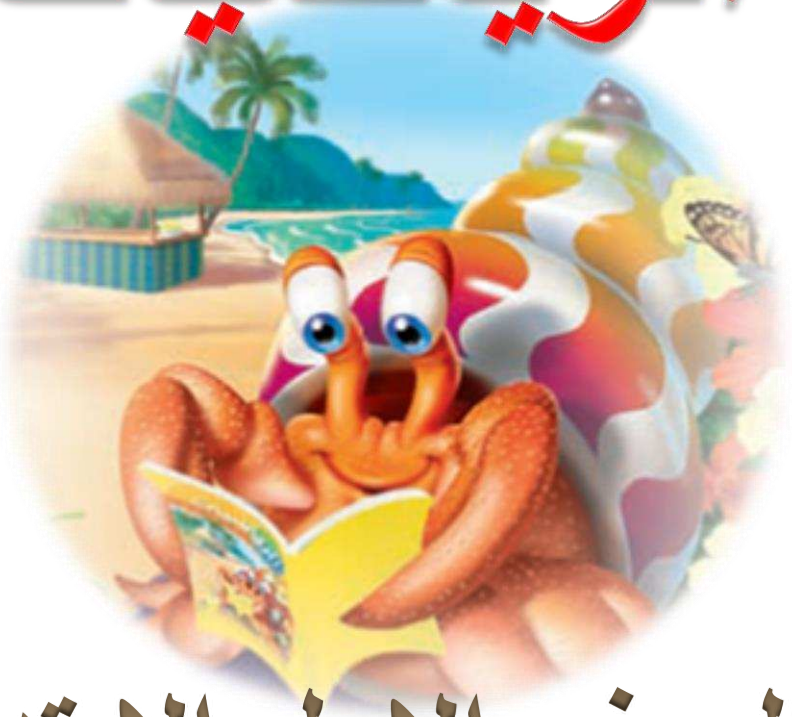

الصف الاول الابتدائى

الفصل الاول

١ الفصل الاول

٢ الفصل الثانى

٣ الفصل الثالث

٤ الفصل الرابع

٥ الفصل الخامس

٦ الفصل السادس

فصل ١

المُقَارَنَةُ وَ التَّصْنِيفُ

التهيئة

١ التَّصْنِيفُ وَفْقَ خاصِّيَّةٍ واحِدَةٍ

٣ التَّصْنِيفُ وَفْقَ أَكْثَرِ مِنْ خَاصِّيَّةٍ

٤ يُسَاوِي

٥ أَكْثَرُ مِنْ ، أَقَلُّ مِنْ

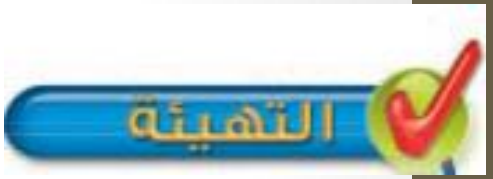
التهيئة

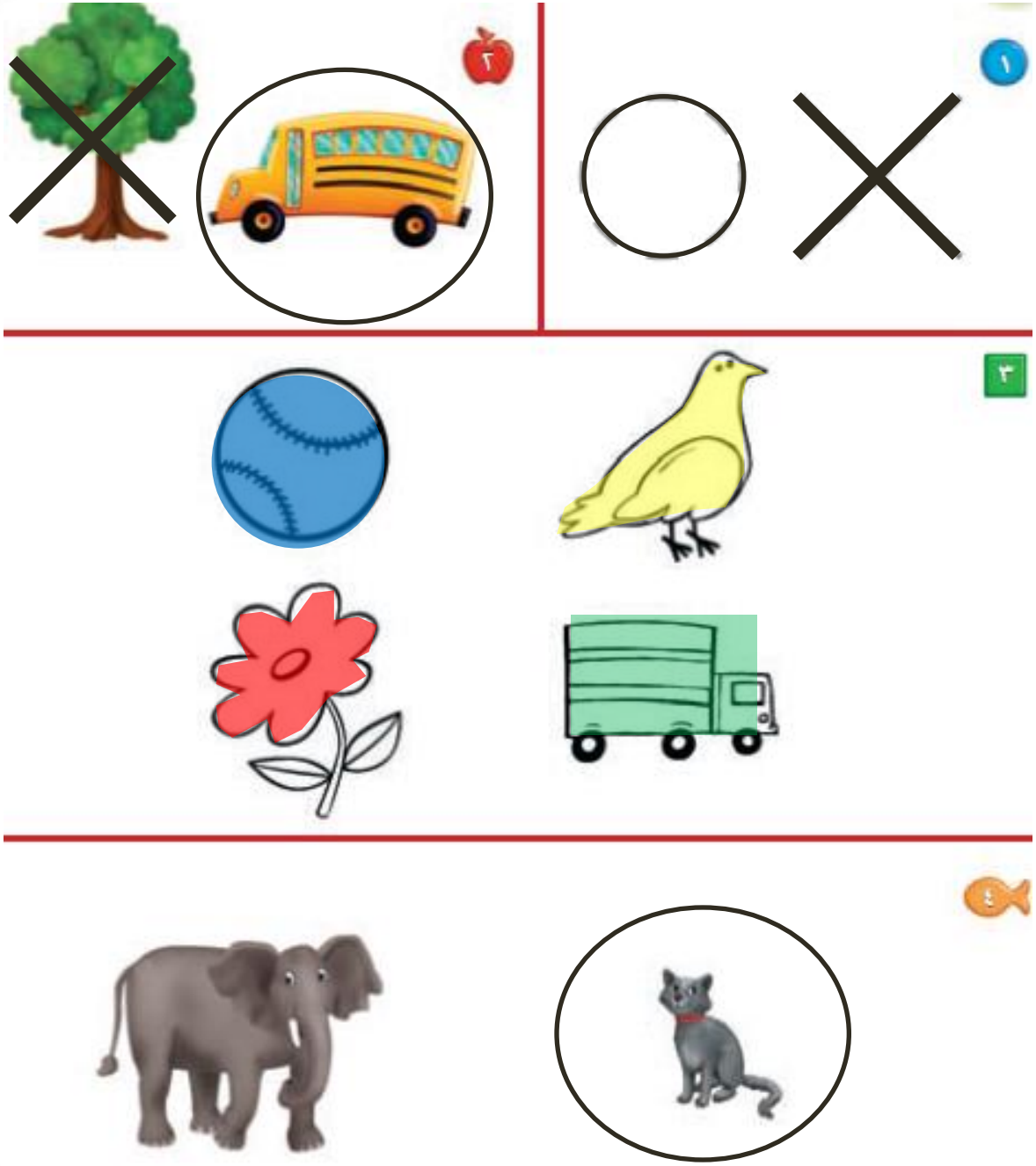
١
٢
٣
٤

١ التَّصْنِيفُ وَفْقَ خاصِّيَّةٍ واحِدَةٍ

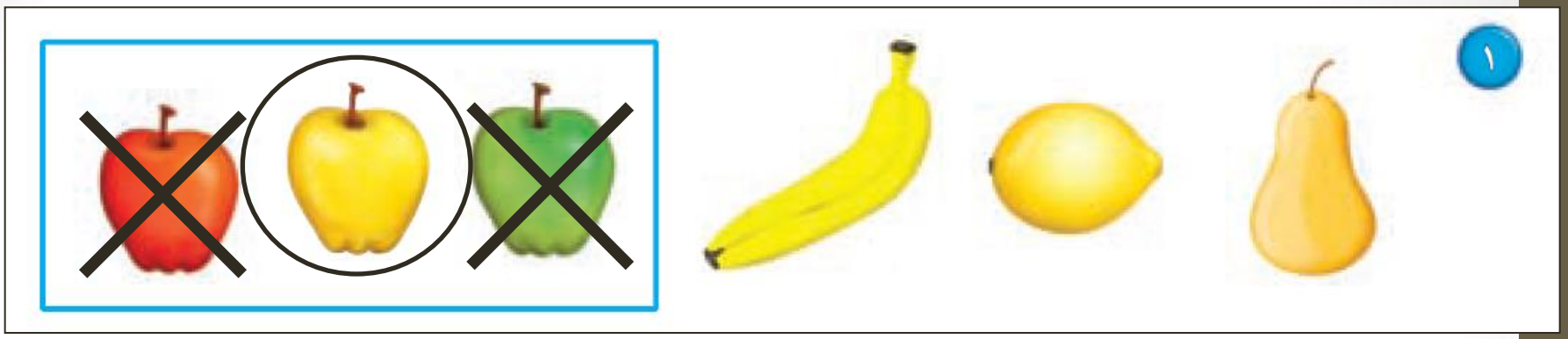

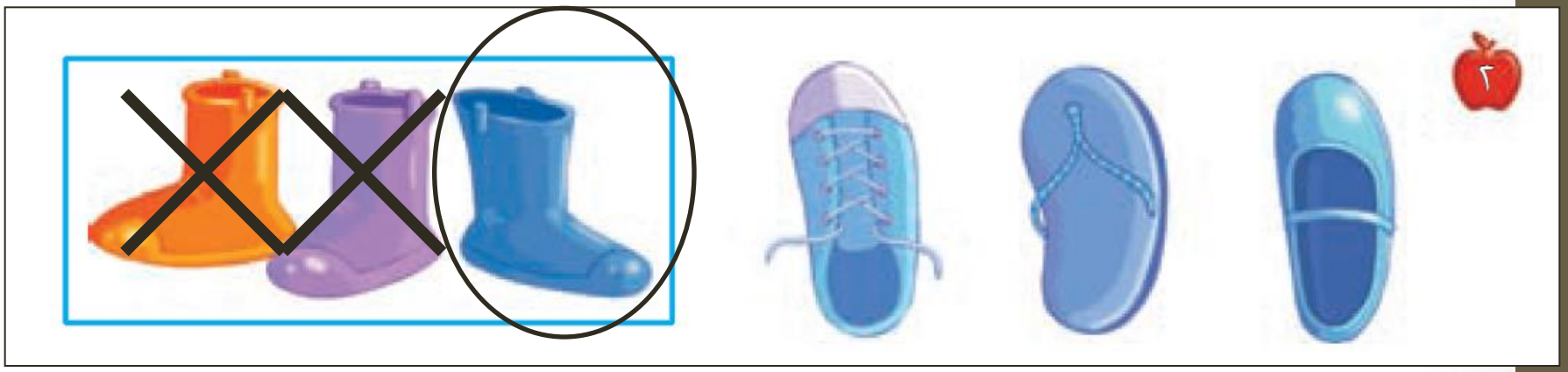

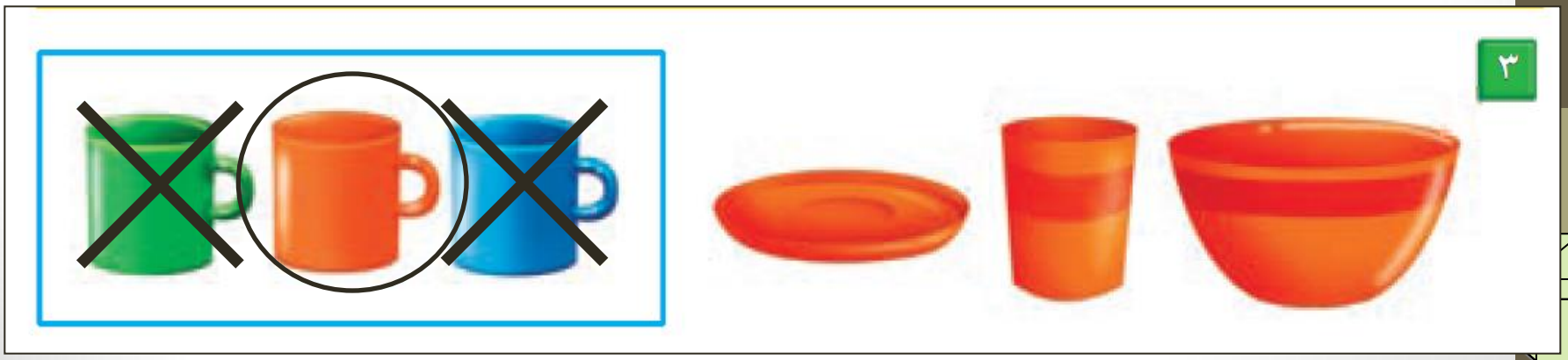

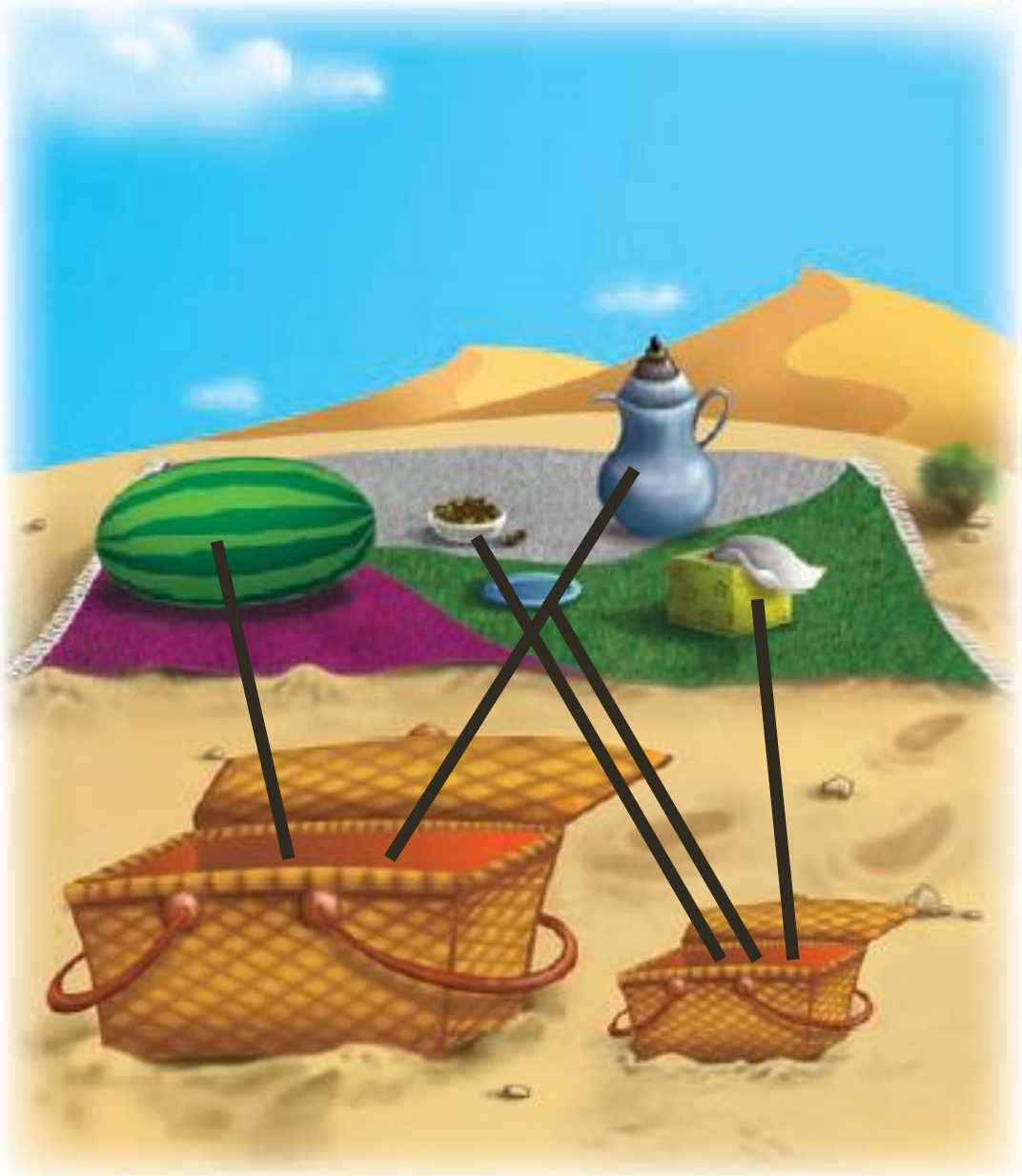

٣ التَّصْنِيفُ وَفْقَ أَكْثَرِ مِنْ خَاصِّيَّةٍ

١

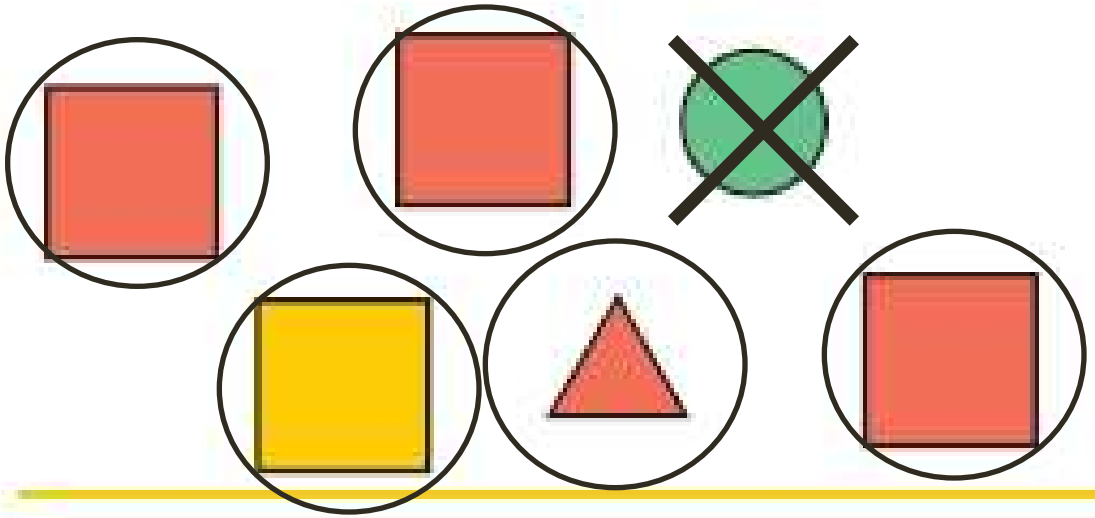

٢

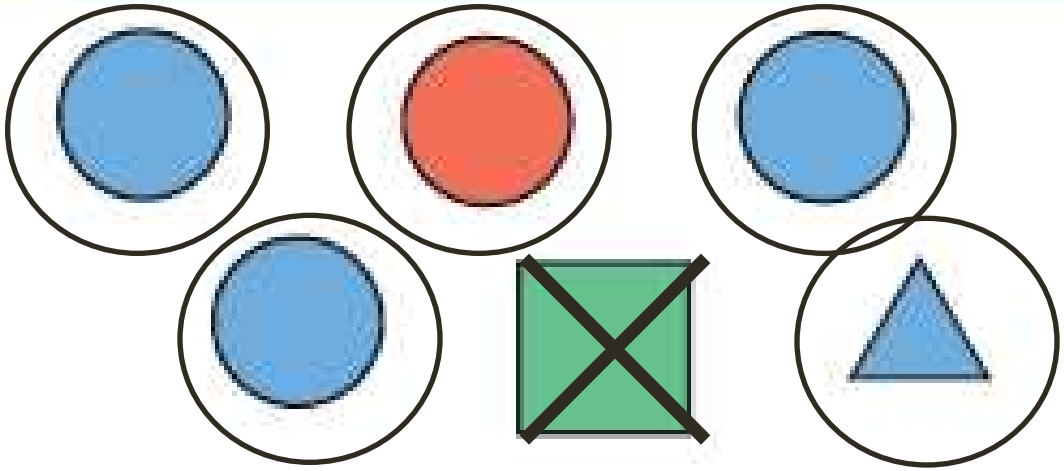

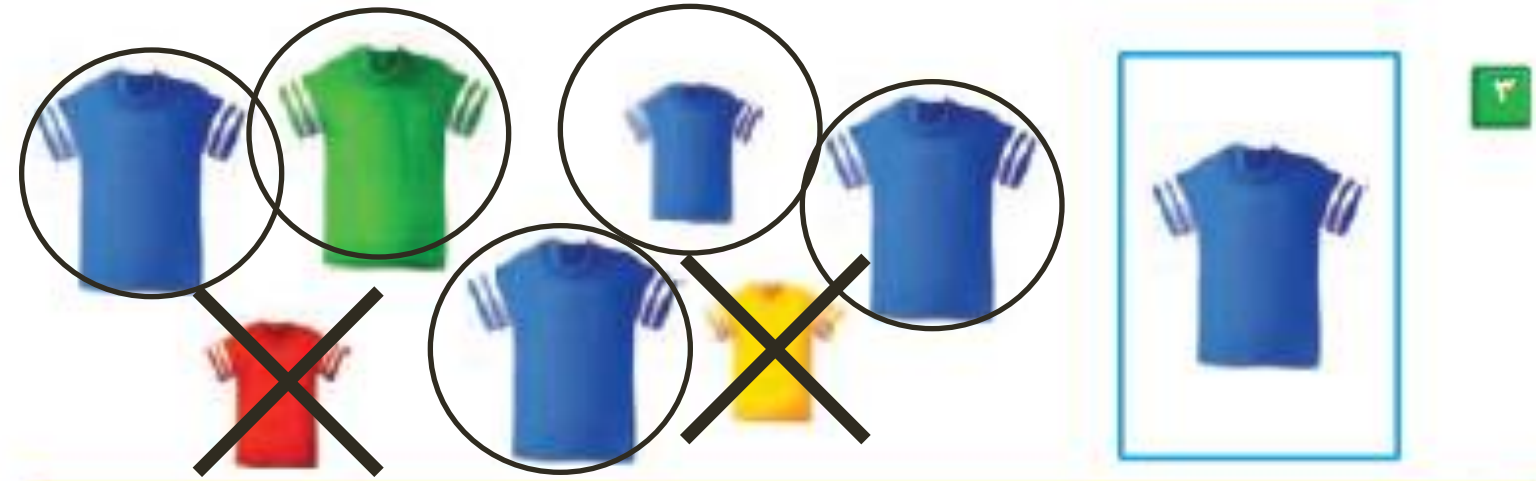
٣

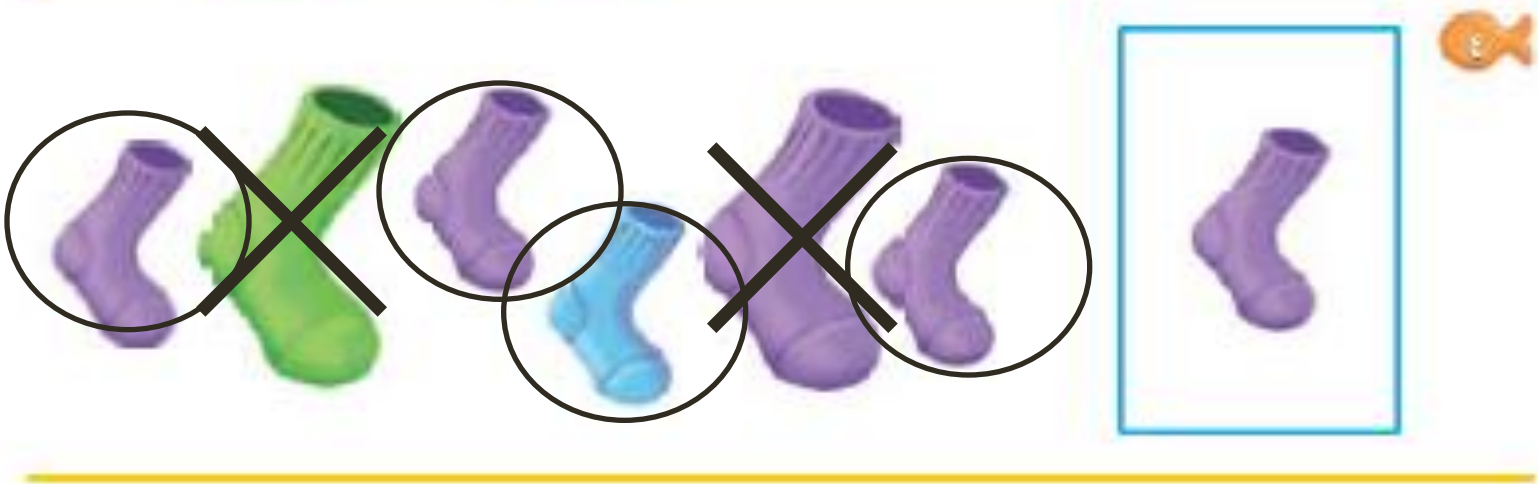
٤

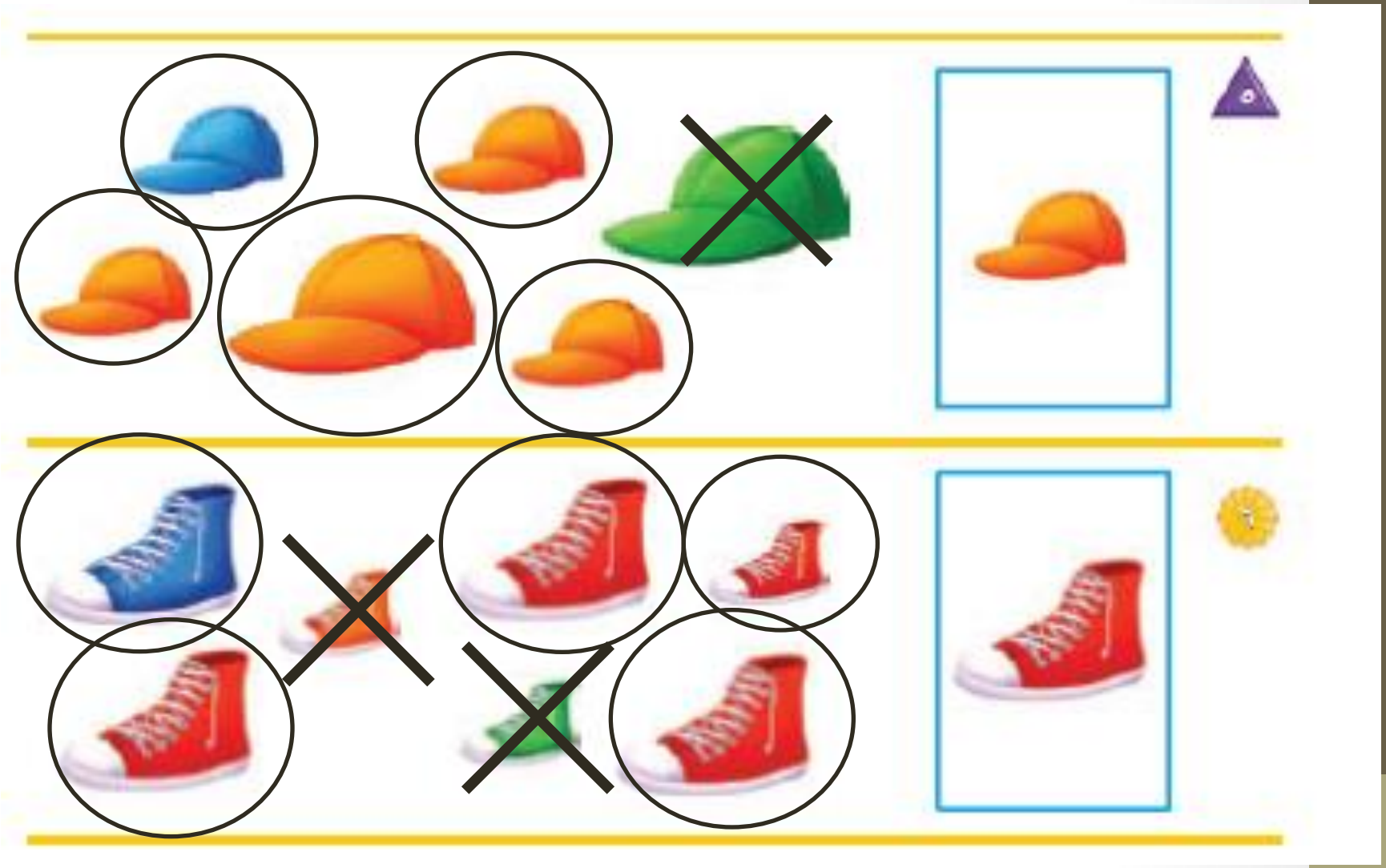

٤ يُسَاوِي

١

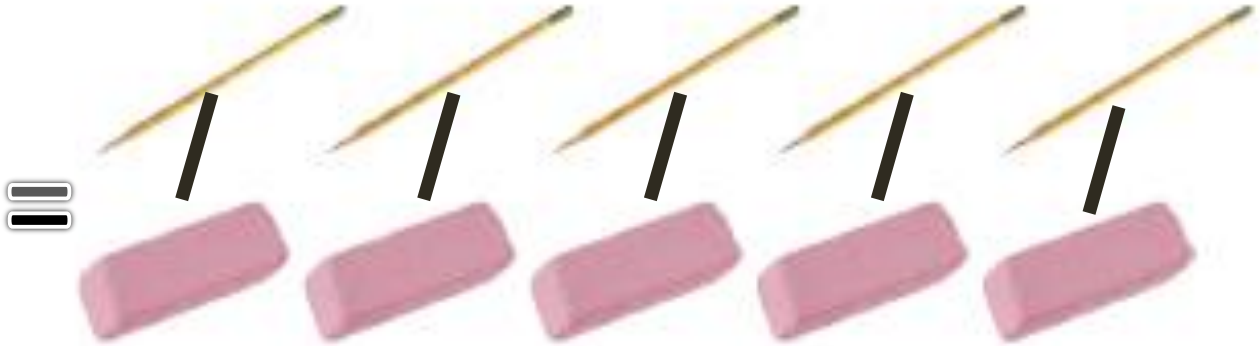

٢

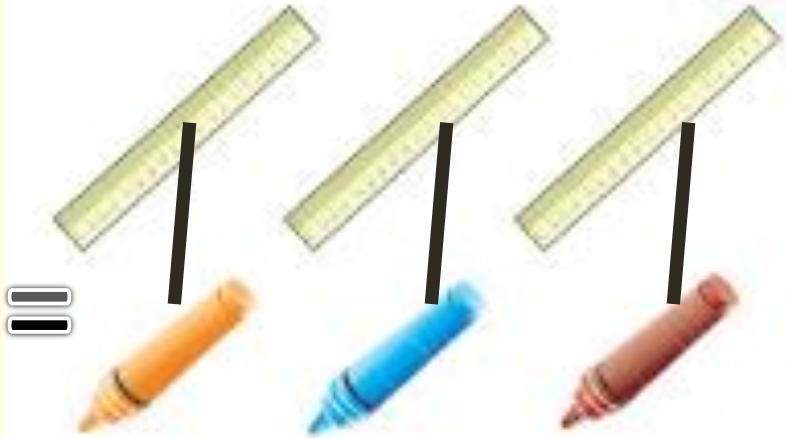

٣

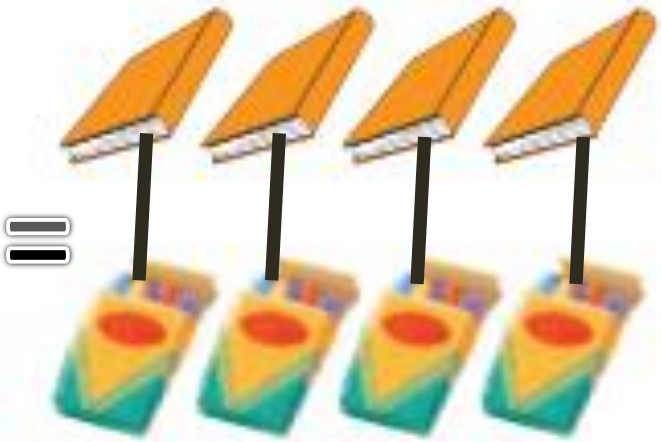

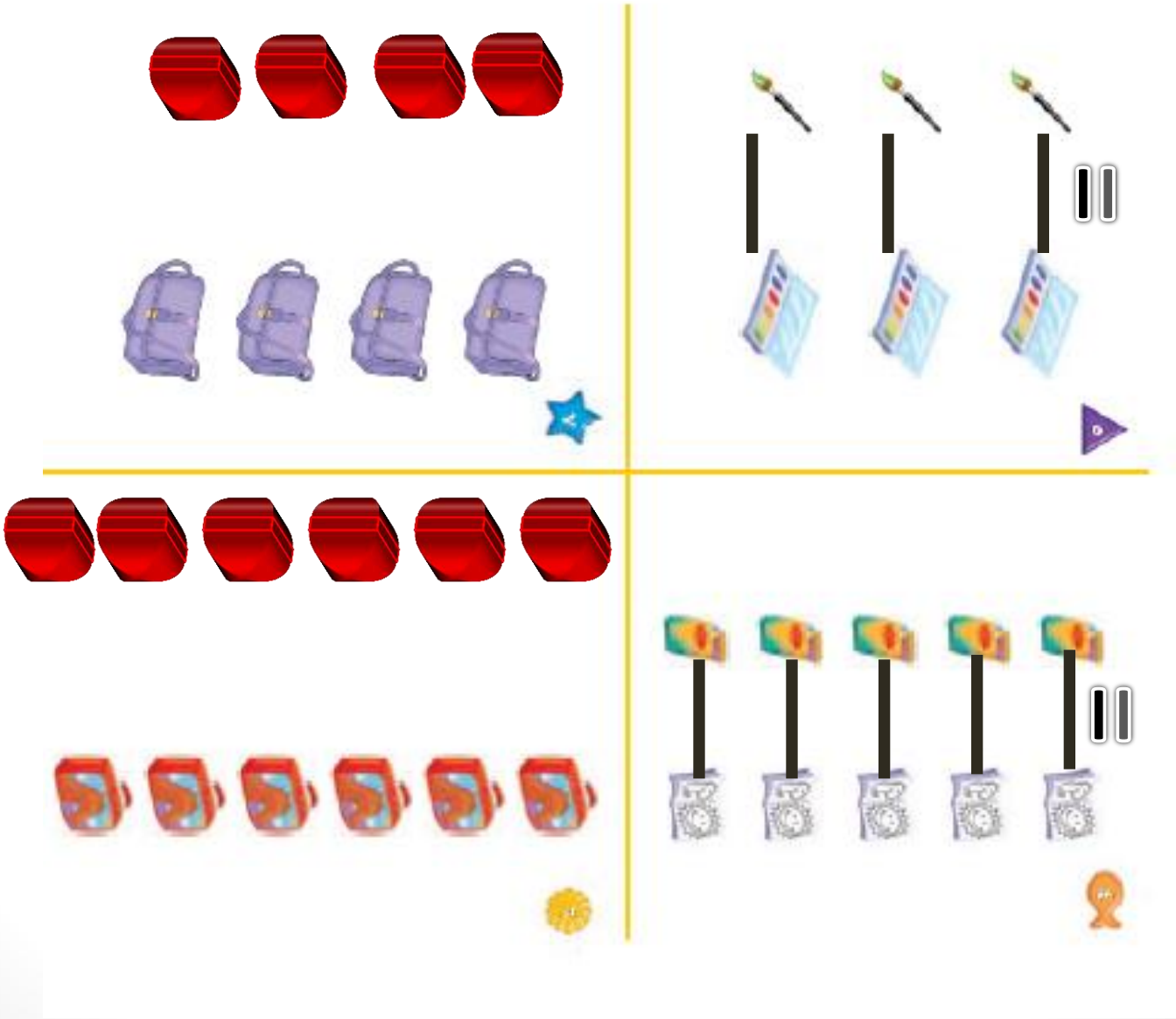

٥ أَكْثَرُ مِنْ ، أَقَلُّ مِنْ

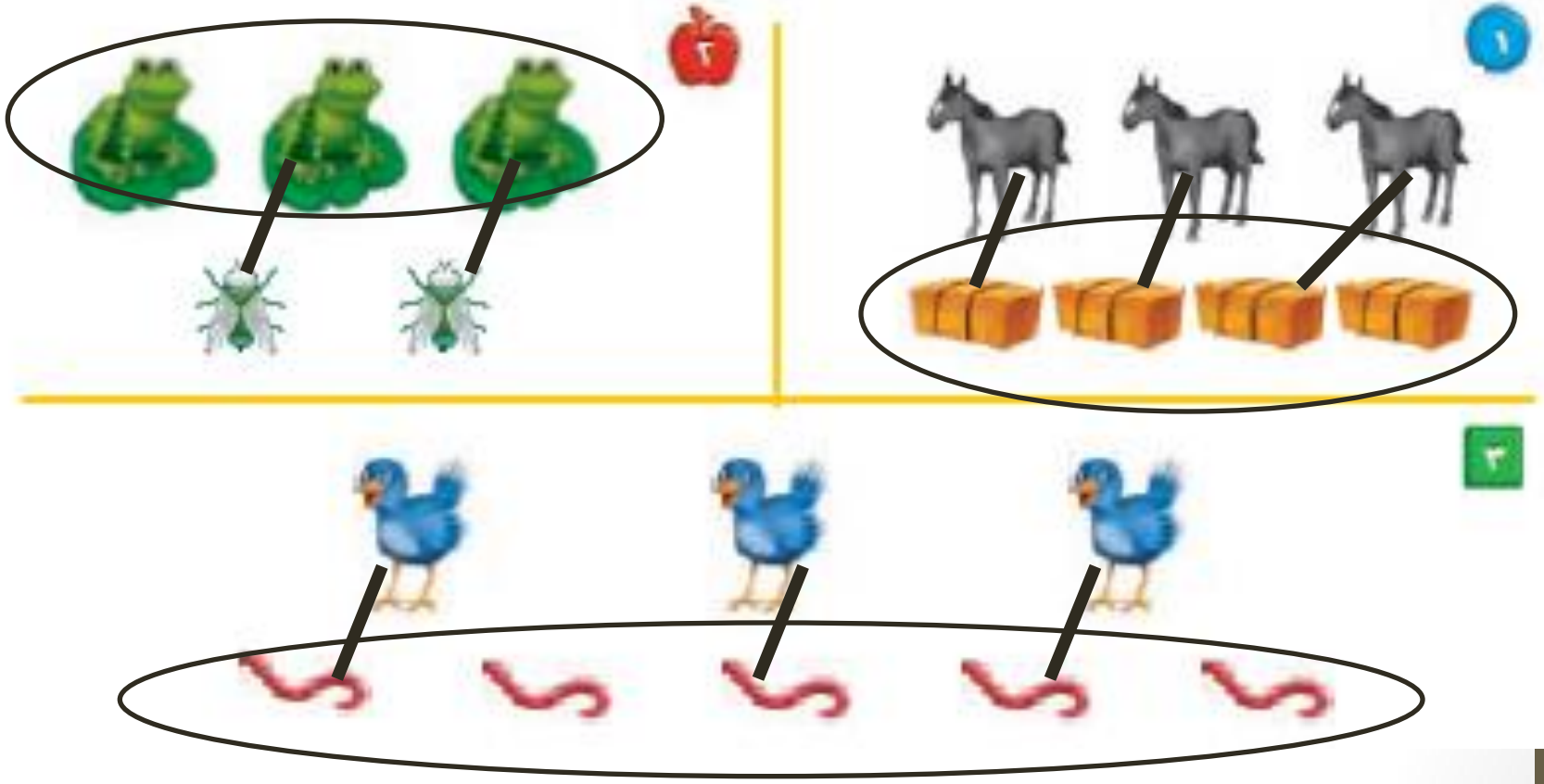

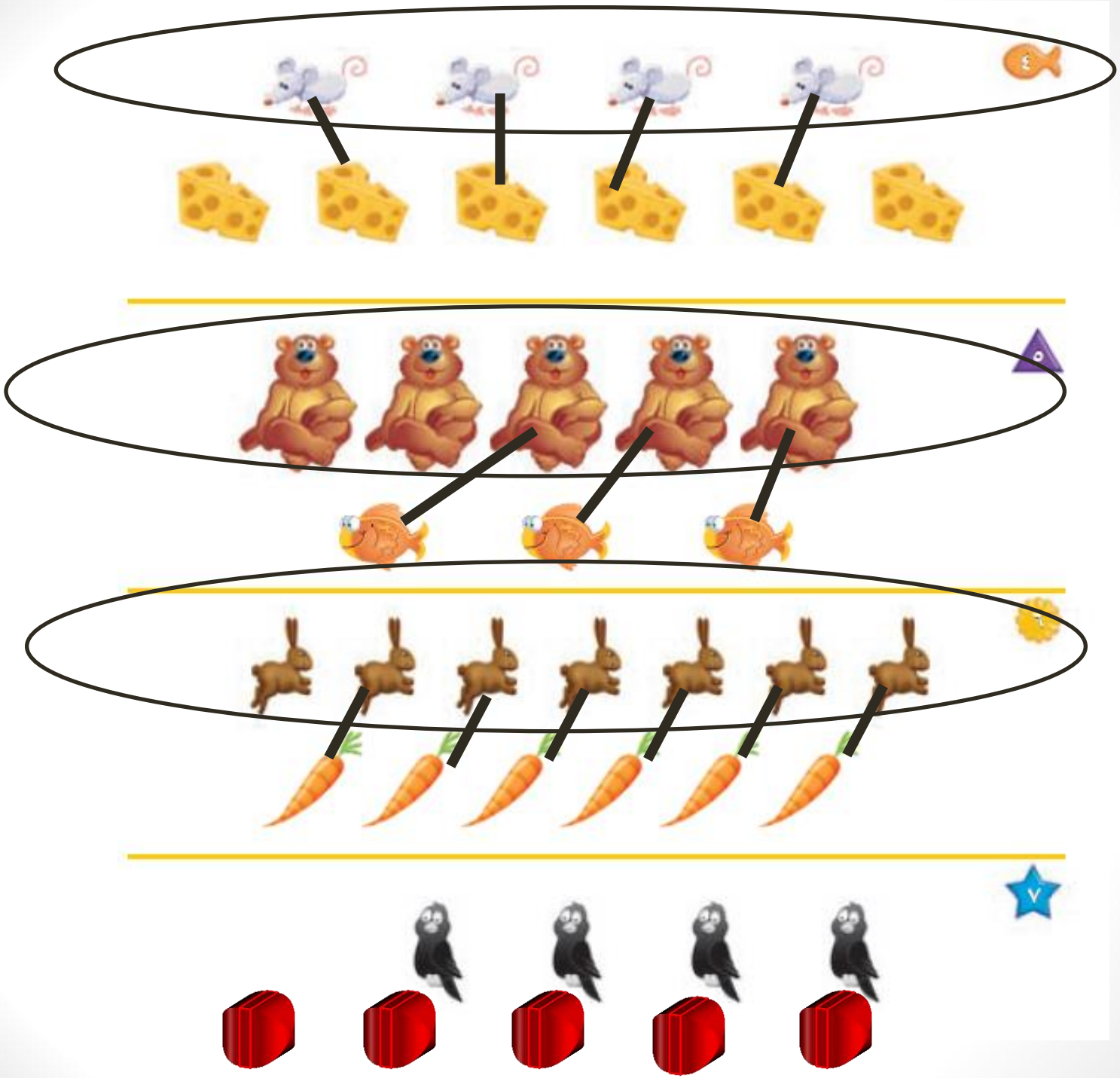

الفصل ٢ الأَعْدادُ حتى ٥

التهيئة

١ الأَعْدادُ ١ ، ٢ ، ٣

٢ قِراءَةُ الأَعْدادِ ١ ، ٢ ، ٣ ، وكِتابَتُها

٣ اَلْعَدَدانِ ٤ ، ٥

٤ قِراءَةُ الْعَدَدَيْنِ ٤ ، ٥ ، وكِتابَتُهُما

٦ قِراءَةُ الْعَدَدِ صِفْر ، وكِتابَتُهُ

التهيئة

١

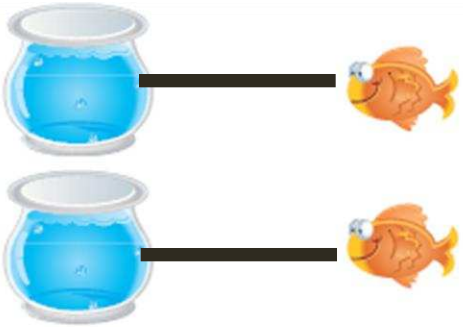

٢

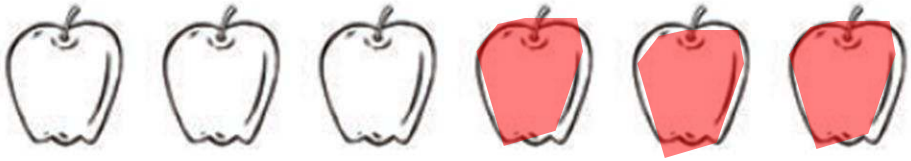

٣

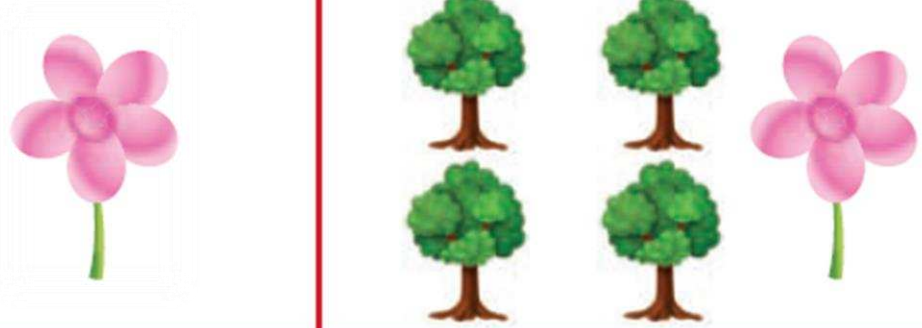

٤

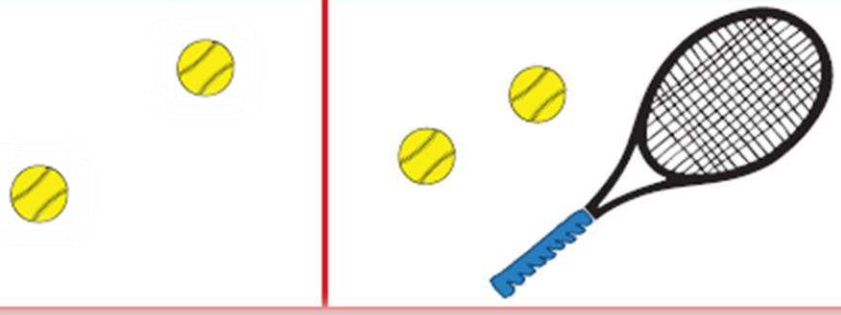

١ الأَعْدادُ ١ ، ٢ ، ٣

١

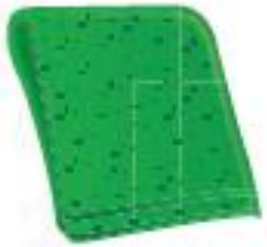

٢

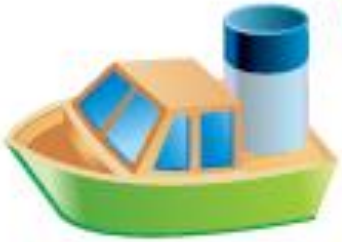

٣

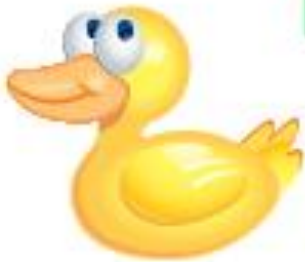

٤

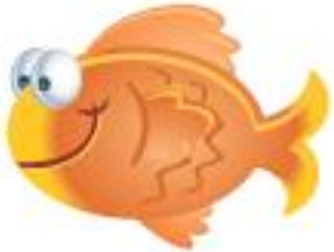

٥

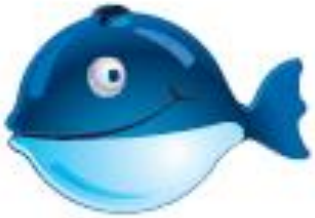

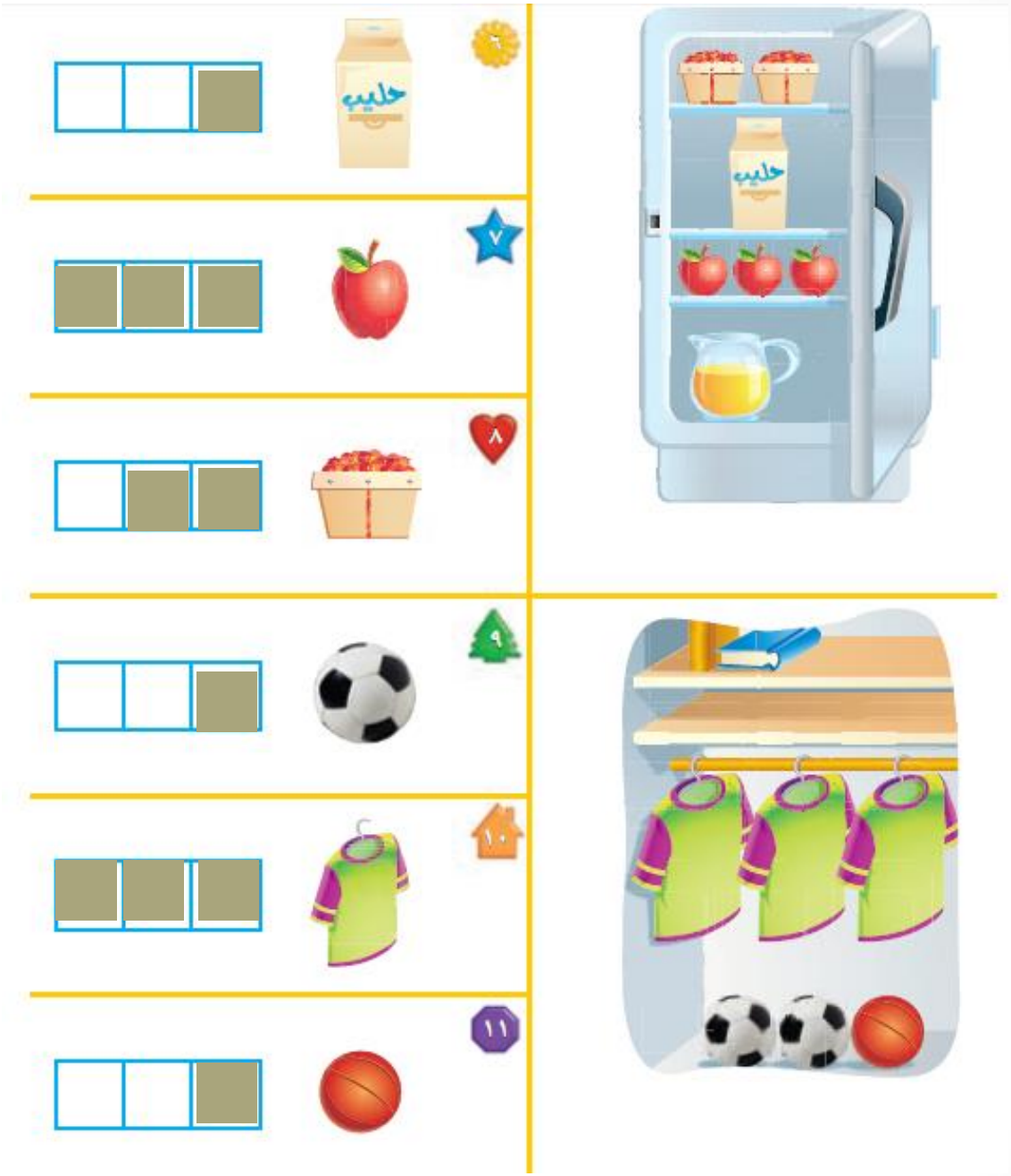
حليب
حليب
٦
٧
٨
٩
١٠
١١

٢ قِراءَةُ الأَعْدادِ ١، ٢، ٣، وكِتابَتُها

١

١ ١ ١ ١

واحِدٌ

٢

٢ ٢ ٢ ٢

اثْنانِ

٣

٣ ٣ ٣ ٣

ثَلاثَةٌ

٤

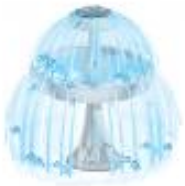

١ ١ ١

واحِـدٌ

٥

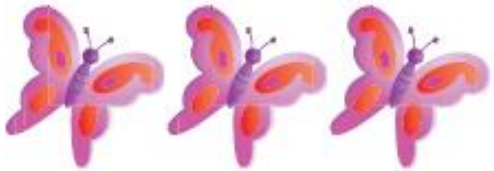

٣ ٣ ٣

ثَلاثَـةٌ

٦

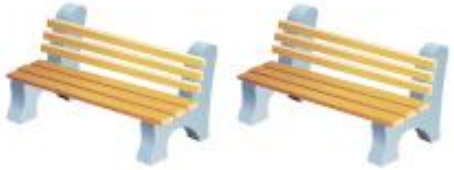

٢ ٢ ٢

اثْنـانِ

٧

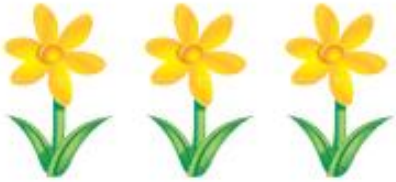

٣ ٣ ٣

٨

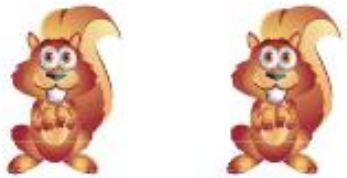

٢ ٢ ٢

اَلْعَدَدانِ ٤ ، ٥

١

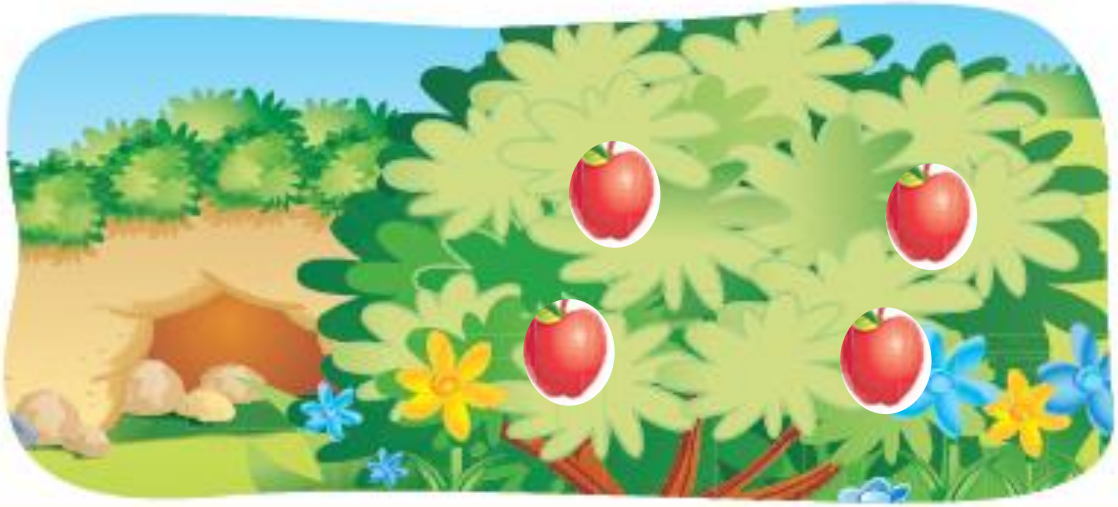

٢

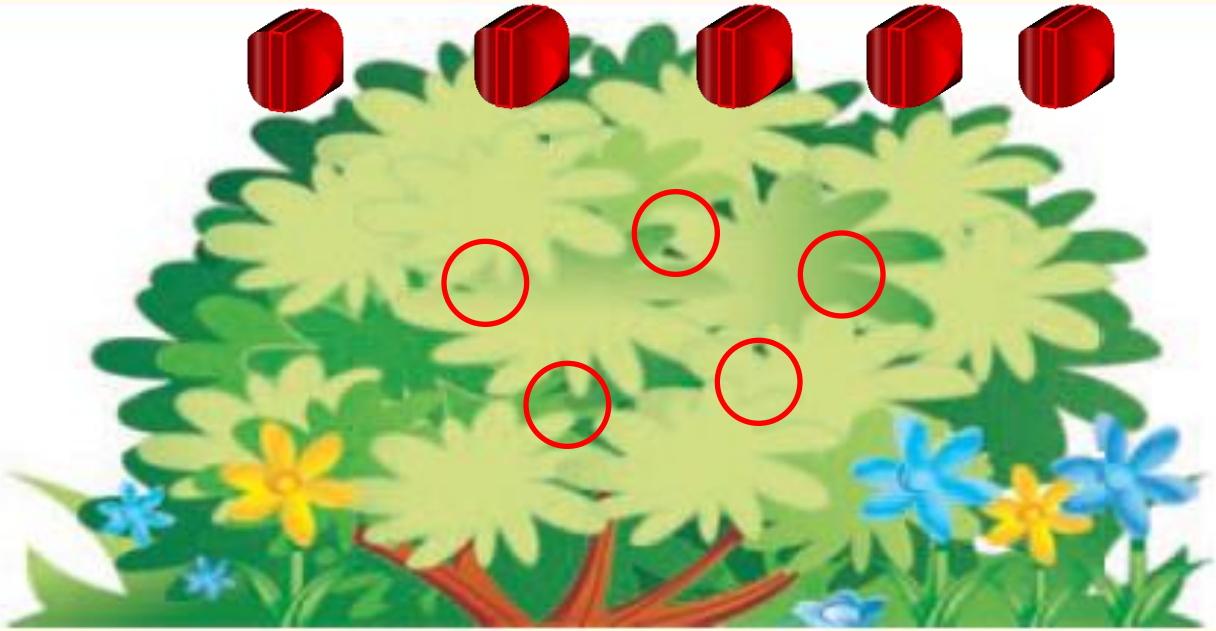

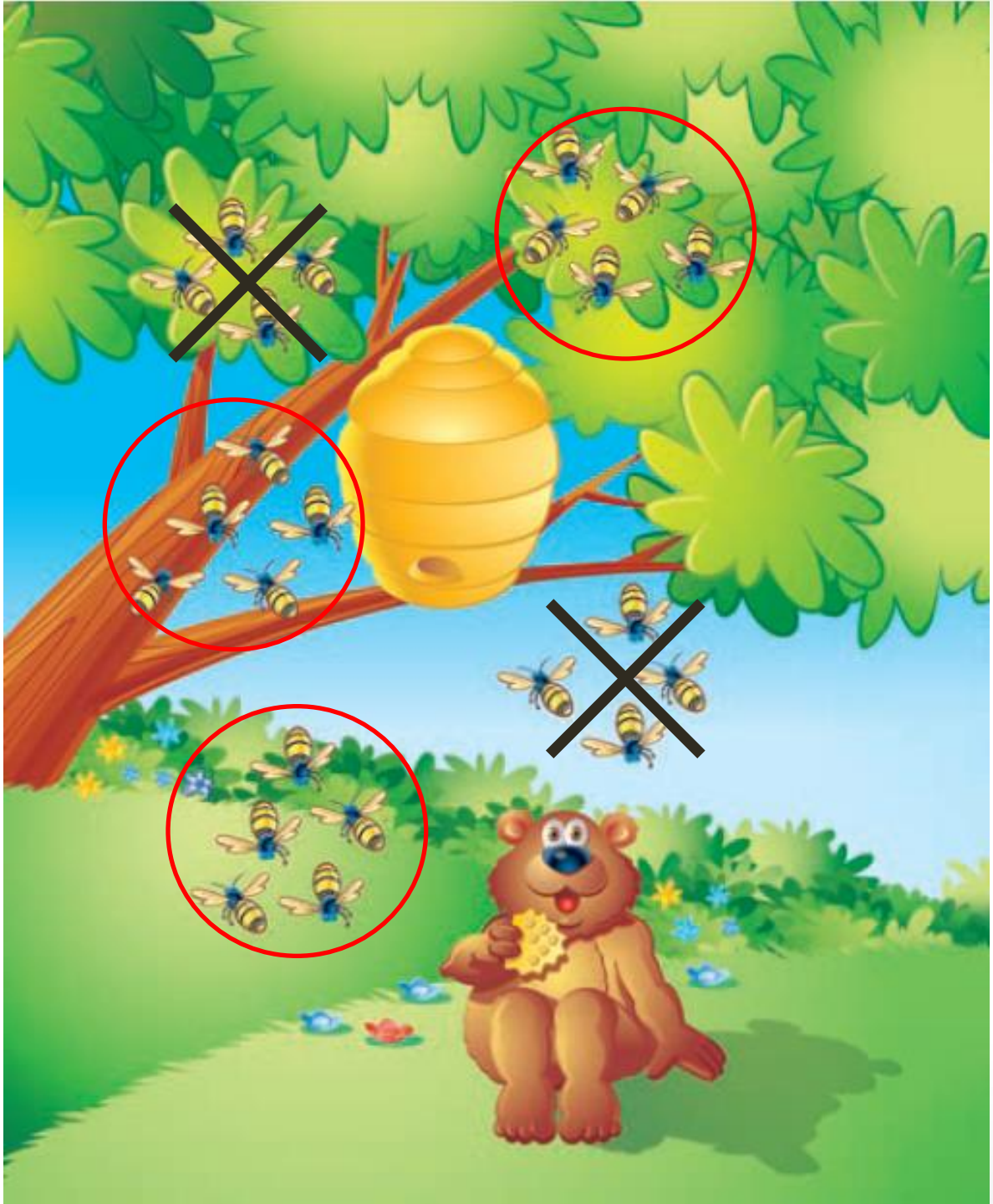

٤ قِراءَةُ الْعَدَدَيْنِ ٤ ، ٥، وكِتابَتُهُما

١

٤	٤	٤	٤

أَرْبَعَةٌ

٢

٥	٥	٥	٥

خَمْسَةٌ

٣

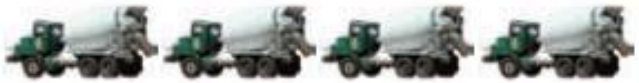

٤ ٤ ٤

أَرْبَعَةٌ

٤

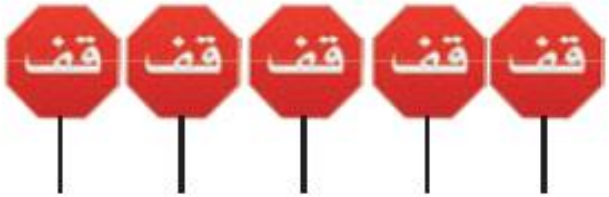

٥ ٥ ٥

خَمْسَةٌ

٥

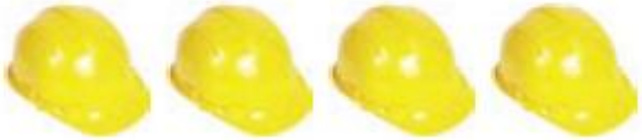

٤ ٤ ٤

٦

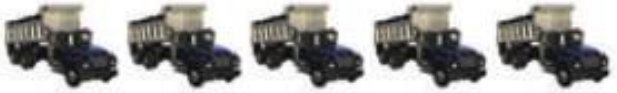

٥ ٥ ٥

٧

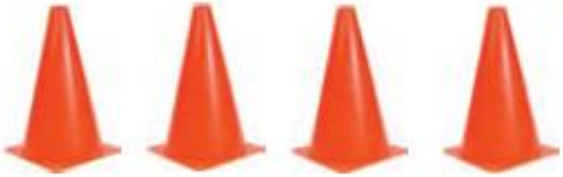

٤ ٤ ٤

٦ قِراءَةُ الْعَدَدِ صِفْر، وكِتابَتُهُ

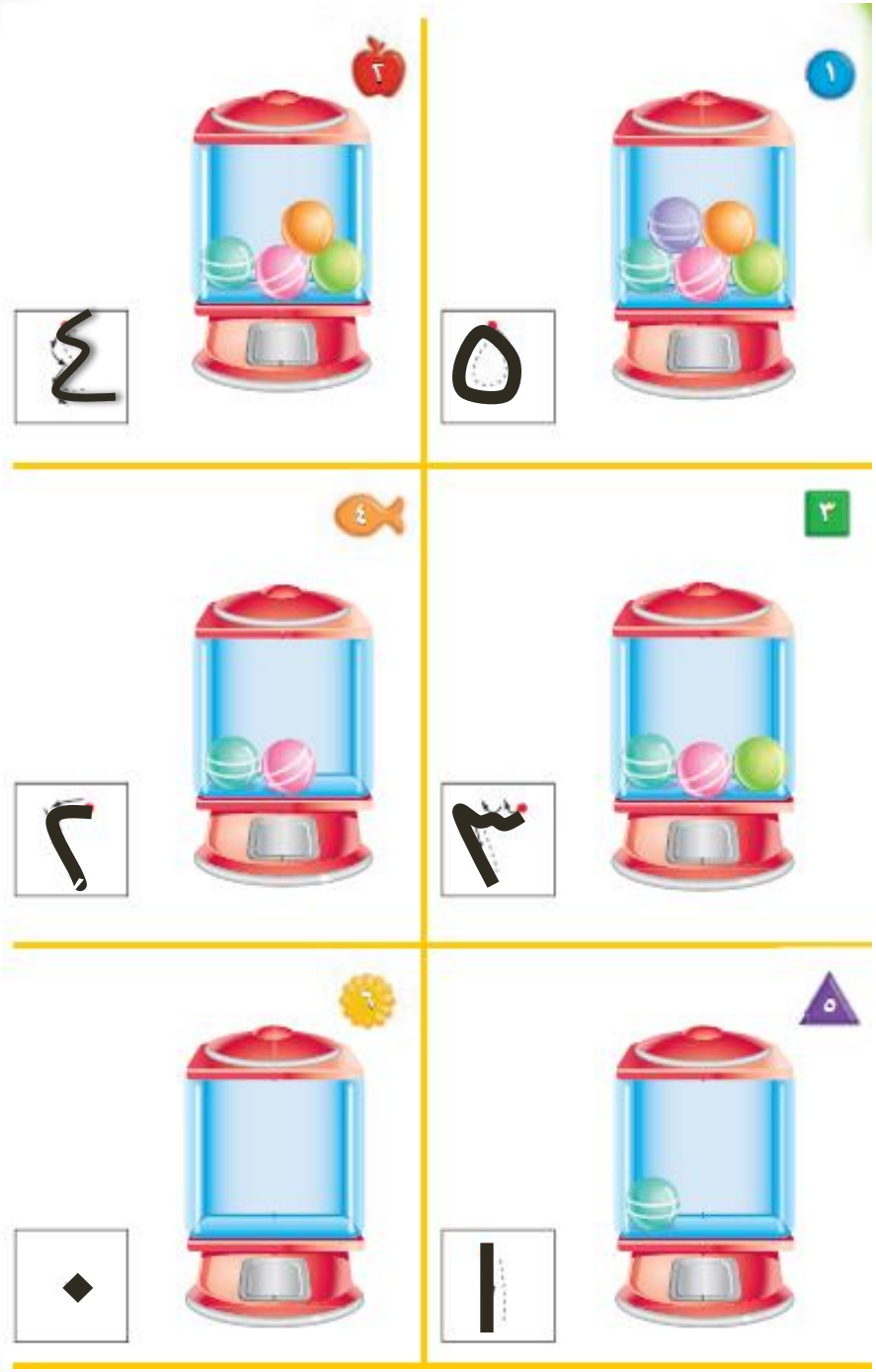

٧
٠

٨
٤

٩
٥

١٠
٠

١١
٠

١٢
٢

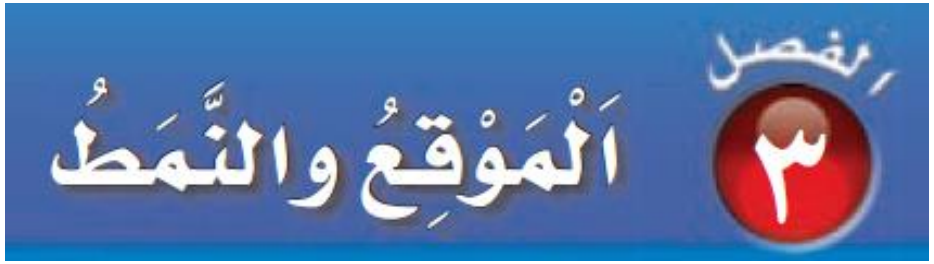
الفصل
٣
اَلْمَوْقِعُ والنَّمَطُ

التهيئة

١ فَوْقَ ، تَحْتَ

٢ أَعْلى ، أَوْسَطَ ، أَسْفَلَ

٣ قَبْلَ ، بَعْدَ

٤ تَحْديدُ الأَنْماطِ

٥ إِنْشَاءُ الأَنْمَاطِ

٦ أَحَلَّ الْمَسْأَلَةَ

التهيئة

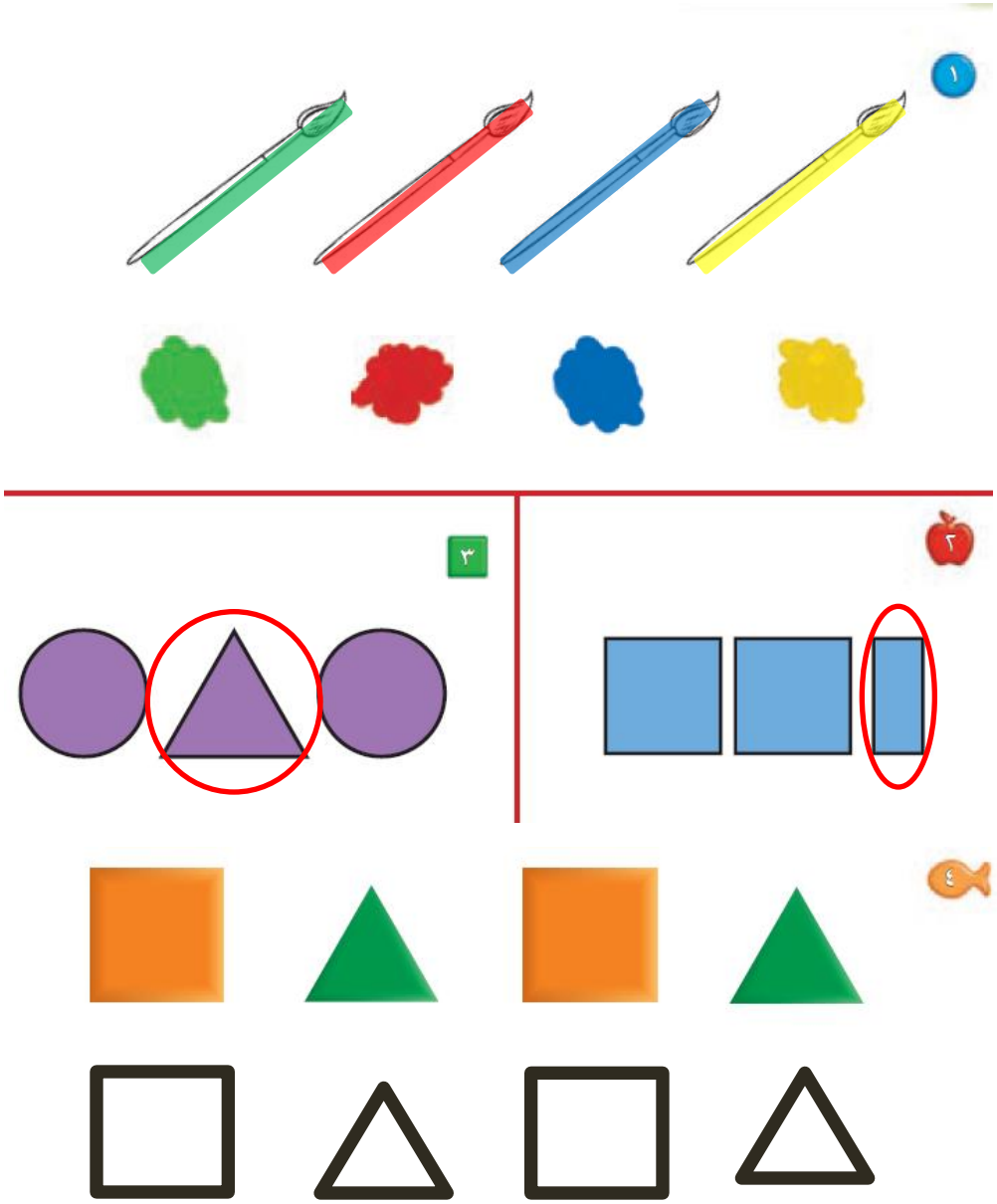

١ فَوْقَ ، تَحْتَ

١

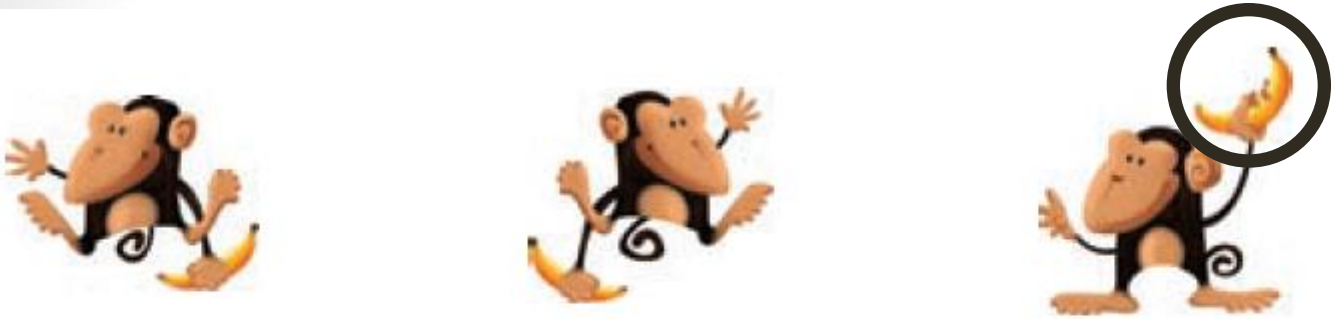

٢

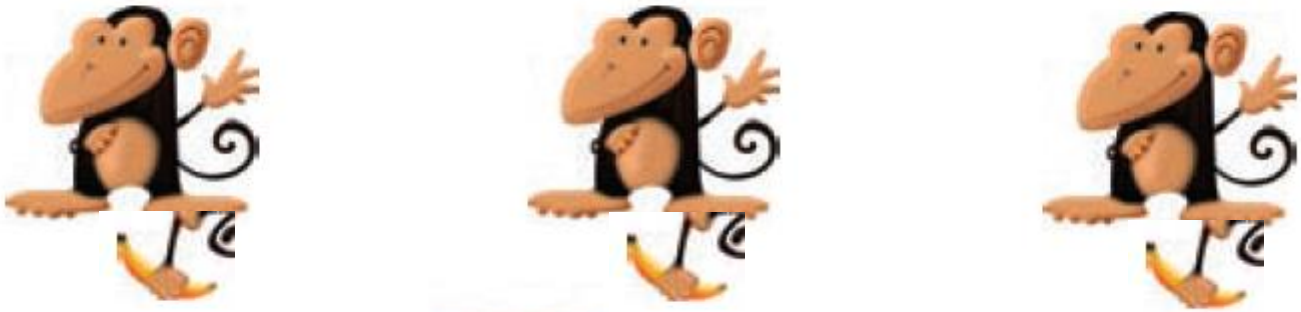

٣

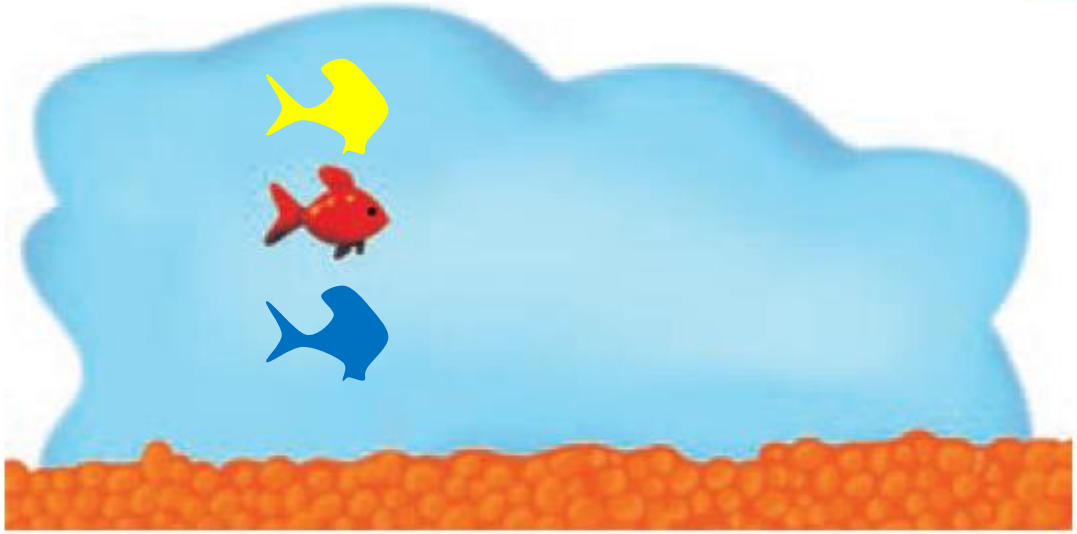

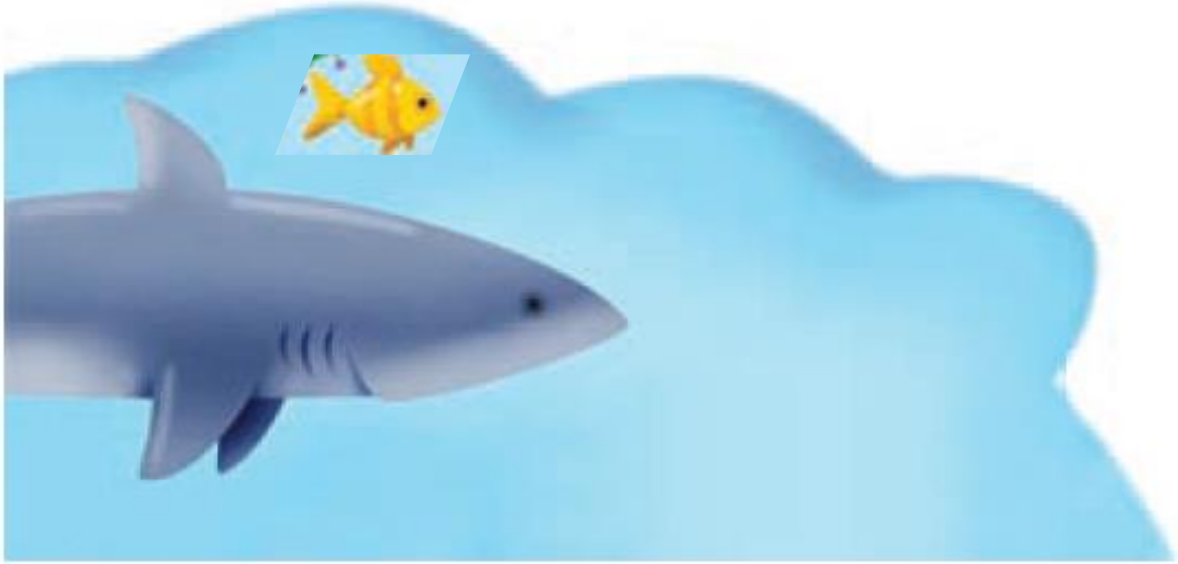

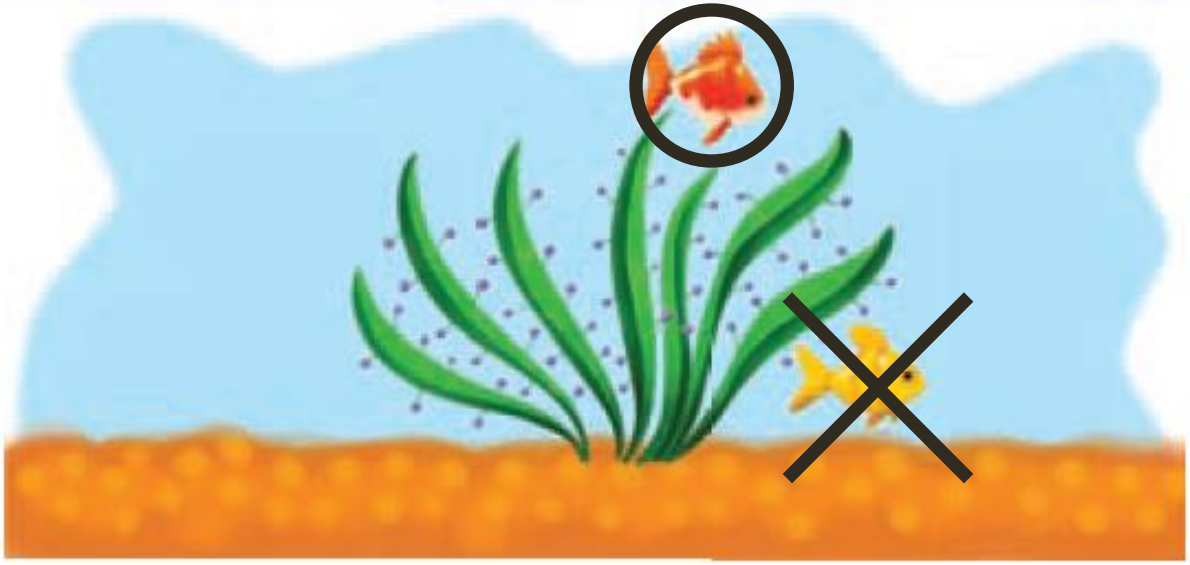

٢ أَعْلى ، أَوْسَطَ ، أَسْفَلَ

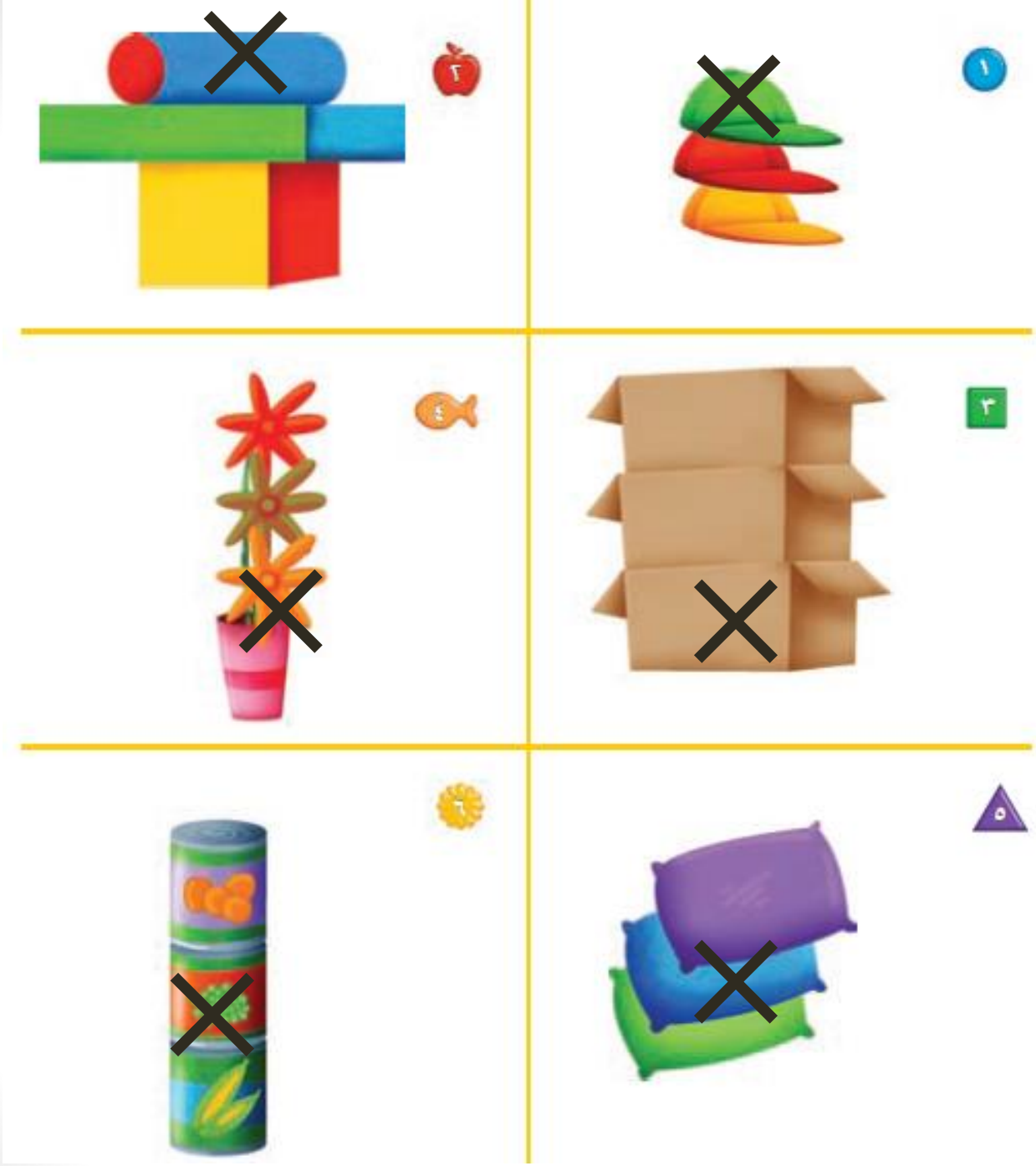

٣ قَبْلَ ، بَعْدَ

١

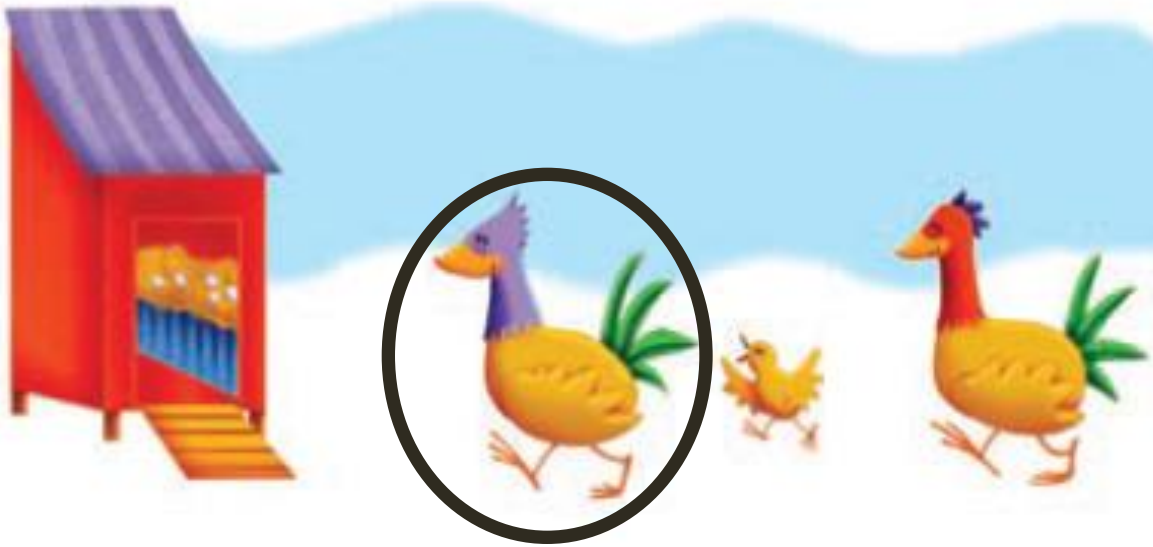

٢

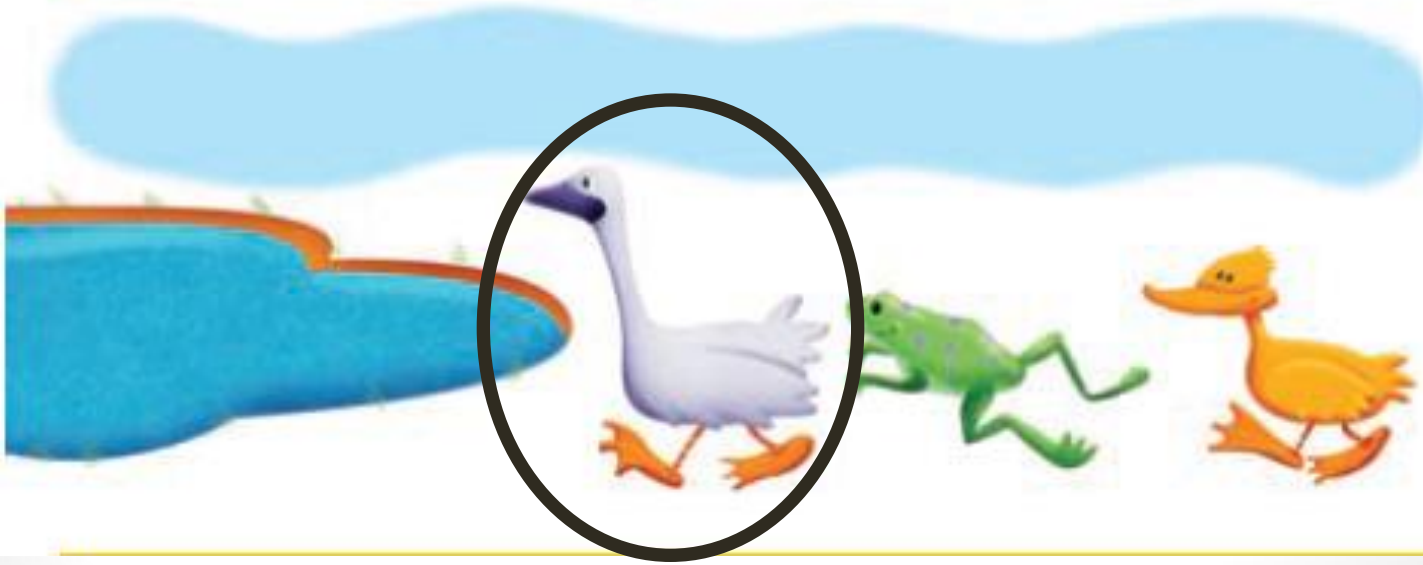

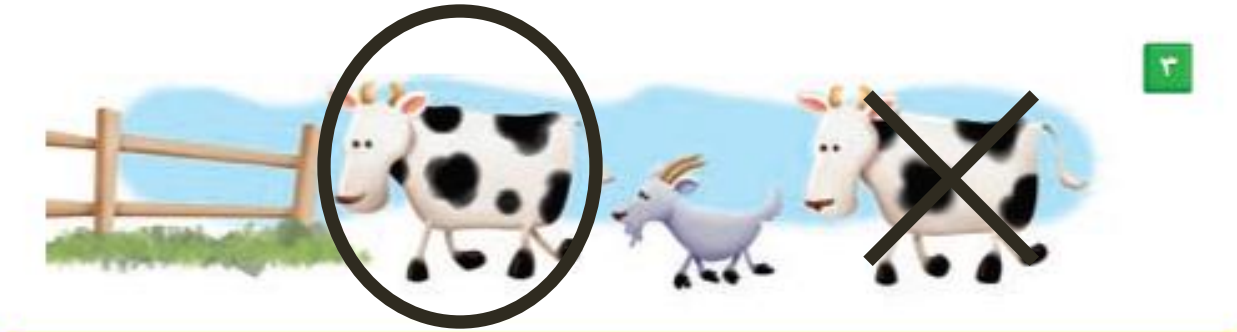
٣

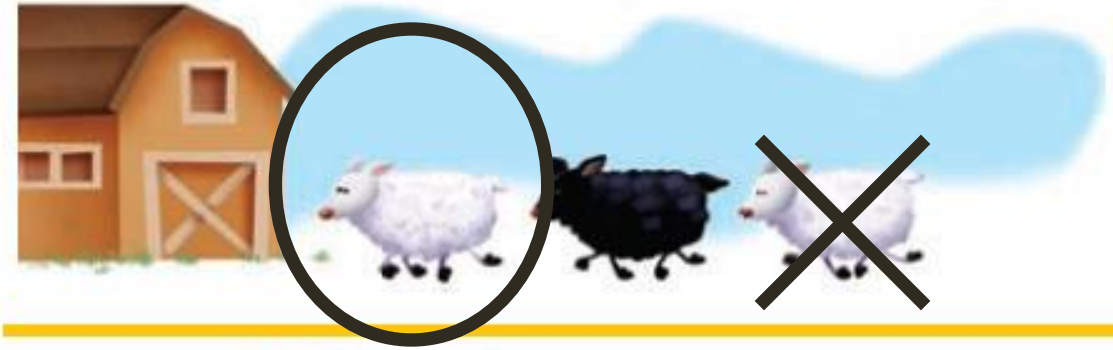
٤

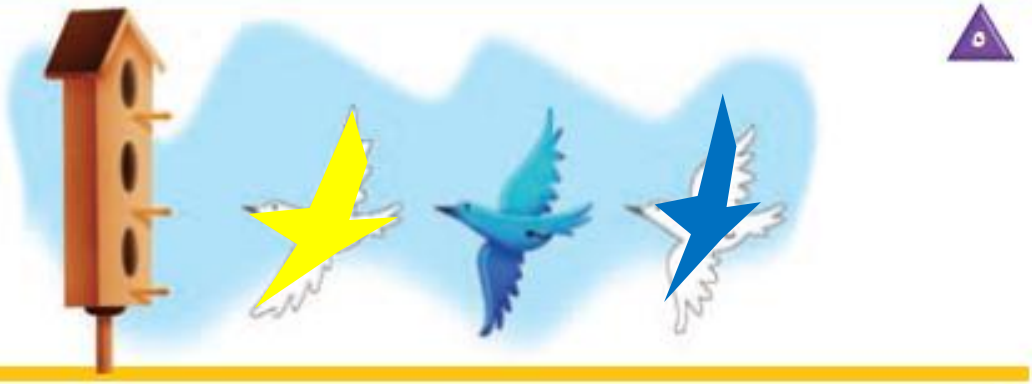
٥

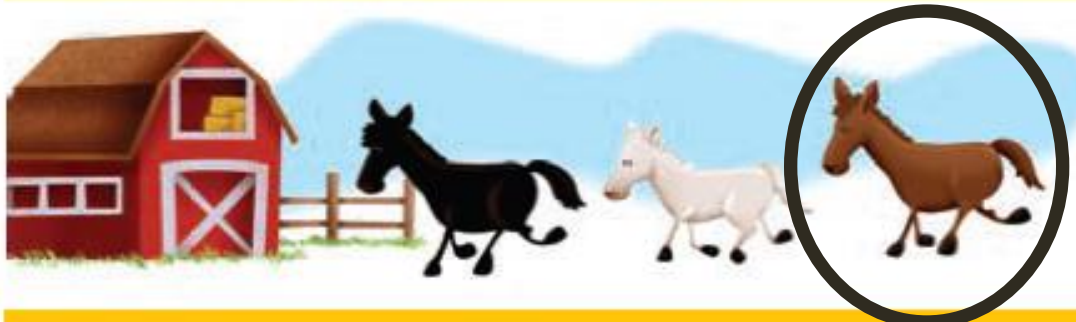
٦

٤ تَحْديدُ الأَنْماطِ

١

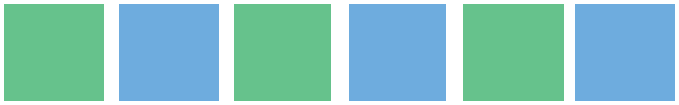

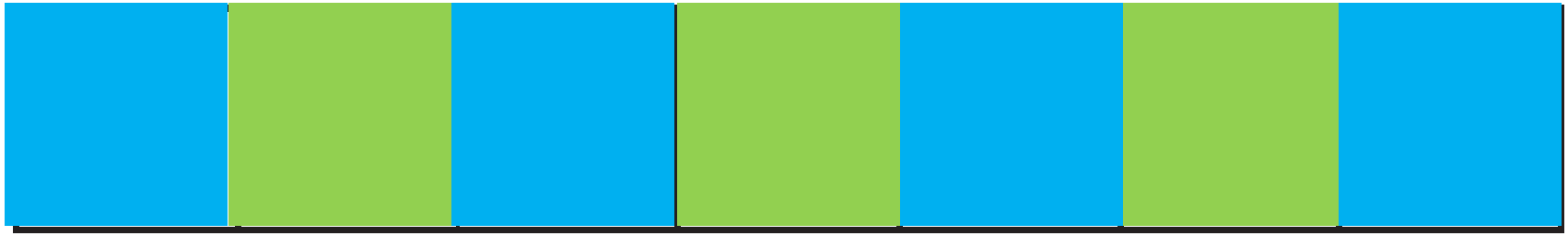

٢

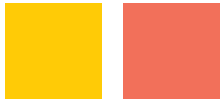

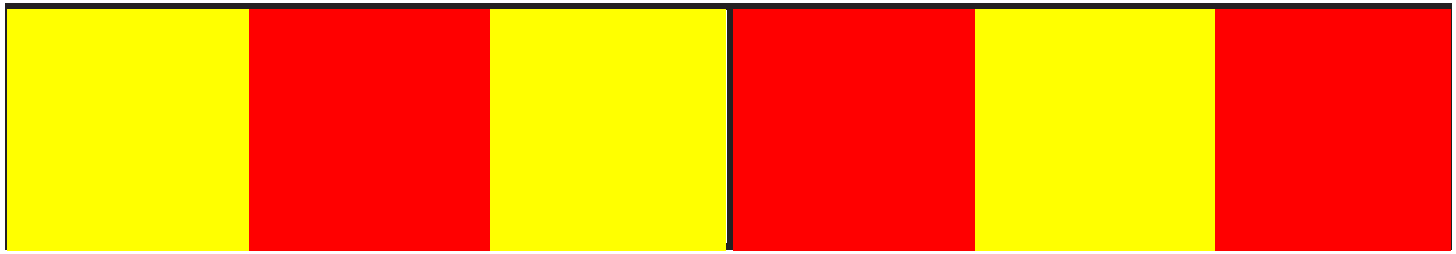

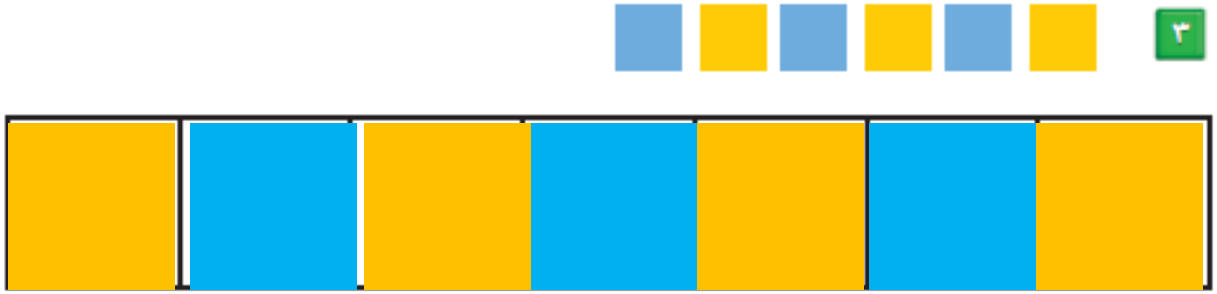
٣

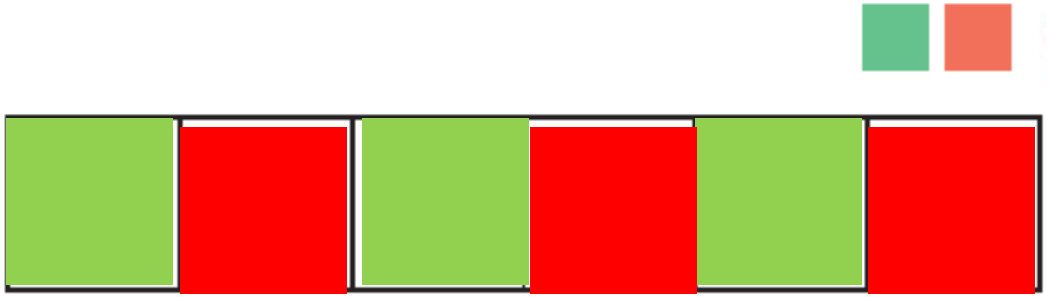
٤

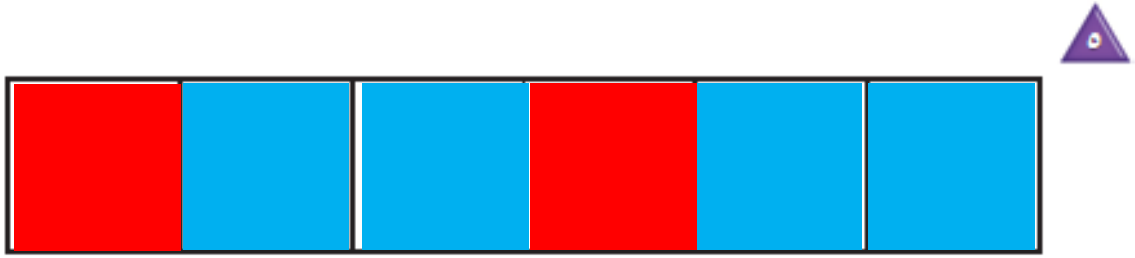
٥

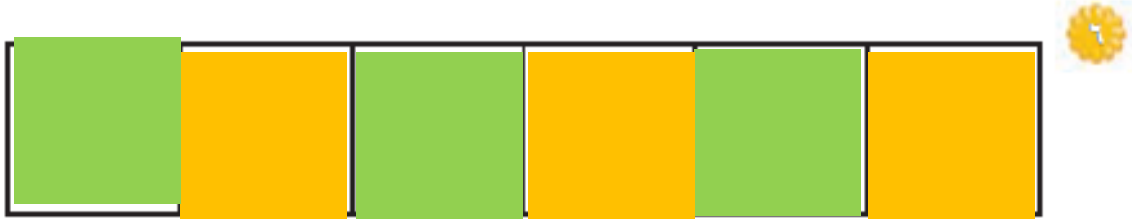
٦

٥ إِنْشَاءُ الأَنْمَاطِ

١

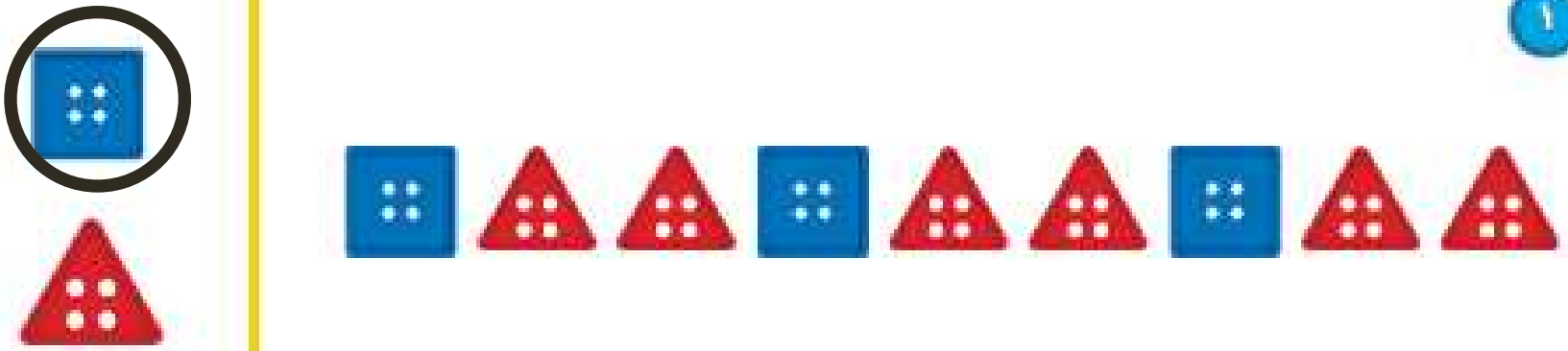

٢

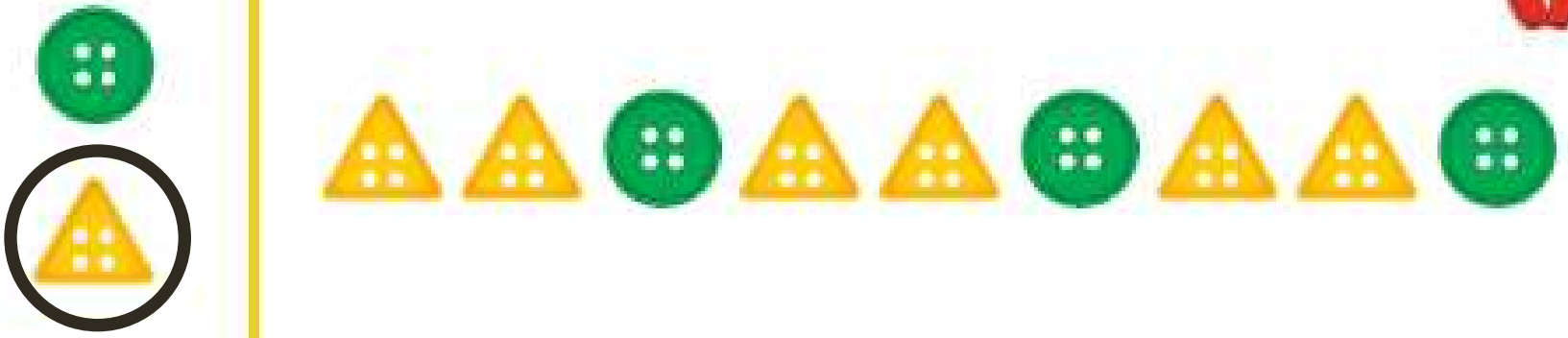

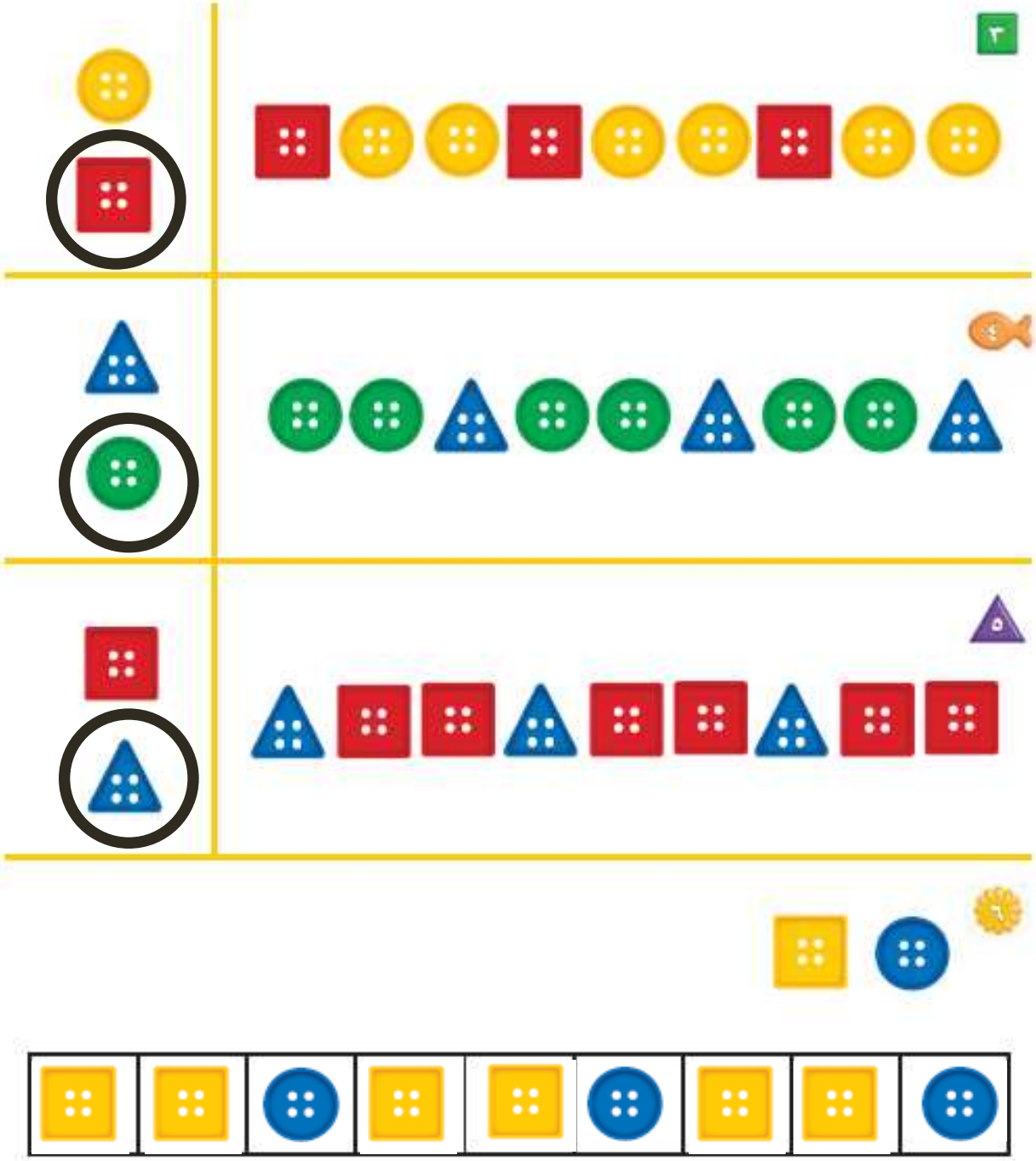

٦

أَحَلُّ الْمَسْأَلَةَ

أَبْحَثُ عَنْ نَمَط

١

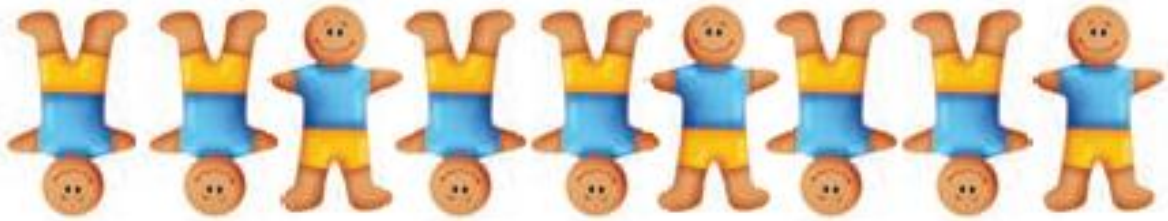

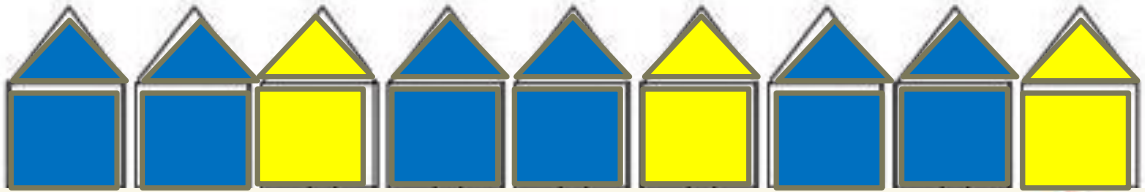

٢

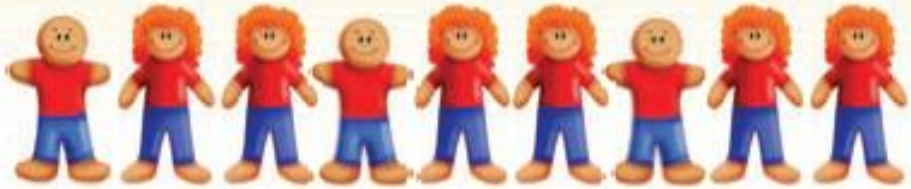

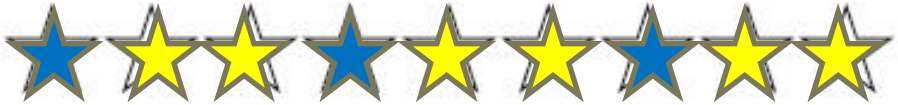

٣

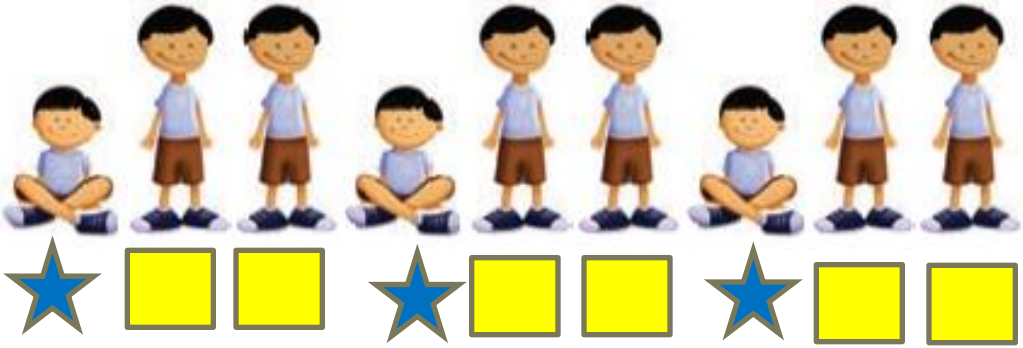

الفصل ٤

اَلأَعْدادُ حَتّى ١٠

التهيئة

١ الأَعْدادُ ٦ ، ٧ ، ٨

٢ قِراءَةُ الأَعْدادِ ٦ ، ٧ ، ٨ ، وكِتابَتُها

٣ اَلْعَدَدانِ ٩ ، ١٠

٤ قِراءَةُ الْعَدَدَيْنِ ٩ ، ١٠ ، وَكِتابَتُهُما

٥ أَحُلُّ الْمَسْأَلَةَ

٦ مُقارَنَةُ الأَعْدادِ حَتَّى ١٠

٧ تَرْتيبُ الأَعْدادِ حَتَّى ١٠

٨ العَدَدُ التَّرْتيبيُّ

التهيئة

١

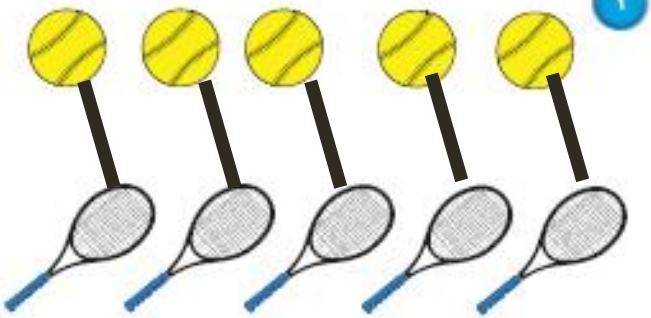

٢

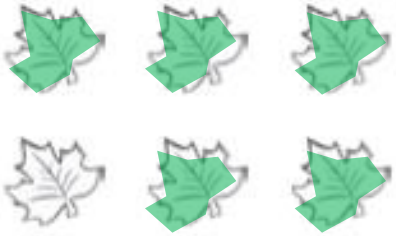

٣

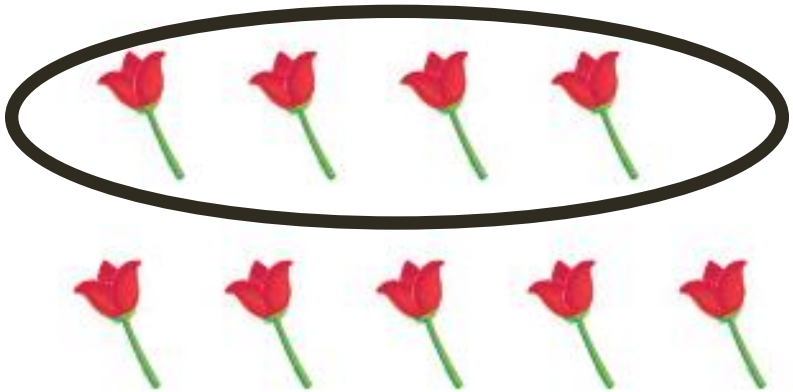

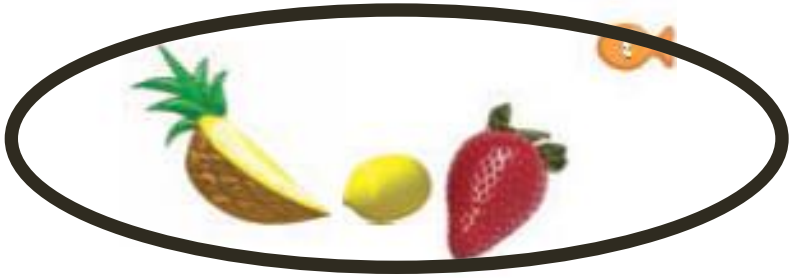

٣

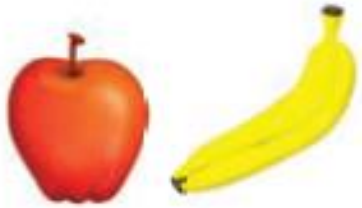

٢

١ الأَعْدادُ ٦ ، ٧ ، ٨

١

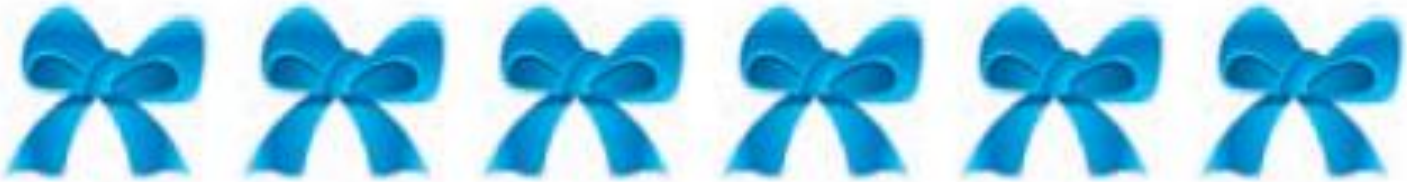

٦

٢

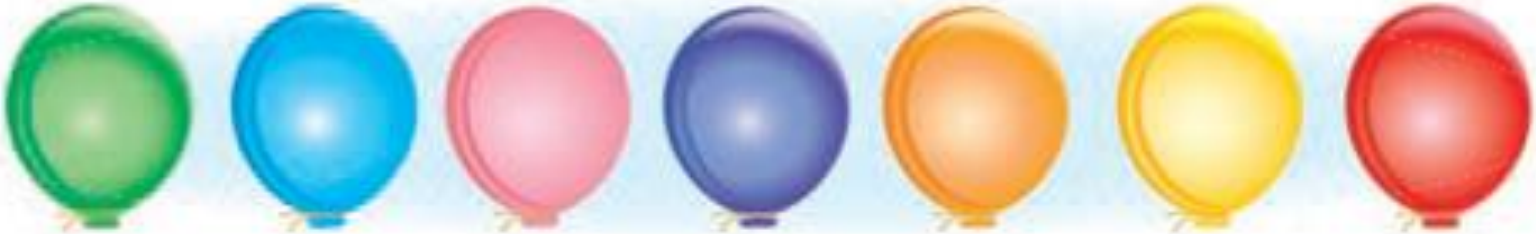

٧

٣

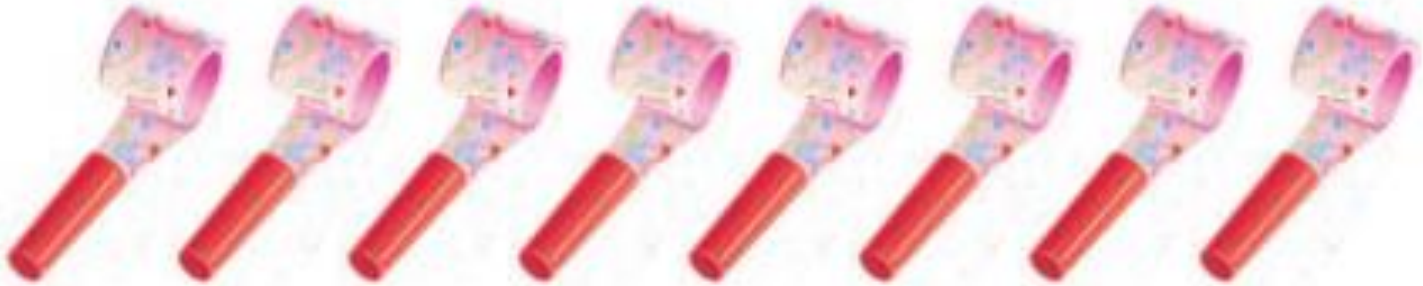

٨

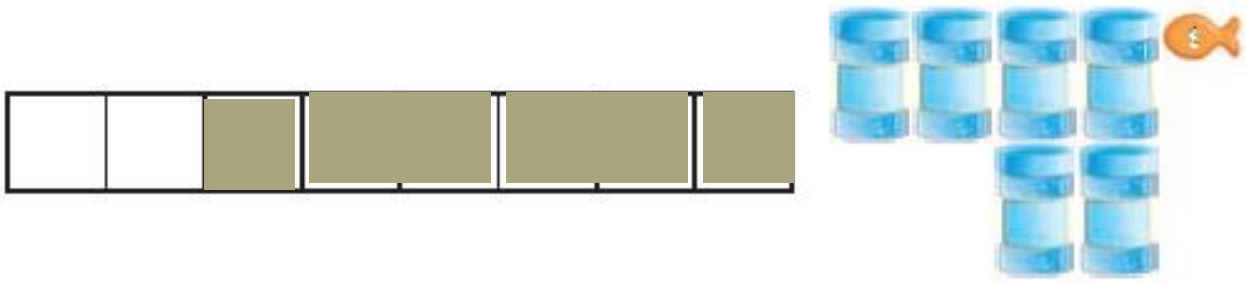

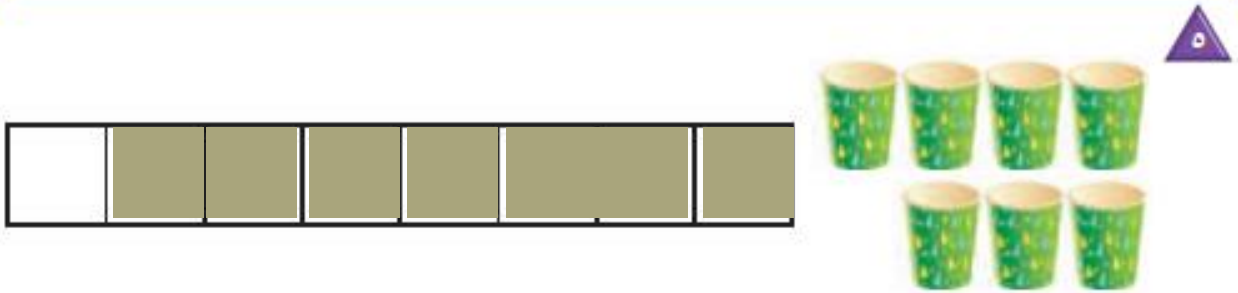

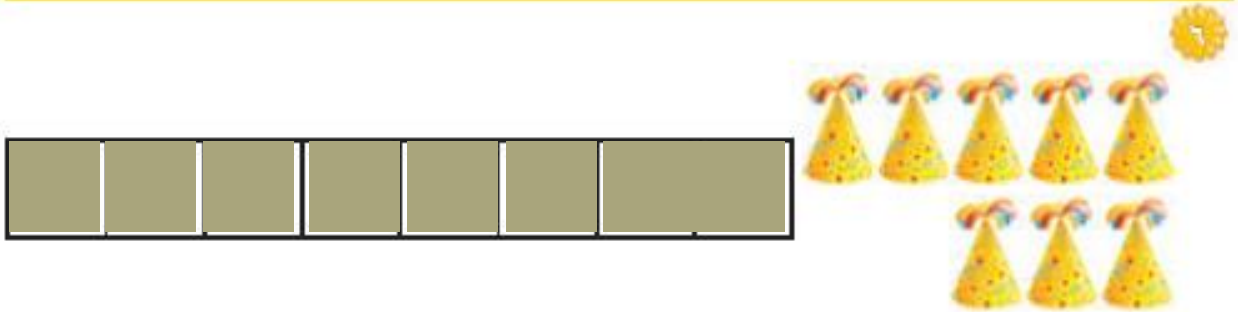

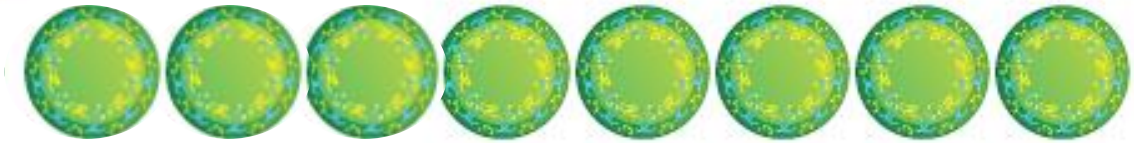

٥ ٨

٢ قِراءَةُ الأَعْدادِ ٦ ، ٧ ، ٨ ، وكِتابَتُها

١

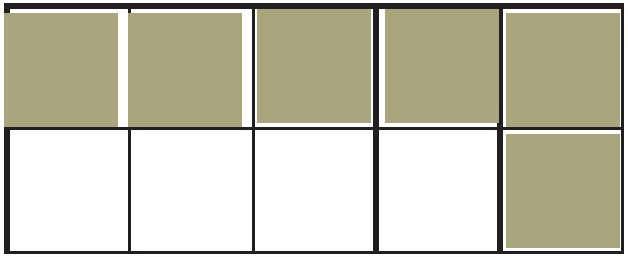

٦ ٦ ٦ ٦

٢

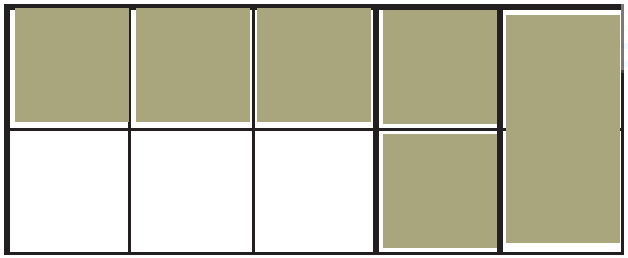

٧ ٧ ٧ ٧

٣

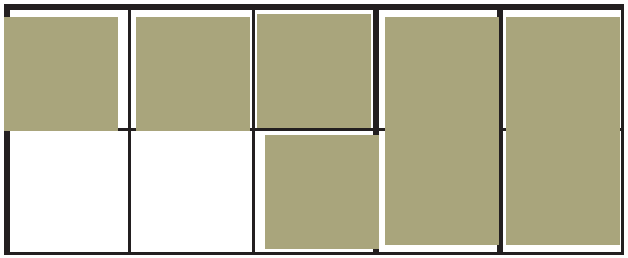

٨ ٨ ٨ ٨

٤
٨

٥
٧

٦
٦

٧
٧

٣ اَلْعَدَدانِ ٩ ، ١٠

١

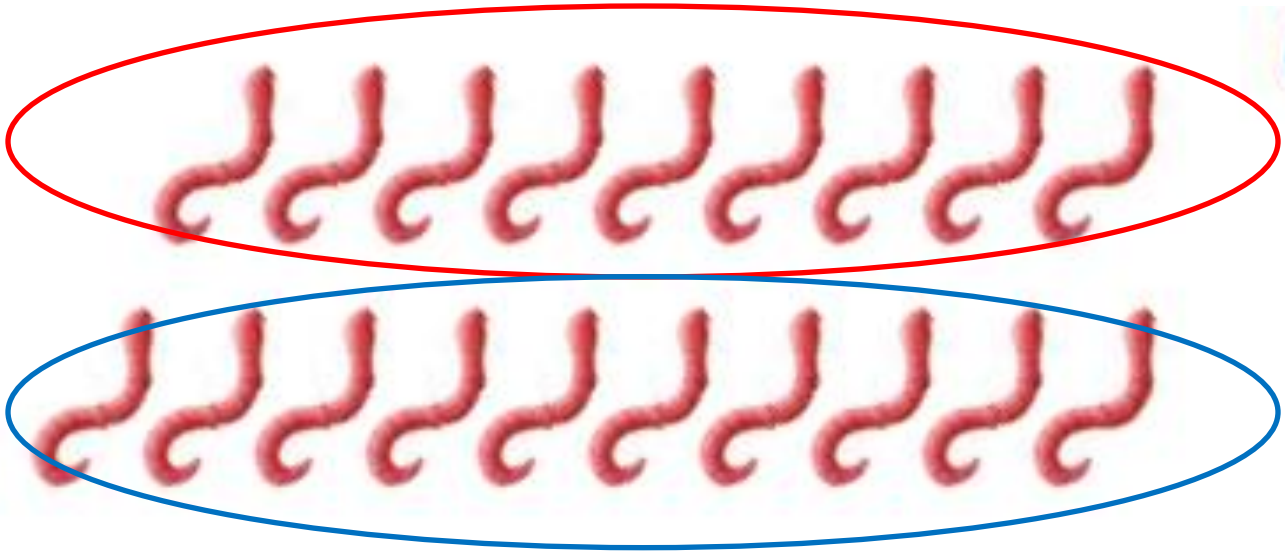

٢

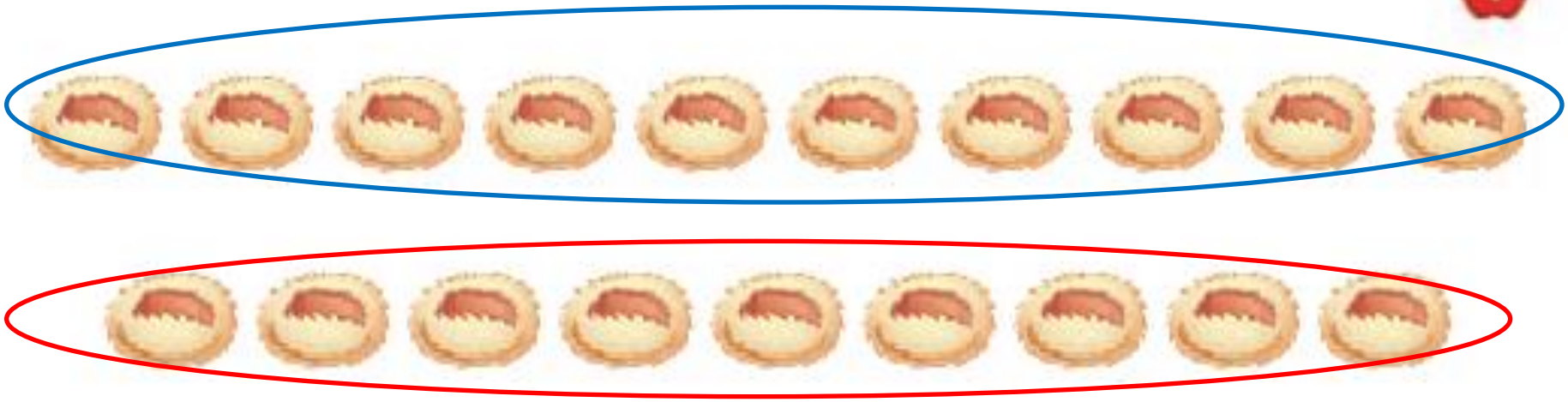

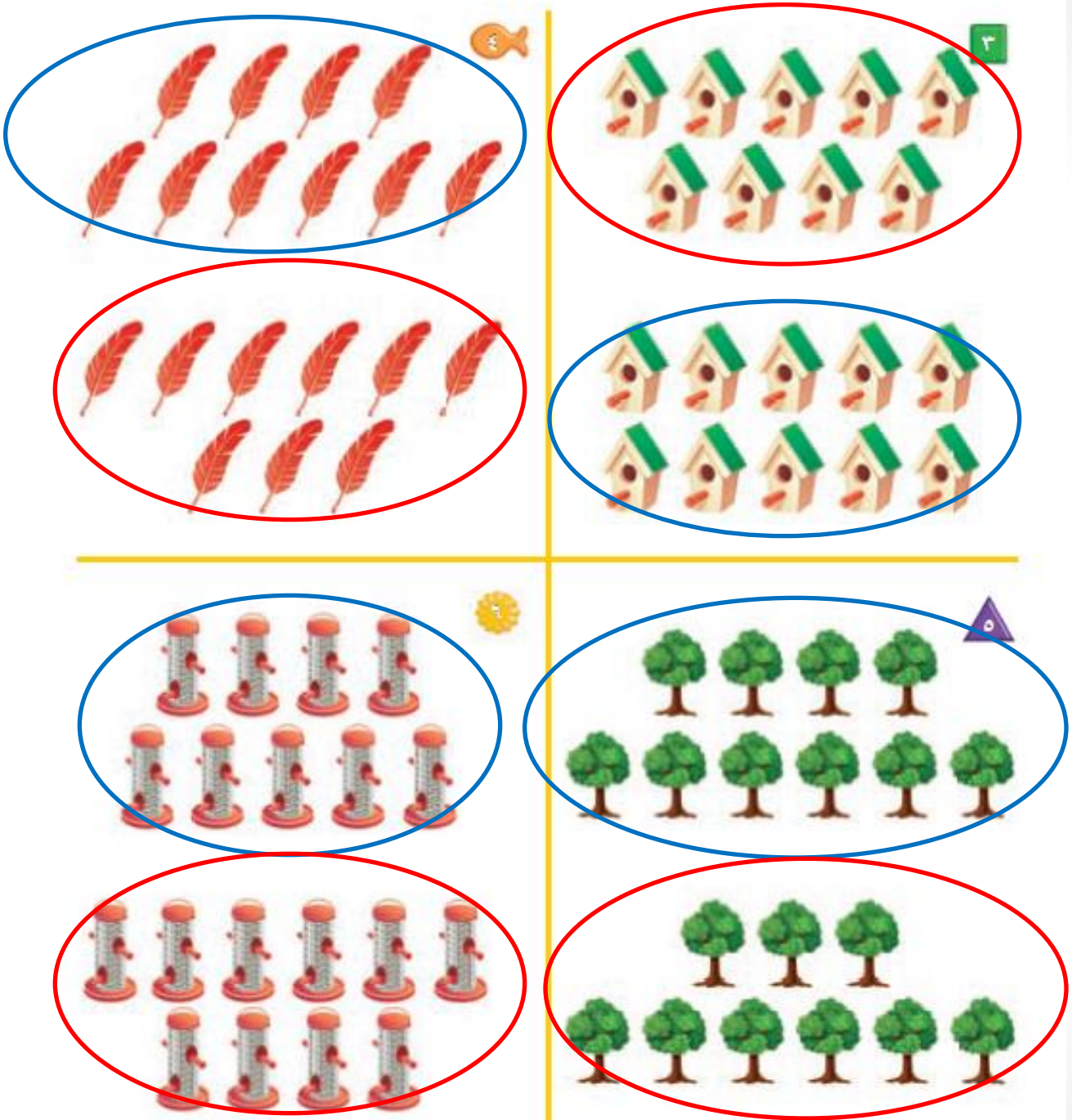
٤
٣
٦
٥

٤ قِراءَةُ الْعَدَدَيْنِ ٩ ، ١٠، وَكِتابَتُهُما

١

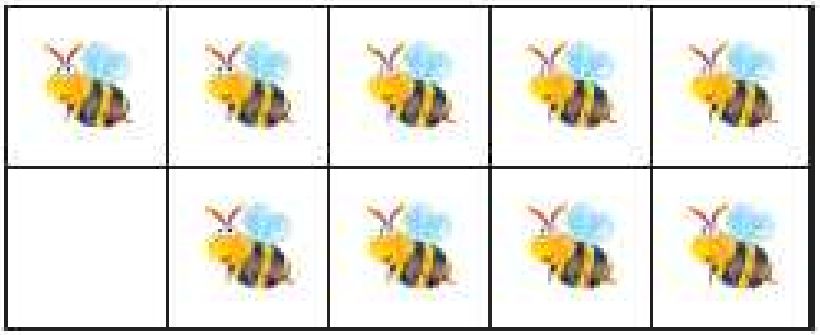

٩	٩	٩	٩

٢

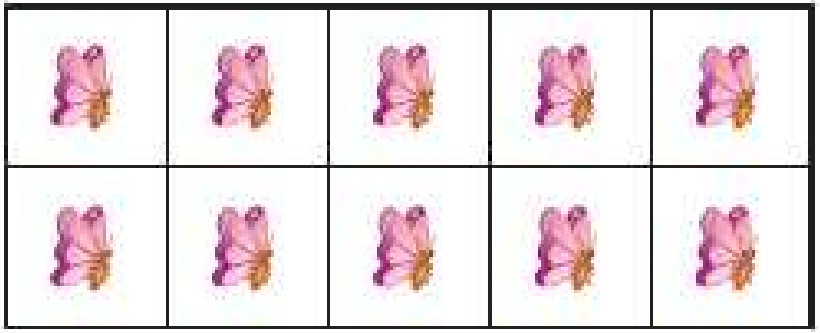

١٠	١٠	١٠	١٠

٣

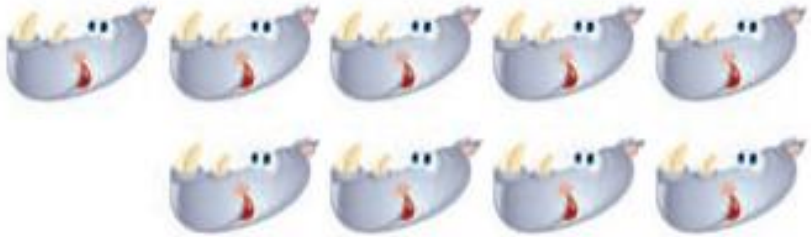

٩

٤

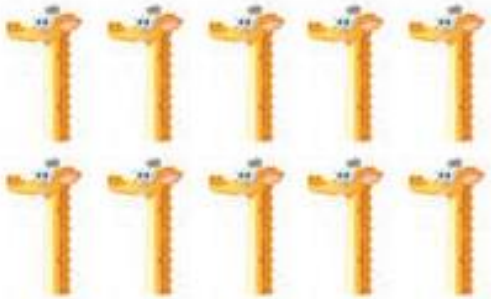

١٠

٥

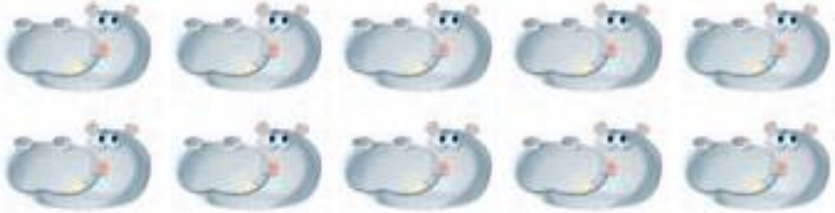

١٠

٦

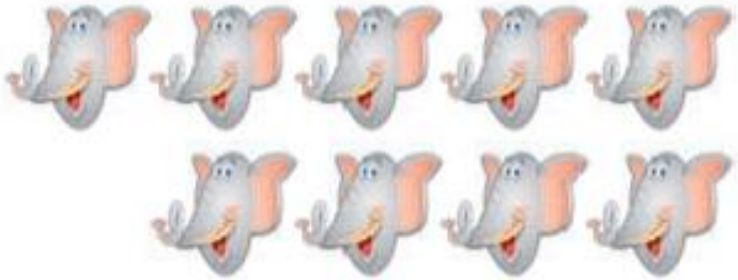

٩

٥

أحلُّ المسألة

أَرْسُمُ صُورَةً

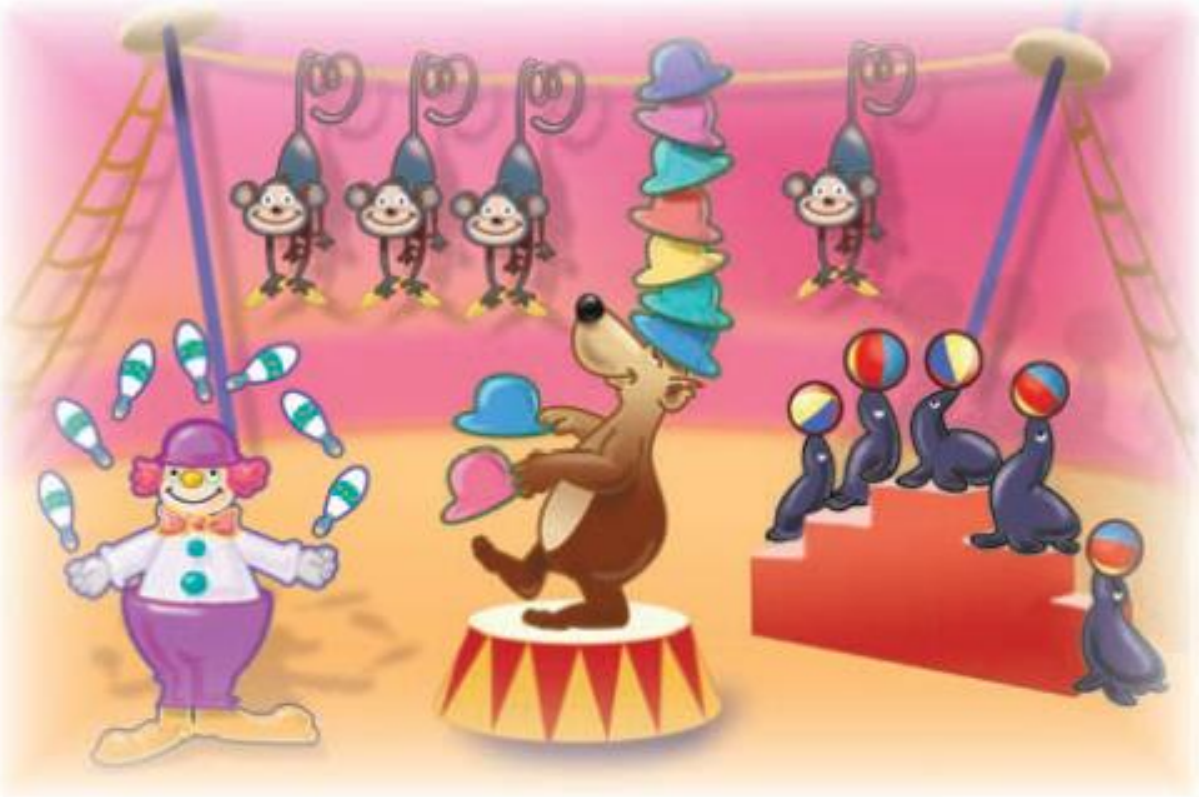

١

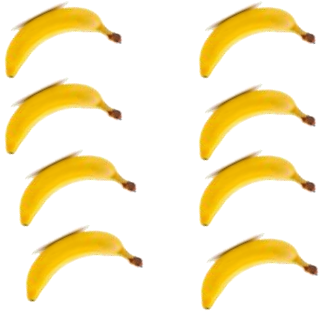

٨

٢

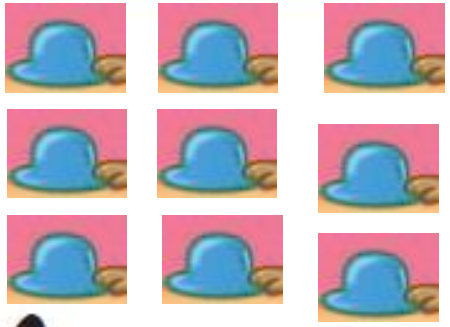

٩

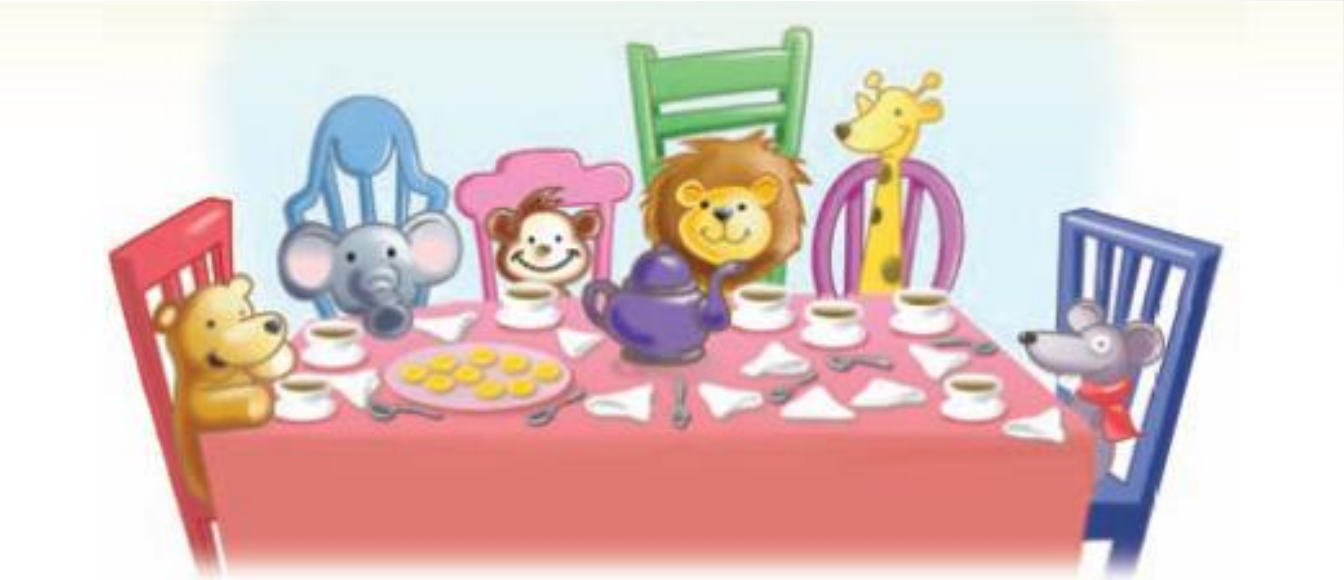

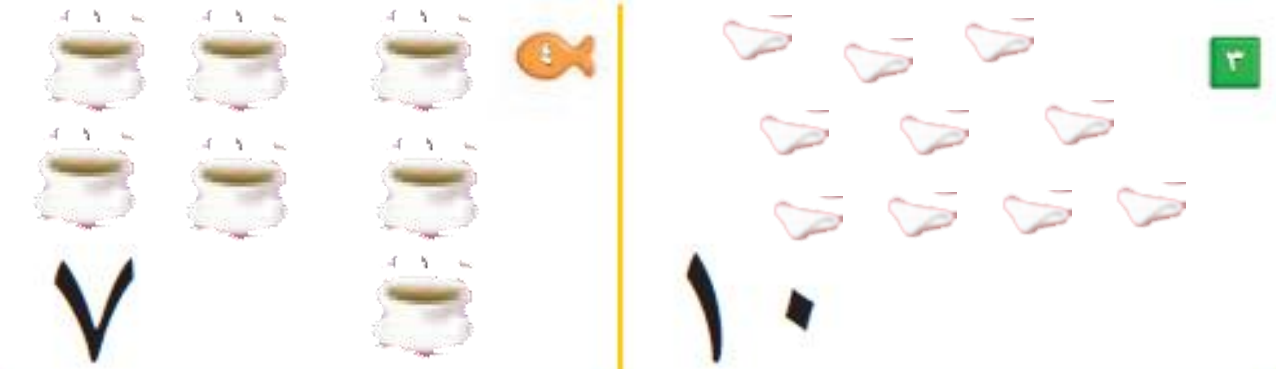

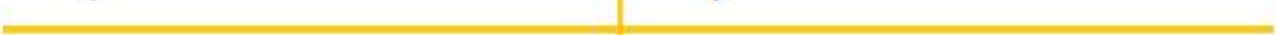

٣
١٠

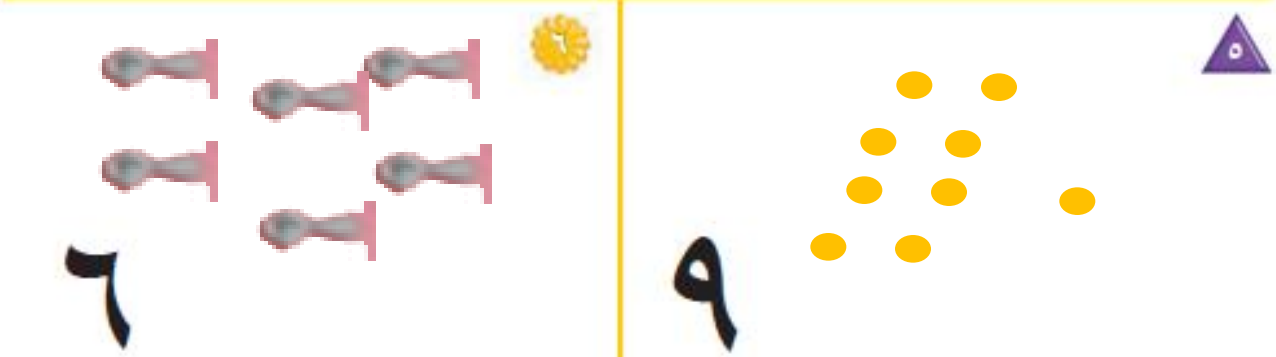

٤
٧

٥
٩

٦
٦

٦ مُقارَنَةُ الأَعْدادِ حَتّى ١٠

١

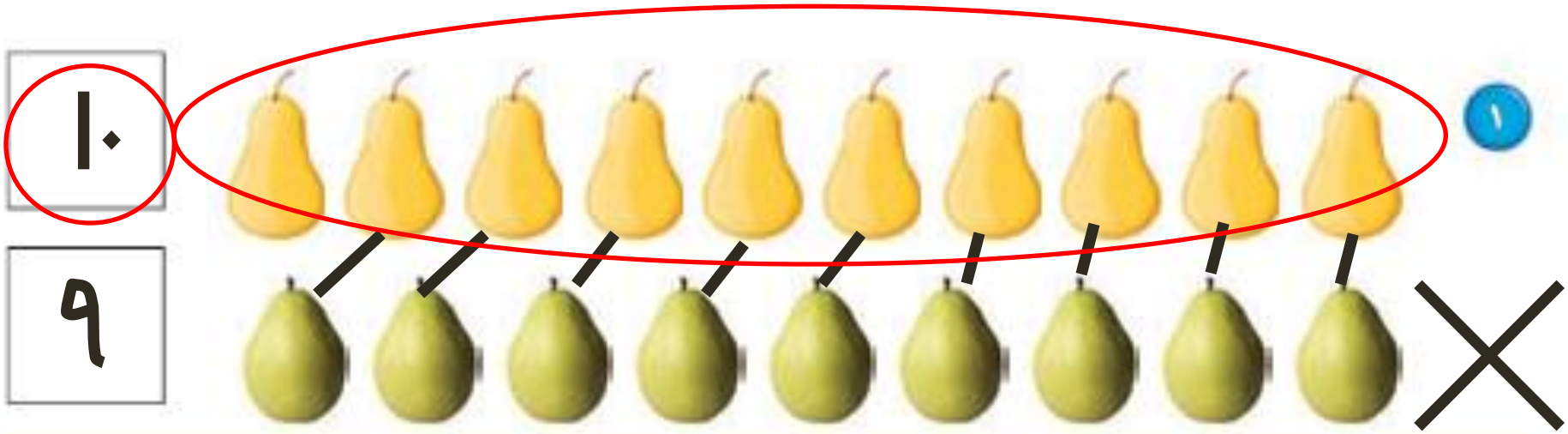

٢

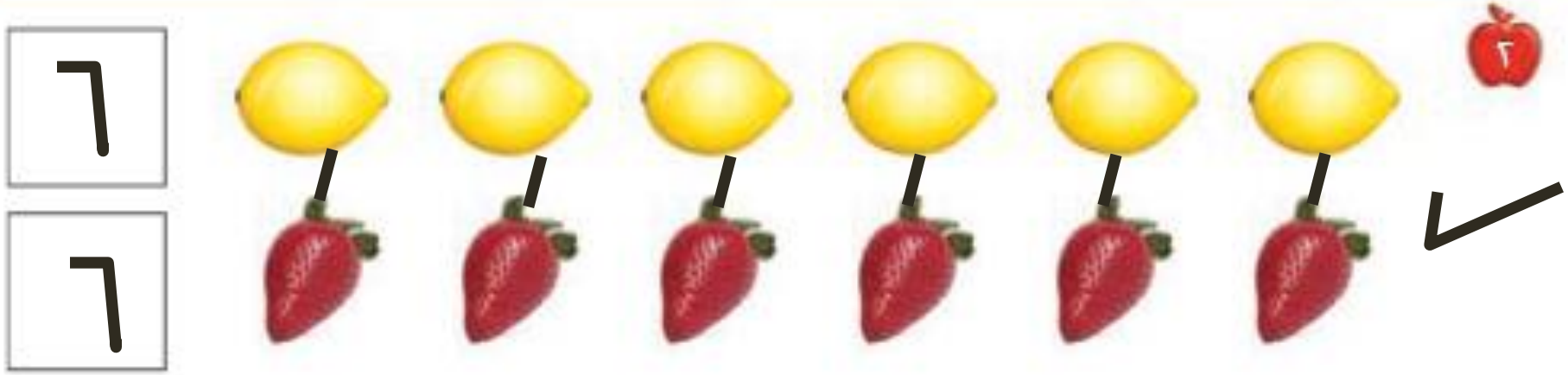

٣
٨
٧
٤
٣
٦
٥
٤
٦
٥
٥

١

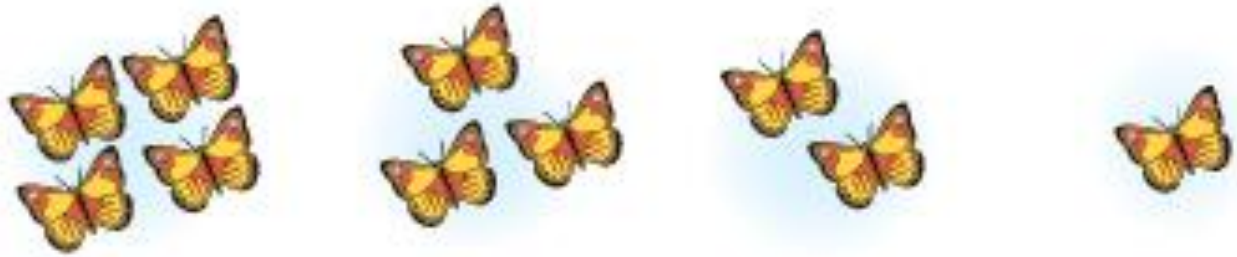

٠	١	٢	٣	٤

٢

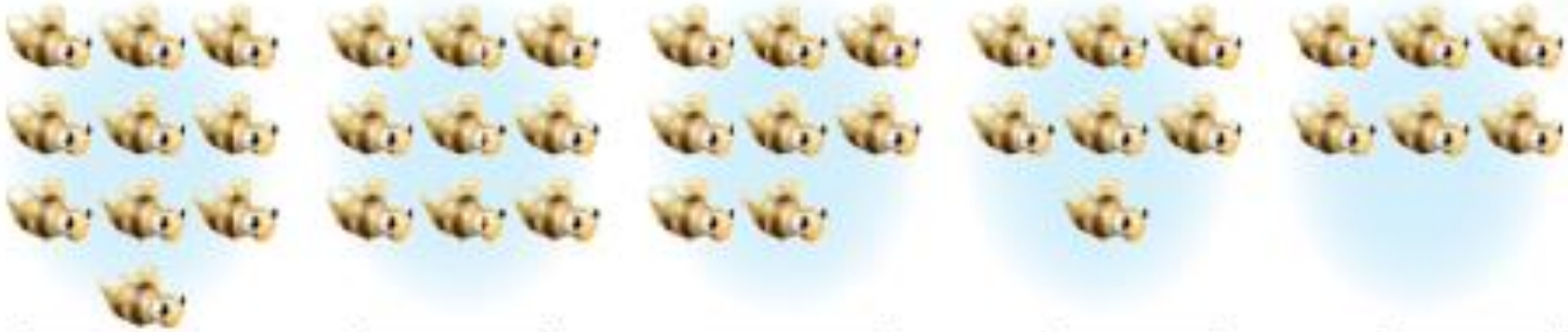

٦	٧	٨	٩	١٠

٣

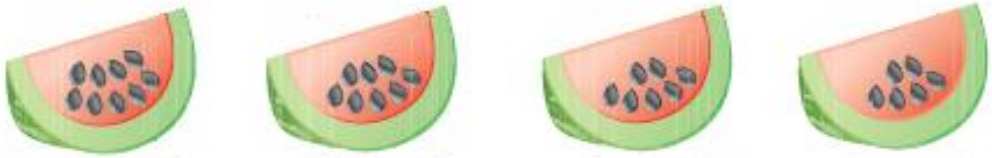

٦	٧	٨	٩

٤

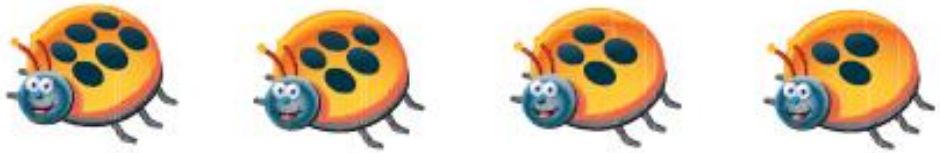

٣	٤	٥	٦

٥

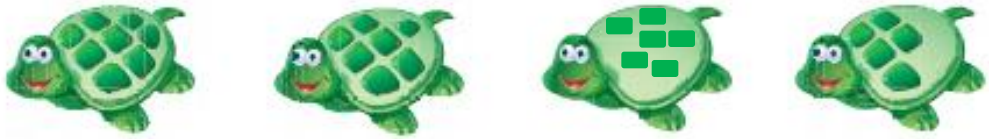

٥	٦	٧	٨

٦

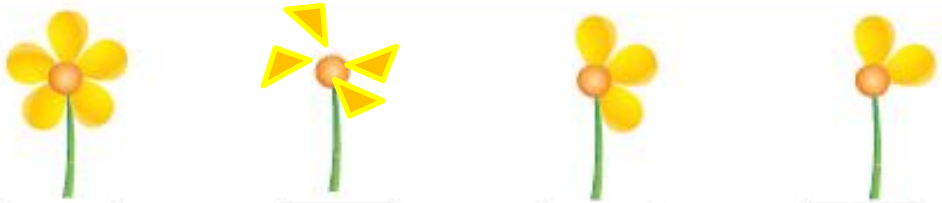

٢	٣	٤	٥

١

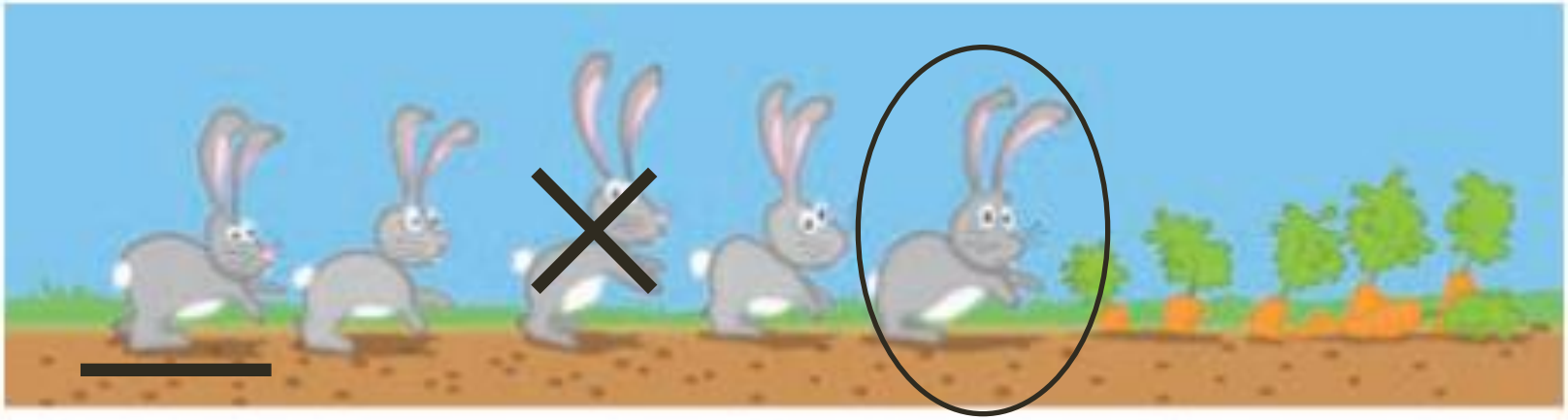

٢

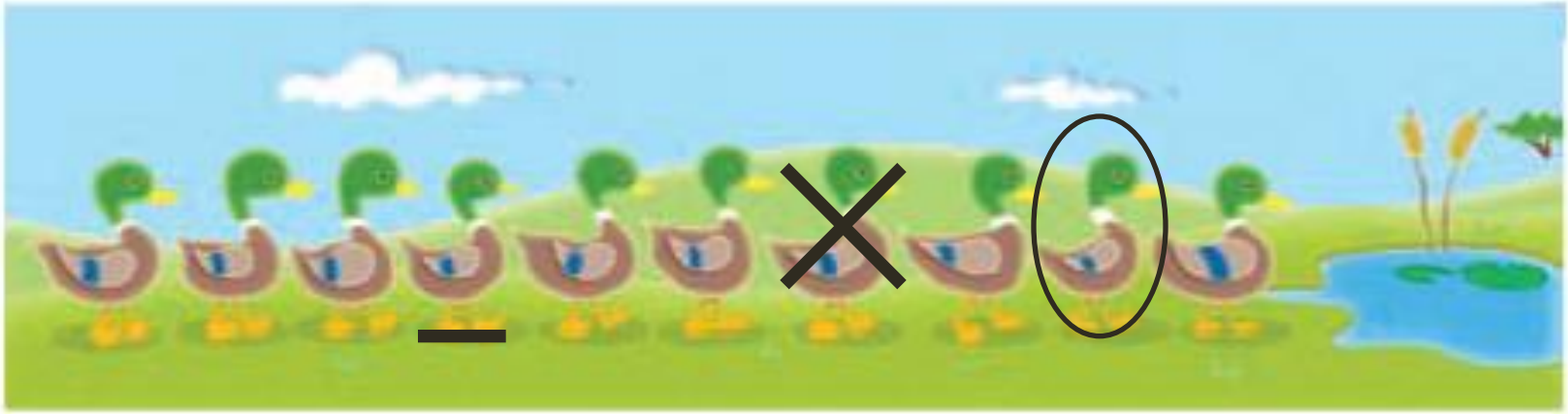

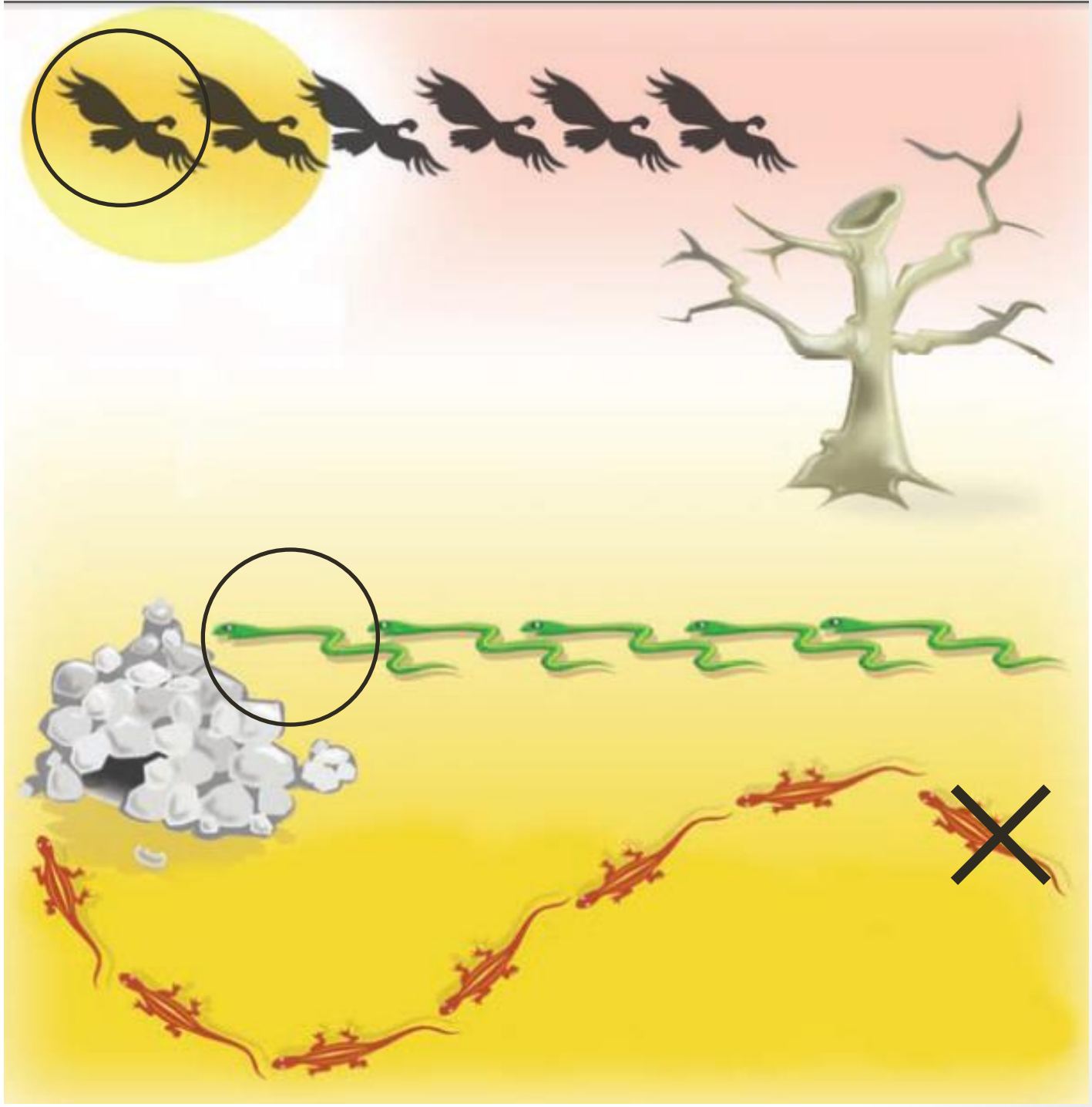

الفَصْلُ ٥

الأَعْدادُ حَتّى ٢٠

التهيئة

١ اَلْعَدَدانِ ١١ ، ١٢

٢ الأَعْدادُ ١٣ ، ١٤ ، ١٥

٣ اَلْعَدَدانِ ١٦ ، ١٧

٥ الأَعْدادُ ١٨ ، ١٩ ، ٢٠

٦ مُقارَنَةُ الأَعْدادِ حَتَّى ٢٠

٧ تَرْتيبُ الأَعْدادِ حَتَّى ٢٠

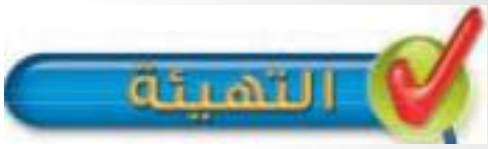
التهيئة

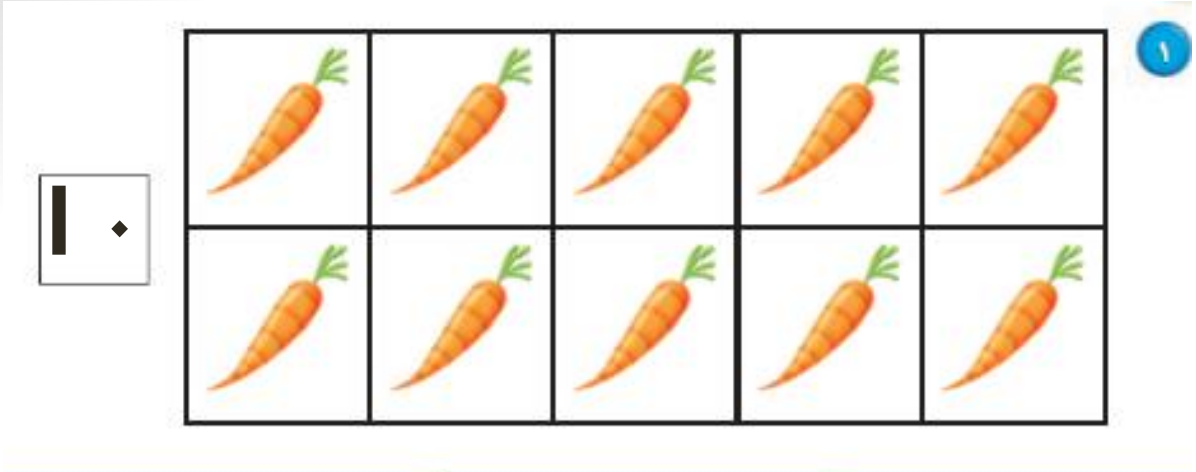
١
١٠

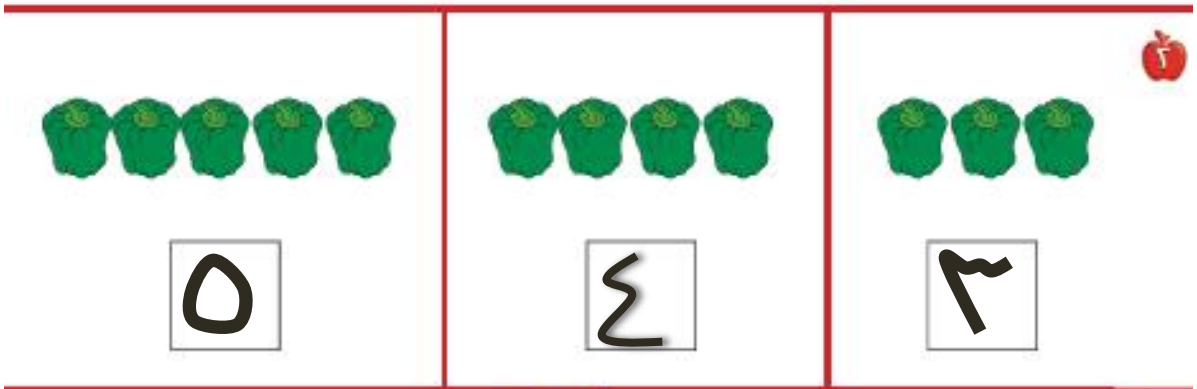
٢
٣
٤
٥

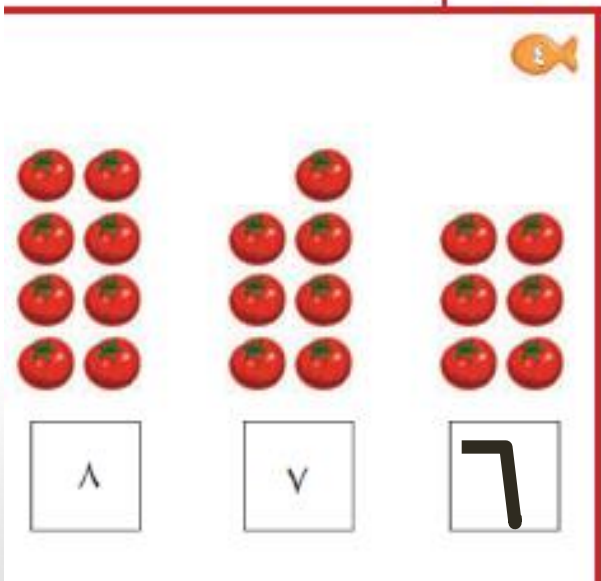
٤
٦
٧
٨

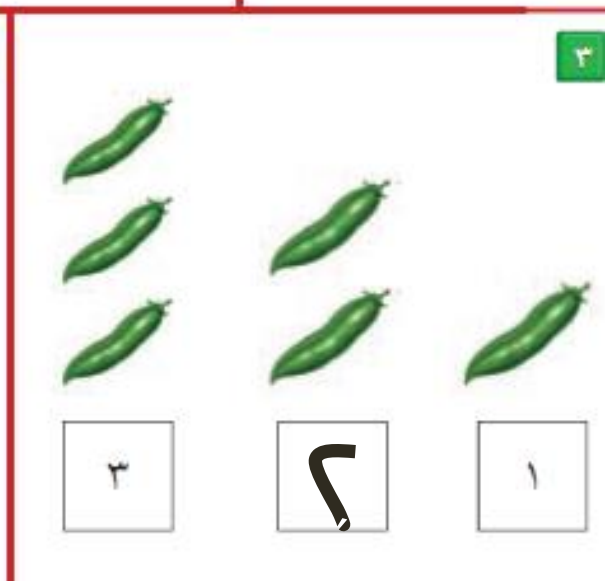
٣
١
٢
٣

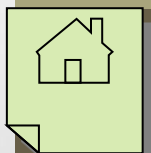

١ اَلْعَدَدانِ ١١ ، ١٢

١

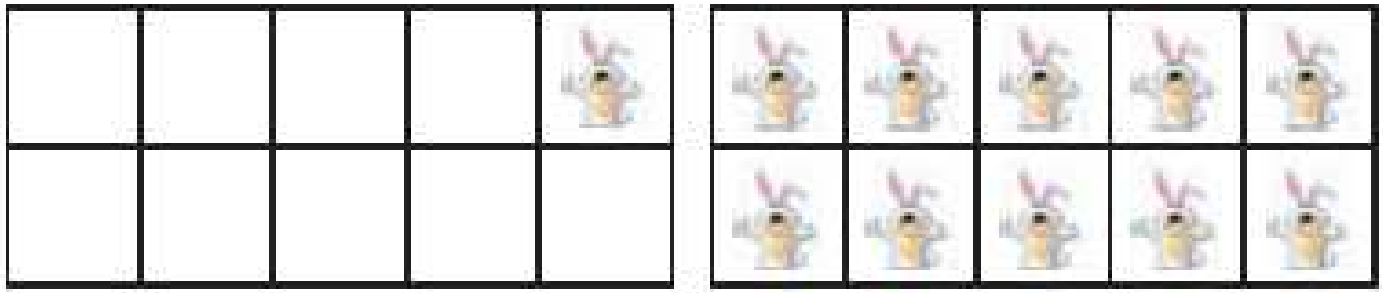

١١

٢

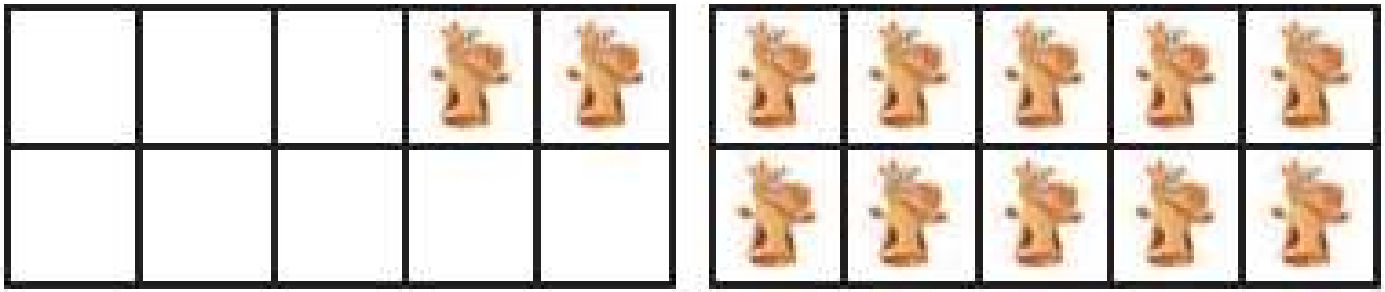

١٢

٣

١٢

٤

١١

٥

١١

٦

١٢

٢ الأَعْدادُ ١٣ ، ١٤ ، ١٥

١

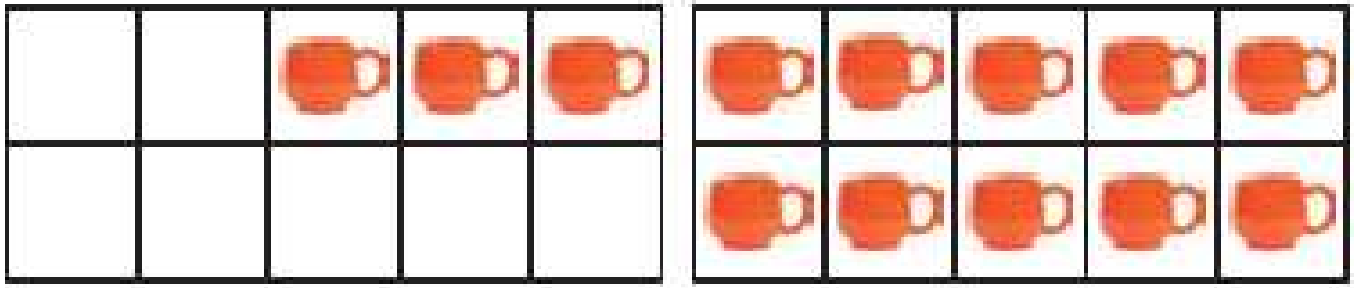

١٣

٢

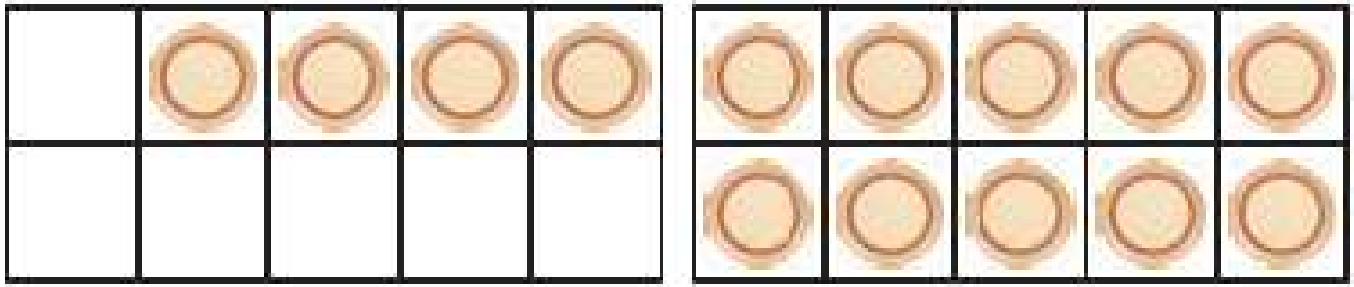

١٤

٣

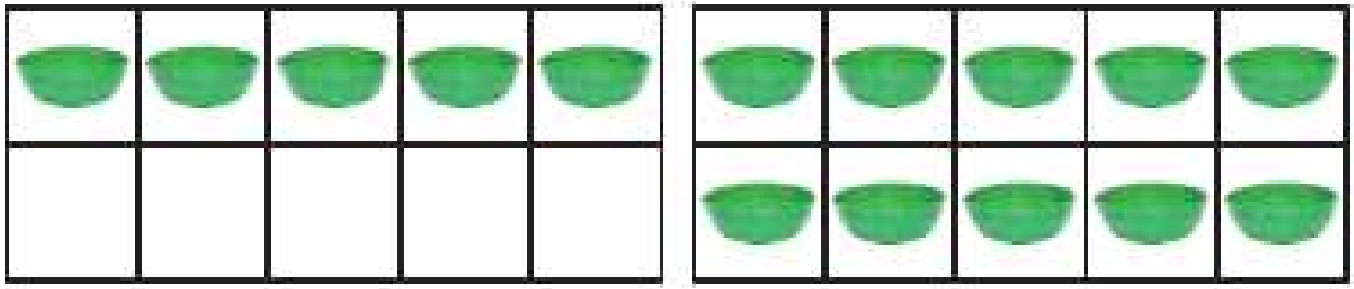

١٥

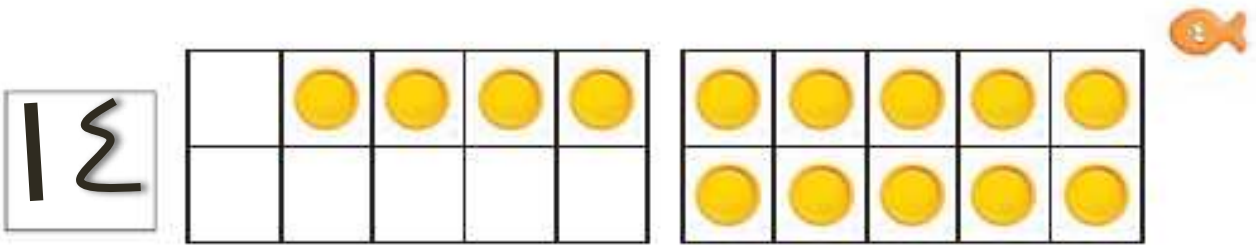
١٤

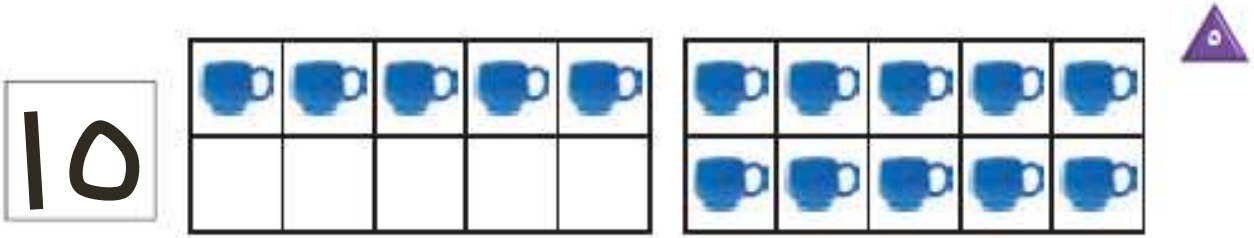
١٥

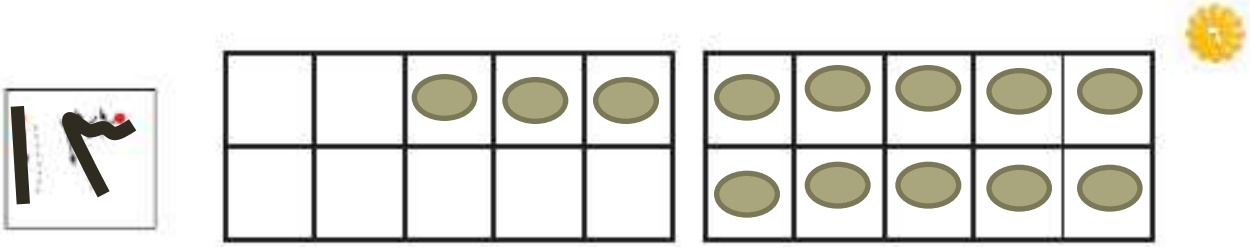
١٣

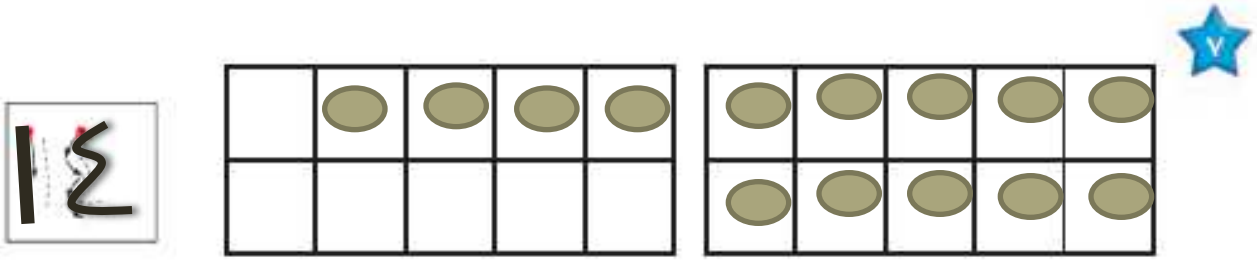
١٤

٣ اَلْعَدَدانِ ١٦ ، ١٧

١

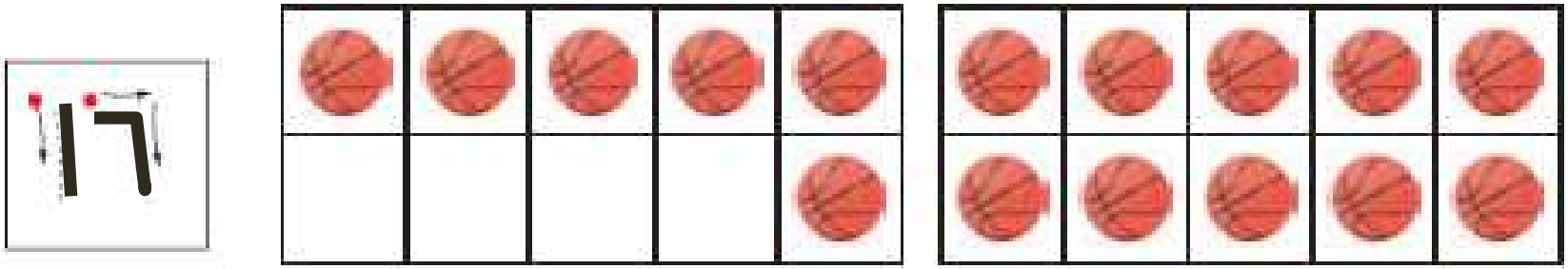

٢

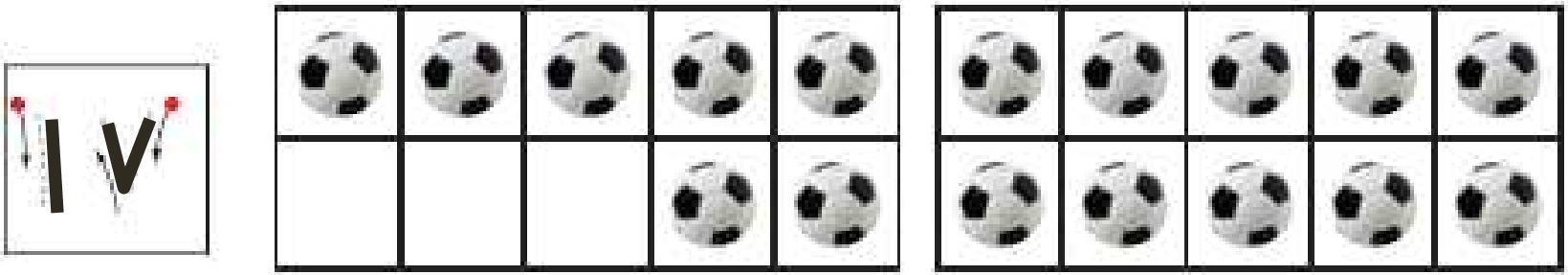

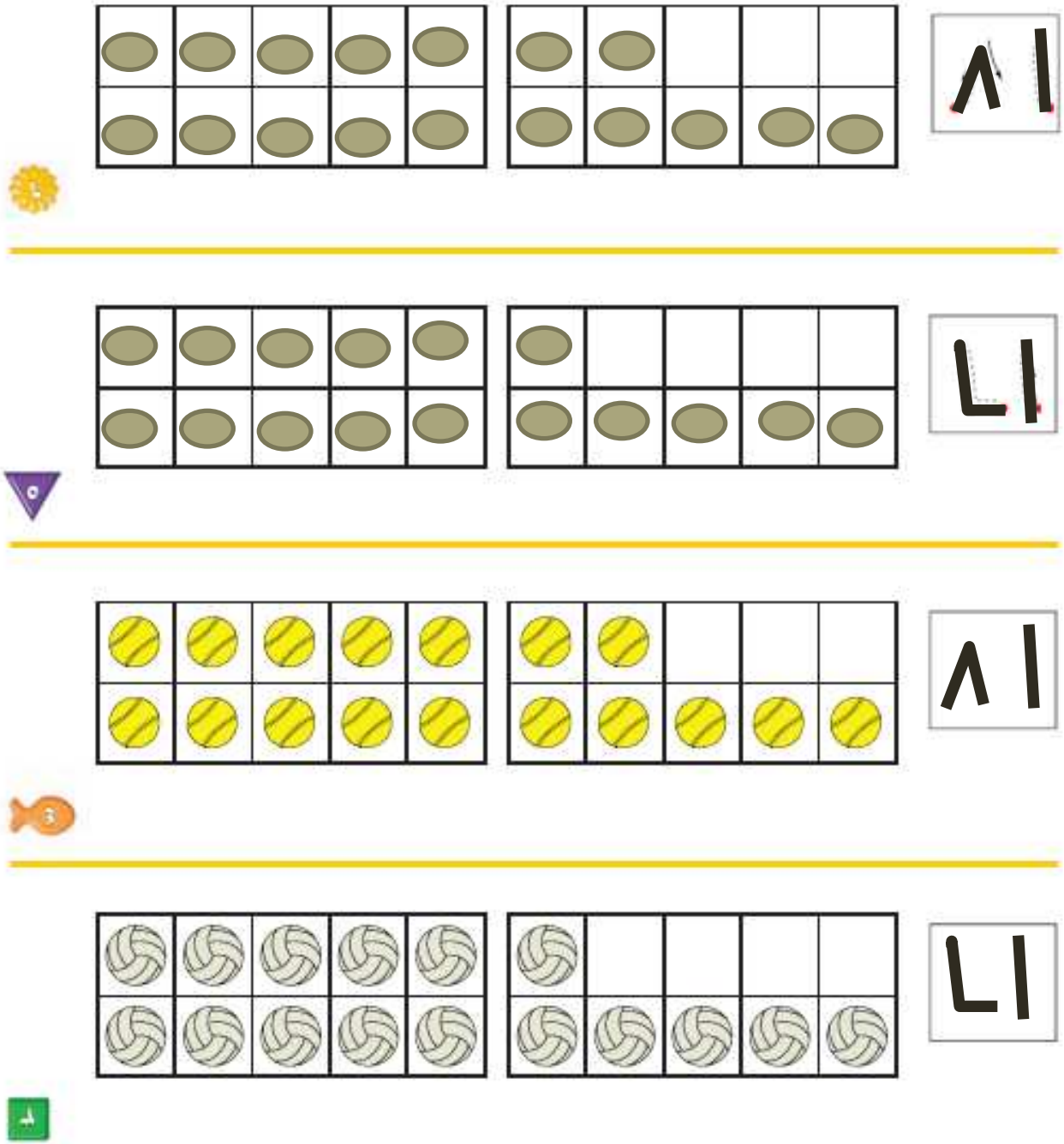

١

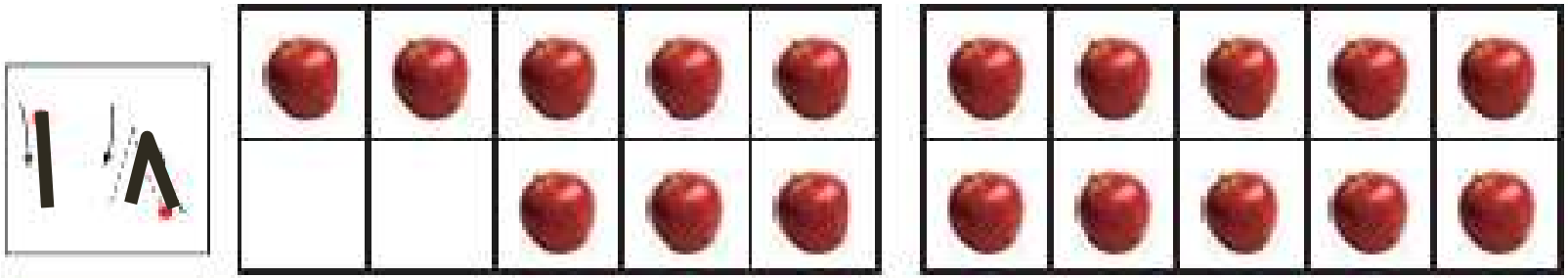

٢

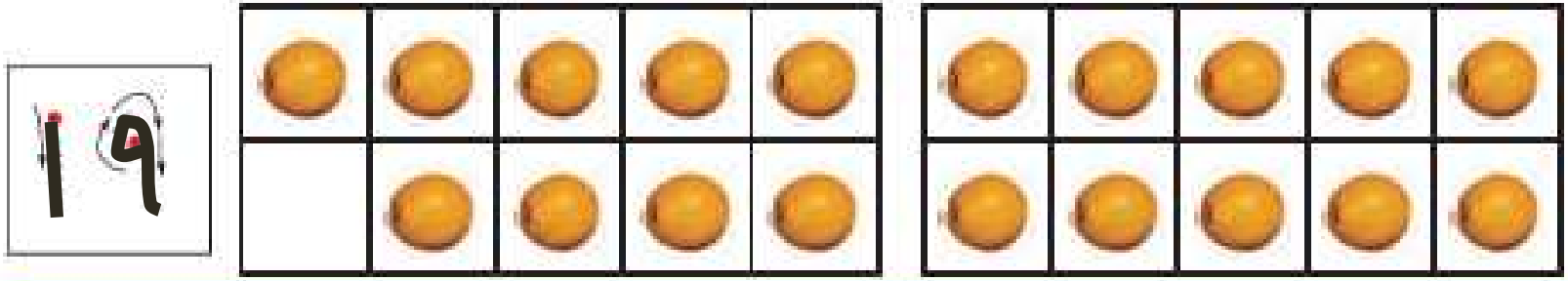

٣

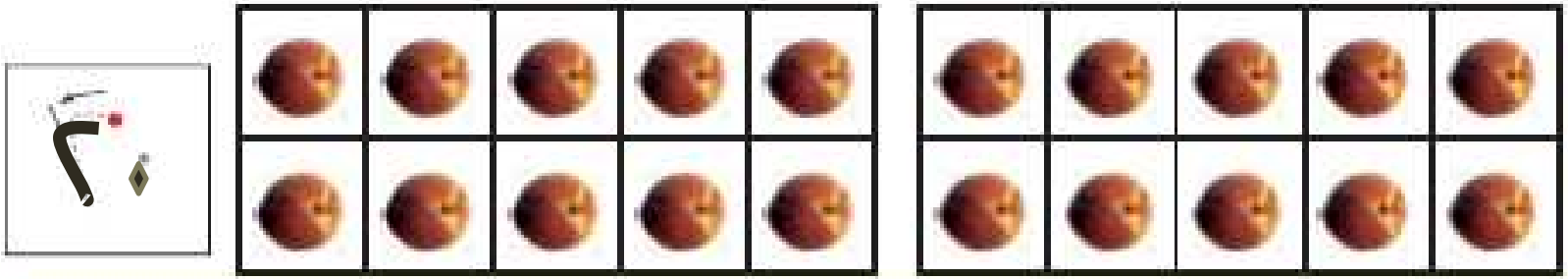

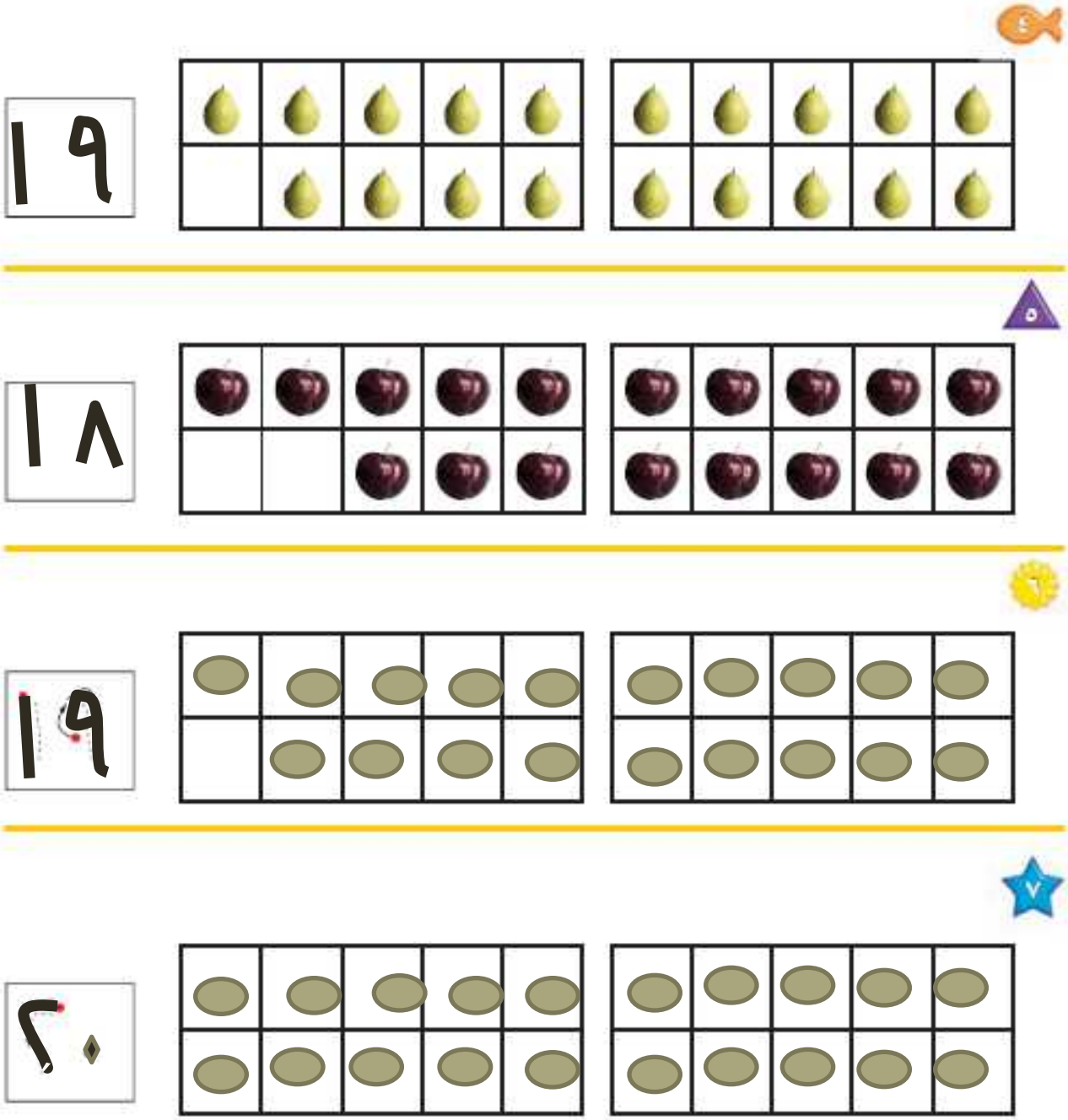
٤
١٩
٥
١٨
٦
١٩
٧
٢٠

٦ مُقارَنَةُ الأَعْدادِ حَتّى ٢٠

١

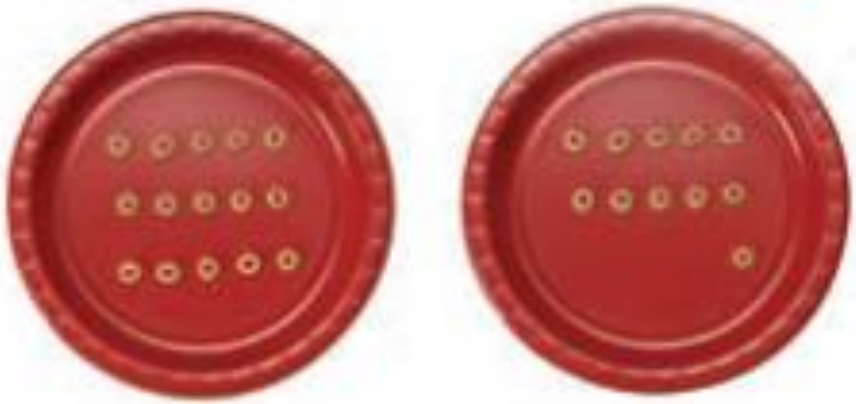

١١	~~١٥~~

٢

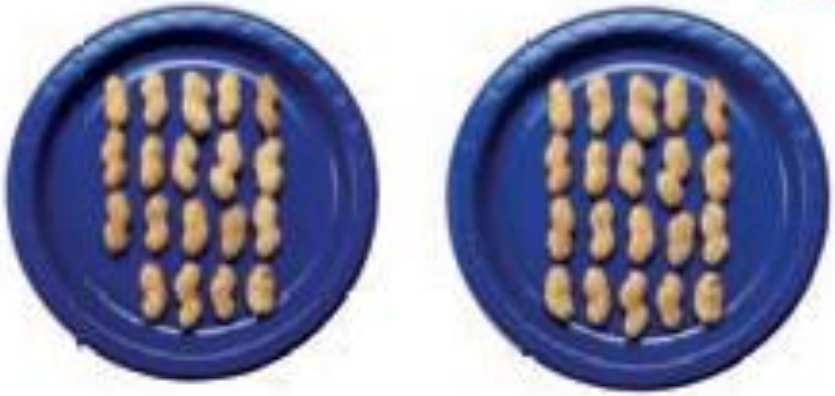

~~٢٠~~	١٩

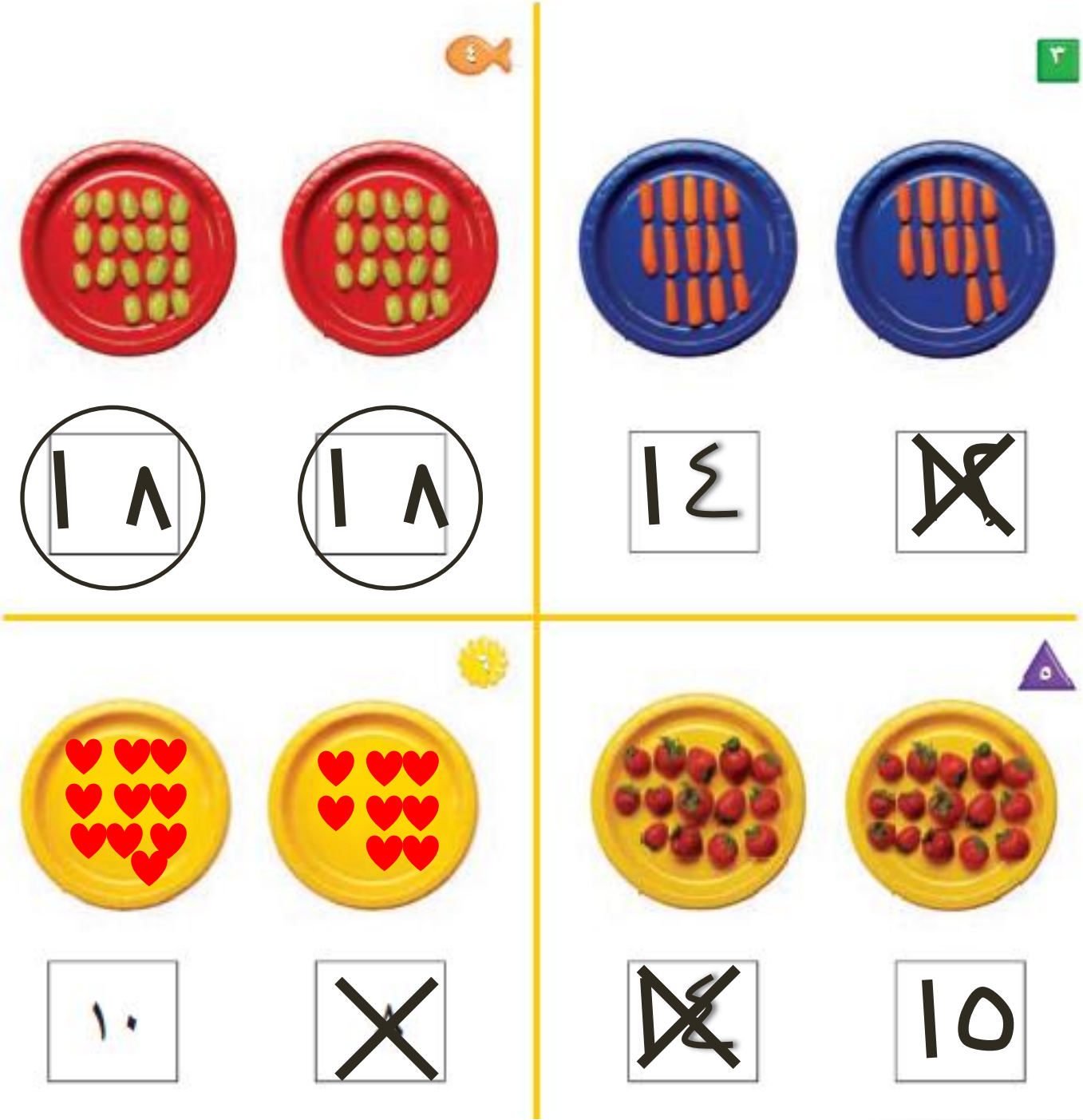
٣
١٤
٤
١٨
١٨
٥
١٥
٤
٤
٤
١٠

٧ تَرْتيبُ الأَعْدادِ حَتَّى ٢٠

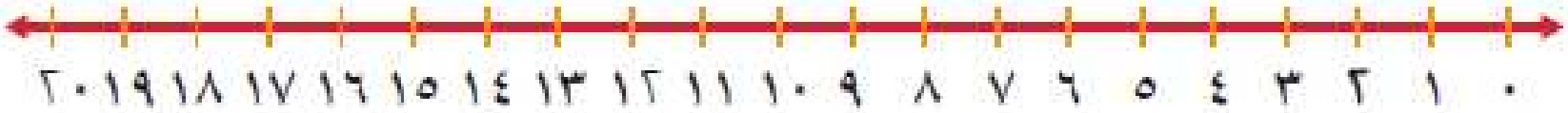

١

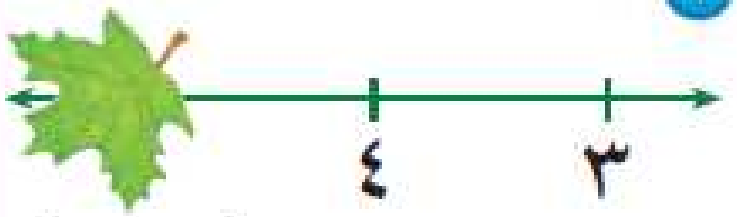

٥

٢

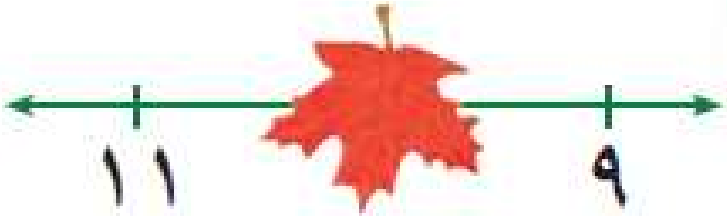

١٠

٣

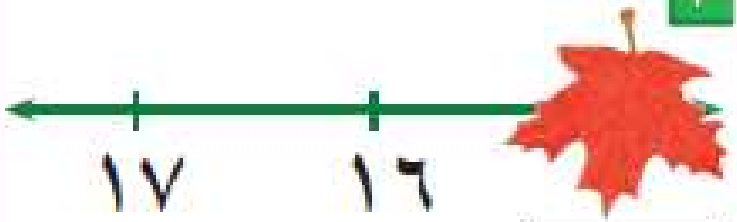

١٥

٤

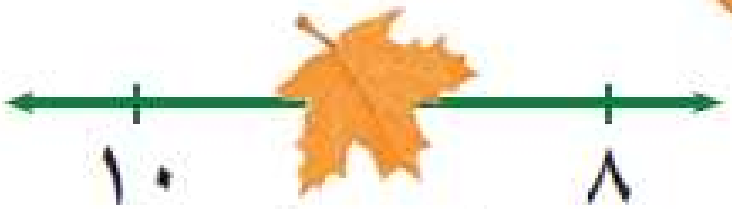

٩

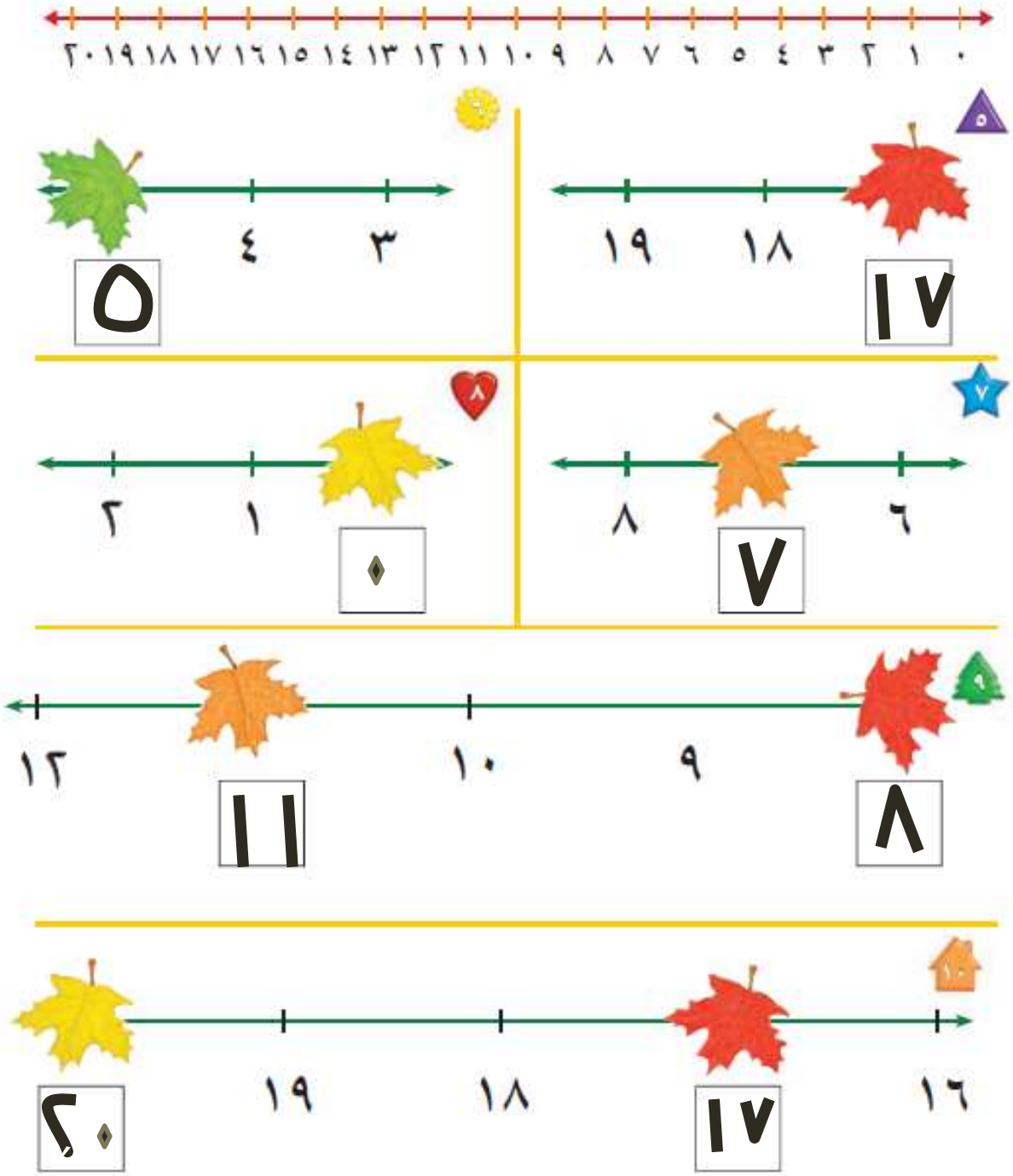
٠ ١ ٢ ٣ ٤ ٥ ٦ ٧ ٨ ٩ ١٠ ١١ ١٢ ١٣ ١٤ ١٥ ١٦ ١٧ ١٨ ١٩ ٢٠
٥
١٧
١٨
١٩
٦
٥
٣
٤
٧
٧
٦
٨
٨
٠
١
٢
٩
٨
٩
١٠
١١
١٢
١٠
١٧
١٦
١٨
١٩
٢٠

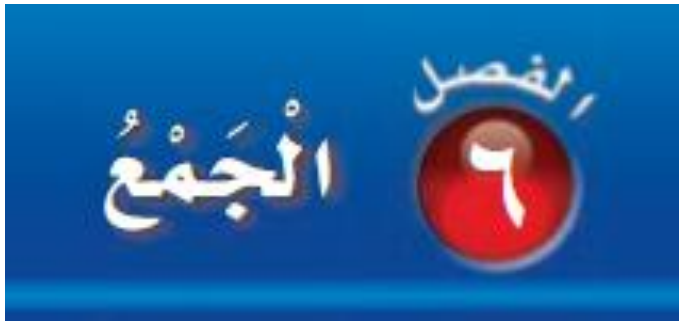
فصل
٦
الْجَمْعُ

التهيئة

١ قِصَصُ الْجَمْعِ

٢ تَمْثيلُ الْجَمْعِ

٣ جُمَلُ الْجَمْعِ

٤ الجَمْعُ إلى الصِّفْرِ

٥ أحَلّ المَسألة

٦ تَكْوِينُ الأَعْدادِ: ٤ ، ٥ ، ٦

٧ تَكْوِينُ الأَعْدَادِ: ٧ ، ٨ ، ٩

٨ تَكْوِينُ الأَعْدَادِ: ١٠ ، ١١ ، ١٢

٩ الْجَمْعُ الرَّأْسِيُّ

التهيئة

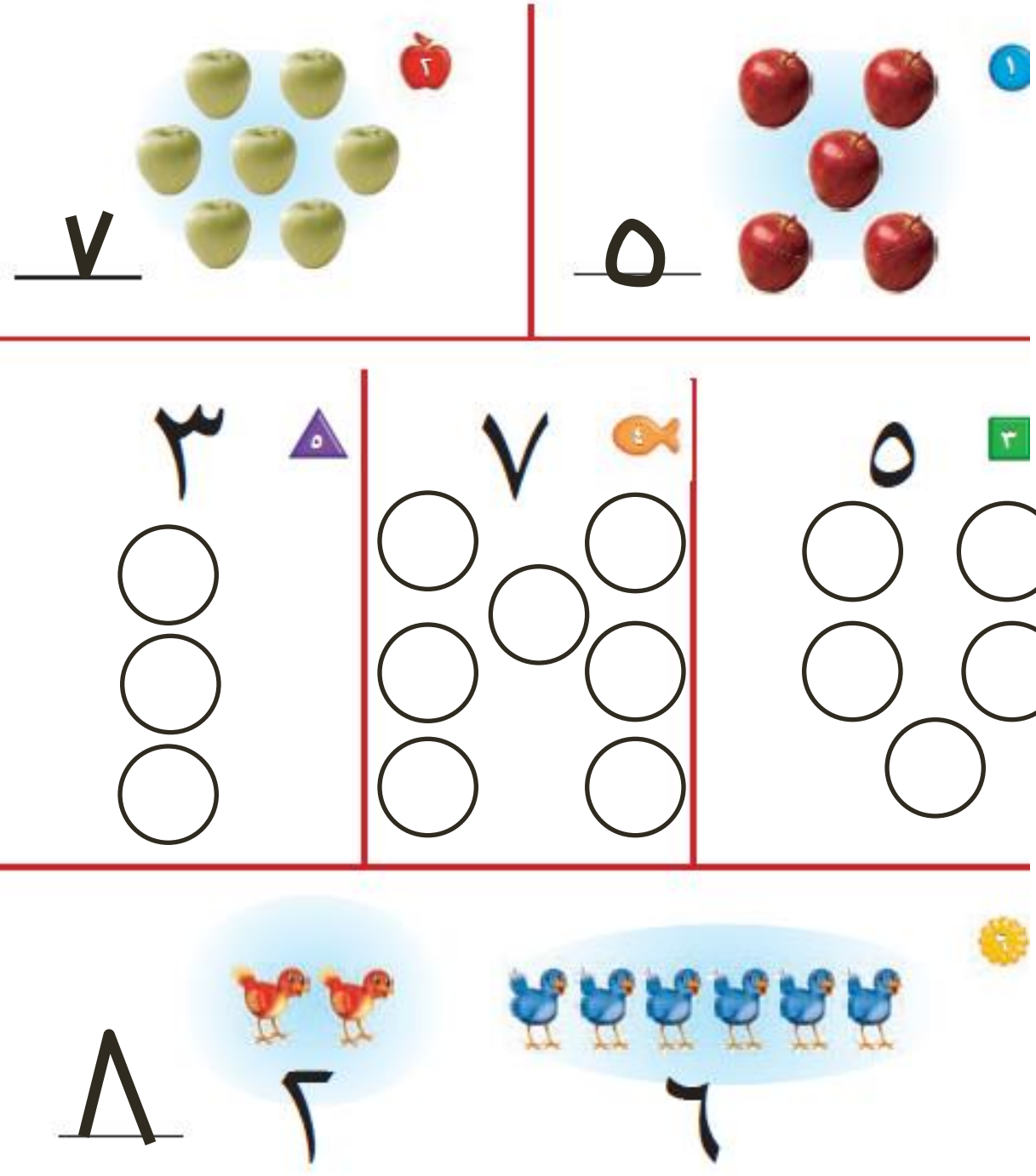

١ قِصَصُ الْجَمْعِ

١

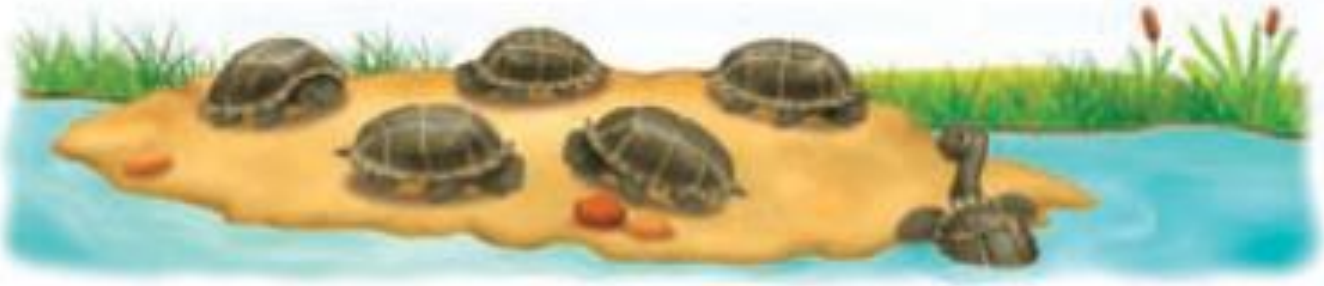

٥ سَلاحِفَ

٢

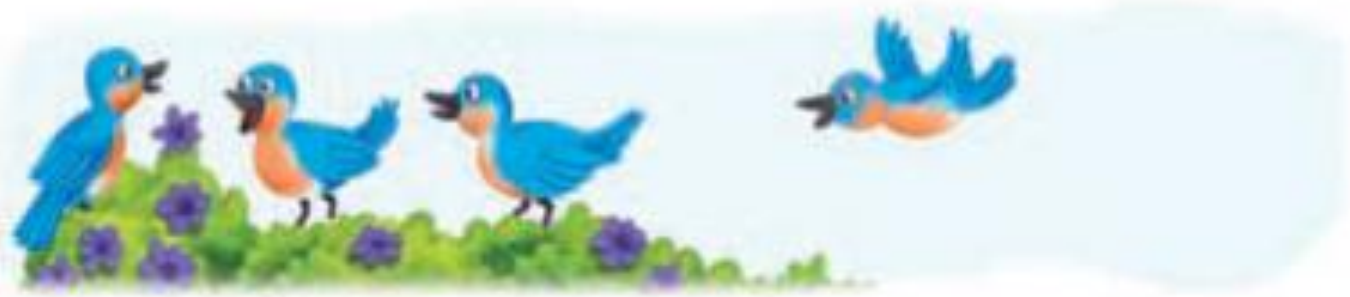

٤ عَصَافِير

٣

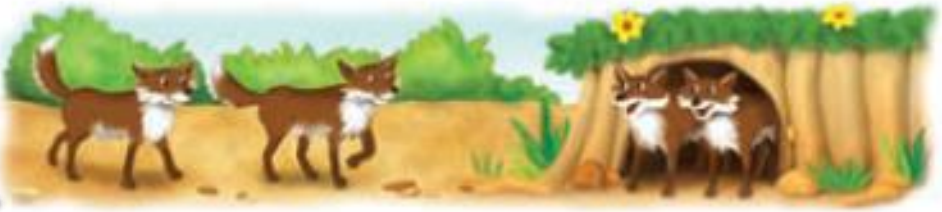

٤ ثَعالِبَ

٤

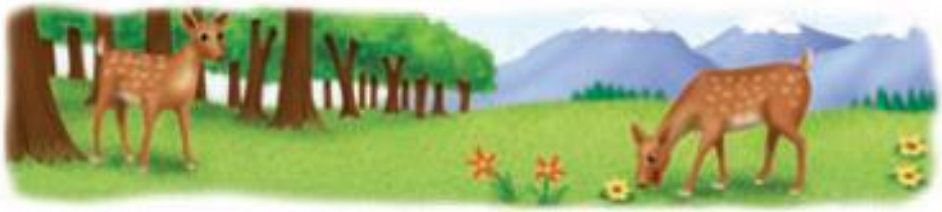

٢ غَزال

٥

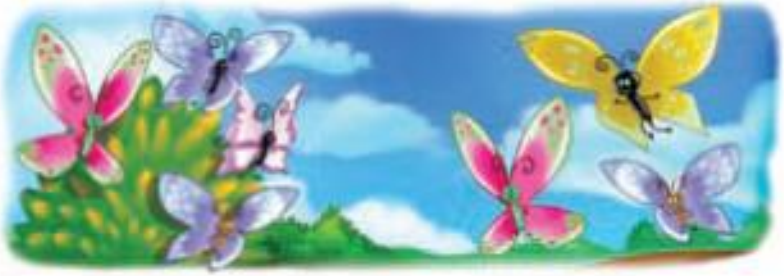

٧ فَراشَاتٍ

٢ تَمْثيلُ الْجَمْعِ

١

جُزْءٌ	جُزْءٌ
٢	١
الكُل	
٣	

٢

جُزْءٌ	جُزْءٌ
٥	٣
الكُل	
٨	

٣

جُزْءٌ	جُزْءٌ
٤	٣
الكُل	
٧	

٤

جُزْءٌ	جُزْءٌ
٢	٢
الكُل	
٤	

٥

جُزْءٌ	جُزْءٌ
٣	٢
الكُل	
٥	

٦

جُزْءٌ	جُزْءٌ
٤	٥
الكُل	
٩	

٧

جُزْءٌ	جُزْءٌ
٥	٢
الكُل	
٧	

٨

جُزْءٌ	جُزْءٌ
٥	٥
الكُل	
١٠	

٩

جُزْءٌ	جُزْءٌ
١	٣
الكُل	
٤	

١٠

جُزْءٌ	جُزْءٌ
٤	٢
الكُل	
٦	

١١

جُزْءٌ	جُزْءٌ
١	٢
الكُل	
٣	

١٢

جُزْءٌ	جُزْءٌ
٣	٣
الكُل	
٦	

٣ جُمَلُ الْجَمْعِ

١

٢ + ٢ = ٤

٢

٦ + ١ = ٧

٣

٣ + ٣ = ٦

٤

١ + ٥ = ٦

٥

١ + ٢ = ٣

٦

٢ + ٥ = ٧

٧

٣ + ٣ = ٦

٨

٤ + ٢ = ٦

٩

١ + ١ = ٢

١٠

٢ + ٣ = ٥

٤ الجَمْعُ إلى الصِّفْرِ

١

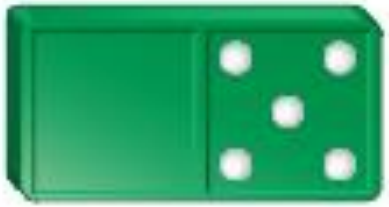

٥ + ٠ = ٥

٢

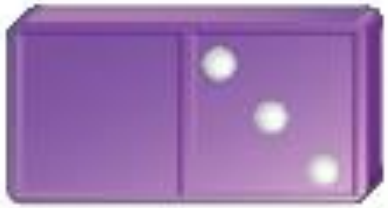

٣ + ٠ = ٣

٣

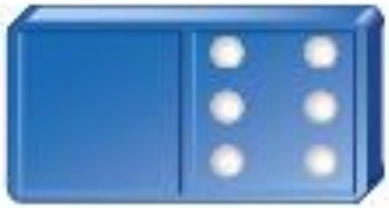

٦ + ٠ = ٦

٤

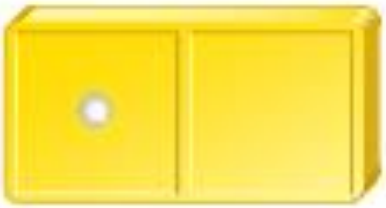

٠ + ١ = ١

٥ ٨ + ٠ = ٨

٦ ٠ + ٧ = ٧

٧ ٢ + ٠ = ٢

٨ ٠ + ٣ = ٣

٩ ٧ + ٠ = ٧

١٠ ٠ + ٨ = ٨

١١ ٤ + ٢ = ٦

١٢ ٣ + ١ = ٤

١٣ ١ + ٢ = ٣

١٤ ٠ + ٣ = ٣

١٥ ٢ + ٢ = ٤

١٦ ٠ + ٥ = ٥

٥

أحلُّ المسألة

أُمَثِّلُهـا

١

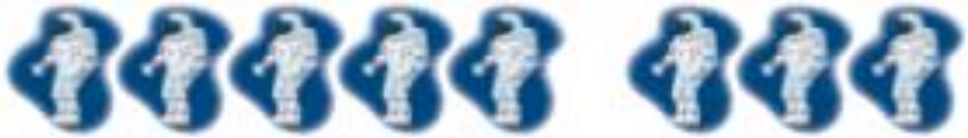

٣ + ٥ = ٨

٢

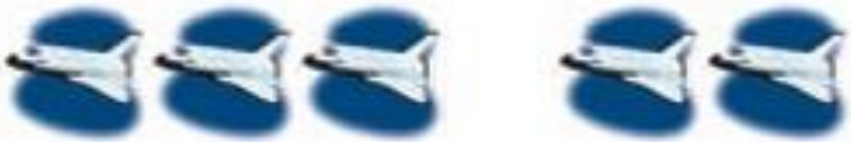

٢ + ٣ = ٥

٣

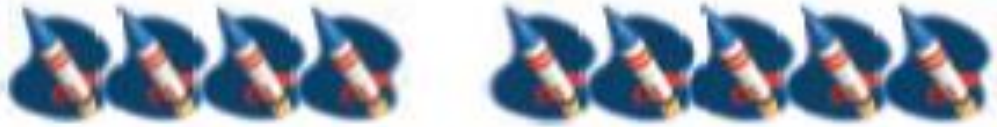

٥ + ٤ = ٩

٤

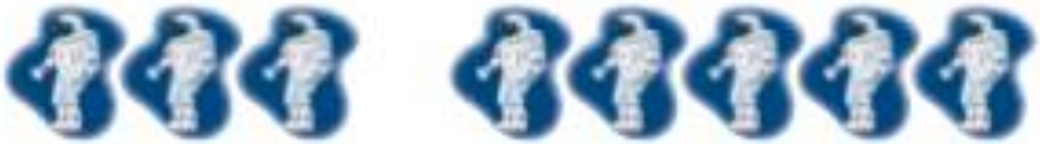

٥ + ٣ = ٨

٥

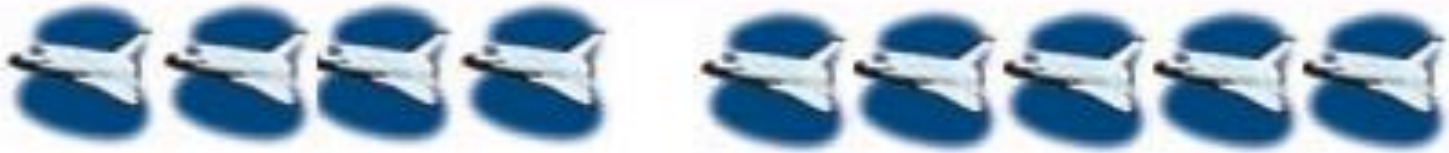

٥ + ٤ = ٩

٦

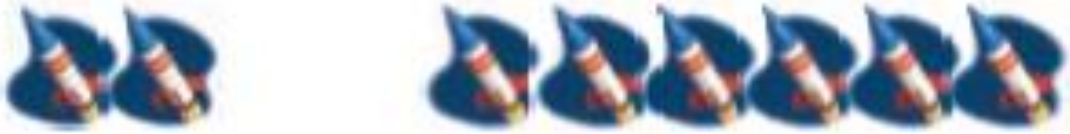

٦ + ٢ = ٨

تَكْوِينُ الْعَدَد ٤

	زائِد		يُساوِي		النّاتِج	
١	+	٣	=	٤		١
٢	+	٢	=	٤		٢
٠	+	٤	=	٤		٣

تَكْوِينُ الْعَدَد ٥

	زائِد		يُساوِي		النّاتِج
٤	٢	+	٣	=	٥
٥	١	+	٤	=	٥
٦	٤	+	١	=	٥

تَكْوِينُ الْعَدَد ٦

	زائِد		يُساوِي		النّاتِج
٧	٢	+	٤	=	٦
٨	١	+	٥	=	٦
٩	٣	+	٣	=	٦

٧ تَكْوِينُ الأَعْدَادِ: ٧، ٨، ٩

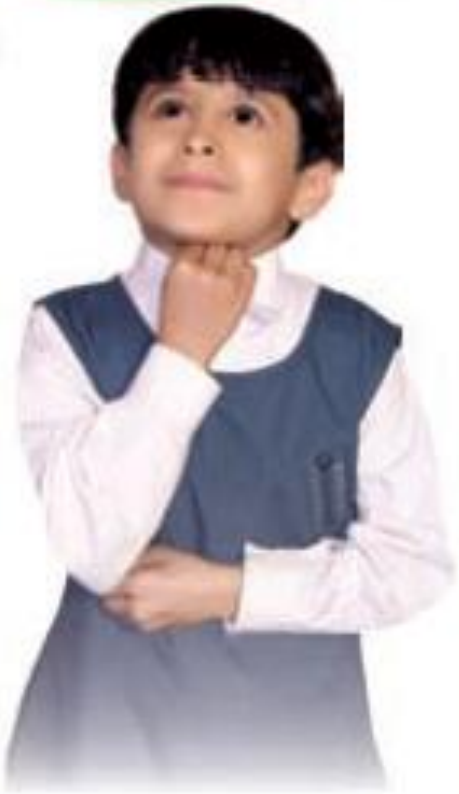

٠ + ٧ = ٧
١ + ٦ = ٧
...
...

تَكْوِينُ الْعَدَد ٧

	زائِد		يُسَاوِي	النّاتج
١	٠	+	٧	=	٧
٢	١	+	٦	=	٧
٣	٢	+	٥	=	٧
٤	٣	+	٤	=	٧
٥	٤	+	٣	=	٧

تَكْوِينُ الْعَدَد ٨

	زائد		يُساوي	الناتج
٦	٠	+	٨	= ٨
٧	١	+	٧	= ٨
٨	٢	+	٦	= ٨
٩	٣	+	٥	= ٨
١٠	٤	+	٤	= ٨
١١	٥	+	٣	= ٨
١٢	٦	+	٢	= ٨

تَكْوِينُ الْعَدَد ٩

	زائد		يُساوي	الناتج
١٣	٠	+	٩	= ٩
١٤	١	+	٨	= ٩
١٥	٢	+	٧	= ٩
١٦	٣	+	٦	= ٩
١٧	٤	+	٥	= ٩
١٨	٥	+	٤	= ٩
١٩	٦	+	٣	= ٩

٨ تَكْوِينُ الأَعْدَادِ: ١٠، ١١، ١٢

١

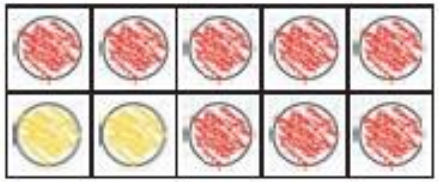

٨ + ٢ = ١٠

٢

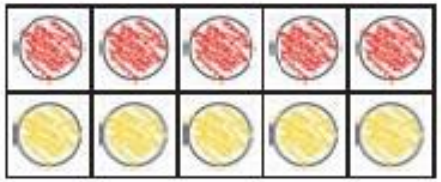

٥ + ٥ = ١٠

٣

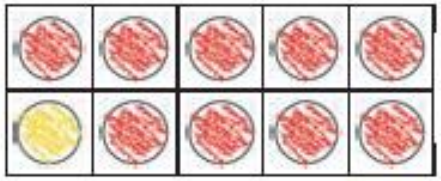

٩ + ٢ = ١١

٤

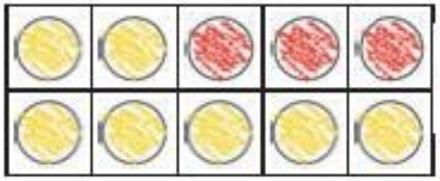

٣ + ٨ = ١١

٥

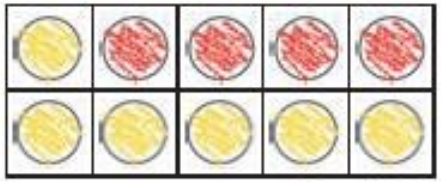

٤ + ٨ = ١٢

٦

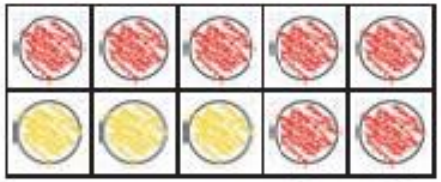

٧ + ٥ = ١٢

٧

٤ + ٧ = ١٠

٨

٥ + ٦ = ١١

٩

٦ + ٦ = ١٢

١٠

٥ + ٥ = ١١

١١

٧ + ٤ = ١١

١٢

٧ + ٥ = ١٢

١٣

٥ + ٦ = ١١

١٤

٨ + ٤ = ١٢

٩ الْجَمْعُ الرَّأْسِيُّ

١

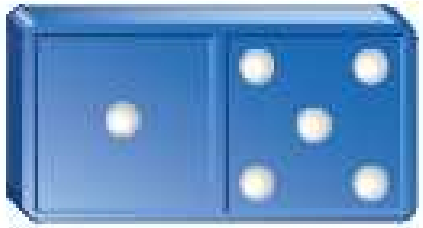

٥ + ١ = ٦

٢

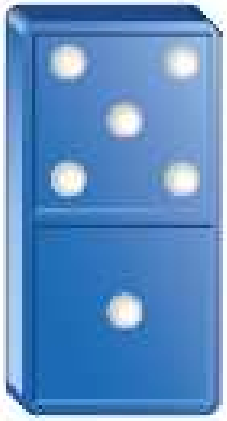

$$\begin{array}{r} ٥ \\ + \; ١ \\ \hline ٦ \end{array}$$

٣

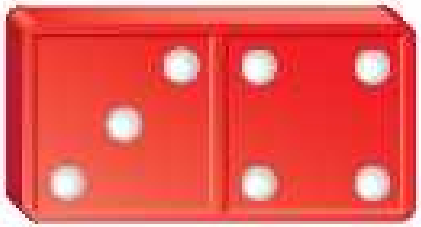

٤ + ٣ = ٧

٤

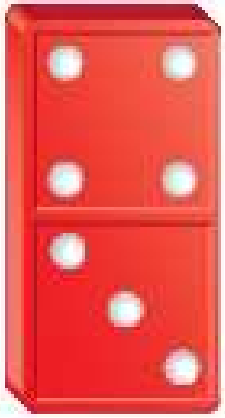

$$\begin{array}{r} ٤ \\ + \; ٣ \\ \hline ٧ \end{array}$$

٥

٦ + ١ = ٧

٦

+ ١

٧

٧

٥ + ٣ = ٨

٨

٥

+ ٣

٨

٩

٢ + ٤ = ٦

١٠

٢

+ ٤

٦