تم تحميل هذا الملف من موقع المناهج البحرينية

المناهج البحرينية
almanahj.com/bh

*للحصول على أوراق عمل لجميع الصفوف وجميع المواد اضغط هنا

https://almanahj.com/bh

* للحصول على أوراق عمل لجميع مواد الصف الأول اضغط هنا

https://almanahj.com/bh/1

* للحصول على جميع أوراق الصف الأول في مادة اجتماعيات ولجميع الفصول, اضغط هنا

https://almanahj.com/bh/1social

* للحصول على أوراق عمل لجميع مواد الصف الأول في مادة اجتماعيات الخاصة بـ الفصل الثاني اضغط هنا

https://almanahj.com/bh/1social2

* لتحميل كتب جميع المواد في جميع الفصول للـ الصف الأول اضغط هنا

https://almanahj.com/bh/grade1

للتحدث إلى بوت على تلغرام: اضغط هنا

https://t.me/omcourse_bot

alManahj.com/bh

KINGDOM OF BAHRAIN
Ministry of Education

مملكة البحرين
وزارة التربية والتعليم

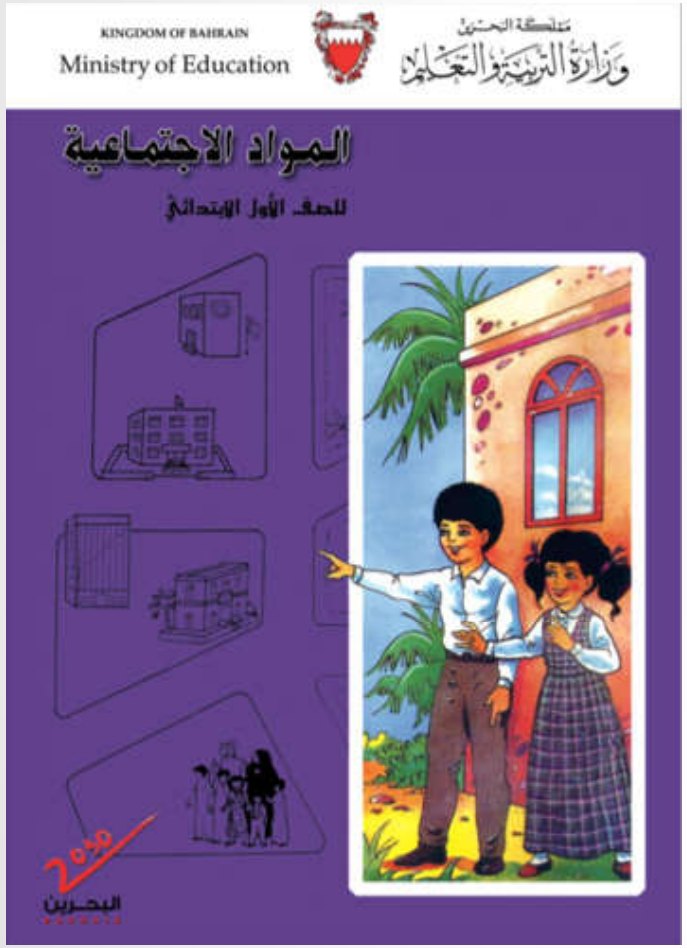

الصف الأول الابتدائي

المواد الاجتماعية

الدرس الحادي عشر (صفحة 78)

الحَيُّ الَّذِي يَعيشُ فيهِ حامِد وَسُعاد

alManahj.com/bh

أهداف الدرس

2- يرسم خطاً يبين فيه كيفية الوصول إلى موقع معين على المخطط

1- التعرف على الحي الذي يعيش فيه حامد وسعاد

alManahj.com/bh

في مَدينَةِ المَنامَة

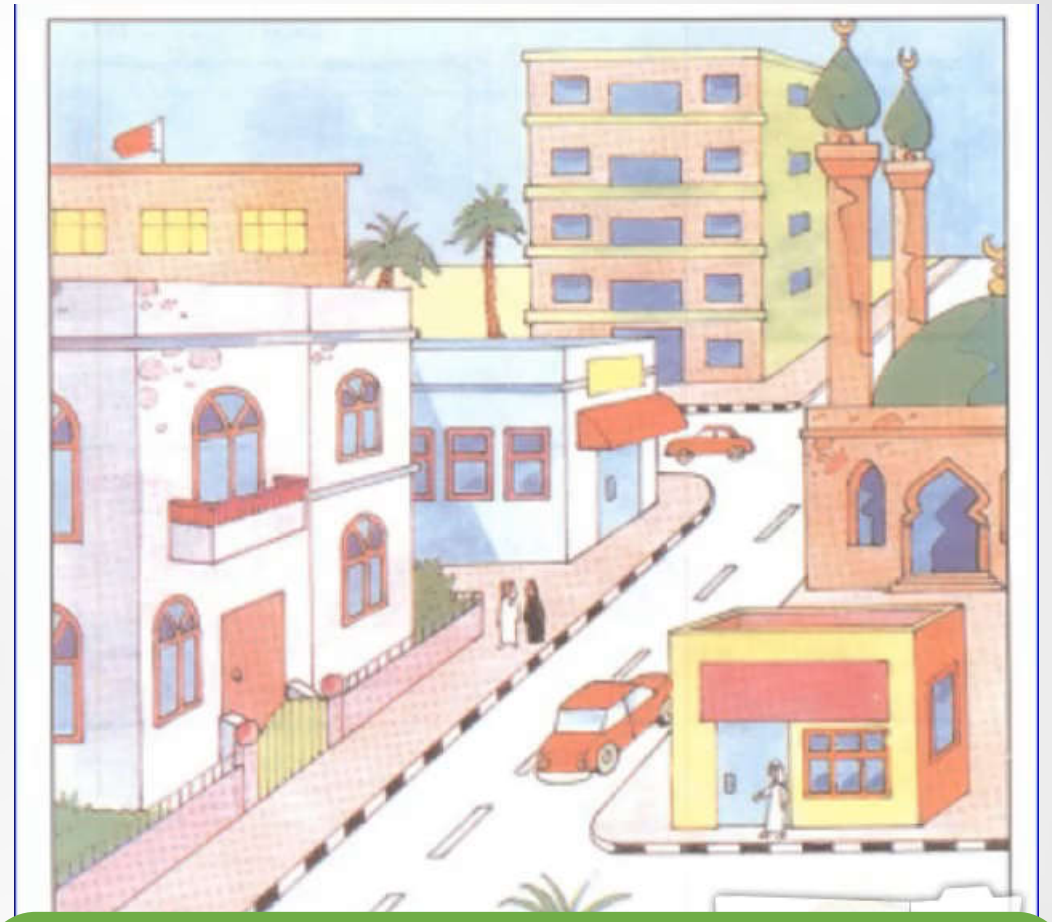

هَذا هوَ الحَيُّ الَّذي يَعيشُ فيهِ حامِدُ

alManahj.com/bh

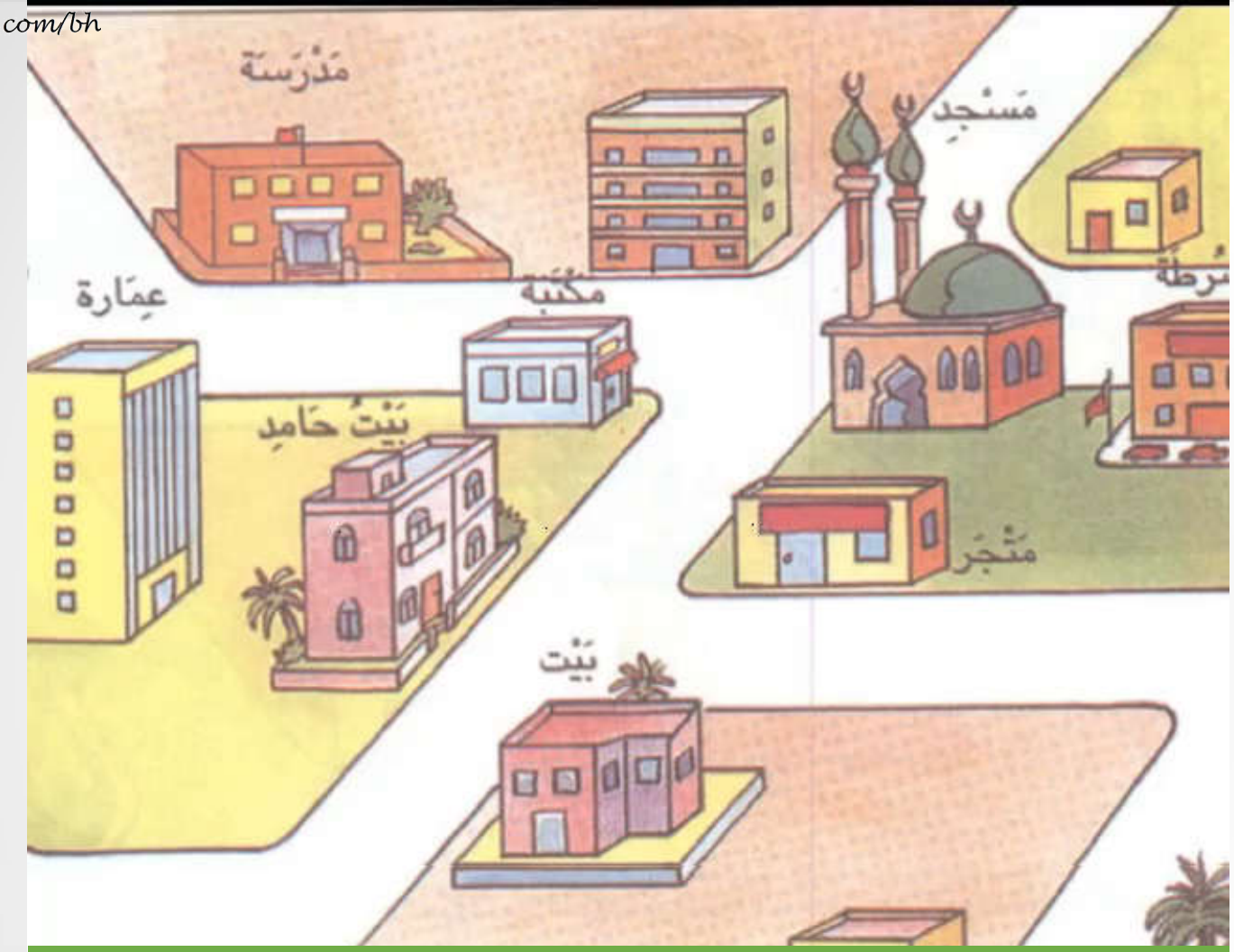

هَذا الرَّسْم هُوَ مُخَطَّطٌ لِلْحَيّ الَّذِي يَعيشُ فيهِ حامِد

المُخَطَّطُ رَسْمٌ يُظْهِرُ الأَشْياءَ كَما تَبْدو مِنَ الأعْلى

alManahj.com/bh

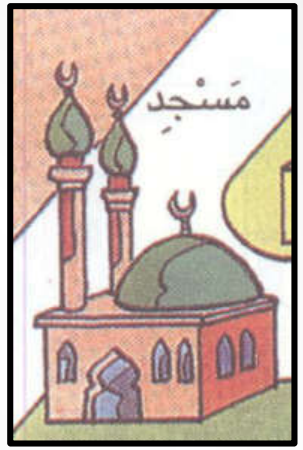

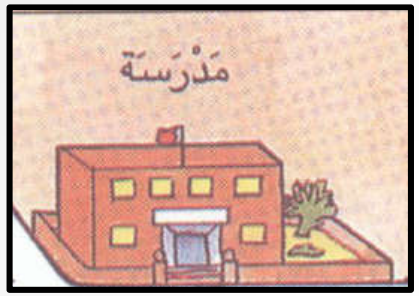

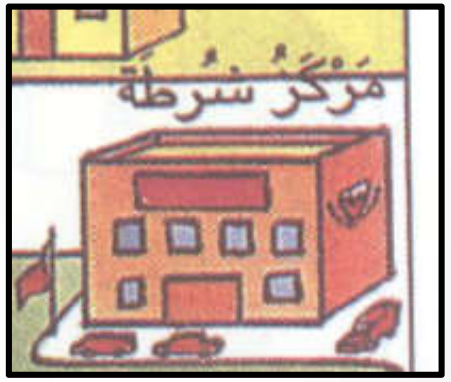

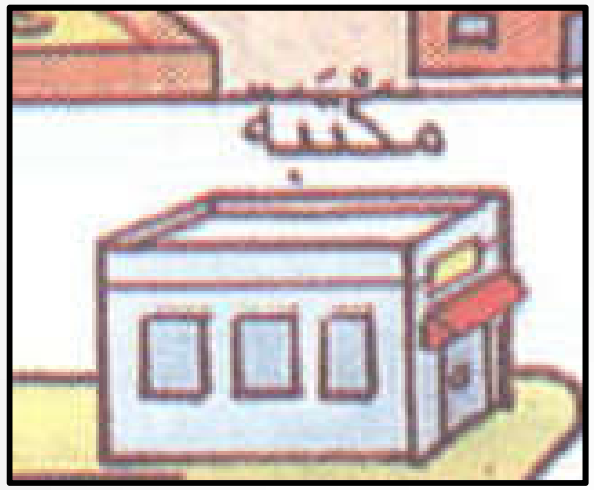

alManahj.com/bh

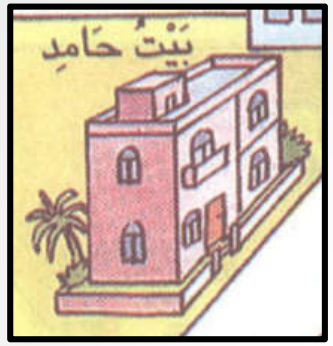

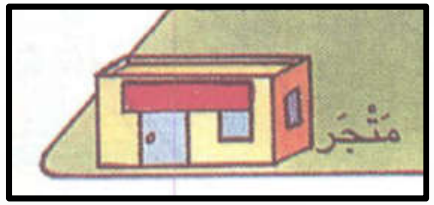

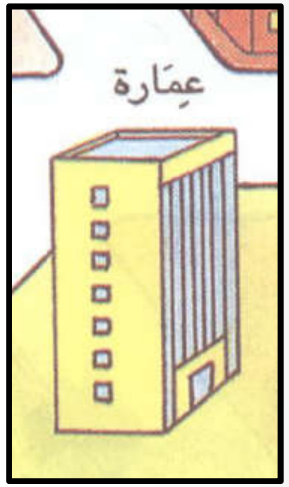

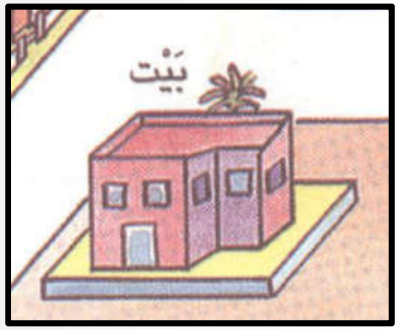

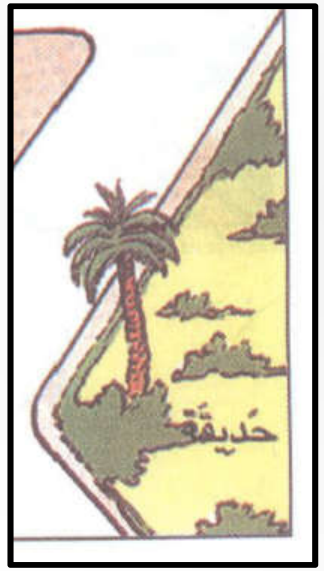

alManahj.com/bh

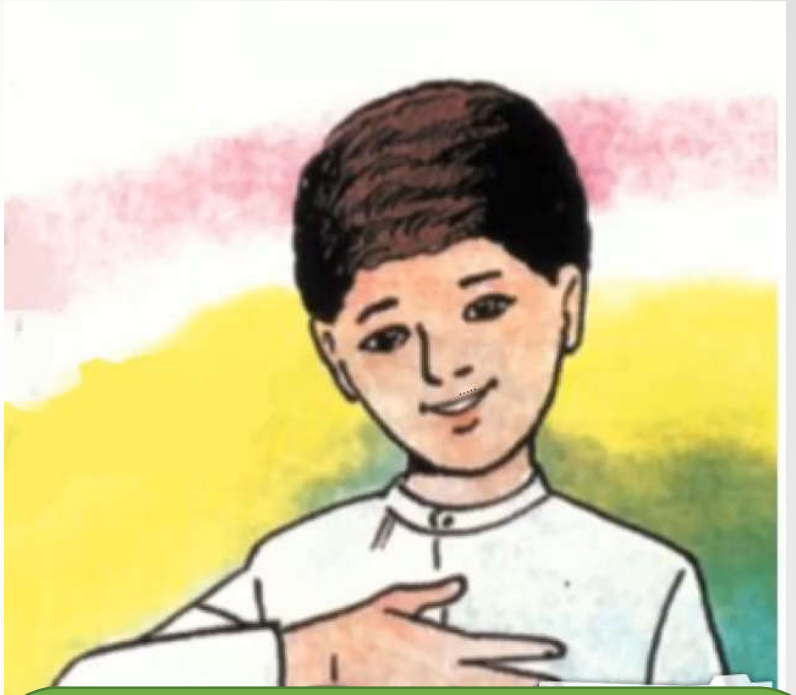

للتَعَرُفِ عَلى مُخَطَّطُ
الْحَيّ الَّذِي أَعيشُ فيهِ

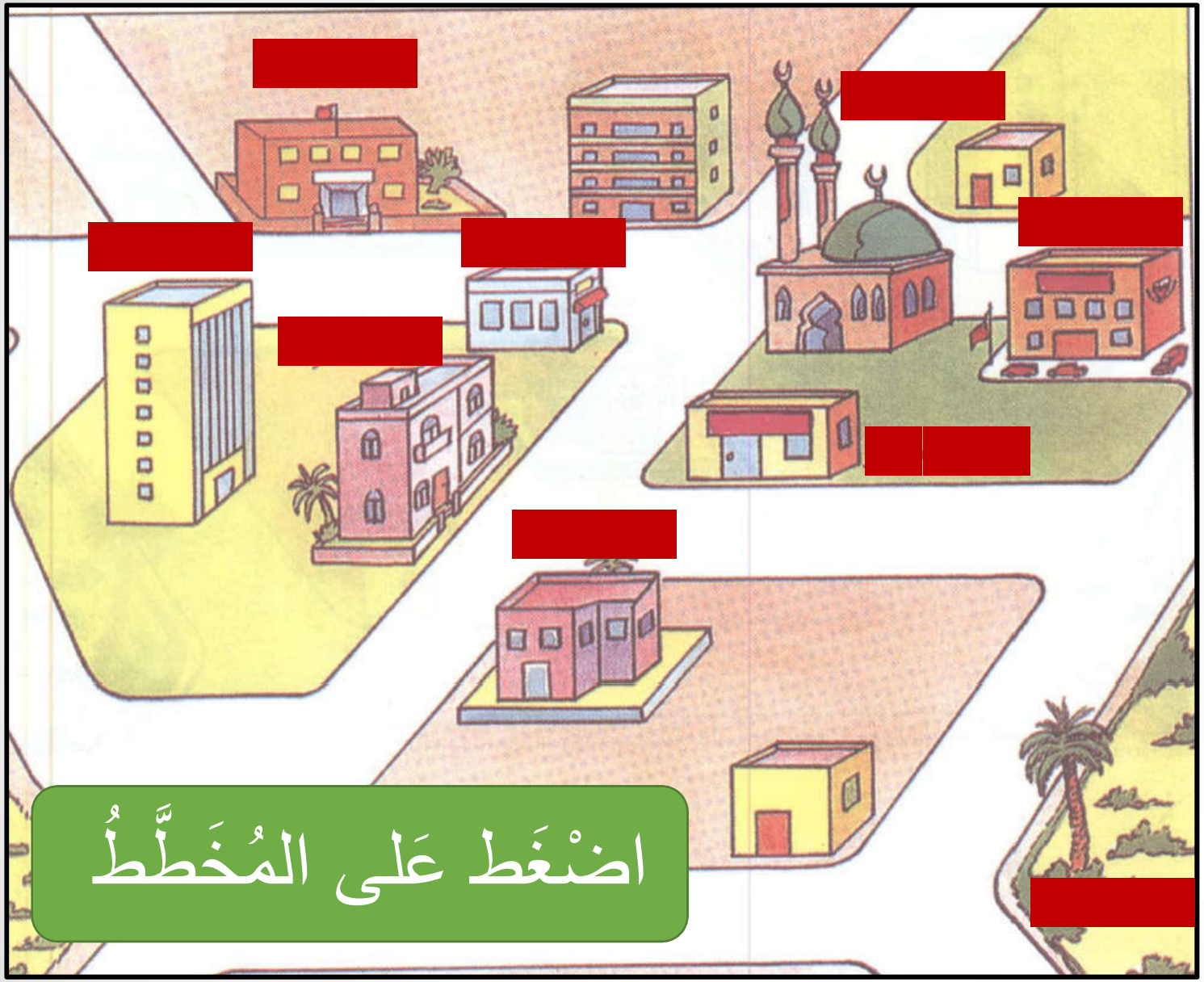

اضْغَط عَلى المُخَطَّطُ

alManahj.com/bh

نشاط رقم (1)

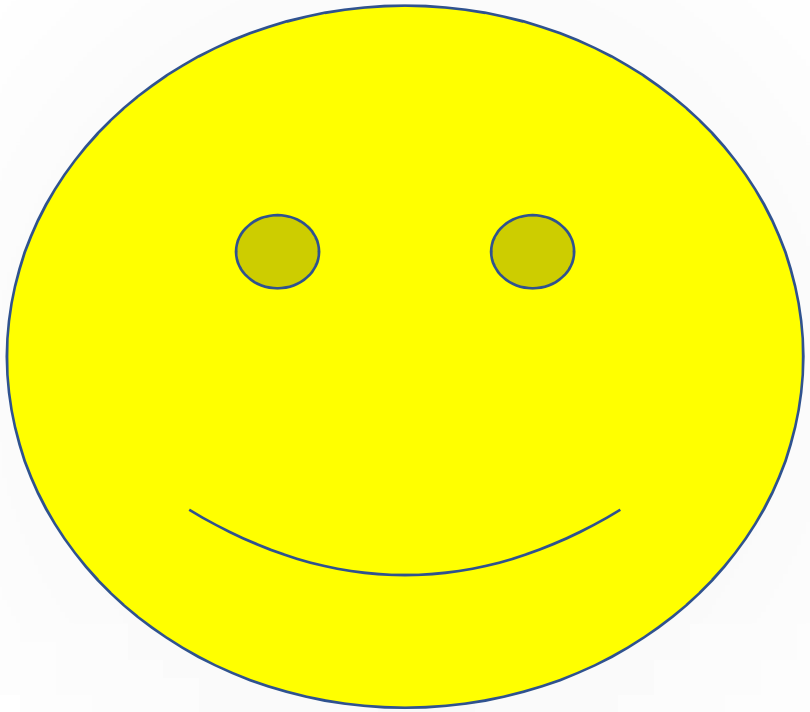

اختر

الحَيُّ الَّذي يَعيشُ فيهِ حامِدُ وَسُعاد يَقَع في:

مَدينَة حَمَد

مَدينَة المَنامَة

مَدينَة عيسى

alManahj.com/bh

أحسنت .. إجابة صحيحة

الانتقال إلى النشاط الثاني

alManahj.com/bh

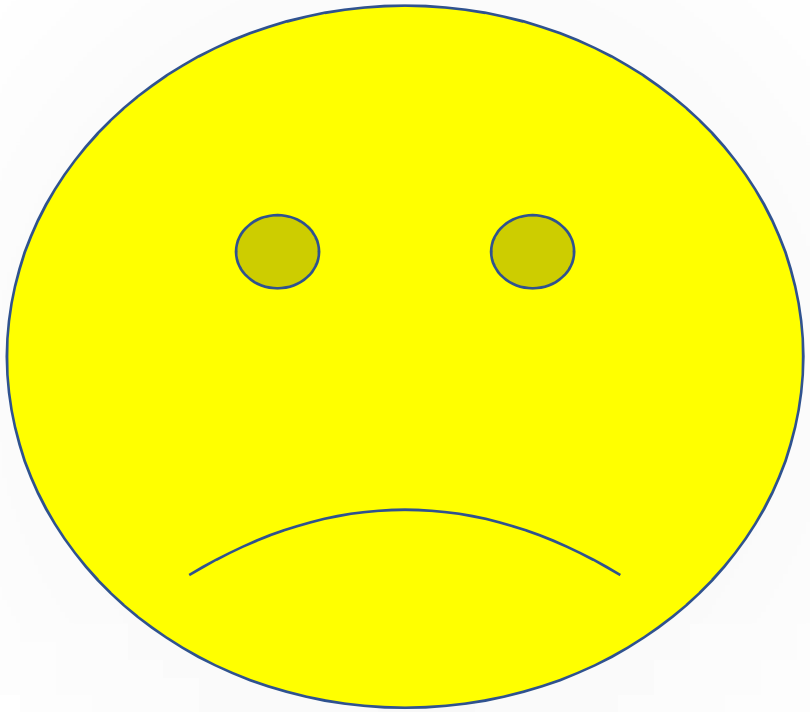

حاول مرة أخرى

رجوع

alManahj.com/bh

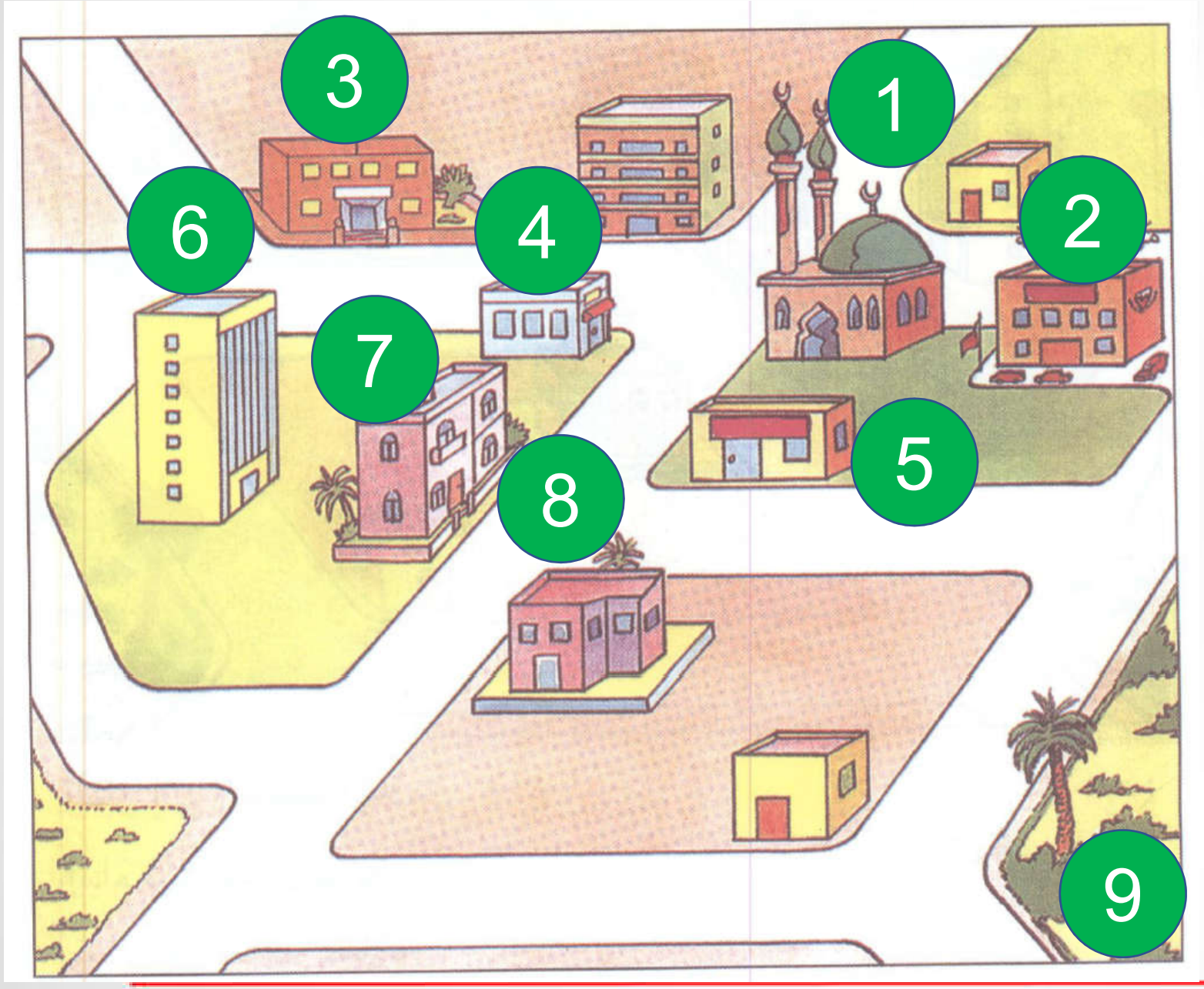

نشاط رقم (2)

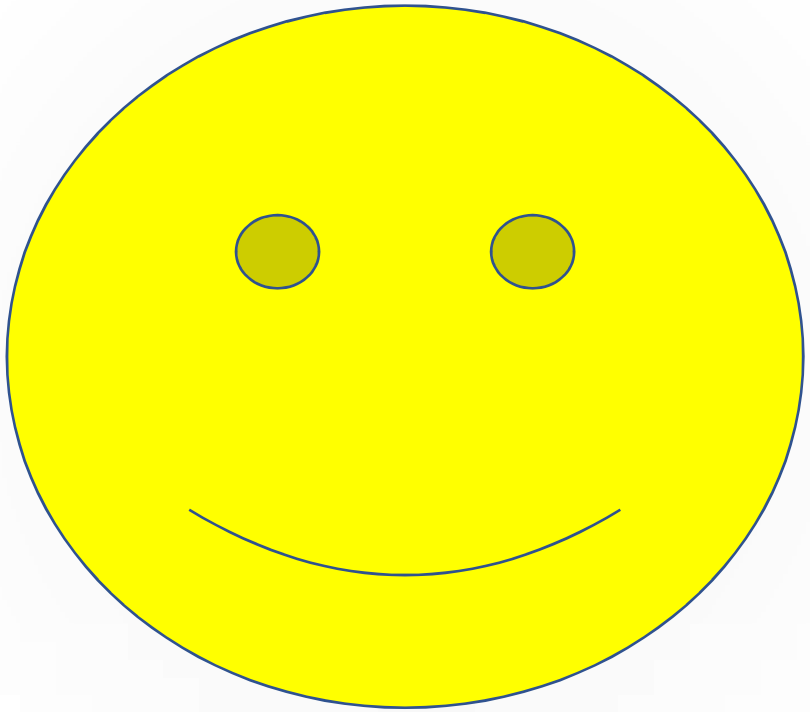

اختار الرقم المناسب

للمسجد

1 3 6

alManahj.com/bh

أحسنت .. إجابة صحيحة

الانتقال إلى النشاط التالي

alManahj.com/bh

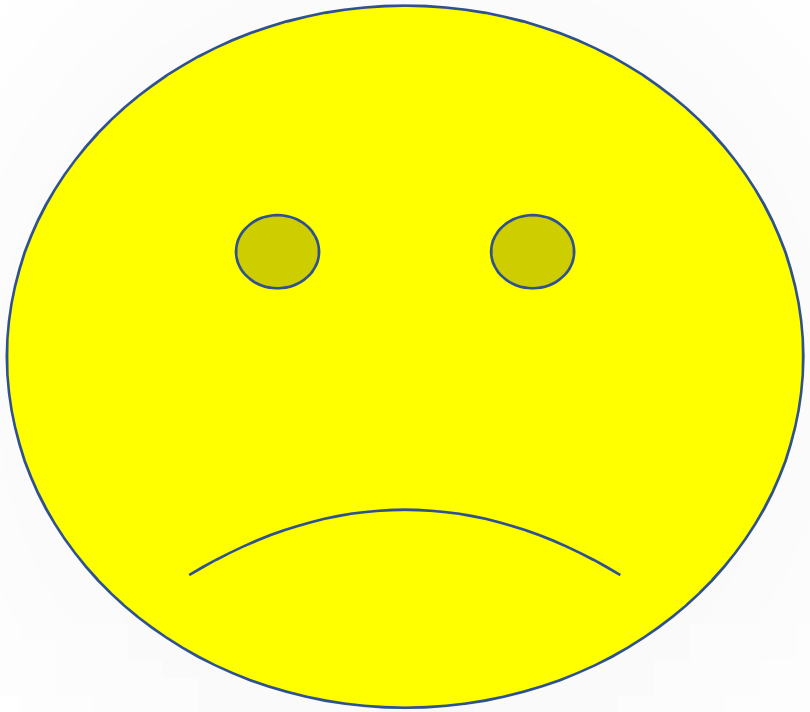

حاول مرة أخرى

رجوع

alManahj.com/bh

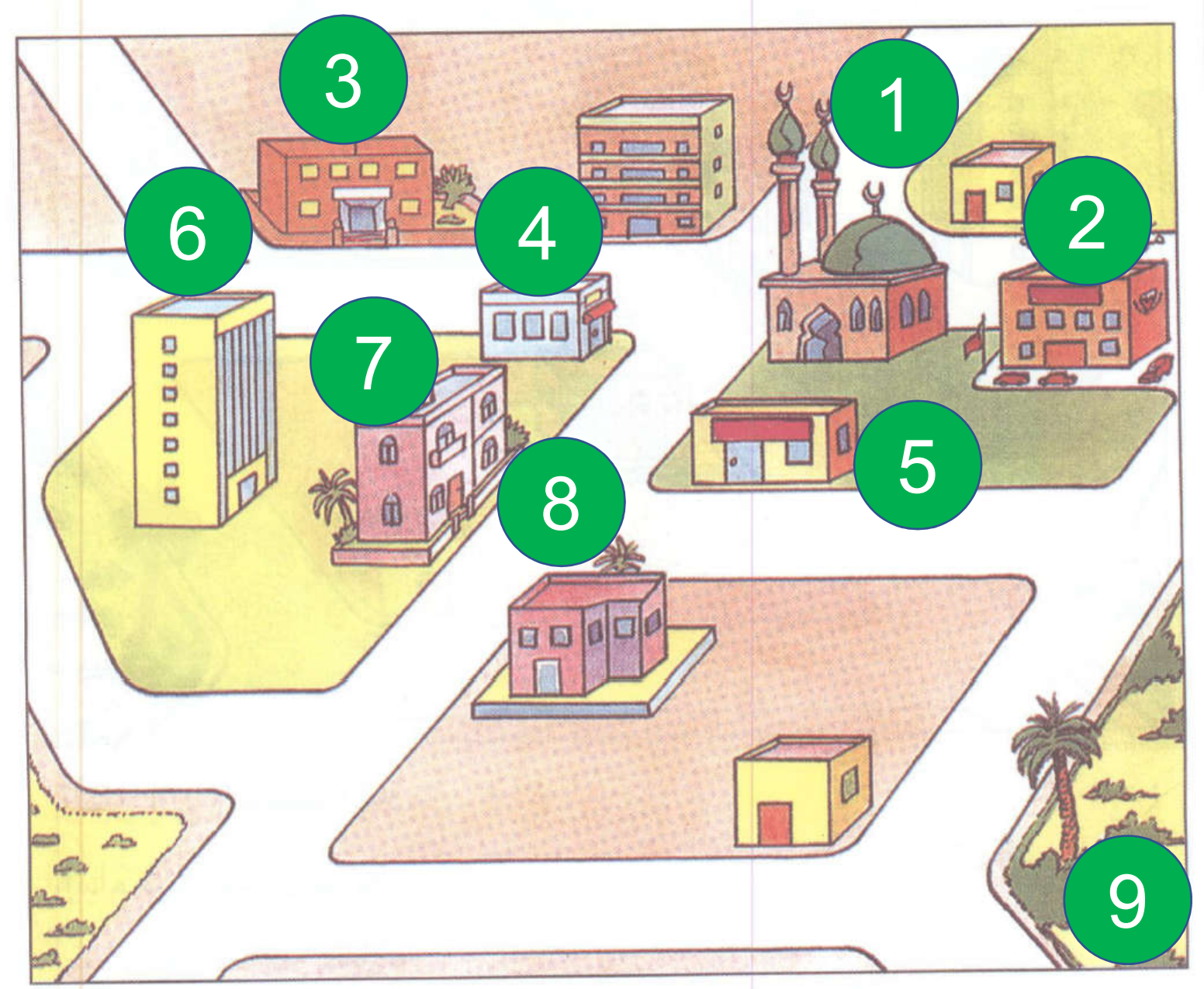

نشاط رقم (3)

اختار الرقم المناسب

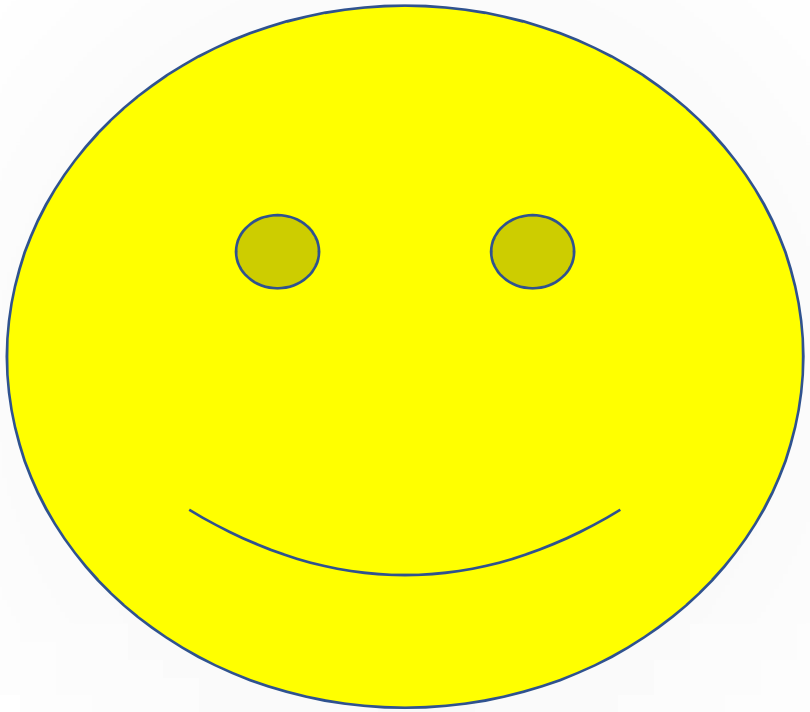

للمكتبة

7 3 4

alManahj.com/bh

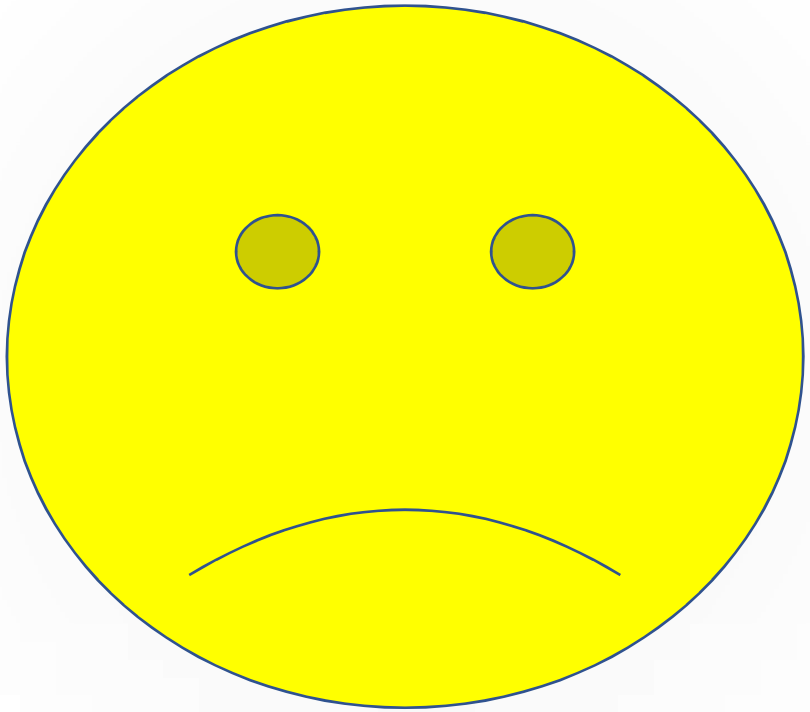

أحسنت .. إجابة صحيحة

الانتقال إلى النشاط التالي

alManahj.com/bh

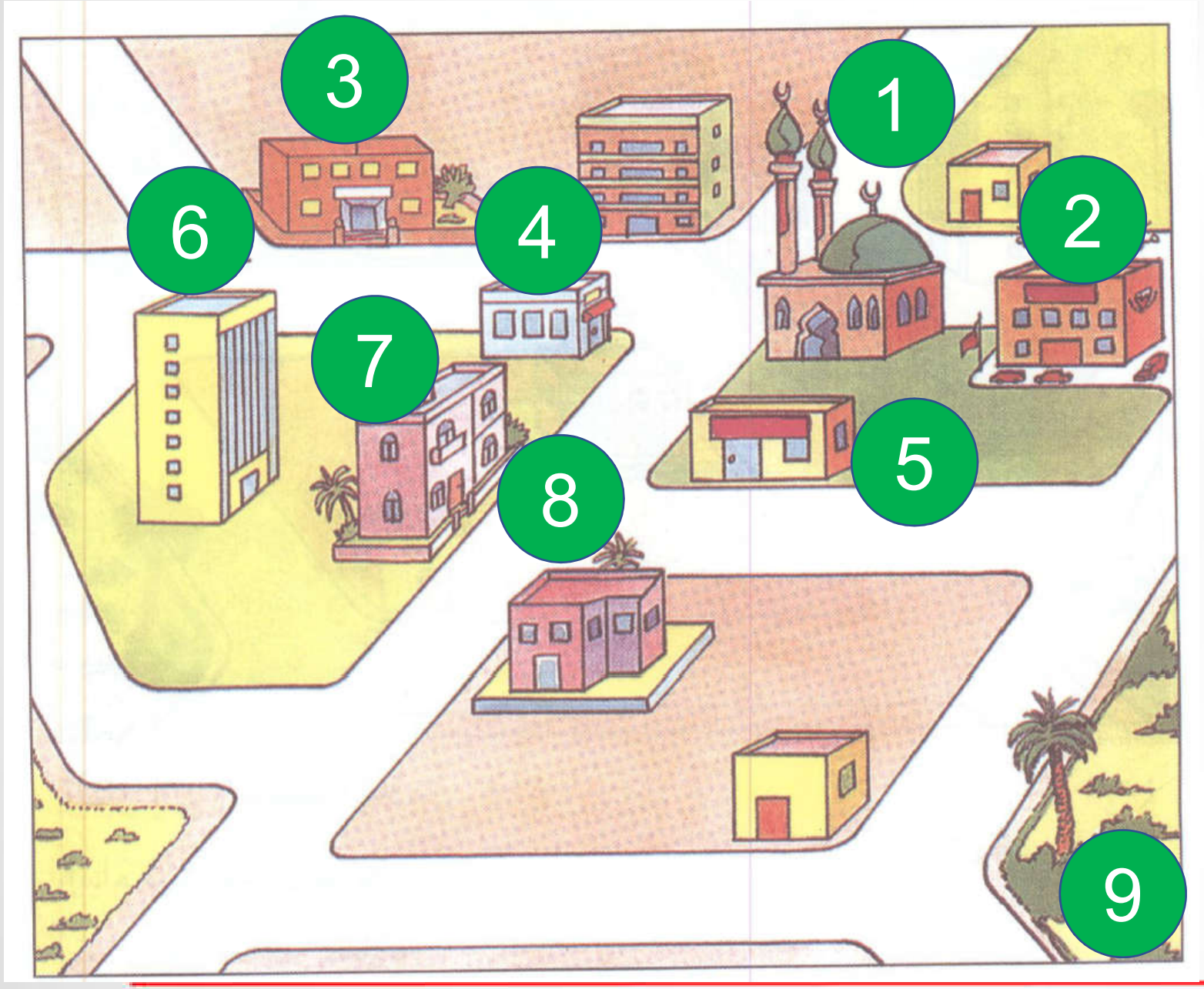

حاول مرة أخرى

رجوع

alManahj.com/bh

نشاط رقم (4)

اختار الرقم المناسب

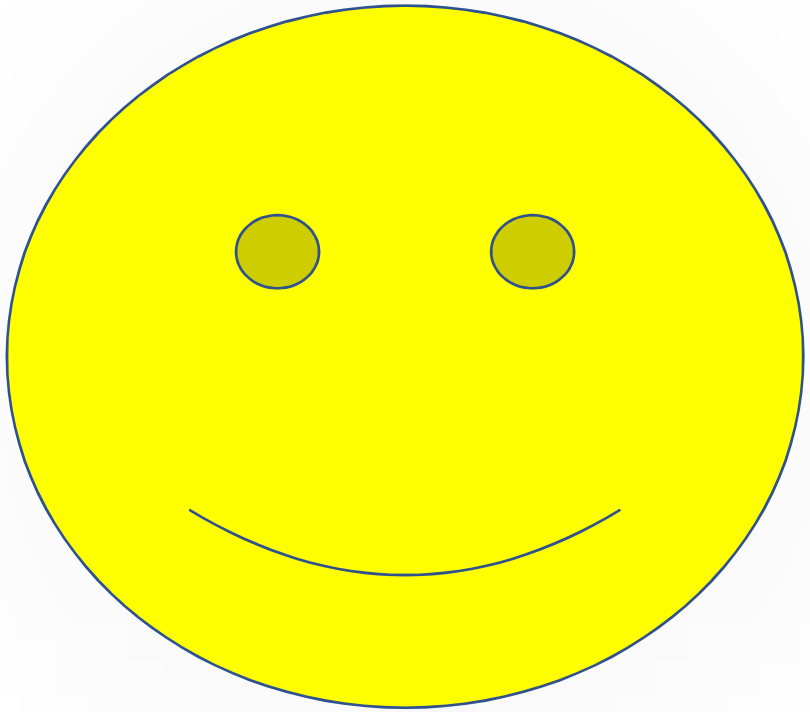

لمركز الشرطة

9 2 8

alManahj.com/bh

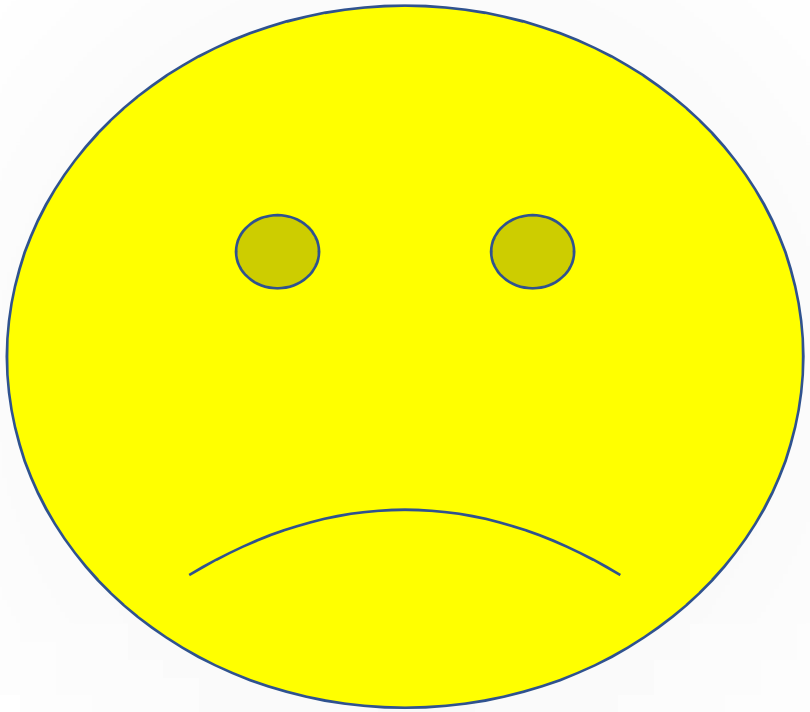

أحسنت .. إجابة صحيحة

الانتقال إلى النشاط التالي

alManahj.com/bh

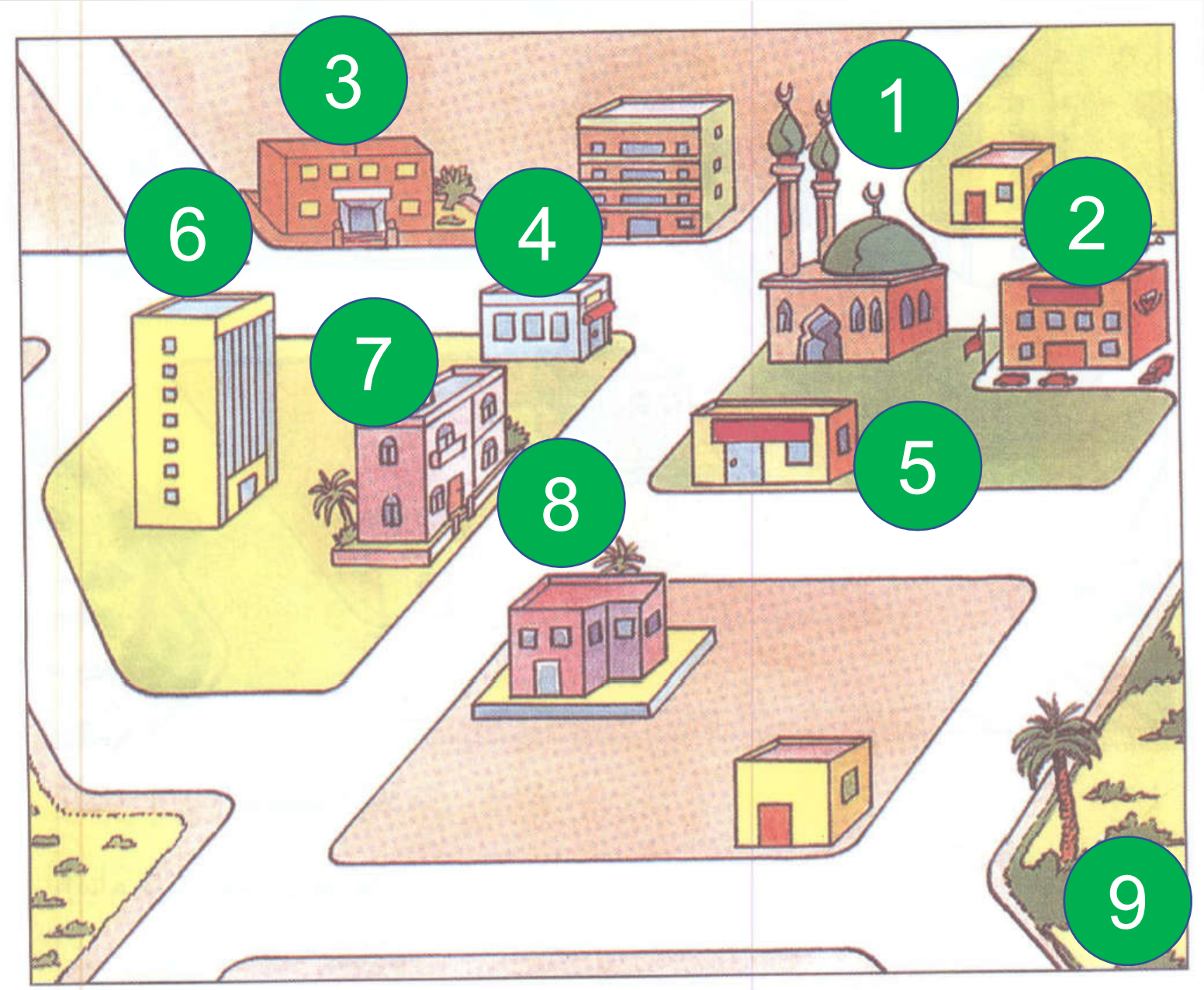

حاول مرة أخرى

رجوع

alManahj.com/bh

نشاط رقم (5)

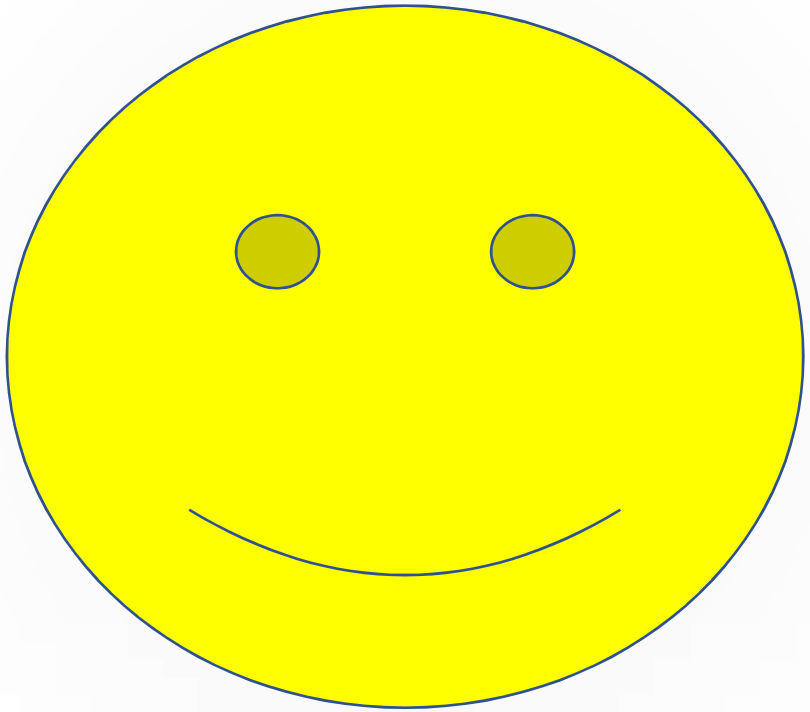

اختار الرقم المناسب
للعمارة

6 3 1

alManahj.com/bh

أحسنت .. إجابة صحيحة

الانتقال إلى النشاط التالي

alManahj.com/bh

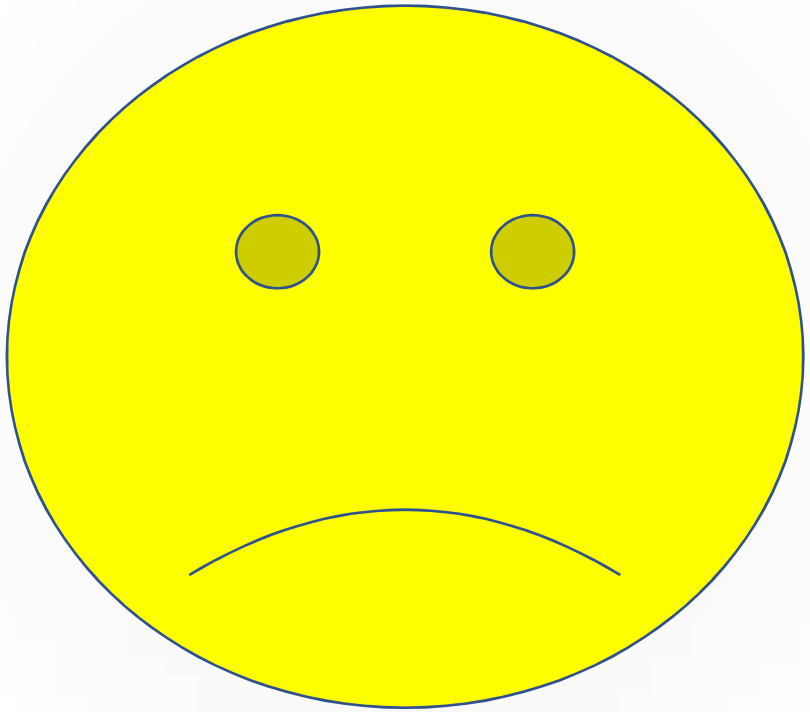

حاول مرة أخرى

رجوع

alManahj.com/bh

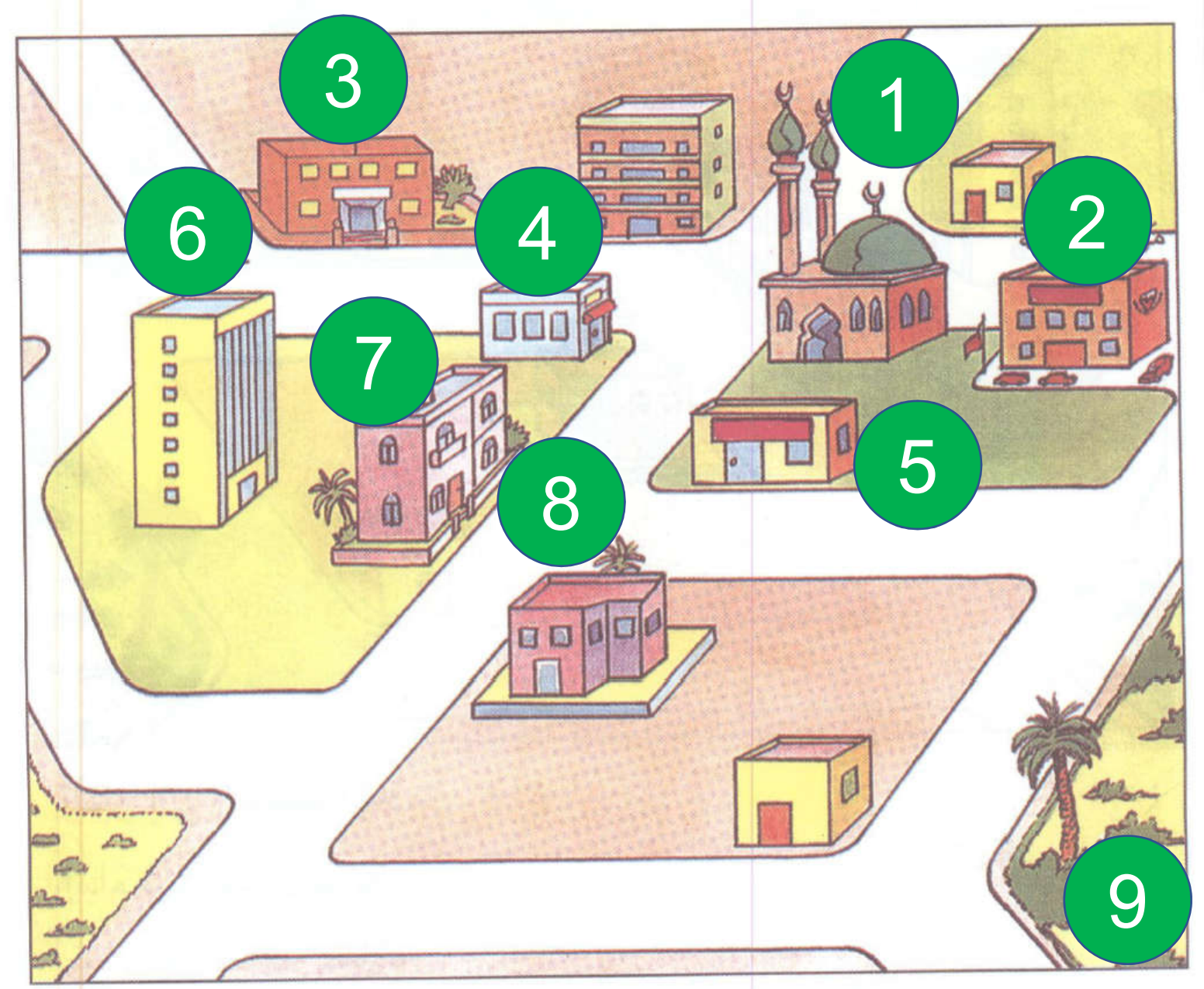

نشاط رقم (6)

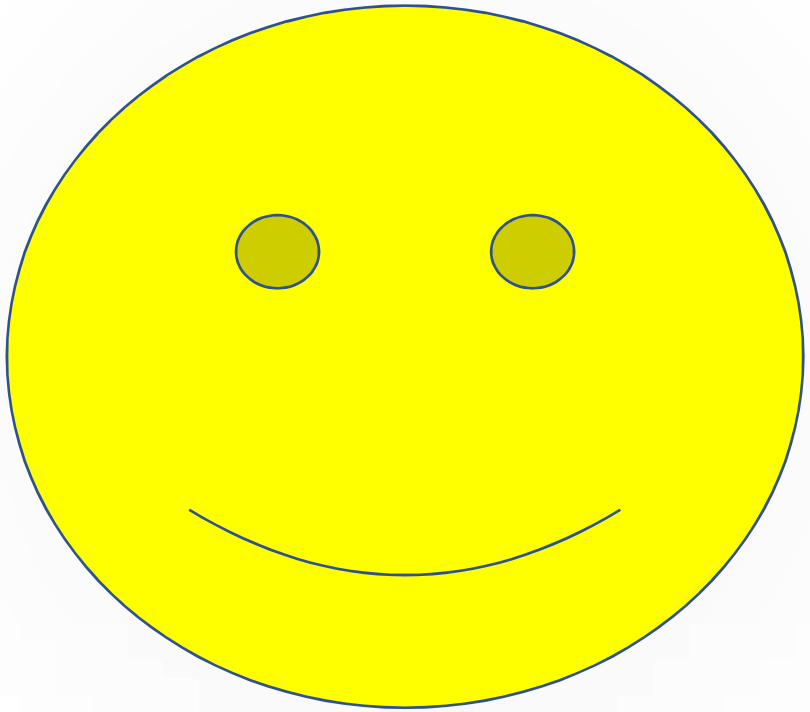

اختار الرقم المناسب **لبيت حامد**

5 7 9

alManahj.com/bh

أحسنت .. إجابة صحيحة

الانتقال إلى النشاط التالي

alManahj.com/bh

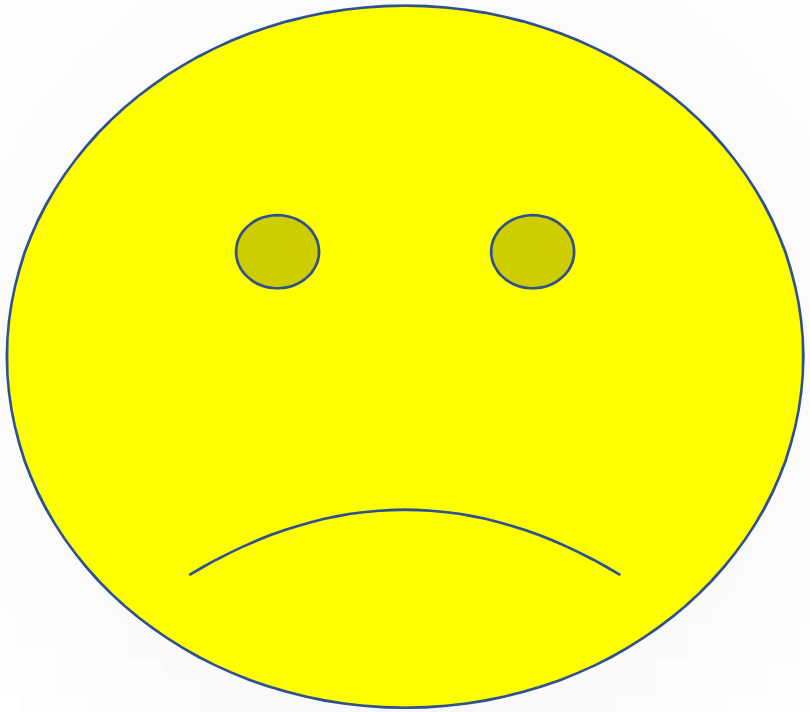

حاول مرة أخرى

رجوع

alManahj.com/bh

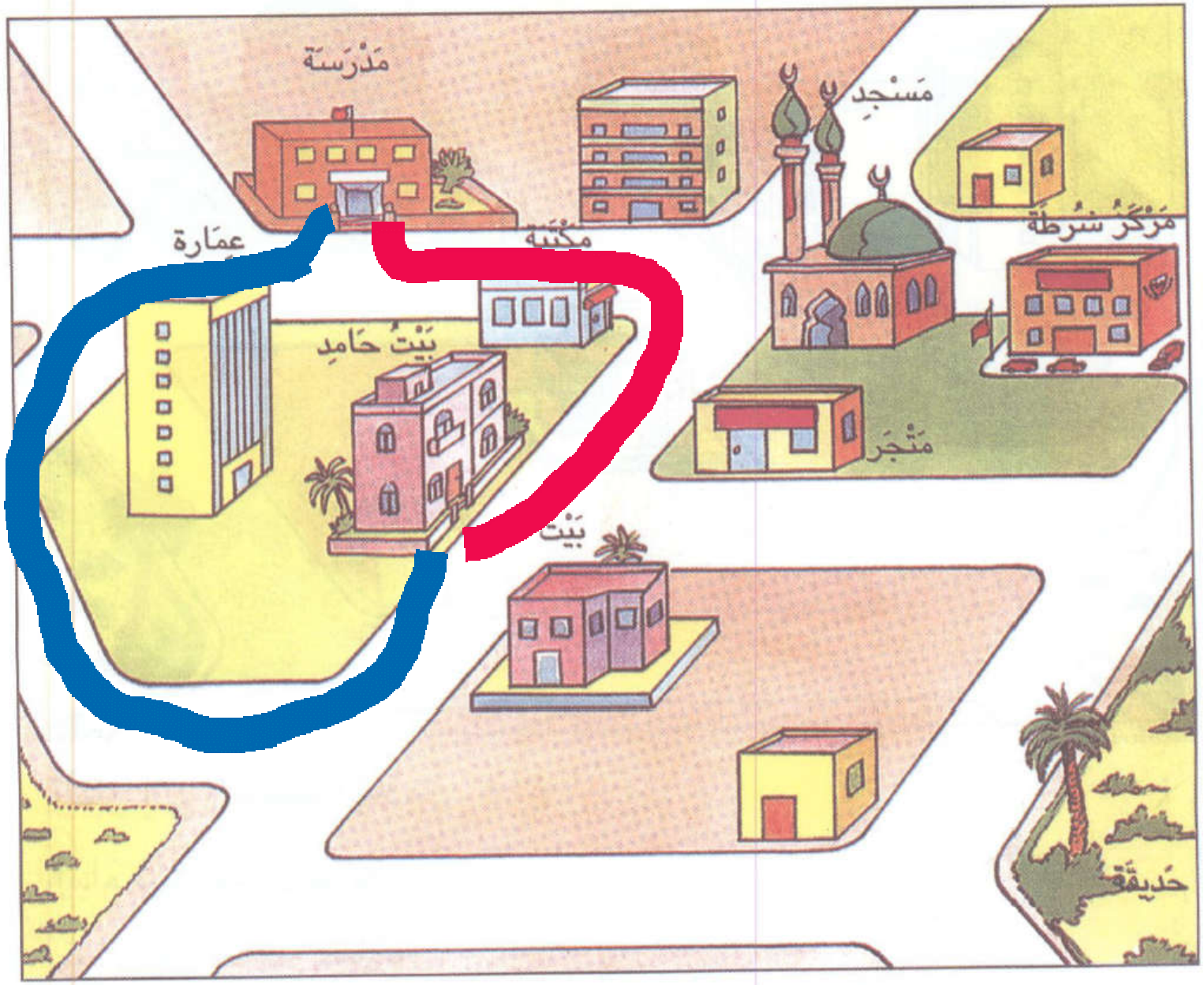

النشاط رقم (7)

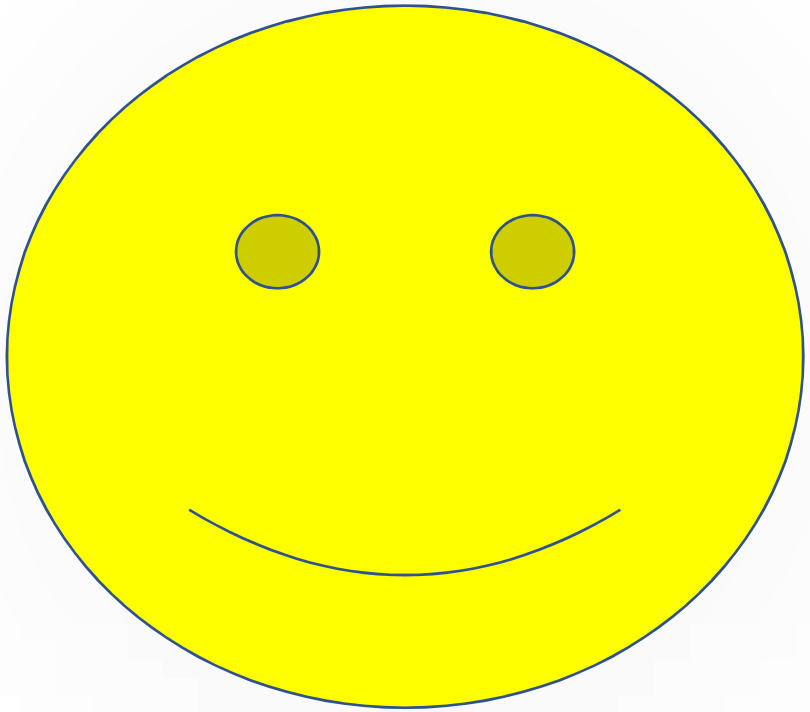

أختار اللون المناسب على المخطط الذي يمثل الأقرب من بيت حامد إلى المدرسة

alManahj.com/bh

أحسنت .. إجابة صحيحة

نهاية الدرس

alManahj.com/bh

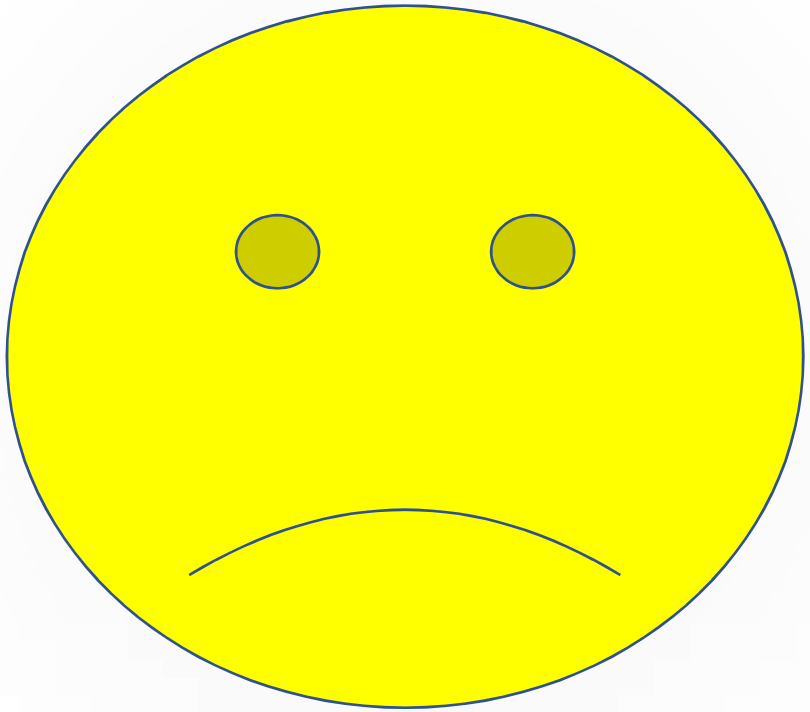

حاول مرة أخرى

رجوع

alManahj.com/bh

شكراً جزيلاً لكم

انتهى الدرس