تم تحميل هذا الملف من موقع المناهج العمانية

الملف تدريبات على الأعداد من 1 إلى 10

موقع المناهج ⇦ المناهج العمانية ⇦ الصف الأول ⇦ رياضيات ⇦ الفصل الأول

روابط مواقع التواصل الاجتماعي بحسب الصف الأول

روابط مواد الصف الأول على تلغرام

التربية الاسلامية	اللغة العربية	اللغة الانجليزية	الرياضيات

المزيد من الملفات بحسب الصف الأول والمادة رياضيات في الفصل الأول

1	تحميل كتاب الطالب
2	تحميل كتاب النشاط
3	تحميل كتاب التهيئة
4	تحميل دليل المعلم
5	أسئلة وأوراق عمل تدريبات واختبارات الرياضيات

FREE

تدريبات على الأعداد
من ١ إلى ١٠

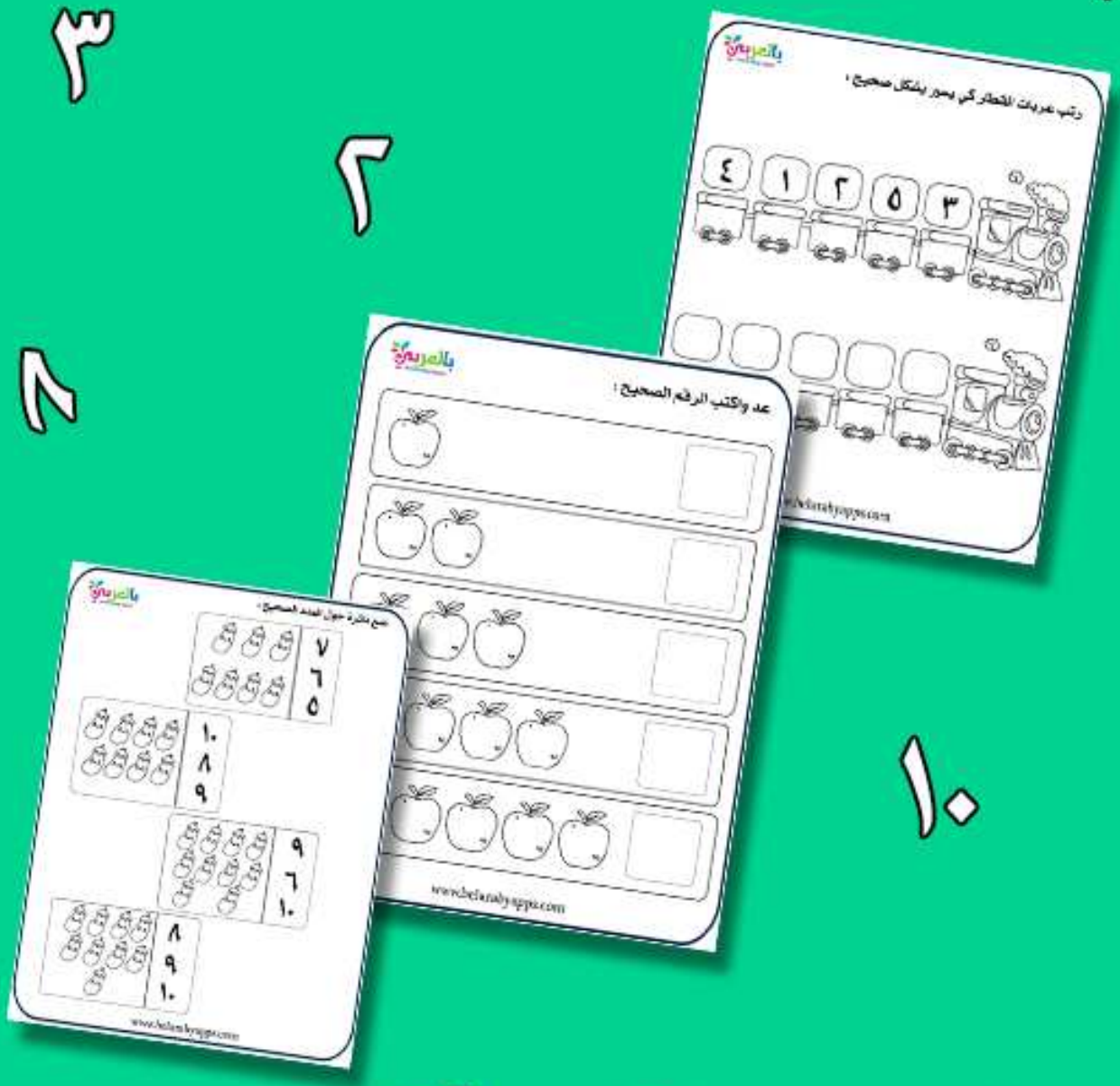

بالعربي
Belaraby Apps

www.belarabyapps.com

ضع دائرة حول العدد الصحيح :

٤ ١ ٢ ٣	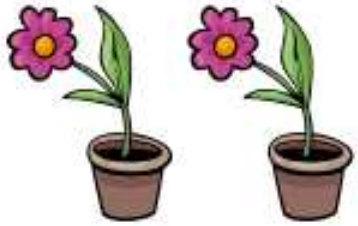
١٠ ٢ ٣ ٤	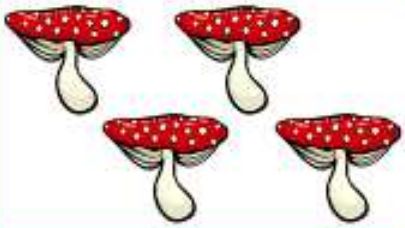
٧ ٨ ٩ ٦	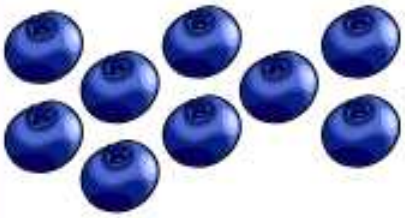
٣ ٦ ٨ ٧	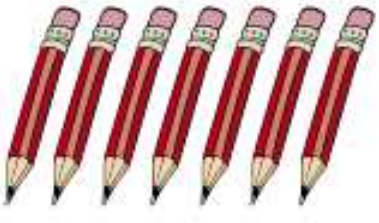

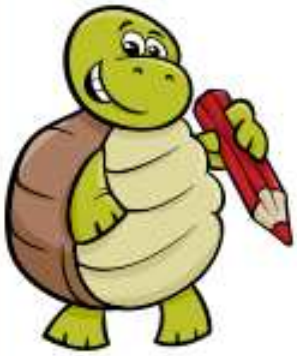

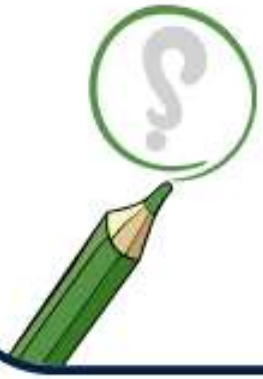

www.belarabyapps.com

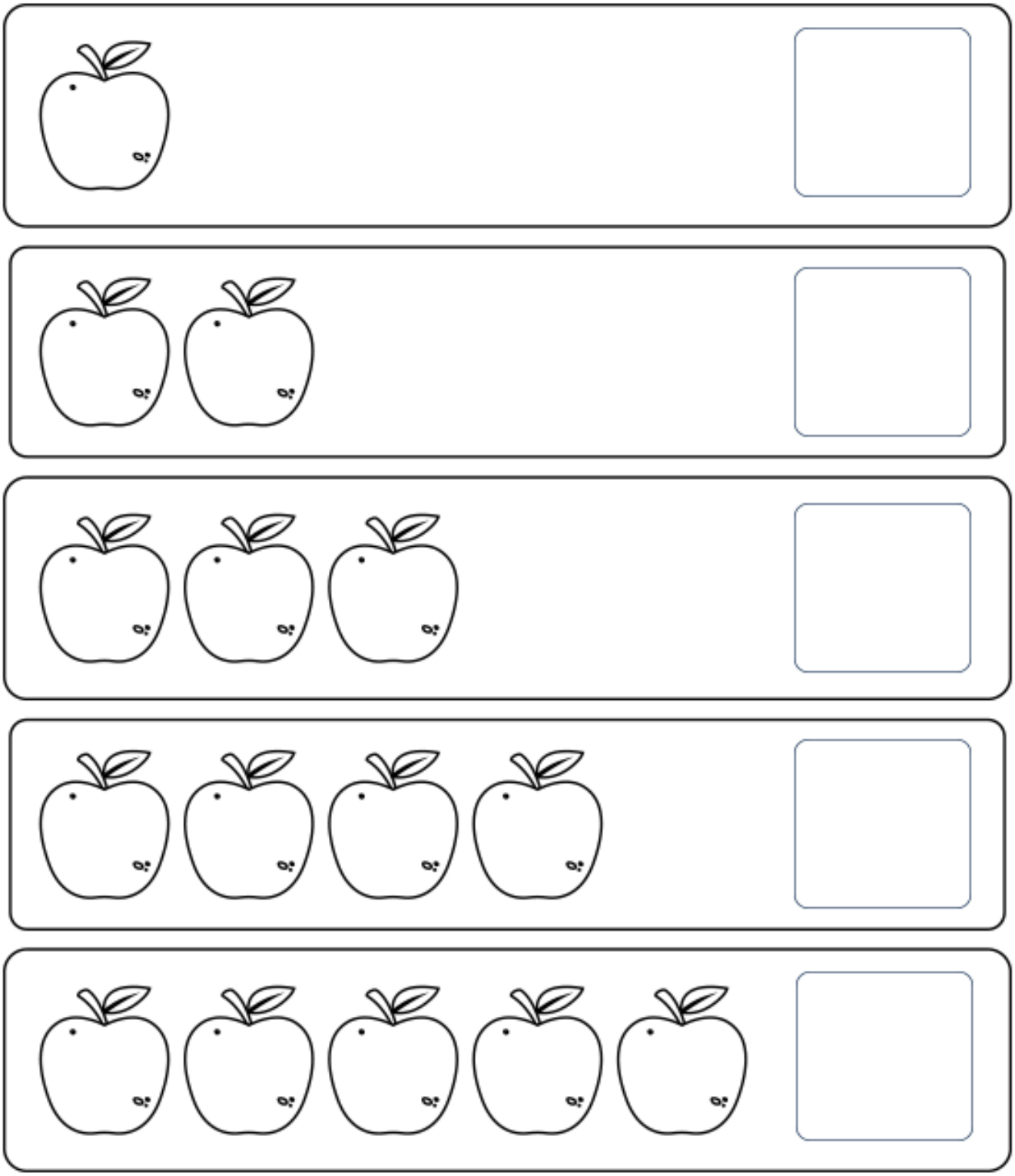

عد واكتب الرقم الصحيح :

عد واكتب الرقم الصحيح :

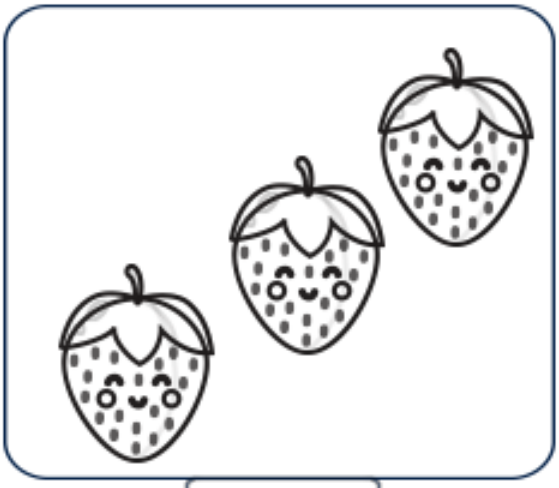

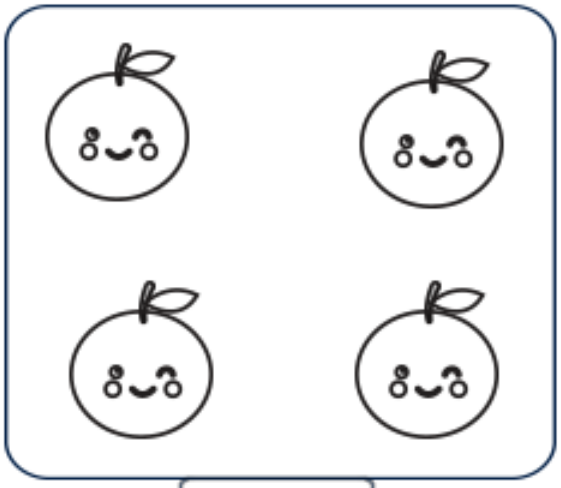

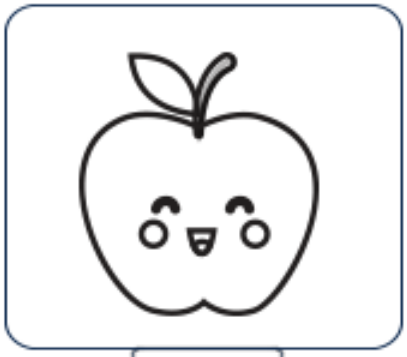

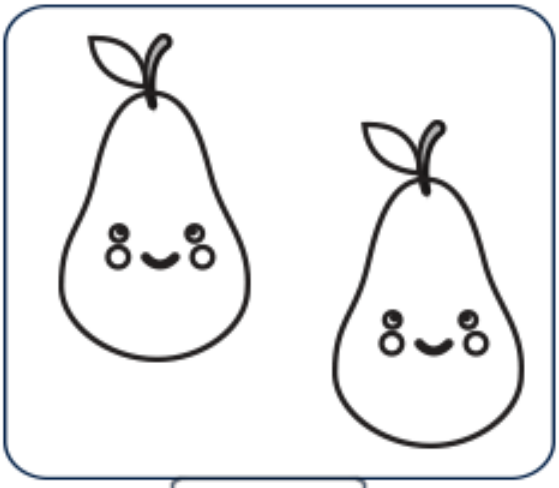

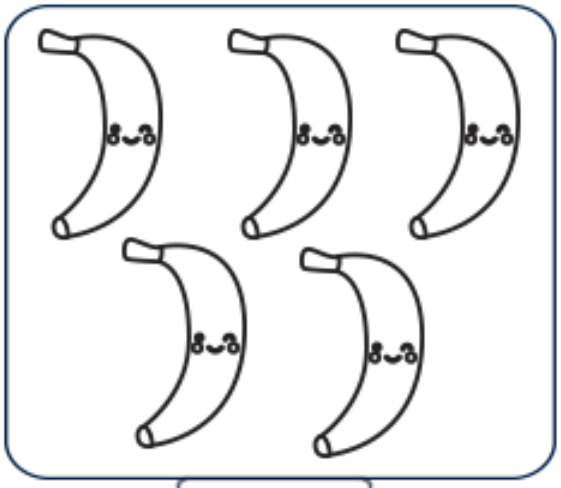

رتب عربات القطار كي يسير بشكل صحيح :

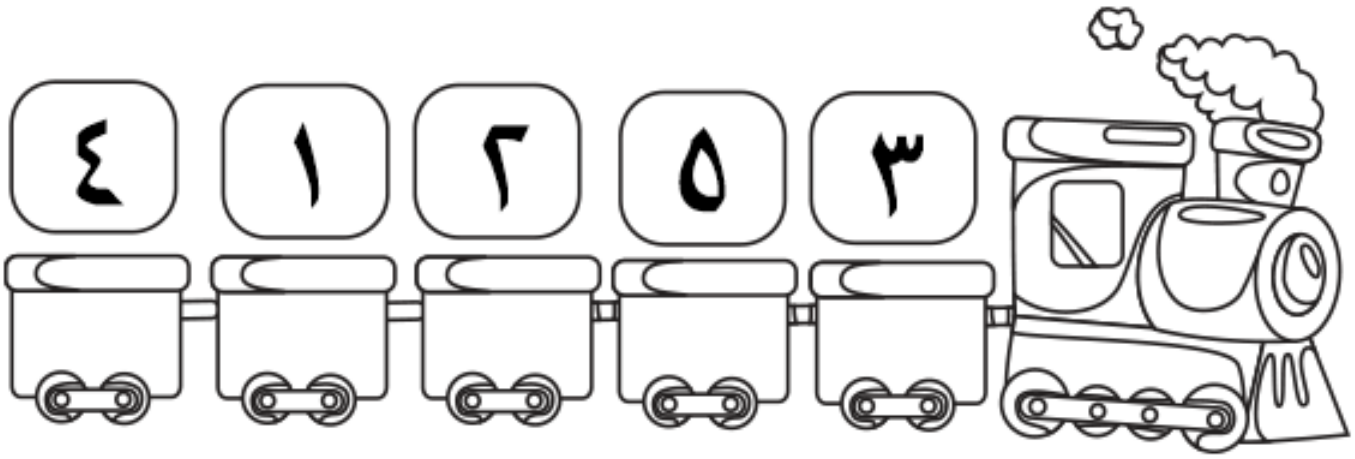

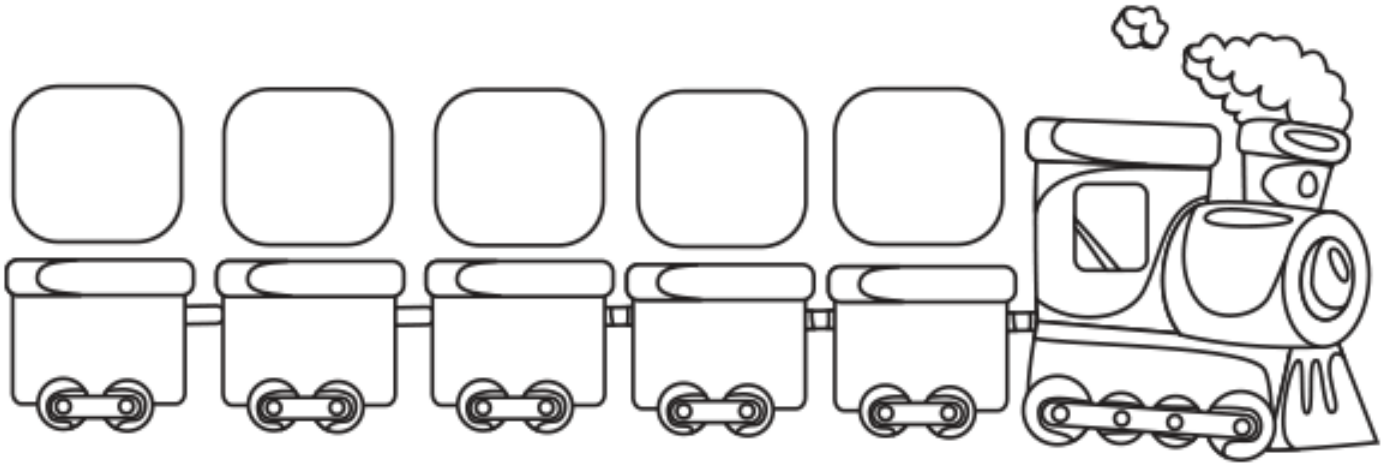

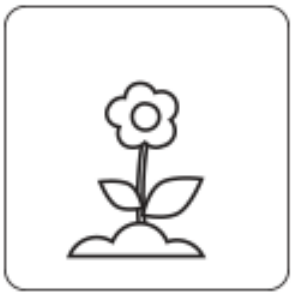

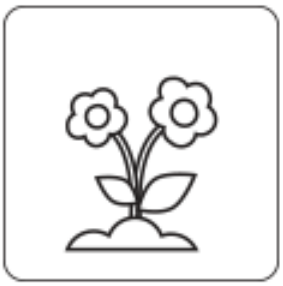

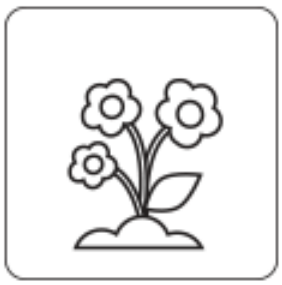

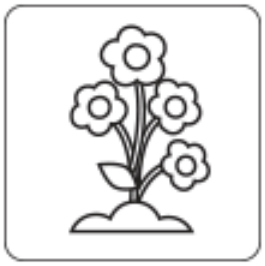

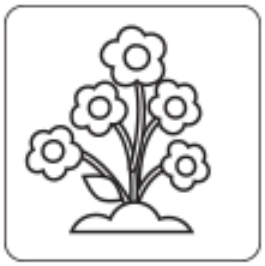

صل الرقم بالمجموعة المساوية له :

٣

١

٤

٥

٢

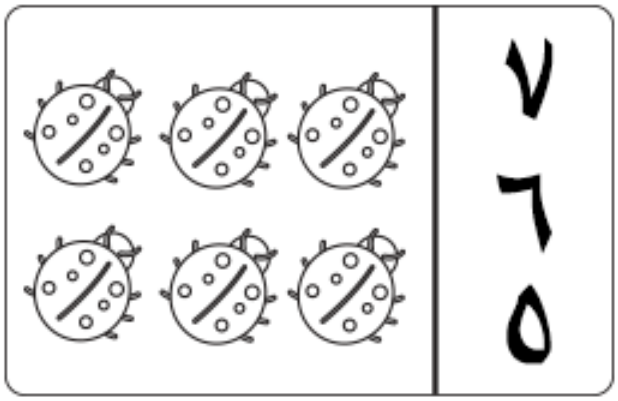

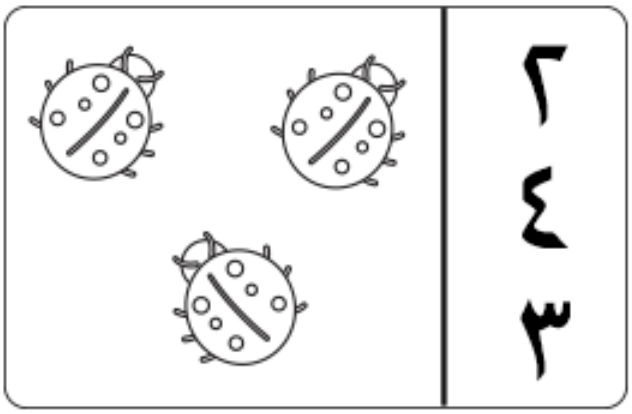

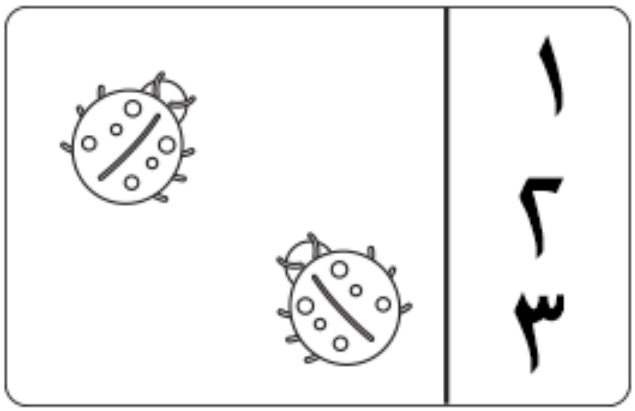

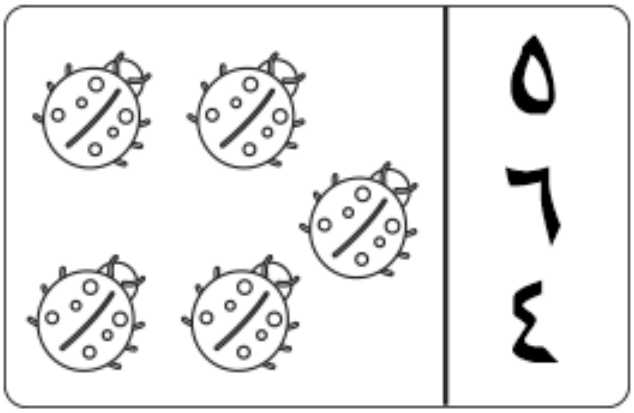

ضع دائرة حول العدد الصحيح :

عد واكتب الرقم الصحيح :

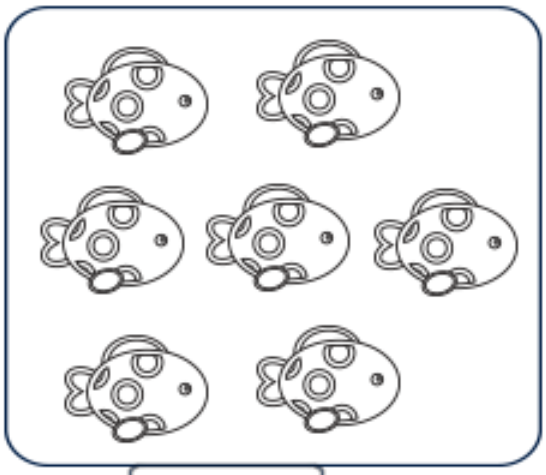

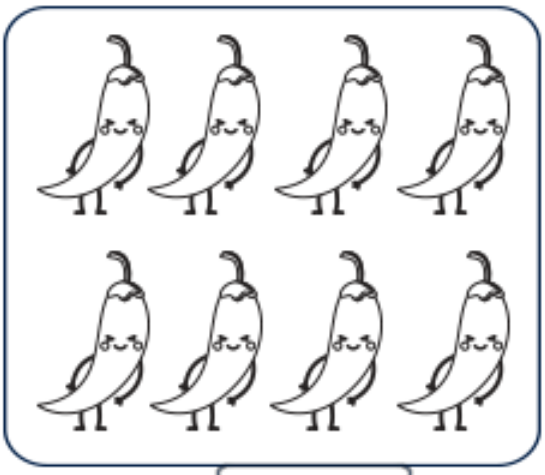

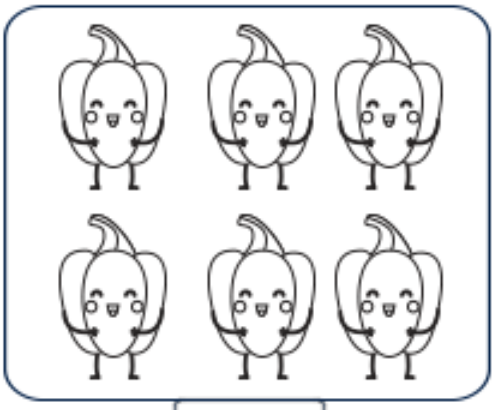

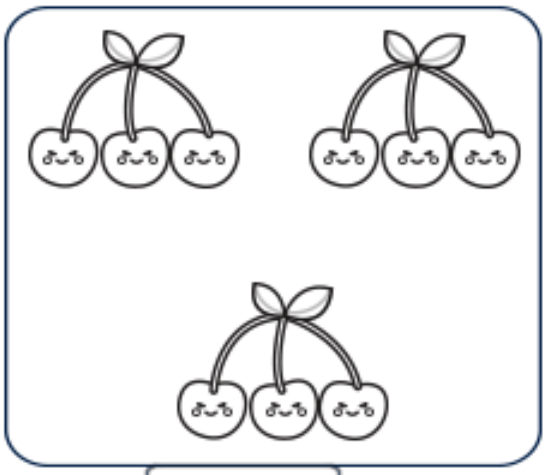

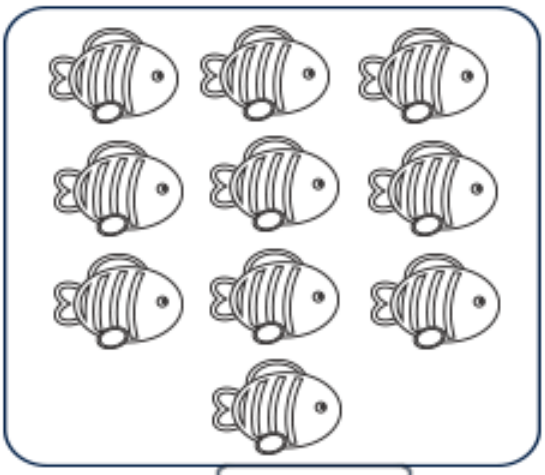

أكمل الرقم الناقص :

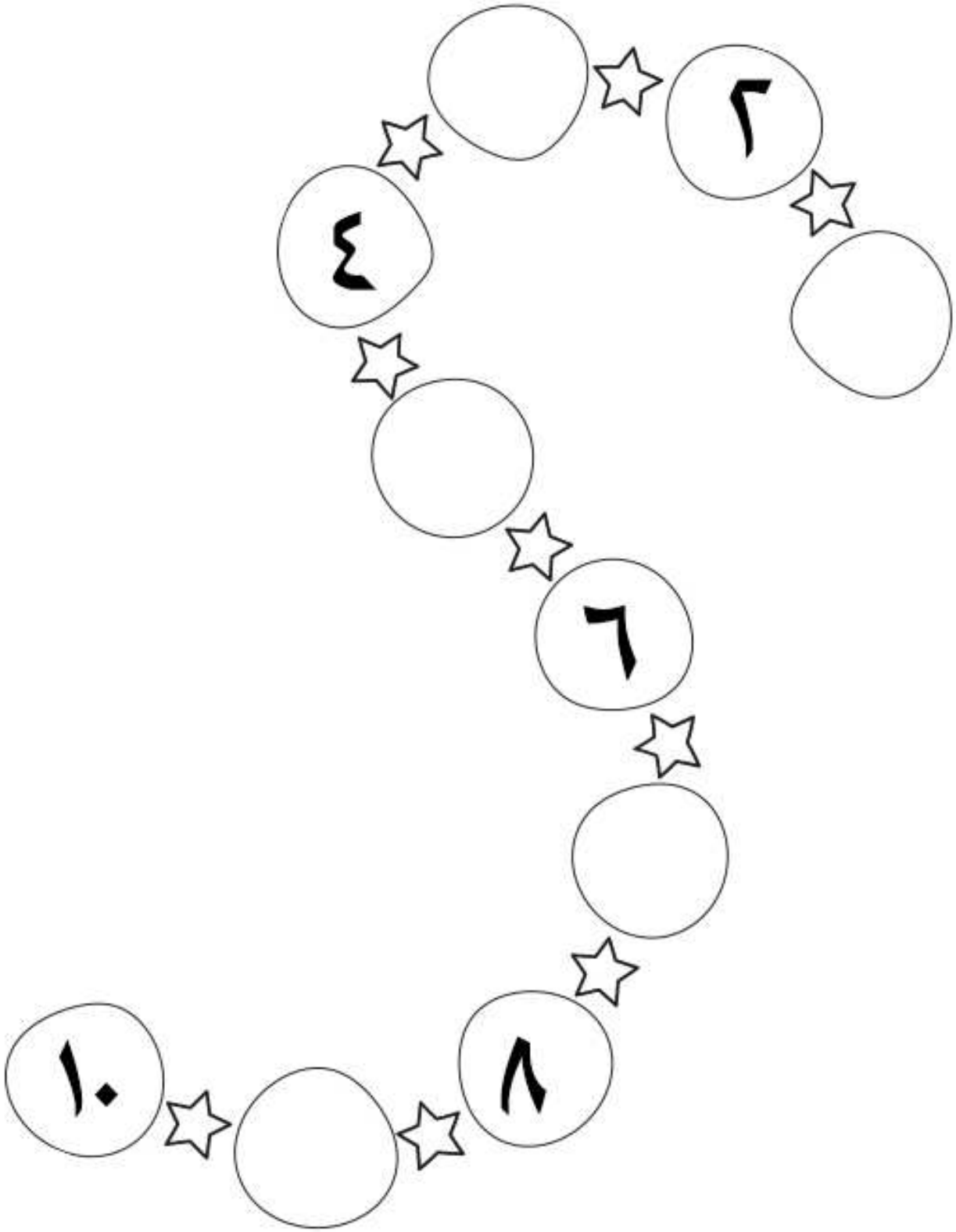

بالعربي
Belaraby Apps

أكمل الرقم الناقص :

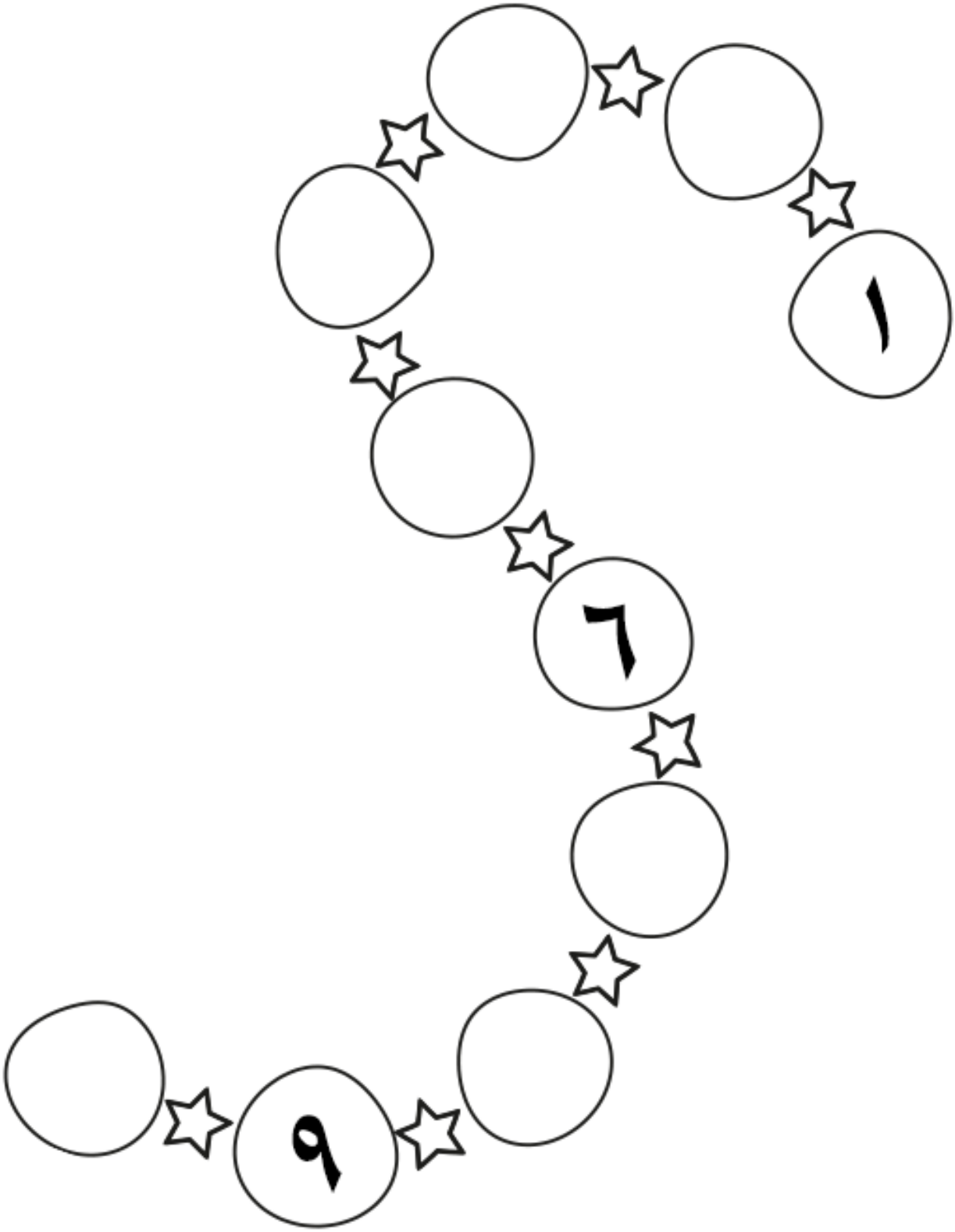

www.belarabyapps.com

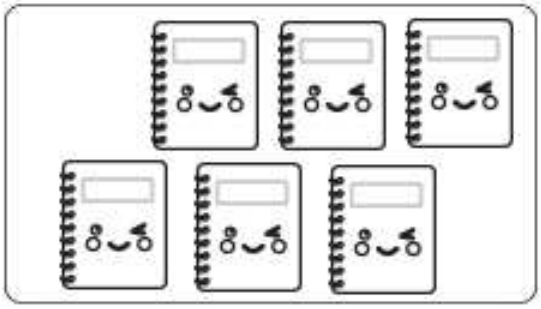

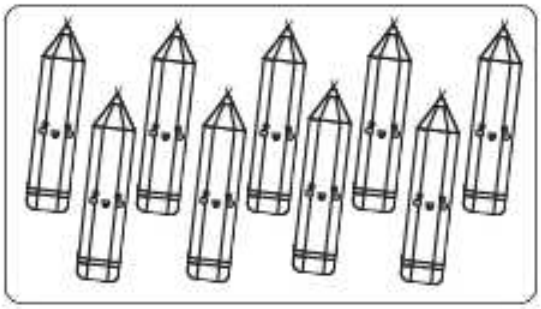

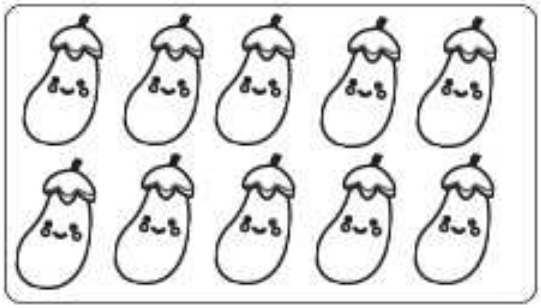

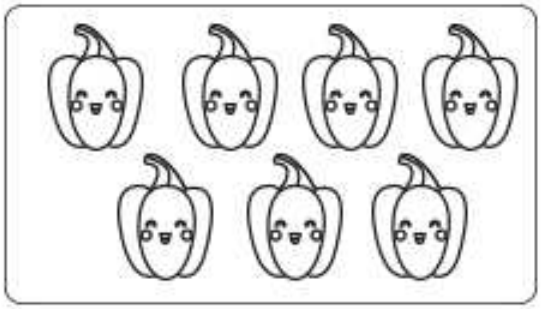

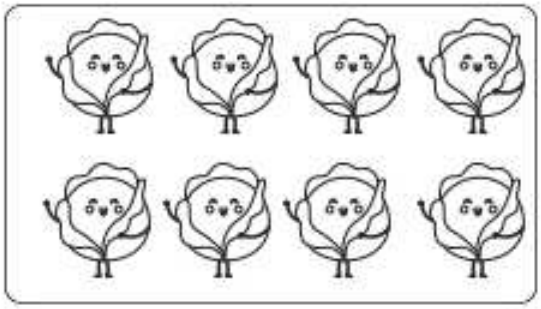

صل الرقم بالمجموعة المساوية له :

٧

٨

٦

١٠

٩

www.belarabyapps.com

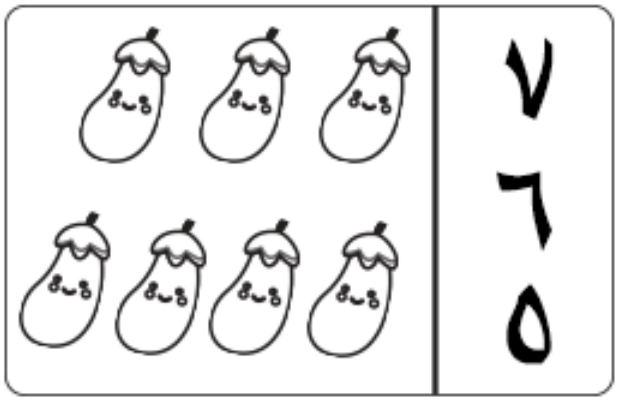

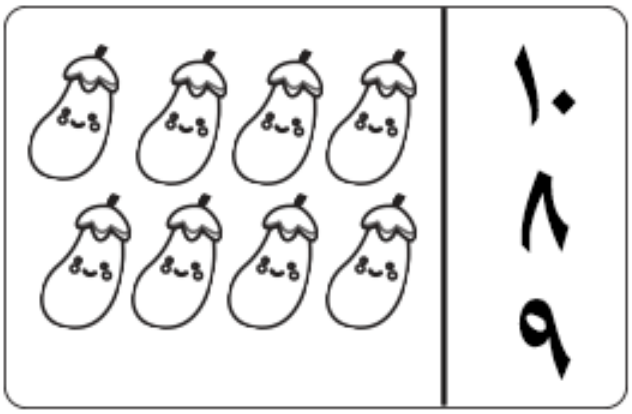

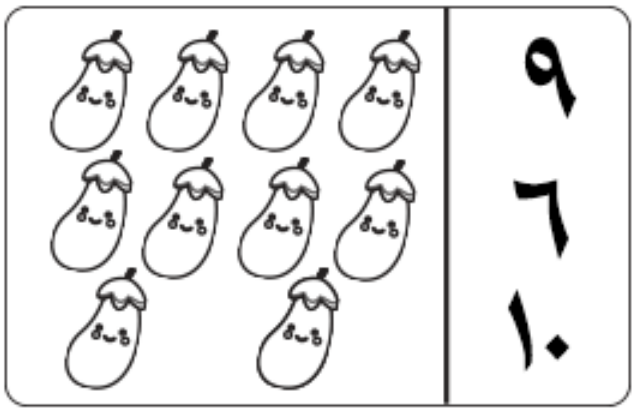

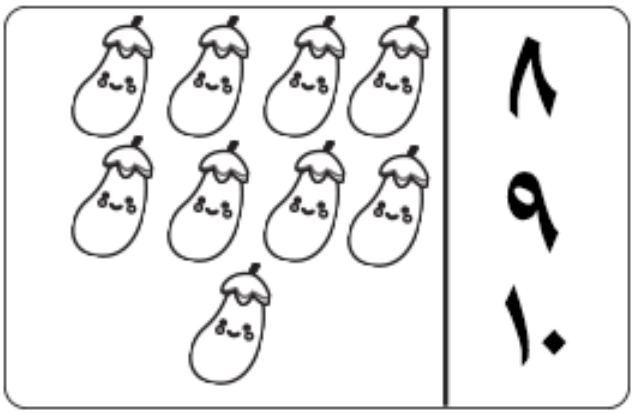

ضع دائرة حول العدد الصحيح :

رتب الأرقام من ١ إلى ١٠

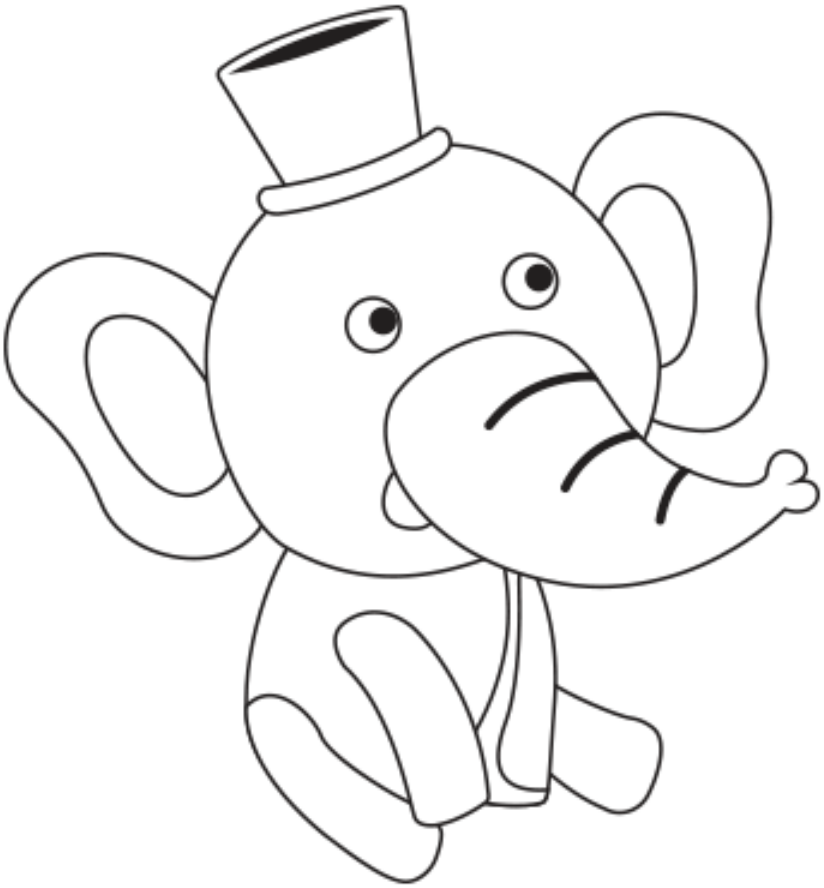

٧	٤	١	١٠	٣	٢	٦	٨	٥	٩