شكراً لتحميلك هذا الملف من موقع المناهج العمانية

الامتحان النهائي الدور الأول الفترة الصباحية لمحافظة شمال الباطنة

تاريخ نشر الملف على موقع المناهج: 03-01-2024 10:18:47

التواصل الاجتماعي بحسب الصف الخامس

روابط مواد الصف الخامس على تلغرام

التربية الاسلامية	اللغة العربية	اللغة الانجليزية	الرياضيات

المزيد من الملفات بحسب الصف الخامس والمادة اجتماعيات في الفصل الأول

1	اختبار تحريبي نهائي حديث مع نموذج الإجابة
2	اختبار قصير ثاني نموذج حديث
3	امتحان تحريبي نهائي حديث
4	مراجعة درس الانتماء والولاء للوطن
5	اختبار قصير ثاني حديث نموذج رابع

أجب عن جميع الأسئلة الآتية

السؤال الأول: ضع دائرة حول رمز الإجابة الصحيحة لكل مفردة من المفردات الآتية:

١- قاموا برسم خرائط دقيقة للمناطق والقارات المكتشفة، وتراعي الدقة في الاتجاهات:

أ- الاغريقيون ب- المصريون

ج- المسلمون د-الأوروبيون

٢- صاحب المقولة التالية: (يا معشر الأزد أهل النجدة والحفاظ حاموا عن أحسابكم) هو :

أ- جيفر بن الجلندى ب-مالك بن فهم ج- سليمة بن مالك د- فهم بن مالك

٣- العام الميلادي الذي تم فيه افتتاح متحف عمان عبر الزمان:

أ- ٢٠٢٠ ب- ٢٠٢١ ج- ٢٠٢٢ د- ٢٠٢٣

٤-الشعار الصحيح للمنظمة الدولية التي استطاعت من خلالها عمان إدراج شخصيات عمانية موثرة عالمياً:

أ-

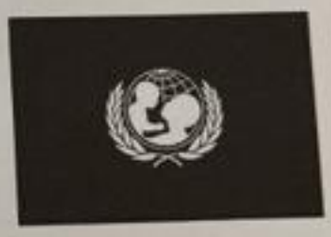

ب-

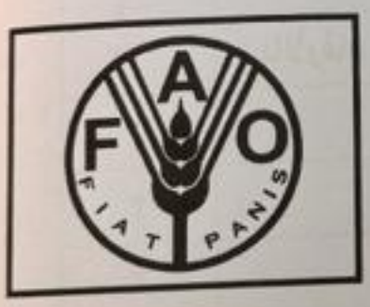

ج-

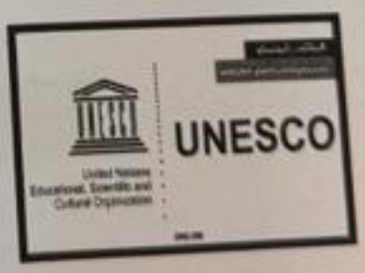

د-

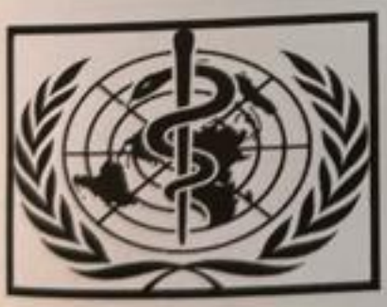

يتبع

تابع/ السؤال الأول:

٥-الهيئة العمانية التي قامت بمعالجة خريطة الادريسي وترميمها :

أ-الهيئة الوطنية للمساحة

ب- هيئة البيئة

ج- الهيئة العامة للطيران المدني

د- هيئة الوثائق والمحفوظات الوطنية

٦-الدولة التي تحتل المرتبة الثانية من حيث المساحة ضمن دول شبه الجزيرة العربية:

أ- اليمن

ب- الإمارات العربية المتحدة

ج- الكويت

د- سلطنة عمان

٧-

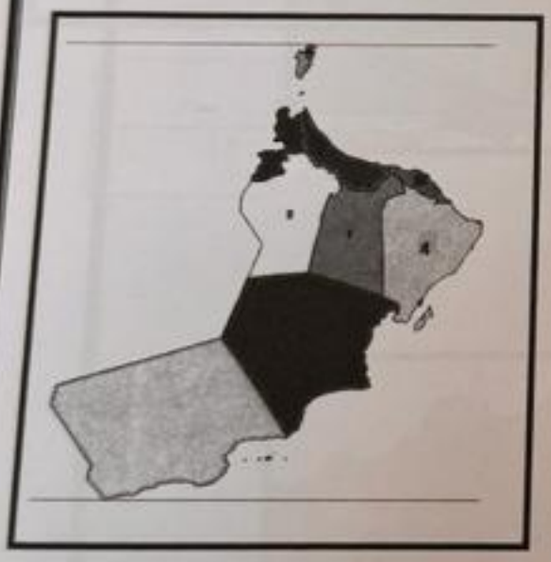

الرقم الذي يشير إلى المحافظة التي تعرضت لإعصار شاهين :

أ- ١

ب- ٢

ج- ٣

د- ٤

٨-خطا الطول اللذان يمتد بينهما الموقع الفلكي لسلطنة عمان شرقاً:

أ- ٥٠ ٠٠ و ٥٩ ٠٠

ب- ٥١ ٠٠ و ٥٩ ٠٠

ج- ٥٢ ٠٠ و٥٠ ٥٩

د- ٥٣ ٠٠ و ٥٩ ٠٠

يتبع

تابع السؤال الأول:

٩- تعد من العوامل التي أسهمت في التنوع الثقافي في عمان قبل الإسلام **ما عدا:**

أ- استقرار بعض التجار

ب- الهجرات العربية

ج- التواصل التجاري مع المناطق الأخرى

د- الصراعات السياسية

١٠- الخريطة التي توضح خط هجرة قبيلة الأزد إلى عمان :

أ-

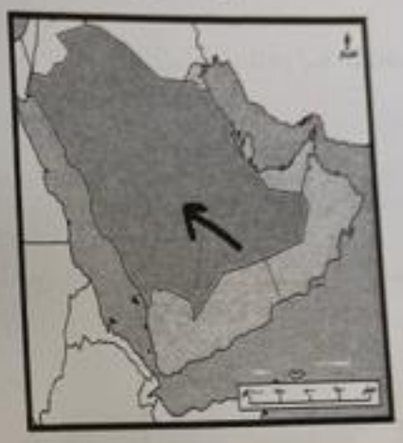

ب-

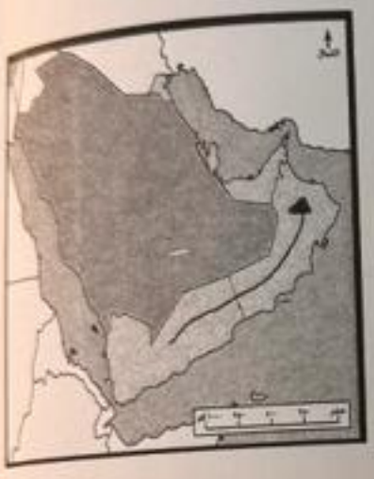

ج-

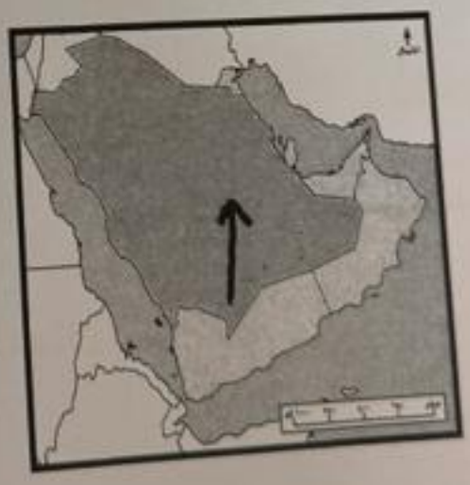

د-

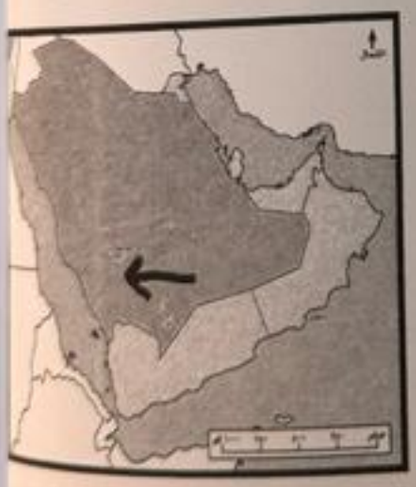

يتبع/٤

تابع السؤال الأول:

١١-أحد موانئ محافظة ظفار القديمة و الذي يتميز بموقعه الأثري حالياً:

أ- طاقة ب- دبا ج- سمهرم د- جلفار

١٢-

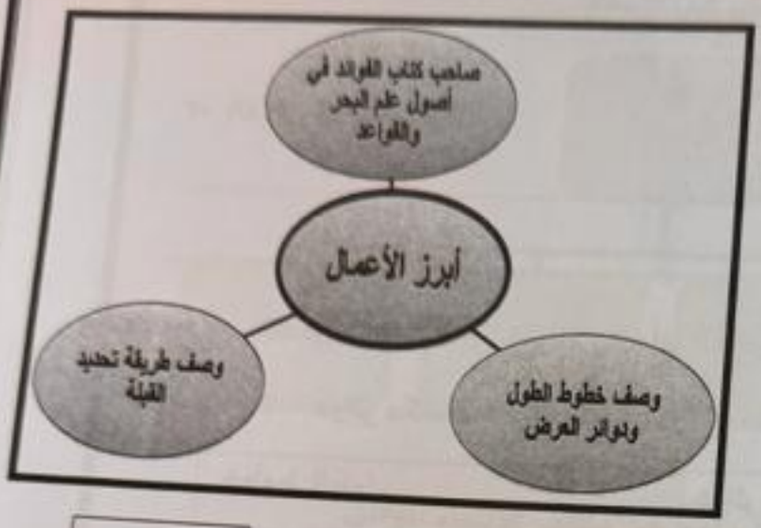

شخصية تاريخية عمانية قامت بالأعمال الموضحة في الشكل التالي:

أ-المسعودي
ب-ابن حوقل
ج- ابن رشد
د- أحمد بن ماجد

١٢

السؤال الثاني: أجب عن الأسئلة التالية:

أولاً: اكتب المصطلح المناسب أمام العبارات التالية:

١-(.....) تقديم مبالغ مالية كمساهمة لعمل خيري.

٢-(.....) شعور الفرد بالحب تجاه وطنه فيعمل على خدمته وبنائه.

تابع السؤال الثاني:

ثانياً: اذكر اثنين من :

١- الأغراض التي رسمت من أجلها الخرائط عند المصريين.

.....

.....

٢- القبائل العربية الباقية.

.....

.....

ثالثا: صنف الخصائص التالية إلى خصائص لدوائر العرض وخصائص لخطوط الطول:

عددها ٣٦٠ - دوائر مكتملة تحيط بالكرة الأرضية- عددها ١٨٠- أنصاف دوائر

خطوط الطول	دوائر العرض
.....	.....
.....	.....

٨

يتبع

السؤال الثالث: أجب عن الأسئلة التالية:

أولاً: ١- بم تفسر عدم العثور على خرائط العالم التي رسمها المصريون قديماً.

.....

ثانياً: أكمل بيانات المخطط الخاص بحكام عمان قبل الإسلام.

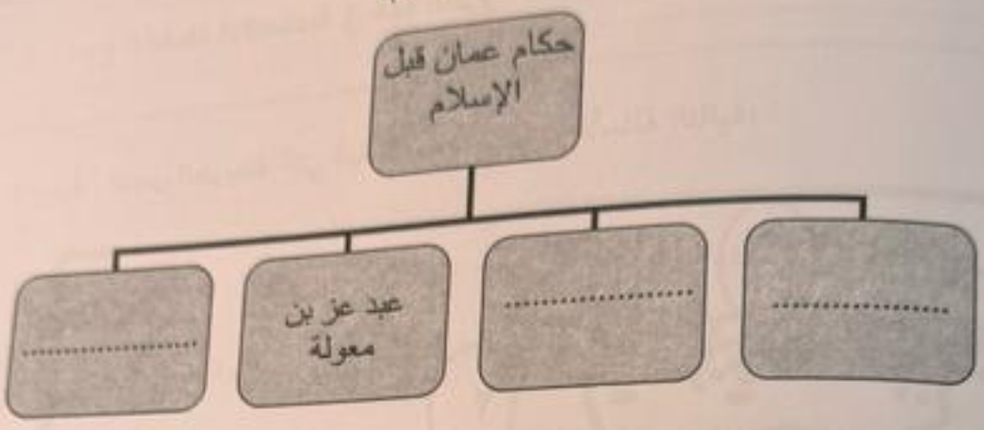

ثالثاً: ضع علامة ( ) أسفل الصورة التي تعبر عن مظاهر الانتماء للوطن.

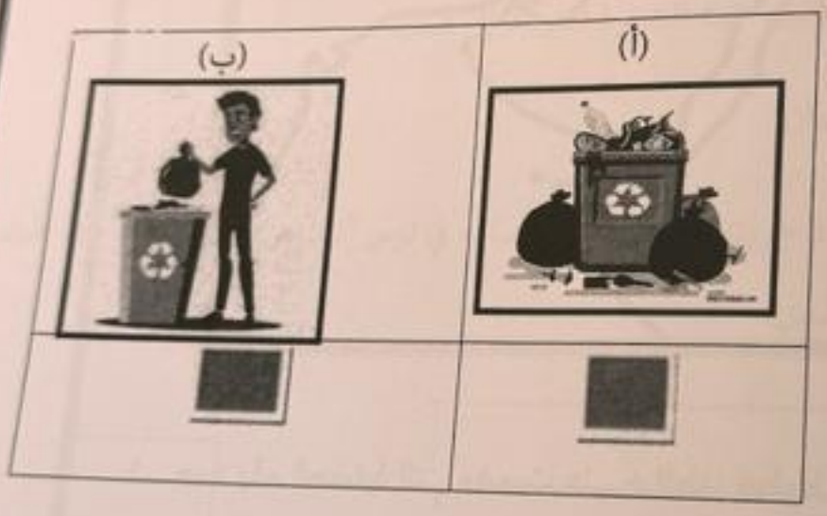

أ-الصورة ١

ب-الصورة ٢

٢)عدد اثنتين من مظاهر الانتماء لوطنك.

.....

.....

.....

٨

يتبع /٧

السؤال الرابع: أجب عن الأسئلة التالية:

أولاً: دلل على كل من :

١. تميز العرب بالفصاحة وبلاغة اللسان.

.....

٢. تنوع الأنشطة الاقتصادية في شبه الجزيرة العربية.

.....

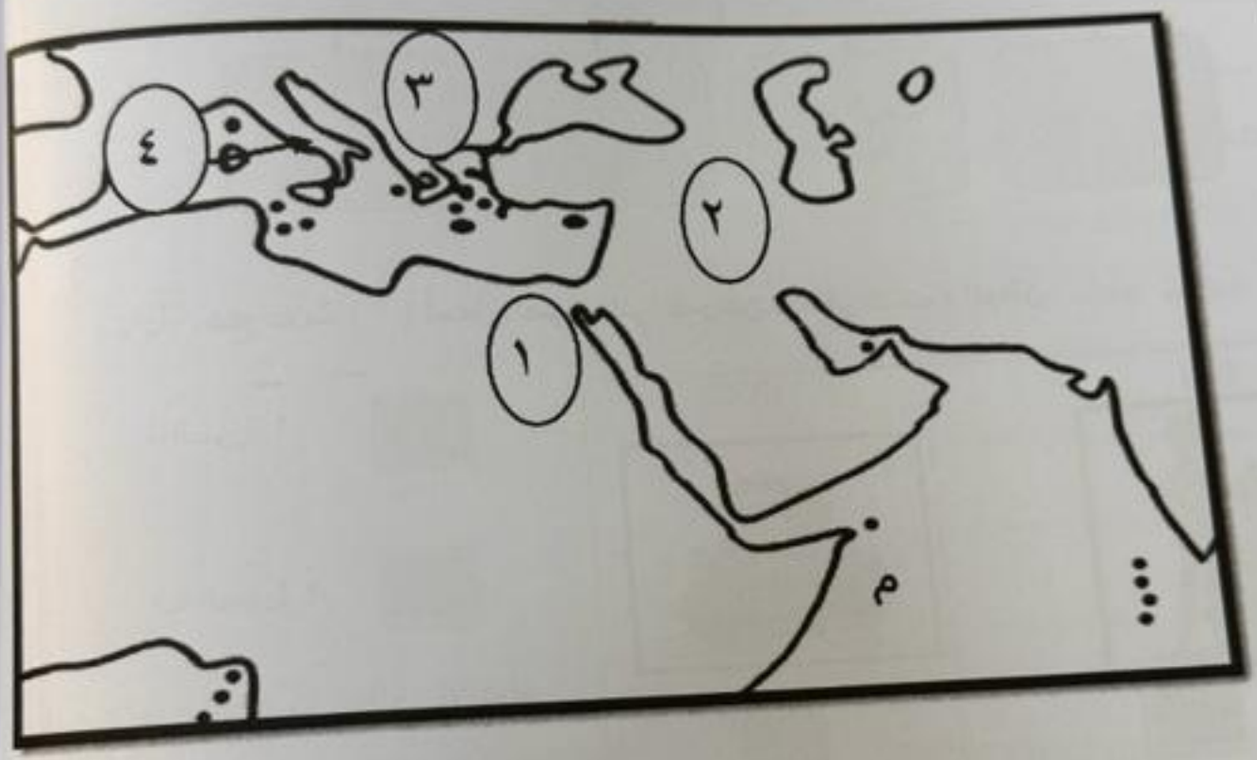

ثانيـــاً: ادرس الخريطة التي أمامك ثم أجب عن الأسئلة التالية:

١. حدد رقم الحضارة التي وضحت على خرائطها خطوط الطول ودوائر العرض. .....

٢. اكتب على الخريطة المسطح المائي المشار إليه بالحرف (م). .....

٣.علل: قيام الشعب المحدد بالرقم (٢) باستخدام الطين في رسم الخرائط.

.....

يتبع /N

تابع السؤال الرابع:

ثالثاً: اقترح لزملائك في الصف بعضاً من الأعمال التطوعية التي يمكنكم القيام بها في المجتمع.

.....

.....

٦

السؤال الخامس : أجب عن الأسئلة التالية:

أولاً : رتب الأحداث التاريخية التالية بكتابة الأرقام (٣،٢،١) أمام كل عبارة مرتبة من الأقدم إلى الأحدث:

(.....) ارسال هناءة بن مالك جيشاً إلى أخيه في كرمان

(.....) هجرة القبائل العربية من جنوب شبه الجزيرة العربية إلى عُمان.

(.....) تولي الملك الجلندى حكم عمان.

ثانياً: إذا كانت الساعة ١١ صباحاً على خط جرينتش كم ستكون الساعة في لوس أنجلوس الواقعة على خط طول ١٢٠ غرب جرينتش؟ مع كتابة خطوات الحل.

.....

.....

.....

٦

انتهت الأسئلة مع الدعاء للجميع بالتوفيق والنجاح.