تم تحميل هذا الملف من موقع المناهج العمانية

موقع المناهج العمانية

www.alManahj.com/om

الملف اختبار تجريبي نموذج أول

روابط مواقع التواصل الاجتماعي بحسب الصف الثامن

روابط مواد الصف الثامن على تلغرام

التربية الاسلامية	اللغة العربية	اللغة الانجليزية	الرياضيات

المزيد من الملفات بحسب الصف الثامن والمادة اجتماعيات في الفصل الأول

1	امتحان وإجابة الأسئلة الرسمية للفصل الدراسي الأول الدور الأول 20162017
2	تحميل كتاب الطالب
3	تجميع أسئلة سنوات سابقة
4	أسئلة وإجابة الامتحان الرسمي الدور الأول والثاني
5	أسئلة وإجابة الامتحان الرسمي الدور الأول والثاني

سلطنة عُمان
وزارة التربية والتعليم

المديرية العامة للتربية والتعليم بمحافظة ظفار

مدرسة:

امتحـان مادة : الدراسات الاجتماعية

للصف : الثامن

للعام الدراسي 1441/1442هـ - 2020/2021م

الدور الأول - نهاية العام الدراسي

●زمن الامتحان : (ساعة ونصف) ●عدد صفحات أسئلة الامتحان: (5) صفحات.

●الإجابة في الدفتر نفسه .

اسم الطالب			
المدرسة		الصف	

السؤال	الدرجة		التوقيع بالاسم	
	بالأرقام	بالحروف	المصحح الأول	المصحح الثاني
1				
2				
3				
4				
5				
المجموع			جمعه	مراجعة الجمع
المجموع الكلي				

almanahj.com/om

المادة: الدراسات الاجتماعية الصف:الثامن الدور الأول – نهاية العام الدراسي العام الدراسي2021/2020م

أجب عن جميع الأسئلة الآتية

السؤال الأول:

اختر الإجابة الصحيحة من بين البدائل المعطاة فيما يأتي:

1- **من الصحف التي ظهرت في شرق أفريقيا في عهد دولة البوسعيد:**

أ- الوطـن ب- النـــور ج- الفلـــق د- العقيـــدة

2- الصورة التي تشير إلى حصن البريمي الذي بناه السيد سعيد بن سلطان:

أ- 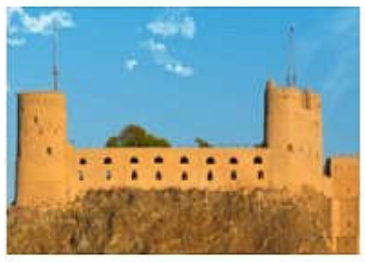

ب- 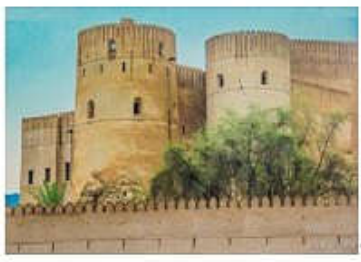

ج- 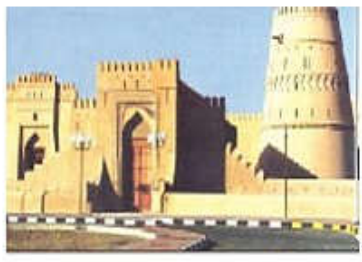

د- 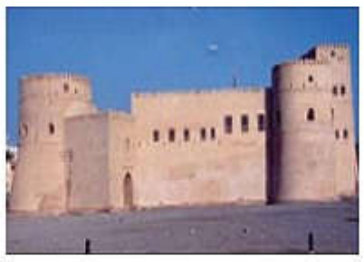

3- **من البضائع التي تجلبها السفن العمانية عند عودتها من الهند:**

أ- اللؤلؤ والبخـــــور واللبان ب- اللؤلؤ والبخـــــور واللبان

ج- الأرز والنحاس والصندل د- الصوف واللبان والفواكه

4-

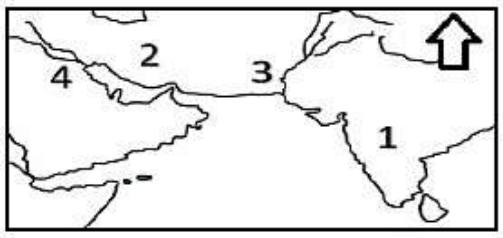

الرقم الذي يشير إلى موقع الدولة التي نافست عمان من أجل الحصول على السيادة البحرية:

أ- 1 ب-2 ج-3 د-4

5- **النسبة التي تشكلها جميع المياه المالحة على سطح الأرض مقارنة بنسبة المياه العذبة:**

أ-

المياه المالحة	%81
المياه العذبة	%19

ب-

المياه المالحة	%71
المياه العذبة	%29

ج-

المياه المالحة	%91
المياه العذبة	%29

د-

المياه المالحة	%97
المياه العذبة	%3

6- **الدولة العربية التي يقع فيها الســـد العالـي:**

أ- العــراق ب- سوريـــا ج- مصـــر د- السودان

7- **نسبة سكان العالم الذين يعيشون في مناطق تواجه مخاطر العجز المائي:**

أ- الســـدس ب- الربـــع ج- الثلث د- النصـف

8- **المعدل السنوي لسقوط لأمطار في سلطنة عمان الواقعة ضمن الإقليم المداري الجاف:**

أ- 50 ملم ب- 100 ملم ج- 150 ملم د- 200 ملم

9- **يعد من أوائل الكتب الإسلامية التي ترجمت وطبعت لتنتشر في المعاهد الأوروبية:**

أ- القانـون ب- الكامـــل ج- الحاوي د- الجمهرة

يتبع/2

almanahj.com/om

تابع السؤال الأول:

10- الدولة التي استطاع بحارتها الوصول إلى طريق الهنـــد:

أ- أسبانيـــا ب- البرتغال ج- فرنســـا د- أنجلترا

11- الصورة التي تدل على المحرك البخاري الذي اخترعه جيمس واط:

أ- 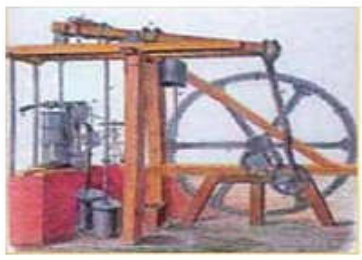

ب- 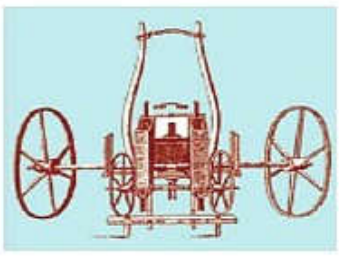

ج- 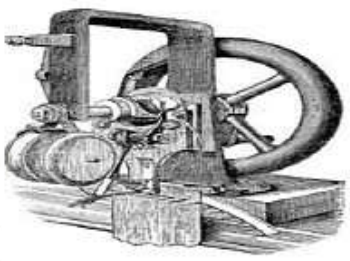

د- 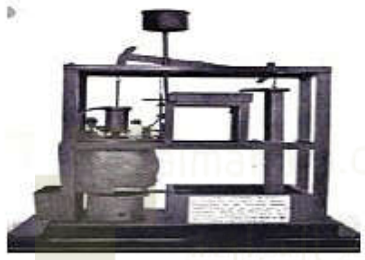

12- من الآلات التي اخترعت في الولايات المتحدة الإمريكية عام 1831م:

أ- آلة لبـــذر الحبـــوب ب- آلة حصاد تجرها الخيول

ج- مغزل آلي سريع د- المحـــرك البخـــاري

12

السؤال الثاني:

أجب عما يأتي:

1- عـــرف ما يأتي:

أ- الثـــورة الصناعية

ب- الفلـــج

ج- البحيرات

2- فسر ما يأتي:

أ- حرص حكام دولة البوسعيد بإقامة علاقات دولية مع العالم.

almanahj.com/om

تابع السؤال الثاني:

ب- لم يكن تأثر العرب بالتقدم العلمي الأوروبي كبيرا.

3- ما النتيجة المترتبة على الترشيد والاقتصاد في الاستخدام المنزلي للمياه؟

8

السؤال الثالث:

أجب عما يأتي:

1- عدد اثنين مما يأتي:

أ- الجهود التي بذلتها دولة البوسعيد لتطوير التجارة.

ب- أسبـــاب مشكلة استنزاف المياه.

2- استدل على ما يأتي:

أ- تأثير تعاليم الكنيسة على حياة الأوروبيين.

ب- يعد النقل البحري أقل أنواع النقل خطورة.

8

almanahj.com/om

السؤال الرابع:

أجب عما يأتي:

1- رتب بناء المعالم العمرانية في دولة البوسعيد من الأقدم إلى الأحدث بالأرقام من 1-4:

( ) قصر بيت العلم - ( ) قصر العجائب - ( ) قلعة بيت الفلج - ( ) قصر المتوني .

2- قارن بين فلج الحمام وفلج المزارع الواقعان في محافظة مسقط من حيث نوع الفلج.

3- صف حالة أوروبا في الفترة التي ظهرت فيها الحضارة الإسلامية.

6

السؤال الخامس:

أجب عما يأتي:

1- استنتج: الأمطار المتساقطة على اليابسة أقل من الأمطار المتساقطة على المحيطات.

2-

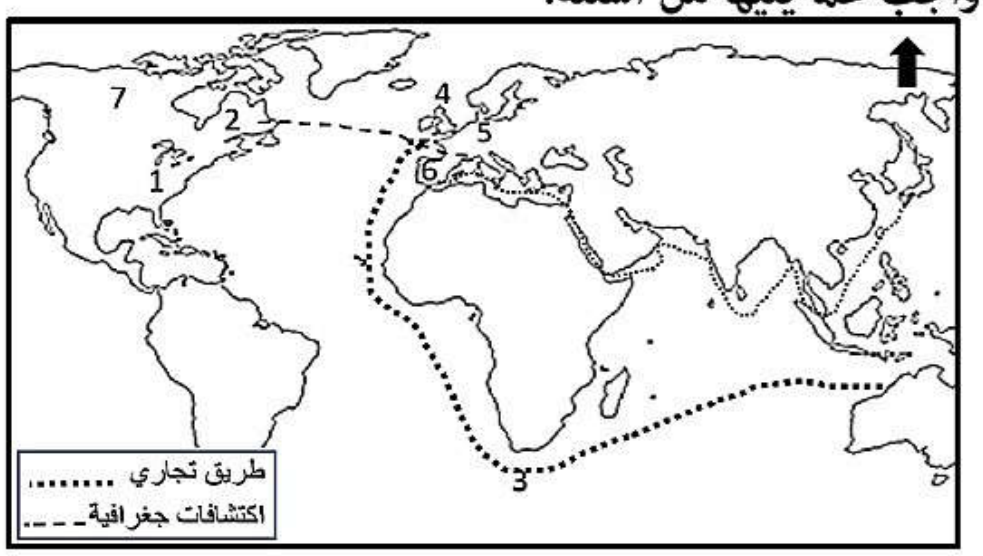

ادرس خريطة العالم الصماء وأجب عما يليها من أسئلة:

almanahj.com/om

تابع السؤال الأول:

أ- في أي عام تم عقد اتفاقية دولية بين السيد سعيد بن سلطان مع الدولة المشار إليها بالرقم1؟

ب- استخرج الرقم الذي يشير إلى الدولة التي ينتمي إليها العالم يوحنا جتنبرغ.

ج- استنتج اسم الملاح الذي اكتشف المنطقة المشار إليها بالرقم 2.

د- ما اسم الطريق التجاري الذي يشير إليه الرقم 3؟

6

انتهت الأسئلة مع الدعاء للجميع بالتوفيق والنجاح.

almanahj.com/om