تم تحميل هذا الملف من موقع المناهج السعودية

almanahj.com/sa

موقع المناهج السعودية

الملف مذكرة أرقامي للمستوى الثالث من رياض الأطفال

موقع المناهج ⇦ المناهج السعودية ⇦ رياض الأطفال ⇦ رياضيات ⇦ الفصل الأول

الملف مذكرة أرقامي للمستوى الثالث من رياض الأطفال

موقع المناهج ⇦ المناهج السعودية ⇦ رياض الأطفال ⇦ رياضيات ⇦ الفصل الأول

المزيد من الملفات بحسب رياض الأطفال والمادة رياضيات في الفصل الأول

مذكرة أرقامي

للمستوى الثالث

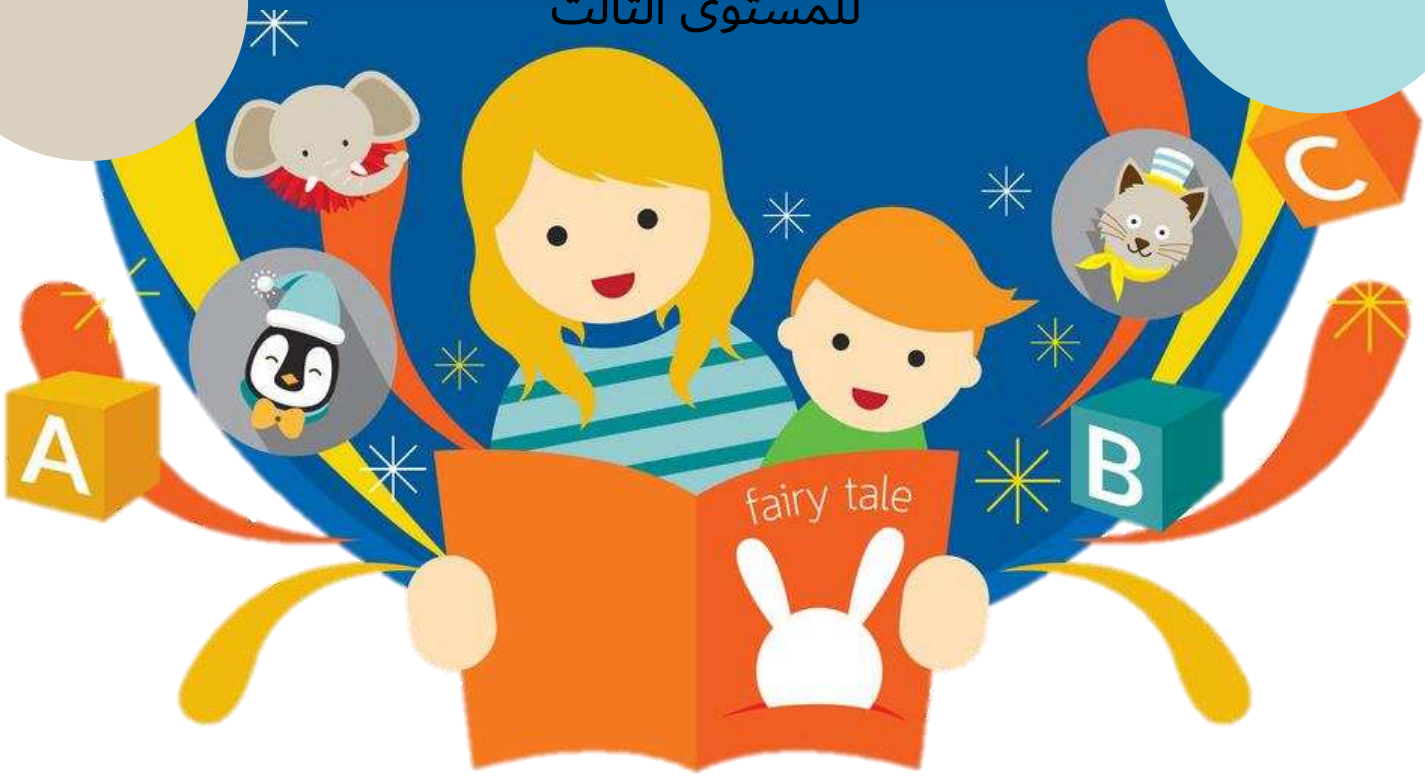

اسم الطفل:.....

اسم الفصل: .....

رقم ١

١

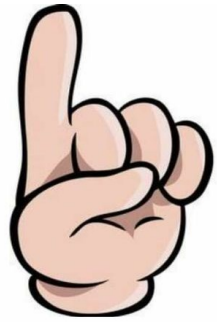

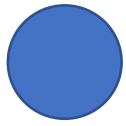

١	١	١
١	١	١

almanahj.com/sa
المناهج السعودية

أضع دائرة حول المجموعة التي تحتوي على الرقم ١ :

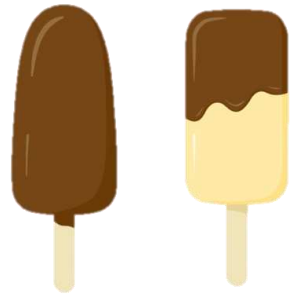

رقم ٢

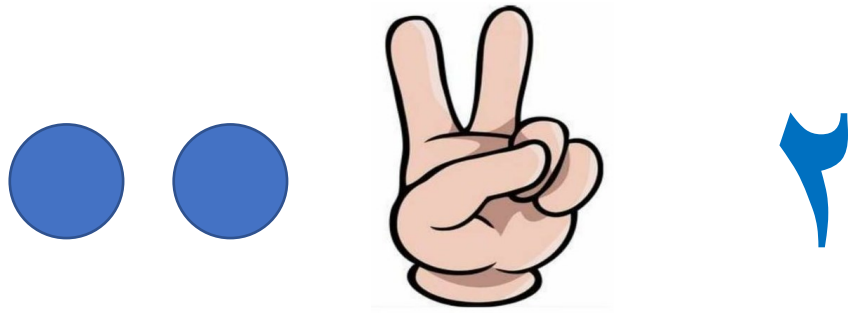

٢	٢	٢

almanahj.com/sa
المناهج السعودية

أضع دائرة حول المجموعة التي تحتوي على الرقم ٢ :

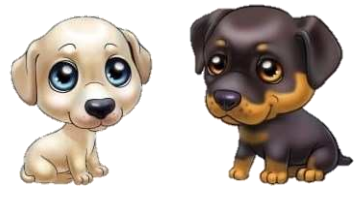

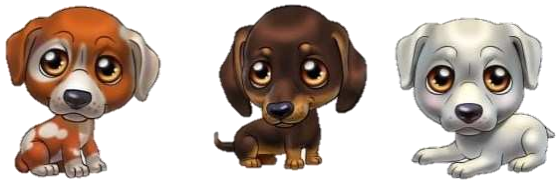

رقم ٣

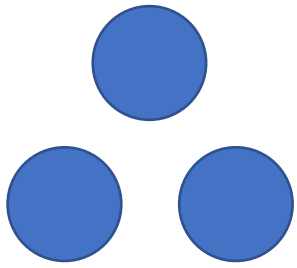

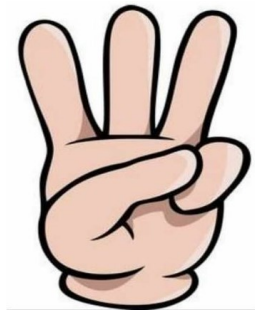

٣

٣	٣	٣
٣	٣	٣

almanahj.com/sa
المناهج السعودية

أضع دائرة حول المجموعة التي تحتوي على الرقم ٣ :

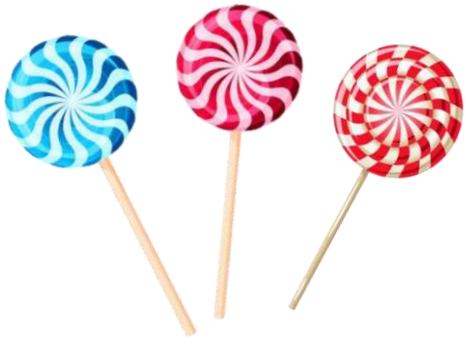

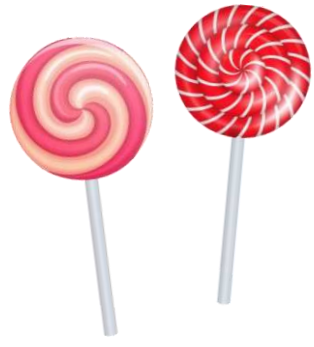

رقم ٤

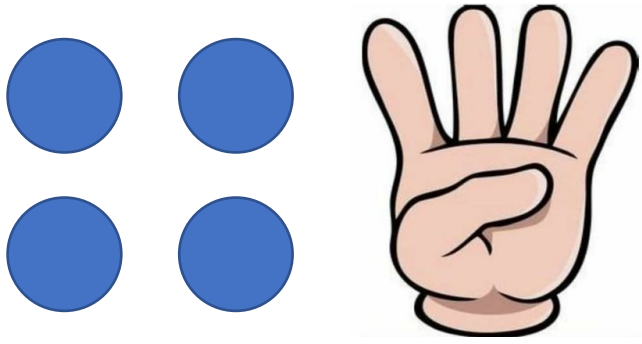

٤

٤	٤	٤
٤	٤	٤

almanahj.com/sa
المناهج السعودية

أضع دائرة حول المجموعة التي تحتوي على الرقم ٤ :

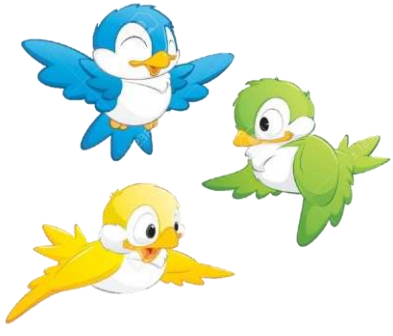

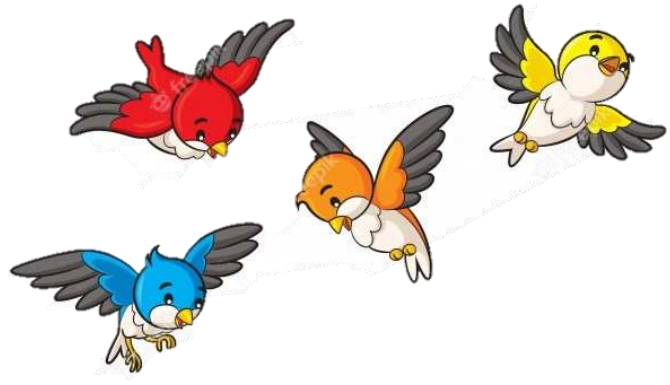

رقم ٥

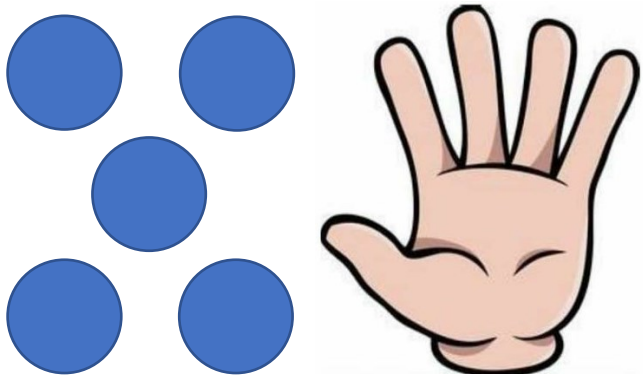

٥

٥	٥	٥

almanahj.com/sa
المناهج السعودية

أضع دائرة حول المجموعة التي تحتوي على الرقم ٥ :

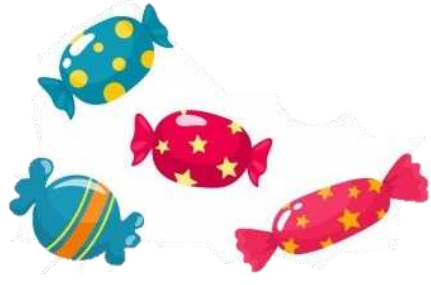

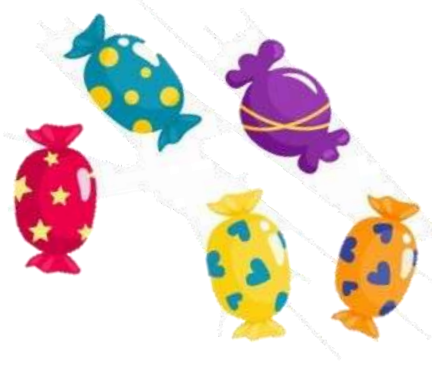

رقم ٦

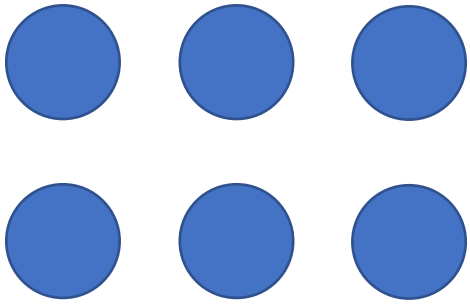

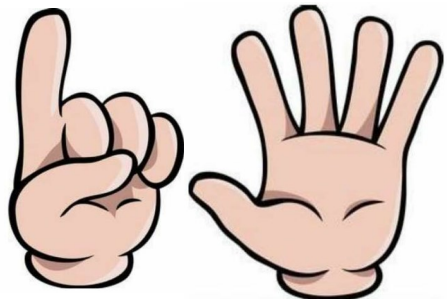

٦

٦	٦	٦
٦	٦	٦

almanahj.com/sa
المناهج السعودية

أضع دائرة حول المجموعة التي تحتوي على الرقم ٦ :

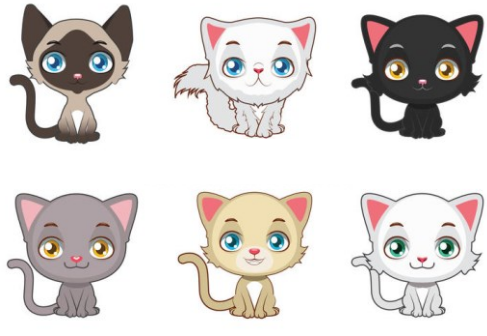

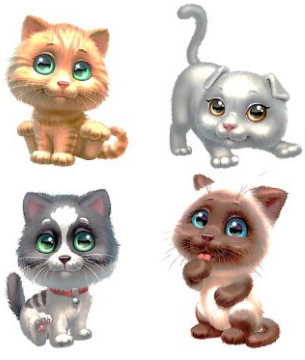

رقم ٧

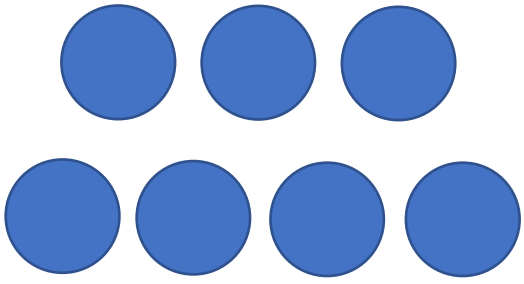

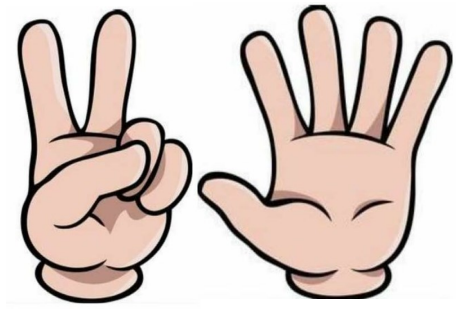

٧

٧	٧	٧
٧	٧	٧

almanahj.com/sa
المناهج السعودية

أضع دائرة حول المجموعة التي تحتوي على الرقم ٧ :

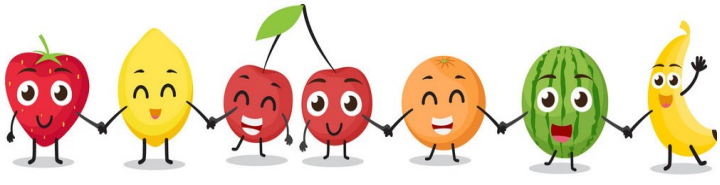

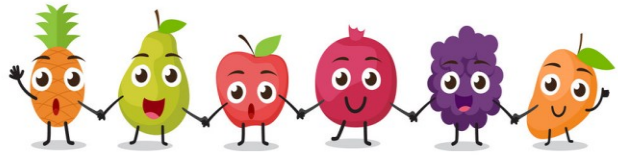

رقم ٨

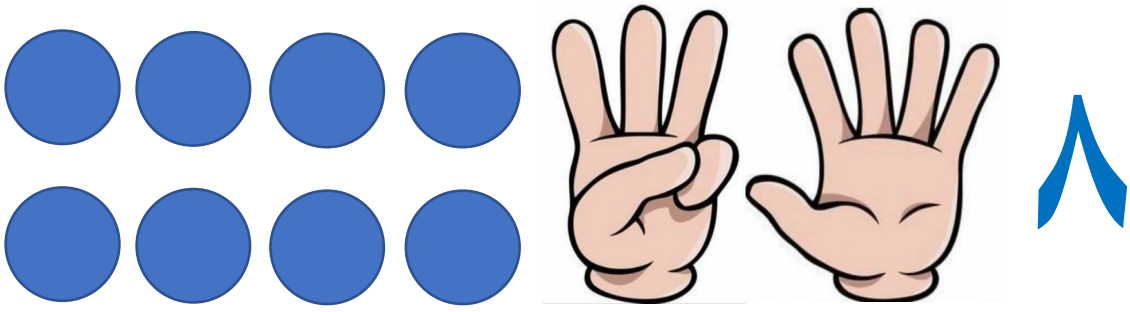

٨	٨	٨
٨	٨	٨

almanahj.com/sa
المناهج السعودية

أضع دائرة حول المجموعة التي تحتوي على الرقم ٨ :

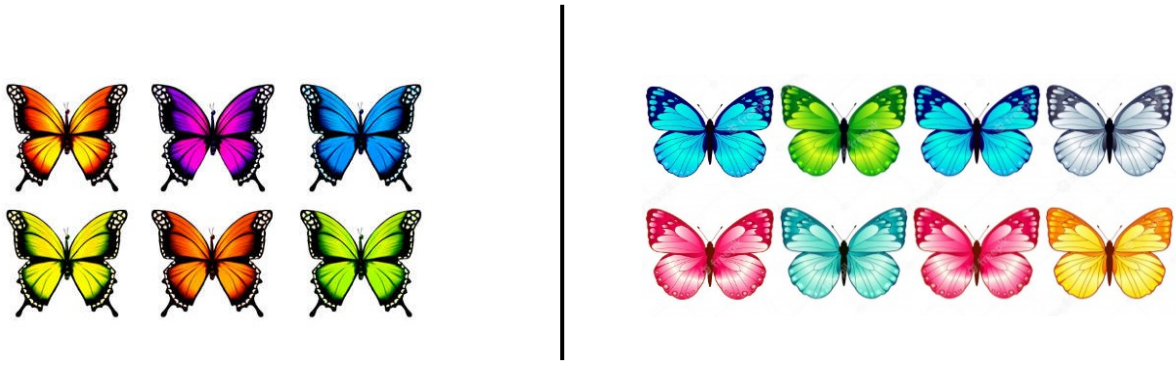

رقم ٩

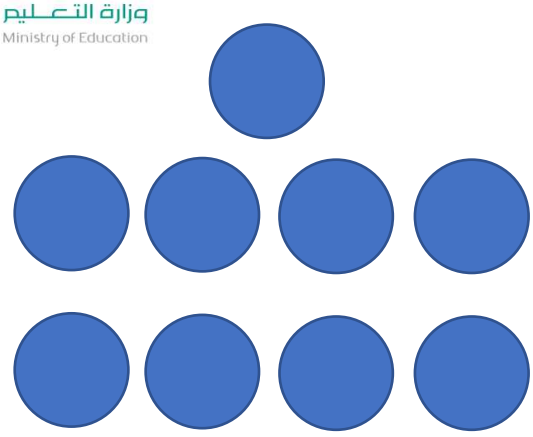

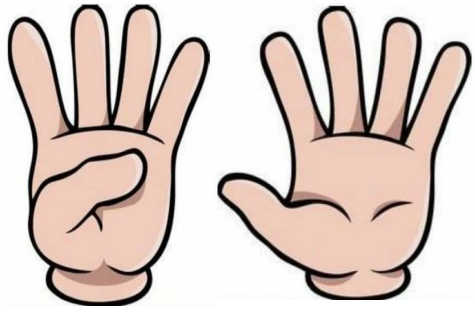

٩

٩	٩	٩
٩	٩	٩

almanahj.com/sa
المناهج السعودية

أضع دائرة حول المجموعة التي تحتوي على الرقم ٩ :

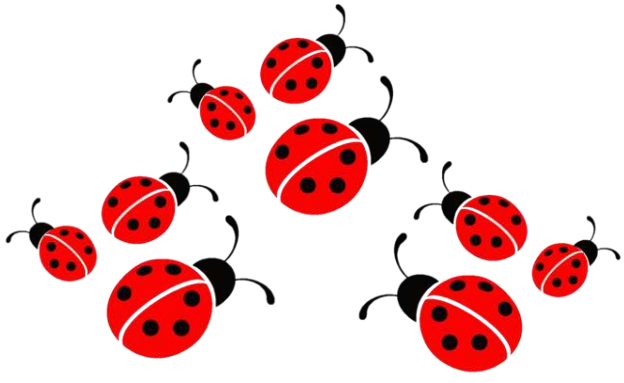

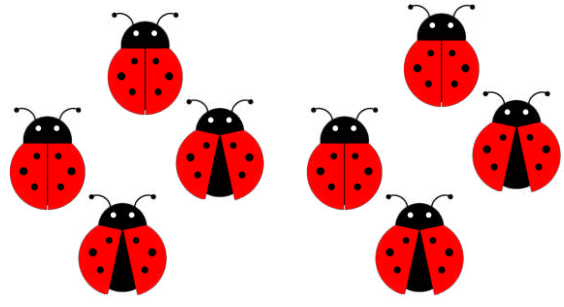

رقم ١٠

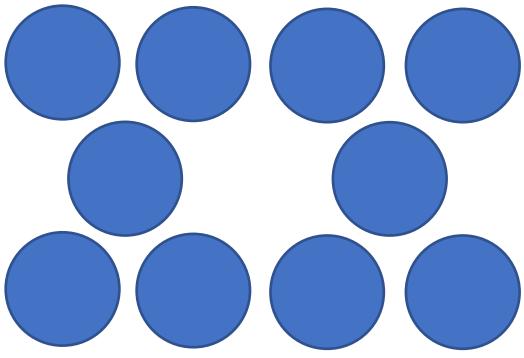

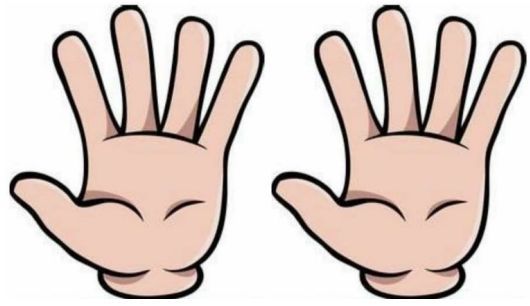

١٠

١٠	١٠	١٠
١٠	١٠	١٠

almanahj.com/sa
المناهج السعودية

أضع دائرة حول المجموعة التي تحتوي على الرقم ١٠ :

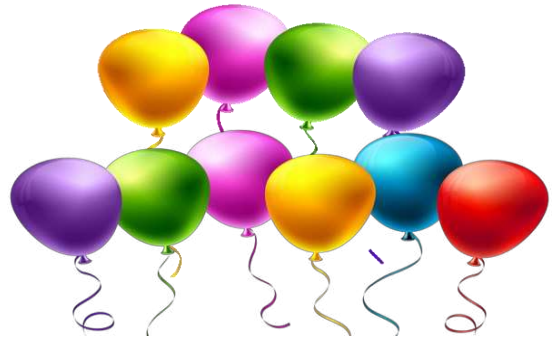

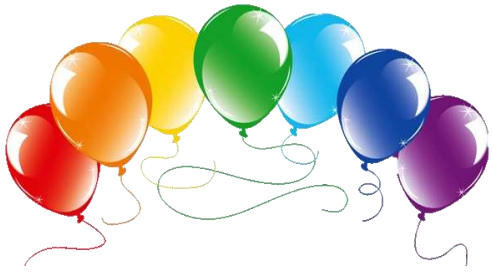

رقم ١١

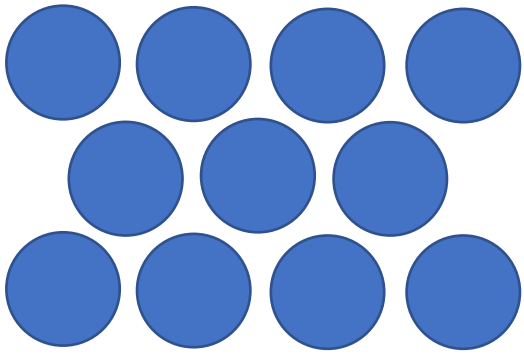

١١

١١	١١	١١
١١	١١	١١

almanahj.com/sa
المناهج السعودية

أضع دائرة حول المجموعة التي تحتوي على الرقم ١١ :

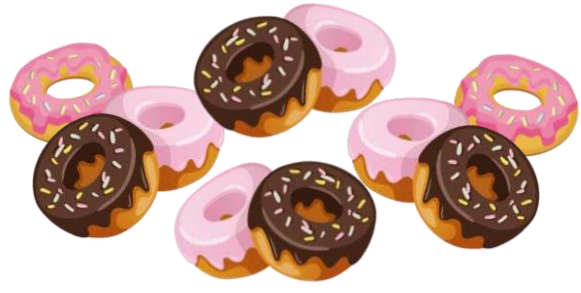

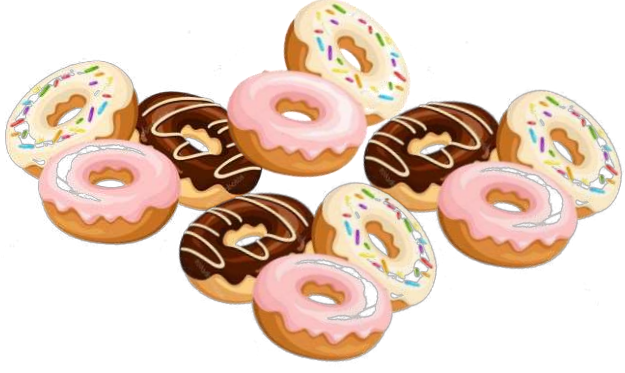

رقم ١٢

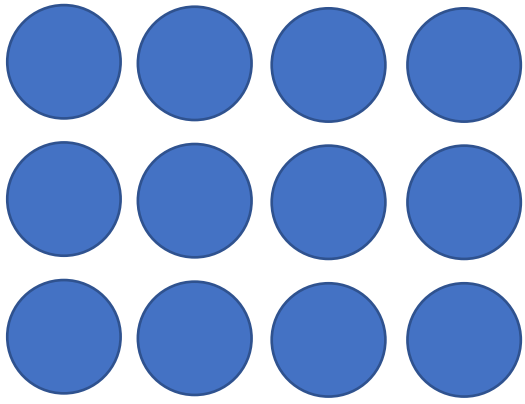

١٢

١٢	١٢	١٢
١٢	١٢	١٢

almanahj.com/sa
المناهج السعودية

أضع دائرة حول المجموعة التي تحتوي على الرقم ١٢ :

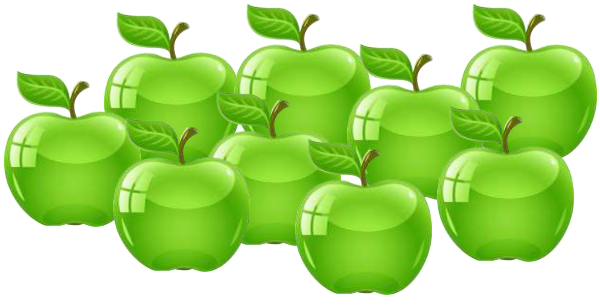

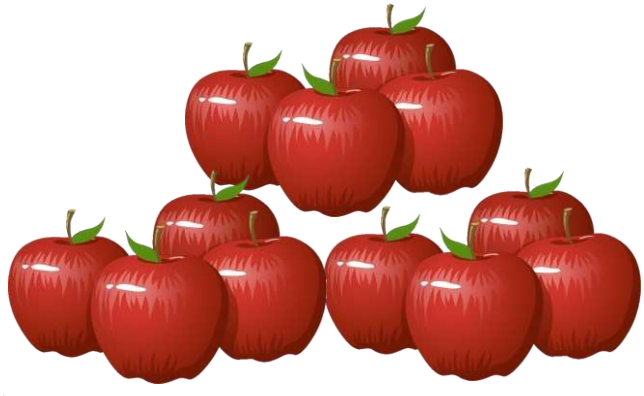

رقم ١٣

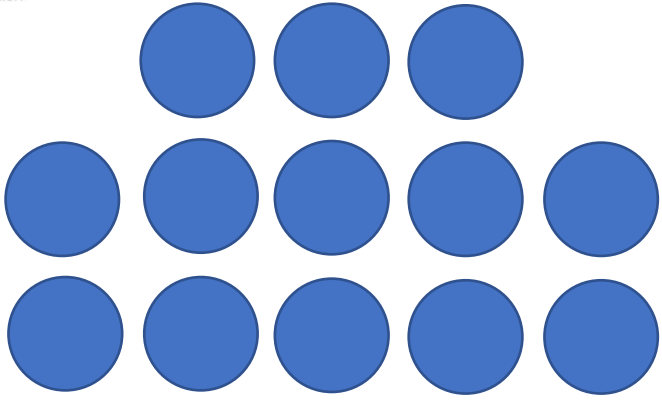

١٣

١٣	١٣	١٣
١٣	١٣	١٣

almanahj.com/sa
المناهج السعودية

أضع دائرة حول المجموعة التي تحتوي على الرقم ١٣ :

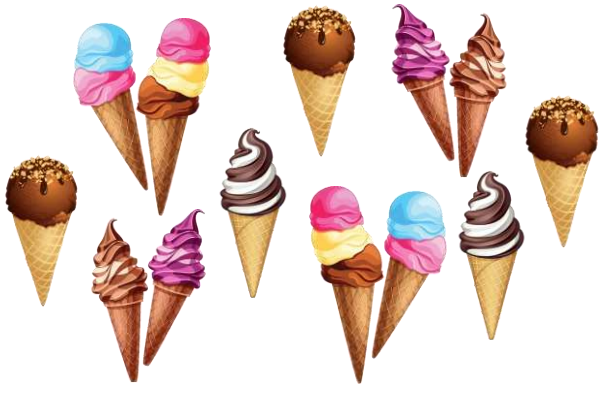

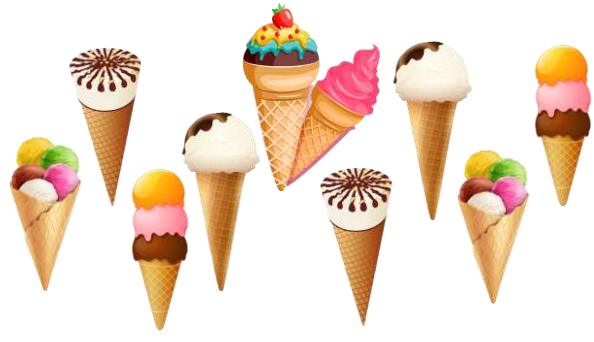

رقم ١٤

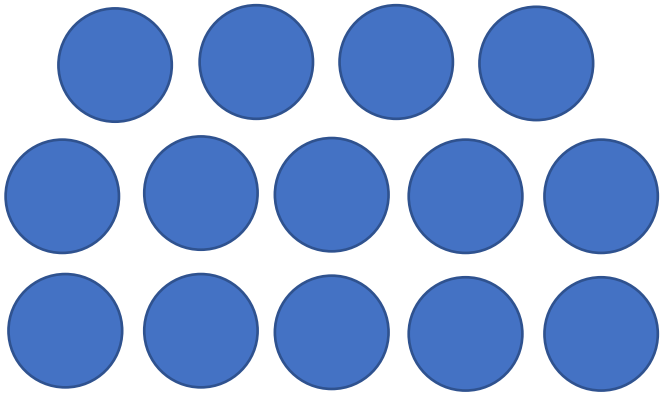

١٤

١٤	١٤	١٤
١٤	١٤	١٤

almanahj.com/sa
المناهج السعودية

أضع دائرة حول المجموعة التي تحتوي على الرقم ١٤ :

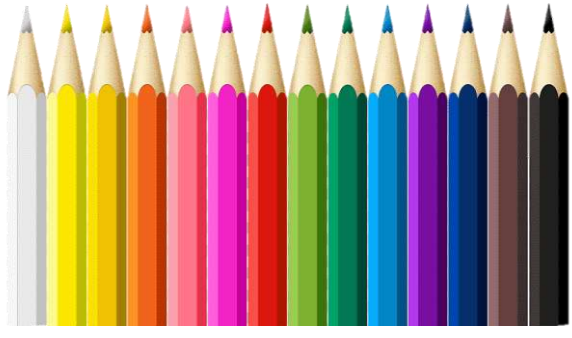

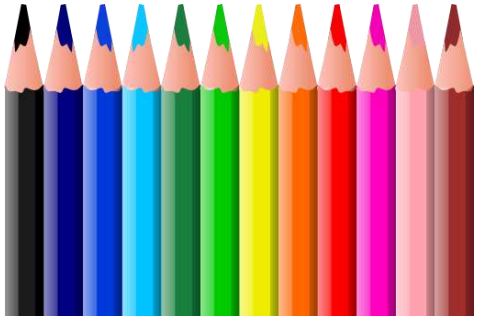

رقم ١٥

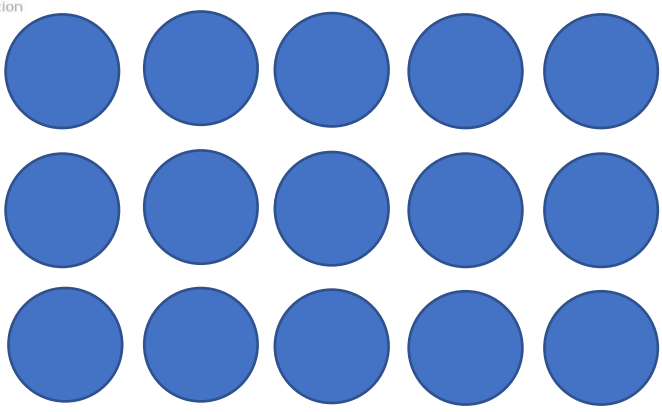

١٥

١٥	١٥	١٥
١٥	١٥	١٥

almanahj.com/sa
المناهج السعودية

أضع دائرة حول المجموعة التي تحتوي على الرقم ١٥ :

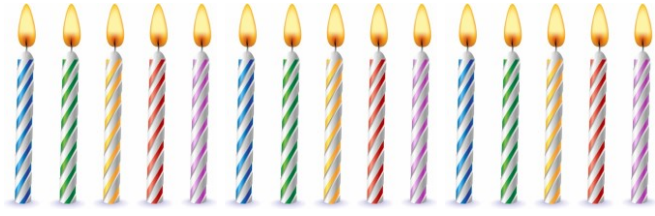

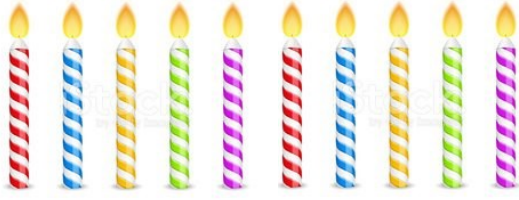

رقم ١٦

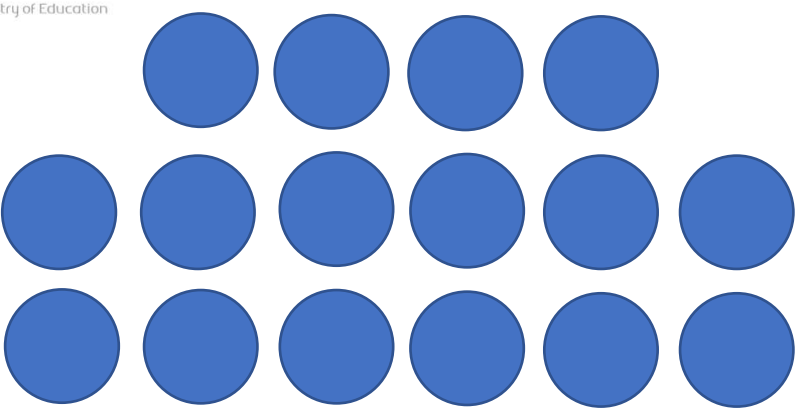

١٦

١٦	١٦	١٦
١٦	١٦	١٦

almanahj.com/sa
المناهج السعودية

أضع دائرة حول المجموعة التي تحتوي على الرقم ١٦ :

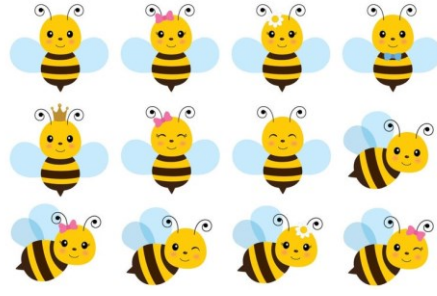

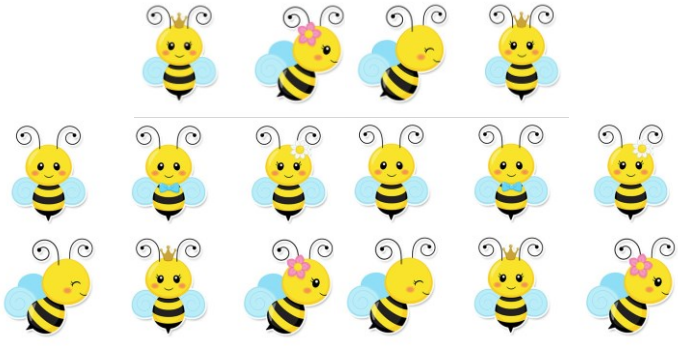

رقم ١٧

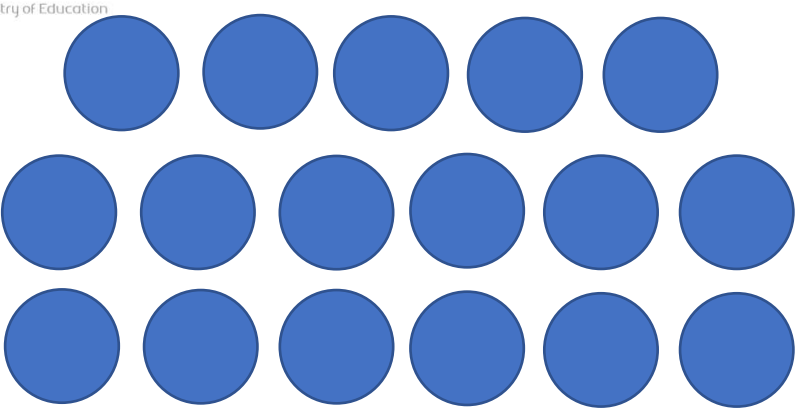

١٧

١٧	١٧	١٧
١٧	١٧	١٧

almanahj.com/sa
المناهج السعودية

أضع دائرة حول المجموعة التي تحتوي على الرقم ١٧ :

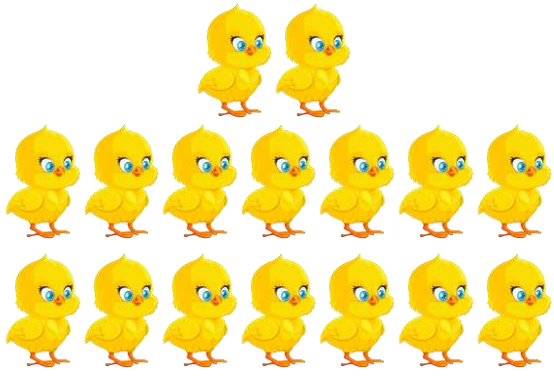

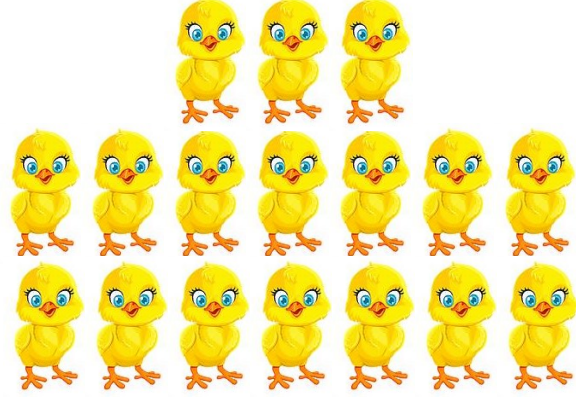

رقم ١٨

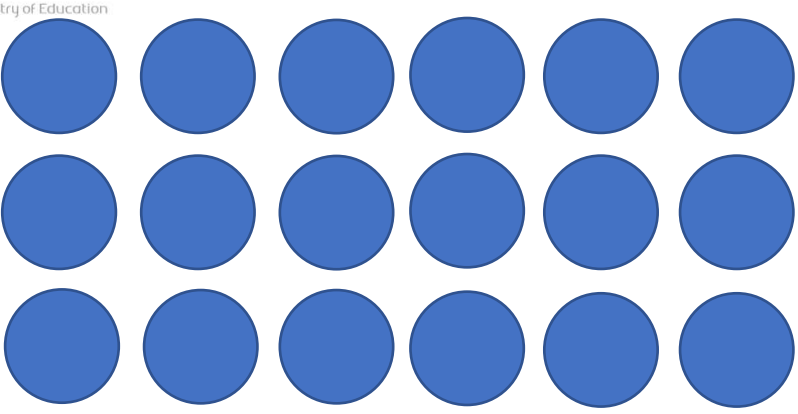

١٨

١٨	١٨	١٨
١٨	١٨	١٨

almanahj.com/sa
المناهج السعودية

أضع دائرة حول المجموعة التي تحتوي على الرقم ١٨ :

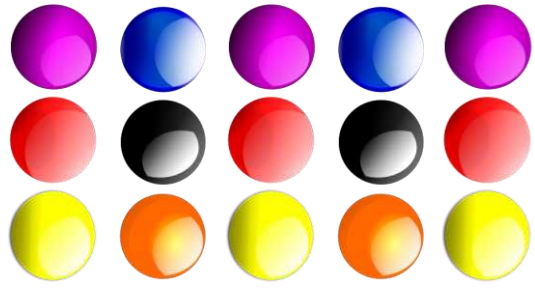

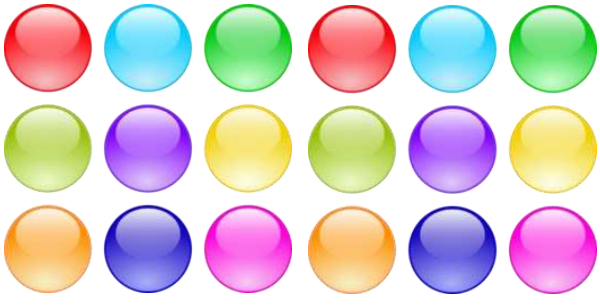

رقم ١٩

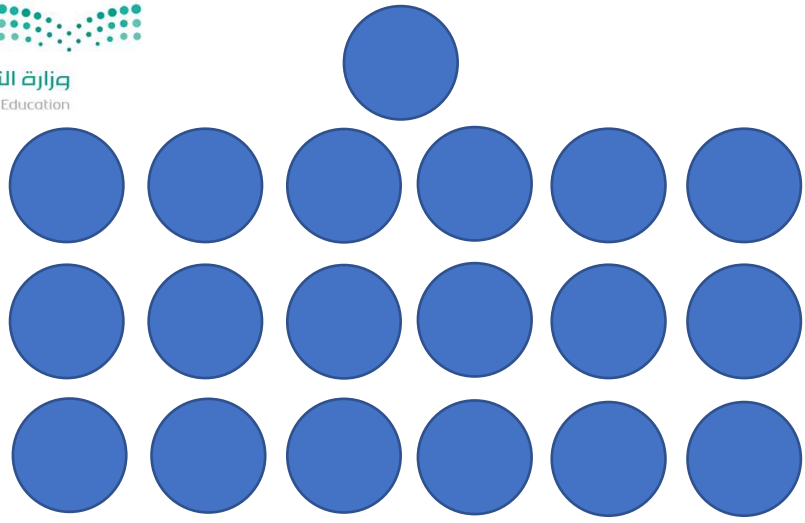

١٩

١٩	١٩	١٩
١٩	١٩	١٩

almanahj.com/sa
المناهج السعودية

أضع دائرة حول المجموعة التي تحتوي على الرقم ١٩ :

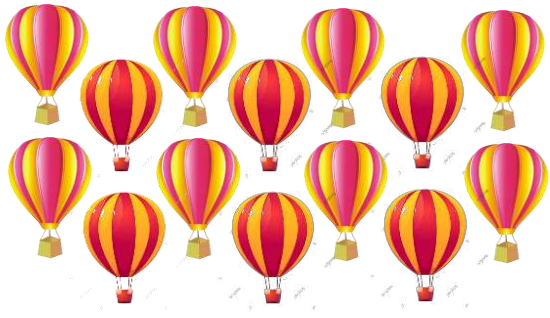

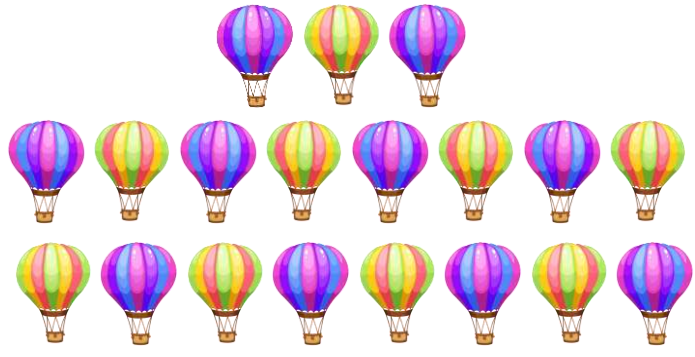

وزارة التعليم
Ministry of Education

رقم ٢٠

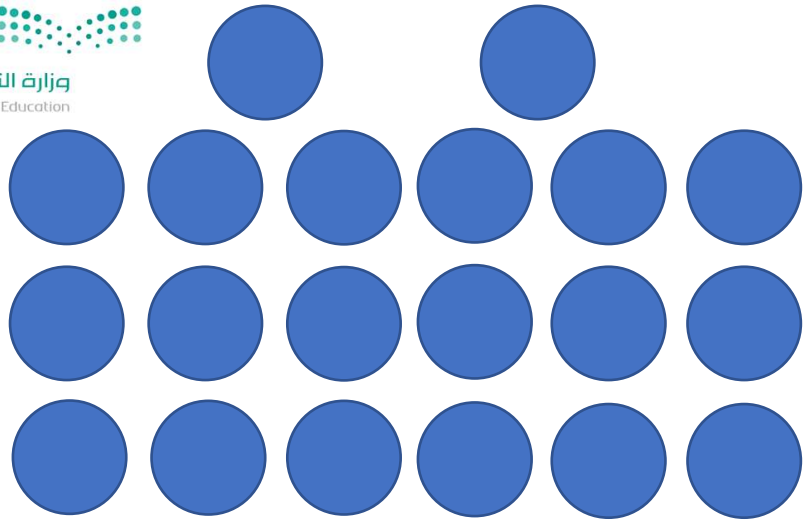

٢٠

٢٠	٢٠	٢٠
٢٠	٢٠	٢٠

almanahj.com/sa
المناهج السعودية

أضع دائرة حول المجموعة التي تحتوي على الرقم ٢٠ :

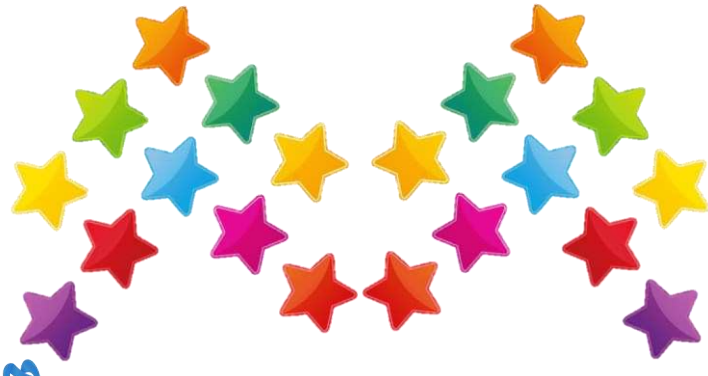

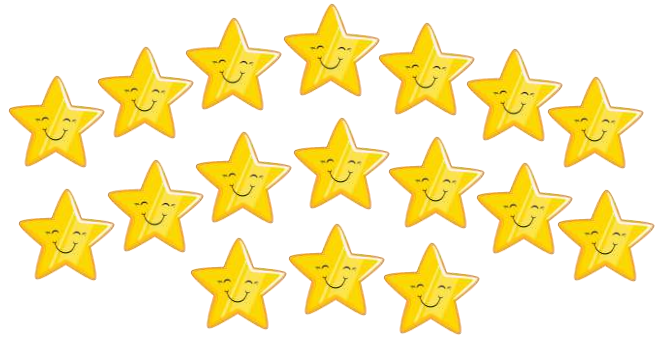

الألوان

almanahj.com/sa
المناهج السعودية

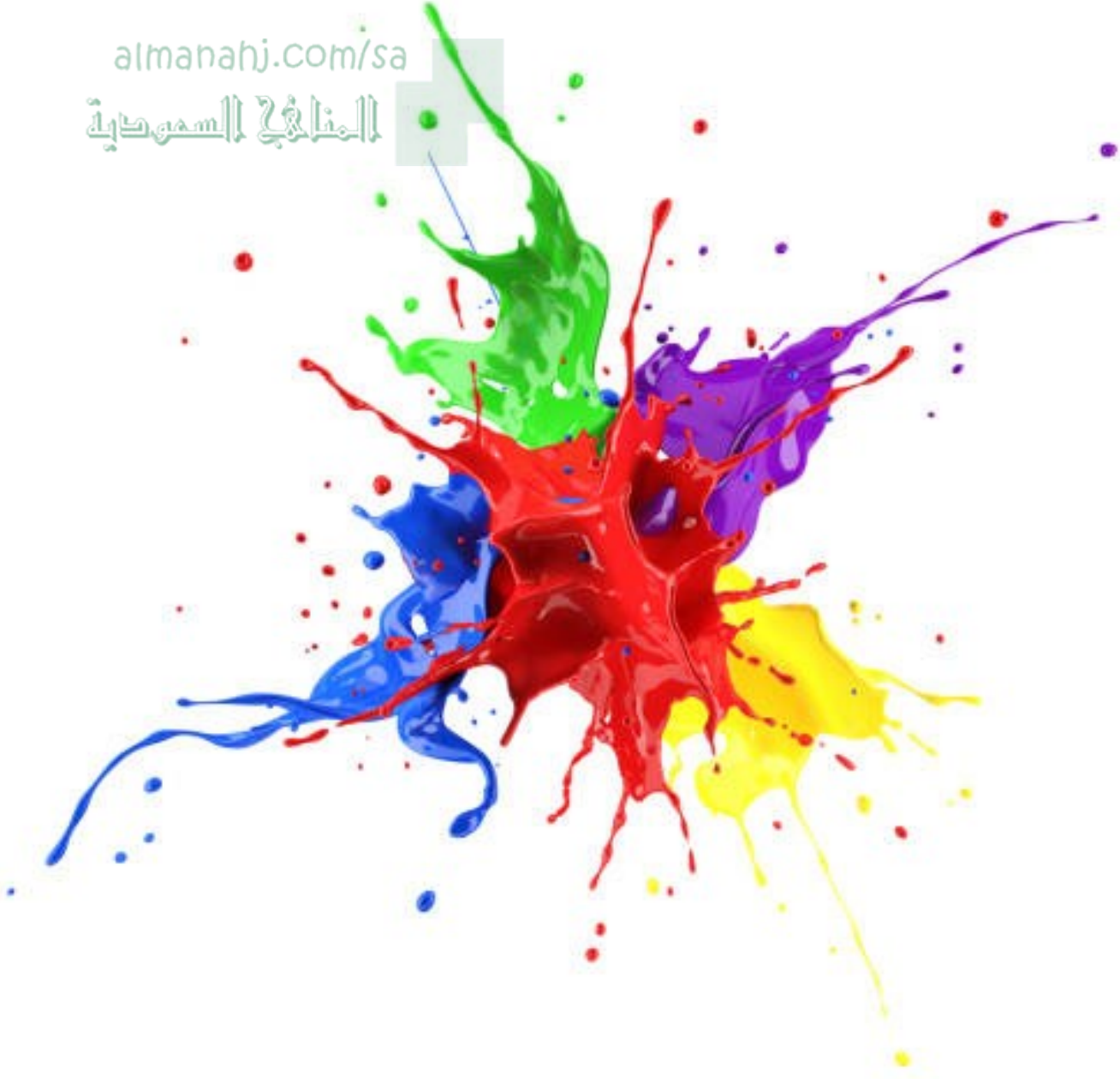

الألوان

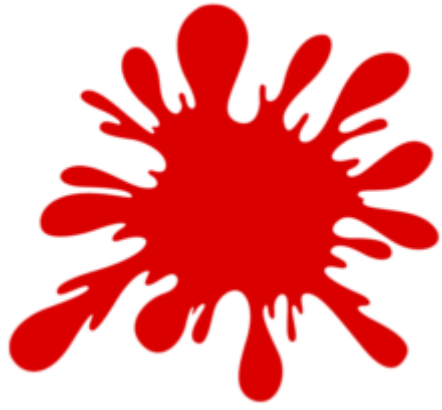

أحمر

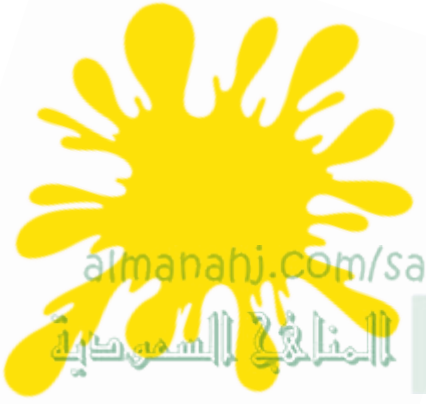

almanahj.com/sa
المناهج السعودية

أصفر

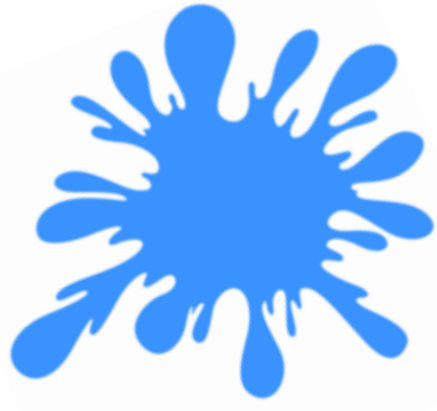

أزرق

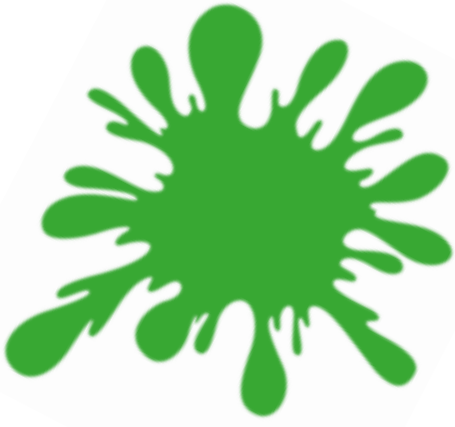

أخضر

الألوان

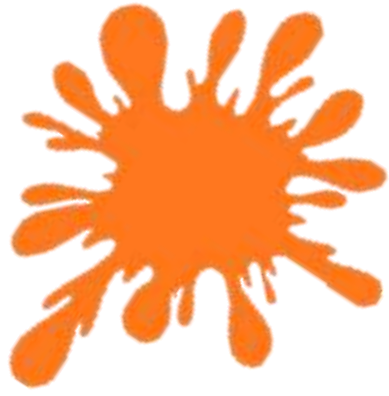

برتقالي

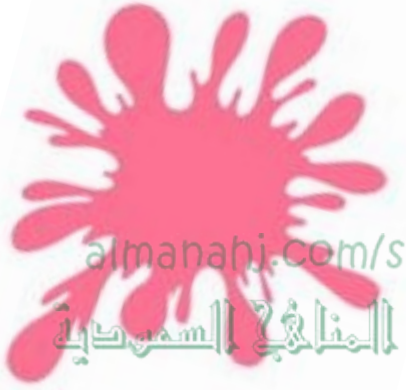

وردي

almanahj.com/sa
المناهج السعودية

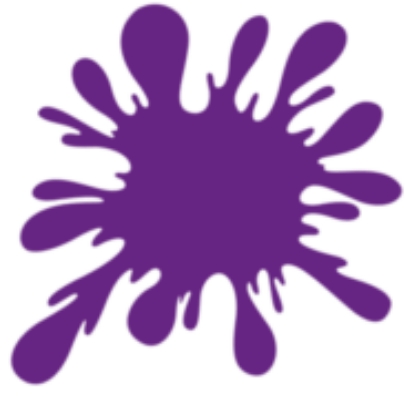

بنفسجي

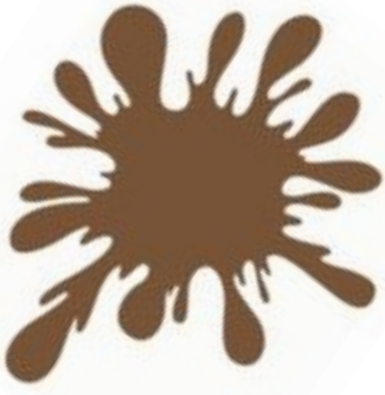

بني

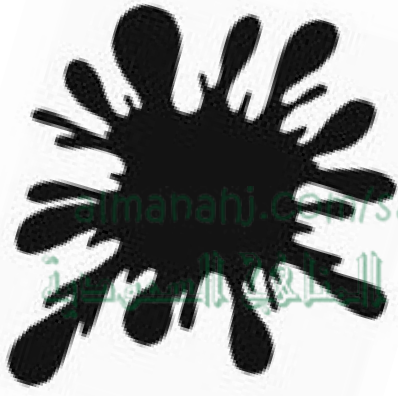

أسود

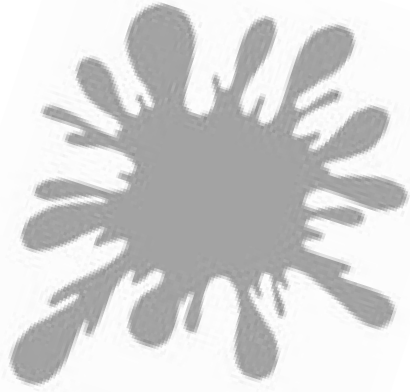

رمادي

almanahj.com/sa
المناهج السعودية

الأشكال

almanahj.com/sa
المناهج السعودية

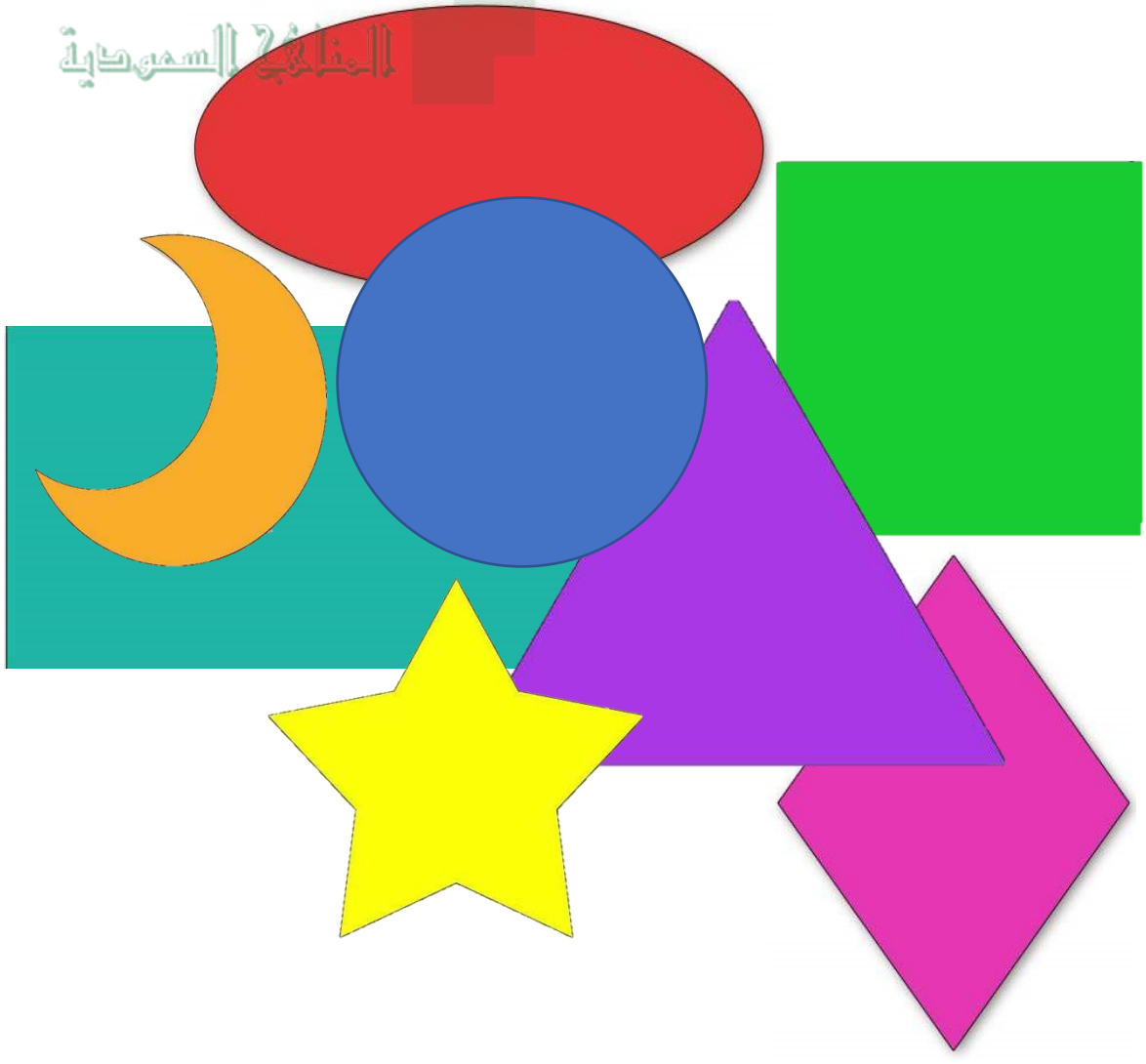

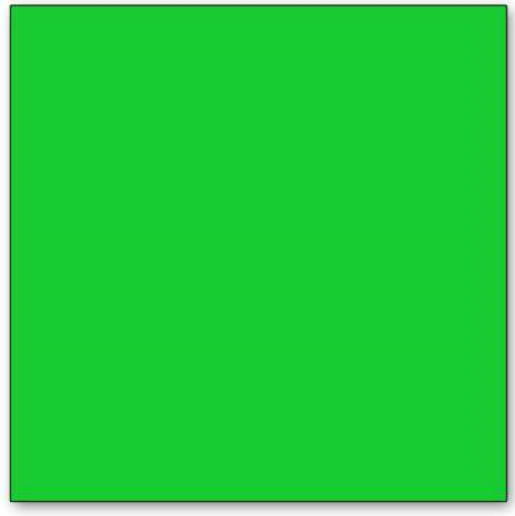

مربع

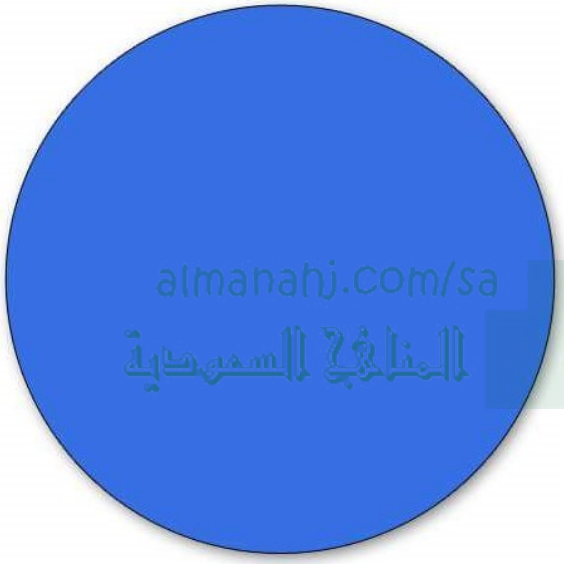

دائرة

almanahj.com/sa
المناهج السعودية

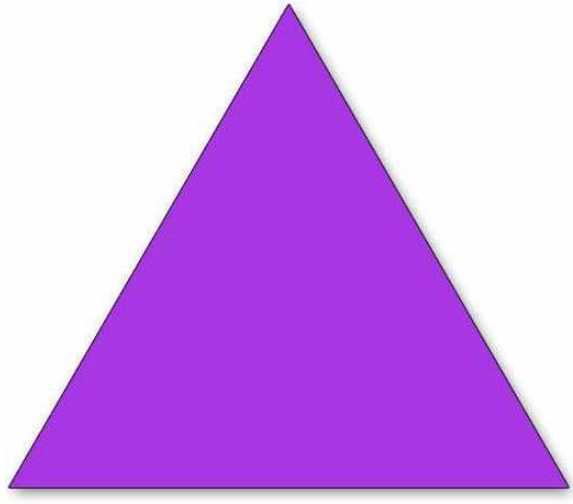

مثلث

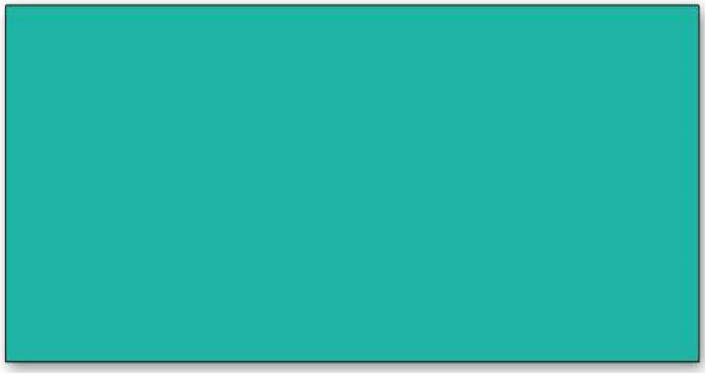

مستطيل

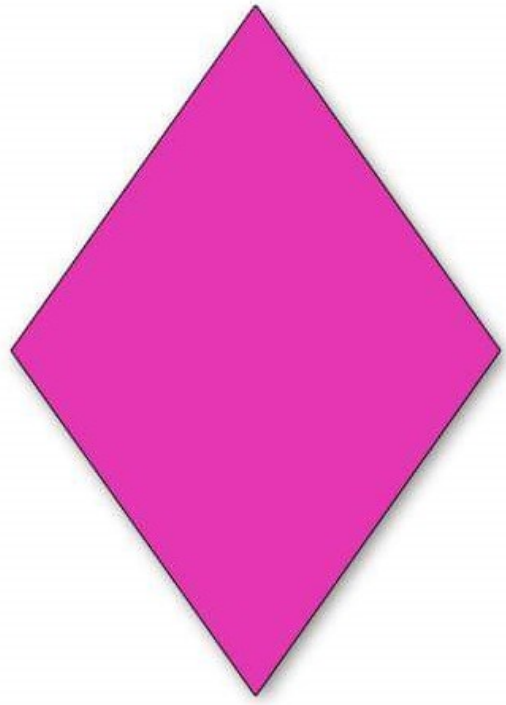

معين

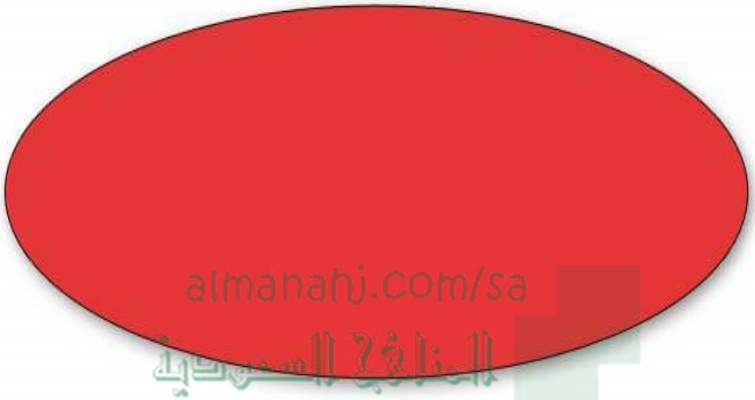

بيضوي

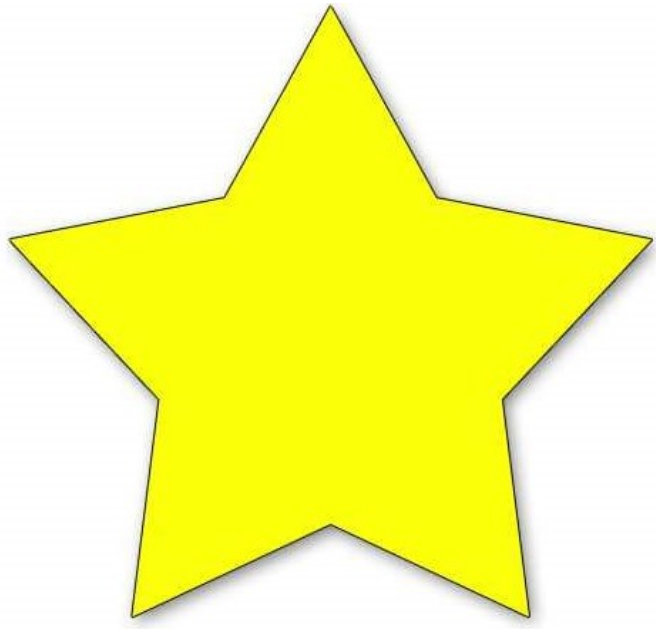

نجمة

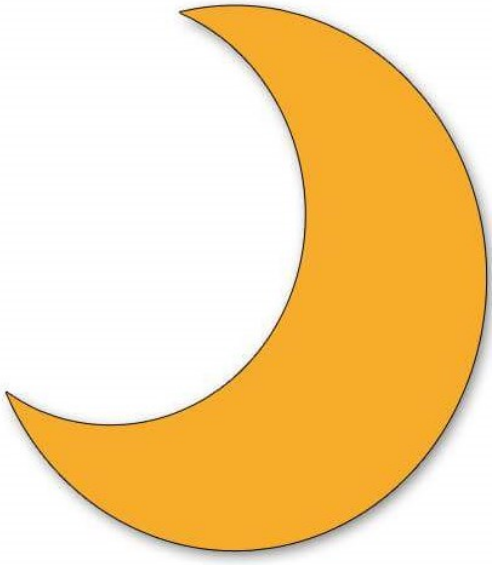

هلال

almanahj.com/sa
المناهج السعودية

تتبع الشكل..

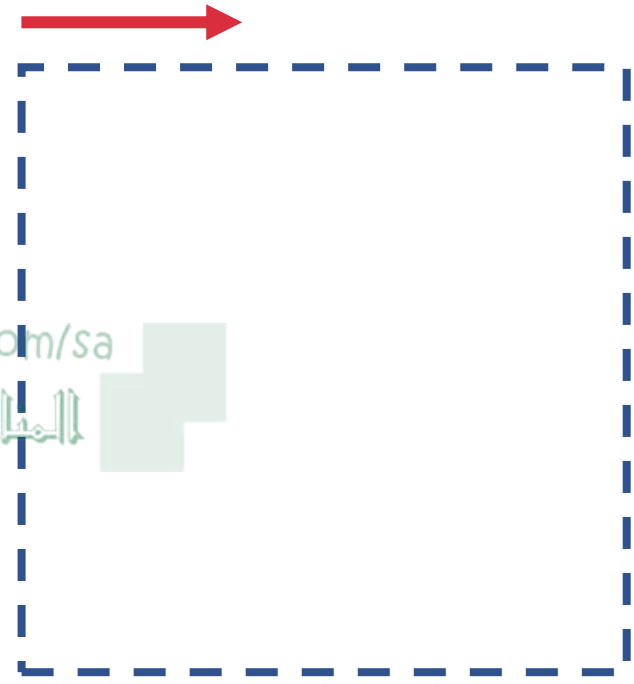

almanahj.com/sa
المناهج السعودية

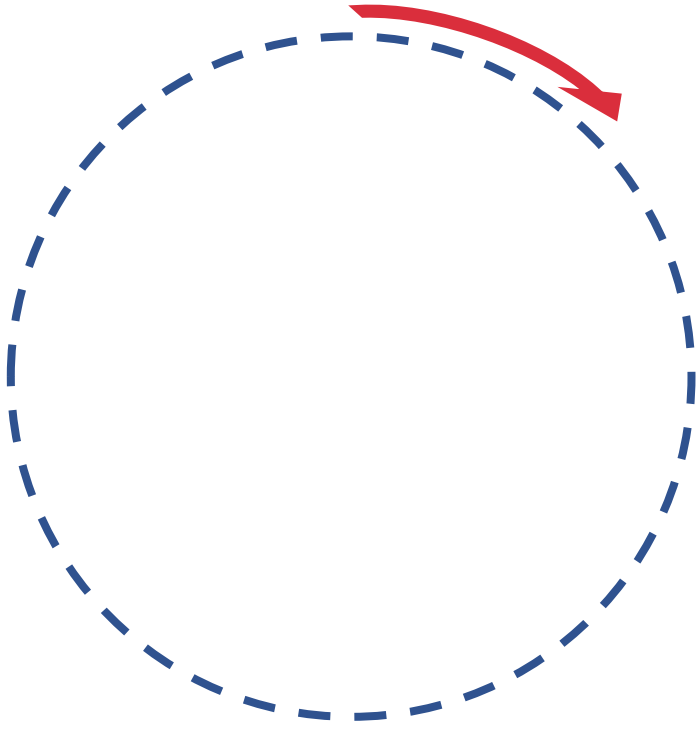

تتبع الشكل..

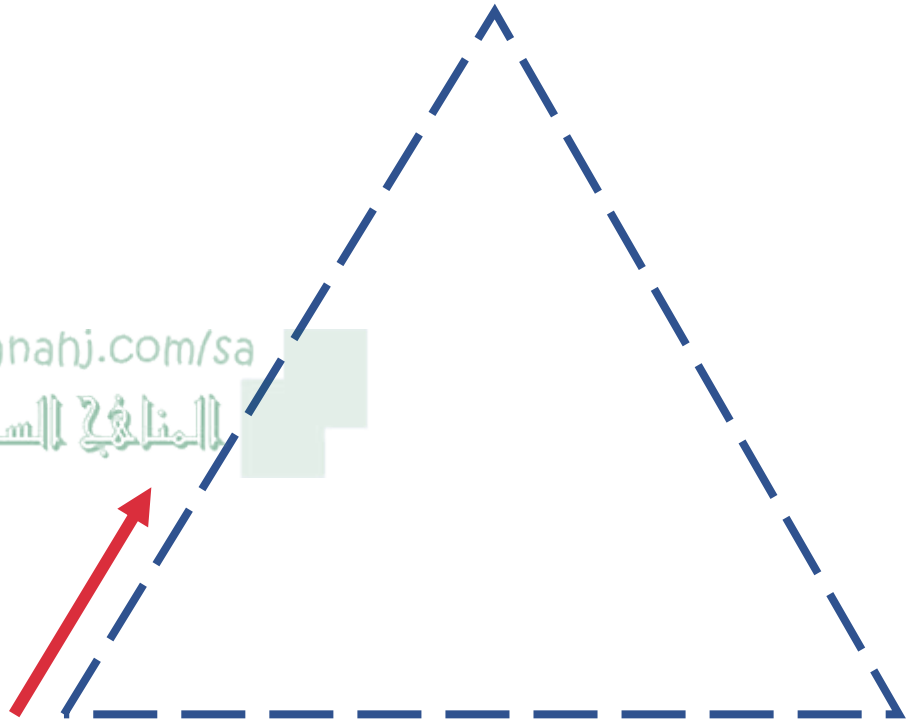

almanahj.com/sa
المناهج السعودية

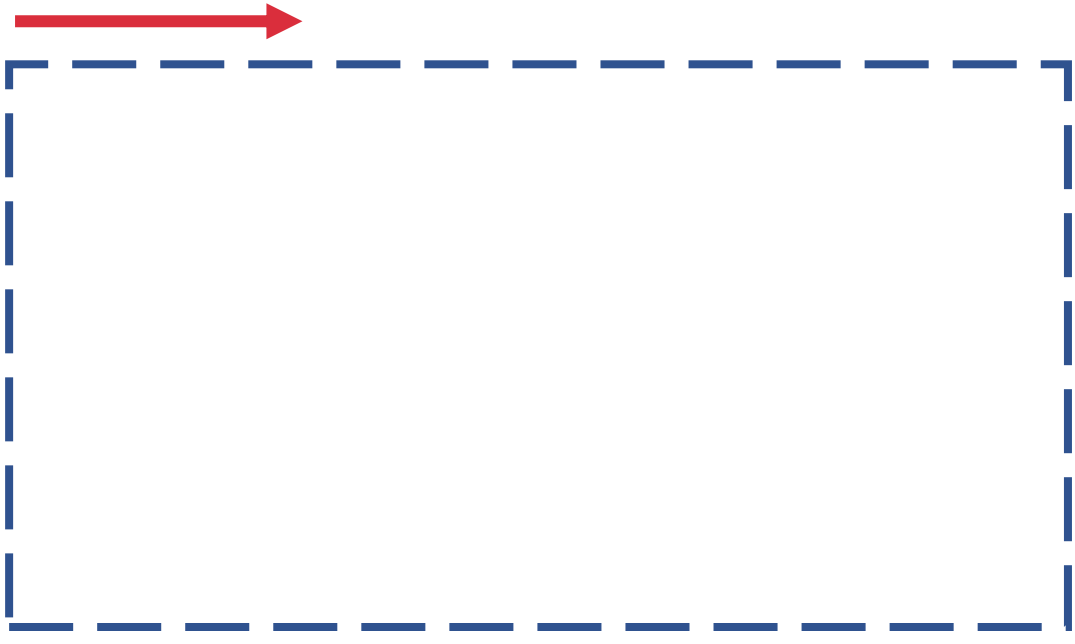

تتبع الشكل..

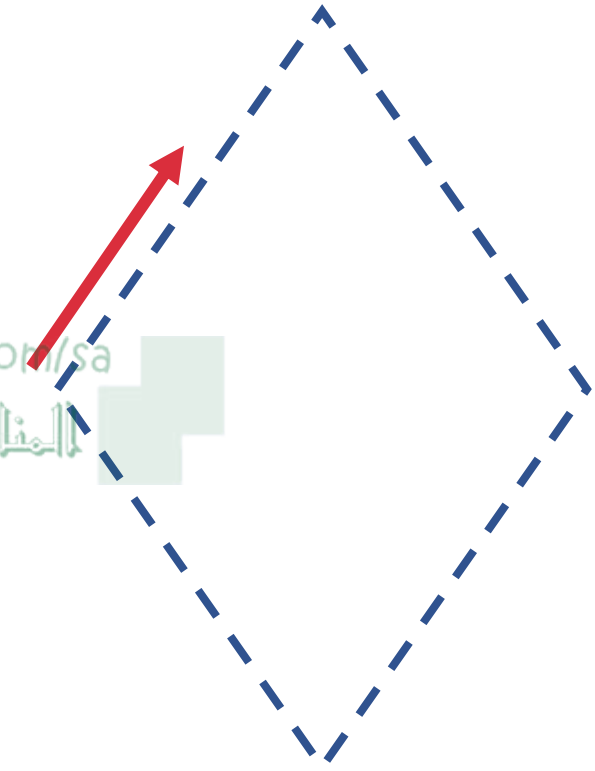

almanahj.com/sa
المناهج السعودية

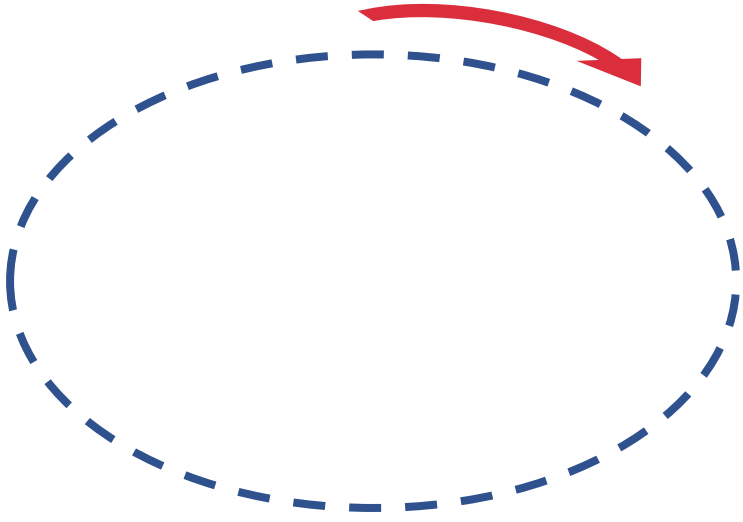

تتبع الشكل..

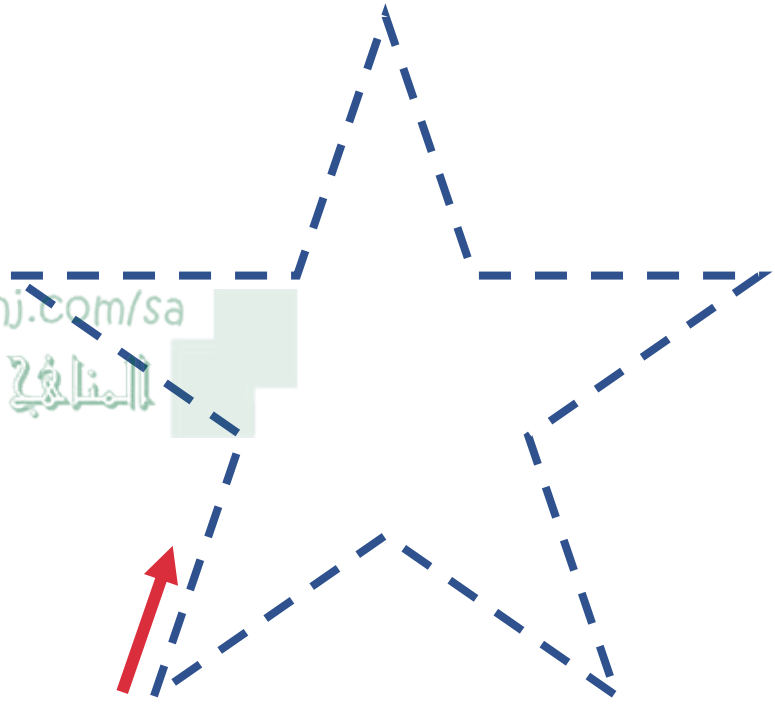

almanahj.com/sa
المناهج السعودية

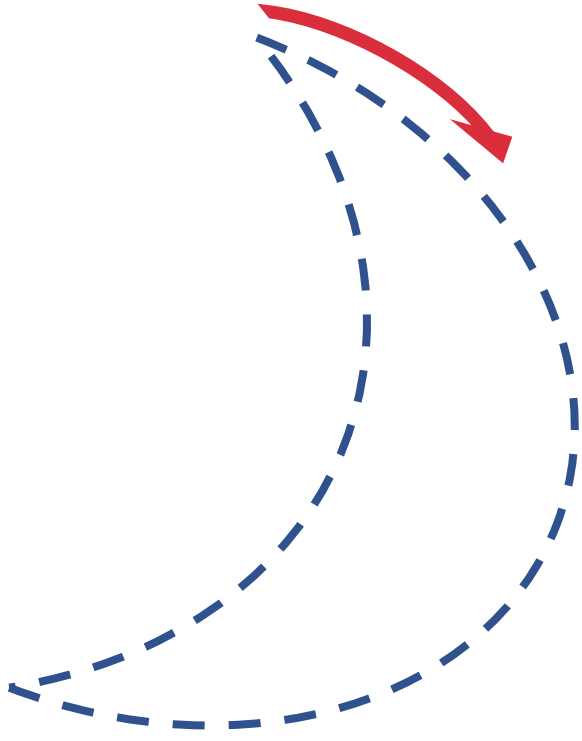

تمرين

صل الشكل باللون المناسب..

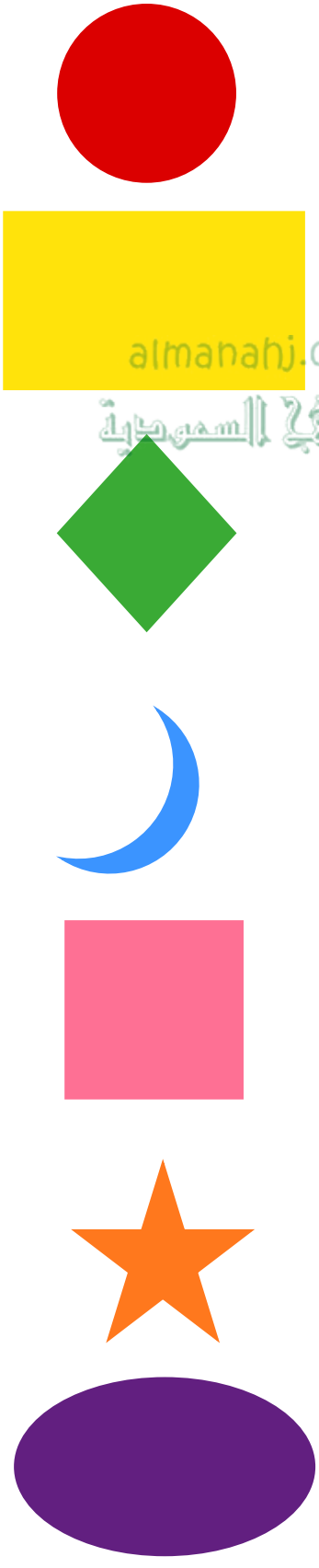

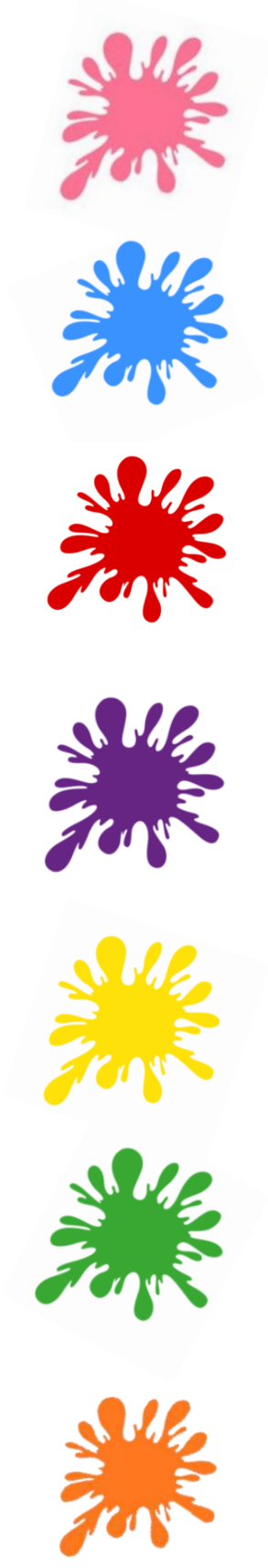

almanahj.com/sa
المناهج السعودية